بروزترین و برترین
سایت کنکوری کشور
WWW.KONKUR.INFO
Konkur
.info
https://konkur.info

صبح جمعه

۱۴۰۲/۷/۷

بنیاد علمی آموزشی قلم‌چی

آزمون ۷ مهر ماه ۱۴۰۲ (دروس یازدهم)

(آزمون تعیین سطح)

آزمون اختصاصی

دوازدهم انسانی

نام درس	معمولاً دانش‌آموزان در هر رده‌ی ترازی به چند سؤال از هر ۱۰ سؤال پاسخ می‌دهند.				این قسمت را قبل از شروع آزمون پر کنید
	۷۰۰۰	۶۲۵۰	۵۵۰۰	۴۷۵۰	شما به چند سؤال از هر ۱۰ سؤال پاسخ خواهید داد؟
ریاضی و آمار	۶	۴	۲	۱	
علوم و فنون ادبی	۷	۵	۴	۲	
جامعه‌شناسی	۷	۶	۵	۳	
روان‌شناسی	۸	۶	۵	۳	
عربی زبان قرآن	۷	۵	۳	۲	
فلسفه	۷	۶	۴	۲	

نام و نام خانوادگی:	شمارنده:
تعداد سؤال: ۶۰	مدت پاسخ‌گویی: ۷۰ دقیقه

عنوان مواد امتحانی گروه آزمایشی علوم انسانی، تعداد، شمارهٔ سؤالات و مدت پاسخ‌گویی

ردیف	وضعیت پاسخ‌گویی	مواد امتحانی	تعداد سؤال	از شماره	تا شماره	مدت پاسخ‌گویی (به دقیقه)
۱	اجباری	ریاضی و آمار (۲)	۱۰	۱	۱۰	۱۵
۲	اجباری	علوم و فنون ادبی (۲)	۱۰	۱۱	۲۰	۱۵
۳	اجباری	جامعه‌شناسی (۲)	۱۰	۲۱	۳۰	۱۰
۴	اجباری	روان‌شناسی	۱۰	۳۱	۴۰	۱۰
۵	اجباری	عربی، زبان قرآن (۲)	۱۰	۴۱	۵۰	۱۰
۶	اجباری	فلسفهٔ یازدهم	۱۰	۵۱	۶۰	۱۰

https://konkur.info

پدیدآورندگان آزمون

طراحان به ترتیب حروف الفبا

نام درس	نام طراحان
ریاضی و آمار	سامان اسپهرم، ابوالفضل بهاری، محمدابراهیم توزنده‌جانی، گلناز بینقی، محمد حمیدی، امیر زراندوز، علیرضا عبدی، سعید عزیزخانی، علی قهرمان‌زاده، اسماعیل میرزایی، حامد نصیری
علوم و فنون ادبی	سیدعلیرضا احمدی، محسن اصغری، محمدامین داداش‌فام، سید علیرضا علویان، مجتبی فرهادی، یاسین مهدیان، شیوا نظری، هومن نمازی، سید محمد هاشمی، محمدحسین یگانه
جامعه‌شناسی	ریحانه امینی، فروغ نجمی تیموریان، کوثر شاه‌حسینی، فاطمه صفری، امیرحسین کاروین، مائده مؤمنی، حبیبه محبی، آزاده میرزایی
روان‌شناسی	مهدی جاهدی، مهسا عفتی
عربی زبان قرآن	محمود بادبرین، امیرحسین شکوری، اسماعیل علیپور، حمیدرضا قائدامینی، مرتضی کاظم‌شیرودی، روح‌الله گلشن، سیدمحمدعلی مرتضوی، سیده محیا مؤمنی، آیدین مصطفی‌زاده، پیروز وجان
فلسفه و منطق	محمد آقاصالح، حسین آخوندی راهنماچی، سبا جعفرزاده صابری، محمد رضایی‌بقا، موسی سپاهی، فرهاد قاسمی‌نژاد، احمد منصوری، فیروز نژادنجف، علیرضا نصیری
اقتصاد	سارا شریفی، مهدی ضیائی، مهدی کاردان

گزینشگران و ویراستاران

نام درس	گزینشگر	مسئول درس	ویراستار	مستندسازی
ریاضی و آمار	محمد بحیرایی	محمد بحیرایی	ایمان چینی‌فروشان، مهدی ملارمضانی، آروین حسینی	الهه شهبازی
علوم و فنون ادبی	سیدعلیرضا احمدی، فرهاد علی‌نژاد	سیدعلیرضا احمدی، فرهاد علی‌نژاد	یاسین مهدیان	فریبا رئوفی
جامعه‌شناسی	مائده مؤمنی	مائده مؤمنی	فاطمه صفری، کوثر شاه‌حسینی	زهره قموشی
عربی زبان قرآن	احسان کلاته‌عربی	سیّد محمدعلی مرتضوی	درویشعلی ابراهیمی	لیلا ایزدی
فلسفه و منطق	سبا جعفرزاده صابری	سبا جعفرزاده صابری	فرهاد علی‌نژاد	زهره قموشی
اقتصاد	مهدی ضیائی	سارا شریفی	مرتضی عزیزی	زهره قموشی
روان‌شناسی	مهسا عفتی	مهسا عفتی	محمد صمدی زاداسفنکره	زهره قموشی

گروه فنی و تولید

مدیر گروه	**سیّد محمدعلی مرتضوی**
مسئول دفترچه	**فاطمه منصورخاکی**
گروه مستندسازی	**مدیر: محیا اصغری، مسئول دفترچه: زهره قموشی**
حروف‌چین و صفحه‌آرا	**مهشید ابوالحسنی**
ناظر چاپ	**حمید عباسی**

https://konkur.info

ریاضی و آمار (۲)

پاسخ‌گویی به سؤال‌های این درس برای همهٔ دانش‌آموزان اجباری است.
وقت پیشنهادی: ۱۵ دقیقه

کل کتاب

۱- کدام تابع همانی است؟

۱) 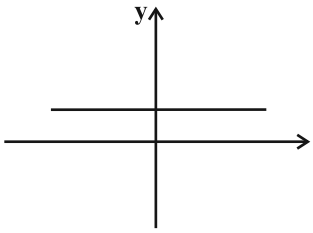

۲) $f = \{(۱,۱),(۲,۱),(۳,۱)\}$

۳) 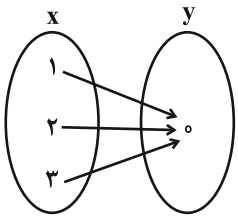

۴) 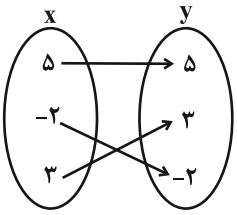

۲- اگر به حقوق همه افراد یک جامعه ۴ میلیون و ۲۰۰ هزار تومان اضافه شود به خط فقر چقدر اضافه می‌شود؟

۱) تغییر نمی‌کند.
۲) ۴ میلیون و ۲۰۰ هزار تومان
۳) ۲ میلیون و ۱۰۰ هزار تومان
۴) ۲ میلیون و ۲۰۰ هزار تومان

۳- جدول زیر، تعداد مشتری‌های یک مرکز خرید را بین ساعت ۸ تا ۱۲ نشان می‌دهد. تعداد مشتری‌ها در ساعت $۱۰:۳۰'$ با استفاده از درون‌یابی خطی چقدر است؟

ساعت	۸	۹	۱۰	۱۱	۱۲
تعداد مشتری	۱۲	۱۴	۱۵	۲۱	۲۲

۱) ۱۶
۲) ۱۷
۳) ۱۸
۴) ۱۹

۴- اگر گزاره $p \Leftrightarrow q$ معادل $x \vee \sim (p \vee q)$ باشد، x کدام گزینه زیر می‌تواند باشد؟

۱) $p \vee q$
۲) $p \wedge q$
۳) p
۴) q

۵- اگر گزارهٔ $[((\sim p \wedge q) \wedge r) \Rightarrow \sim r] \vee [s \Leftrightarrow (p \vee r)]$ نادرست باشد، ارزش $(\sim s \Rightarrow \sim r) \wedge q$ همواره هم‌ارز کدام است؟

۱) F
۲) T
۳) هم ارزش با q است.
۴) هم ارزش با $\sim s$ است.

محل انجام محاسبات

https://konkur.info

۶- مساحت محصور بین نمودار تابع $f(x)=\begin{cases}-x+۳ & , \quad x\le ۴\\ -۱ & , \quad ۴<x<۸\\ x-۹ & , \quad x\ge ۸\end{cases}$ و محورهای مختصات متشکل از یک مثلث و یک ذوزنقه کدام است؟

۱) $\frac{۱۷}{۲}$ ۲) ۱۰ ۳) ۵ ۴) $\frac{۱۹}{۲}$

۷- اگر $\frac{۴}{۳}<x<\frac{۵}{۳}$ باشد، آنگاه حاصل $A=۲[۳x+۱]+[\frac{۱}{۲}x-۷]$ همواره کدام است؟ ([ ]، نماد جزء صحیح است.)

۱) ۳ ۲) ۵ ۳) ۴ ۴) ۲

۸- اگر $f=\{(۱,۲),(۳,۵),(۴,۰),(۲,-۱)\}$ و $g=\{(۱,-۲),(۲,۳),(۴,۲),(-۱,۵)\}$ باشند، میانگین عضوهای برد تابع $\frac{۲f-g}{f}$ کدام است؟

۱) ۳ ۲) ۴ ۳) ۵ ۴) ۶

۹- سبد هزینهٔ خانواری از دو کالای A و B تشکیل شده و قیمت این دو کالا در سال پایه به‌ترتیب ۲۰۰۰۰ و ۱۰۰۰۰۰ و در سال مورد نظر به‌ترتیب ۵۰۰۰۰ و ۱۶۰۰۰۰ است، مقدار مصرف این دو کالا در این سال‌ها ثابت بوده و به‌ترتیب برابر با a و ۲۰ کیلوگرم است. اگر شاخص بهای این دو کالا برابر با ۲۰۰ باشد، a چند کیلوگرم است؟

۱) ۵۰ ۲) ۶۰ ۳) ۷۰ ۴) ۸۰

۱۰- در یک منطقه ۱۸۰۰ نفر از افراد ۱۶ ساله و بیشتر شاغل‌اند. در این منطقه ۴۰۰ نفر بالای ۱۶ سال و بیشتر جویای کار می‌باشند. حداقل چند شغل ایجاد شود تا نرخ بیکاری در این منطقه کمتر از پنج درصد باشد؟

۱) ۲۹۰ ۲) ۲۹۱ ۳) ۲۹۲ ۴) ۲۹۳

محل انجام محاسبات

https://konkur.info

علوم و فنون ادبی (۲)

پاسخ‌گویی به سؤال‌های این درس برای همهٔ دانش‌آموزان اجباری است.
وقت پیشنهادی: ۱۵ دقیقه

کل کتاب

۱۱- شاعر بیت زیر، قدرت شاعری خود را در ... آشکار کرده است.

«وان کـه محتـاج خلـق شـد، خـوار اسـت گرچـه در علـم، بـوعلی سیناسـت»

۱) قصاید مدحی ۲) رباعیات فلسفی ۳) قطعات اخلاقی ۴) غزلیات عرفانی

۱۲- در کدام‌یک از ابیات، آرایه‌های پرکاربرد سبک هندی مشاهده نمی‌شود؟

۱) سخن سنجیده‌گفتن نیست کار هر تُنک‌ظرفی نمـی‌گـردد ز هـر آب تُنُـک درّ ثمـین پیـدا

۲) شمع روشن می‌توان کرد از صدای عنـدلیب رنگ‌ها خفته اسـت اینـک در نـوای عنـدلیب

۳) مـی‌کنـد روز سـیه بیگانـه یـاران را ز هـم خضـر در ظلمـات مـی‌گـردد ز اسـکندر جـدا

۴) گاه می‌خندم ز شادی گـاه مـی‌گـریم ز درد زان که هم از یـار و هـم ز اغیـار دور افتـاده‌ام

۱۳- در همهٔ ابیات به‌استثنای بیت ... هر دو نوع تشبیه «گسترده و فشرده» یافت می‌شود.

۱) خـطّ و لـب دلکشـت، طـوطی و شکّرسـتان زلـف و رخ مهوشـت، تیـره‌شـب و ماهتـاب

۲) ای که از باغ رسالت چو تو شمشاد نخاسـت کـار اسـلام ز بـالای بلنـدت بالاسـت

۳) احتیاجت به چمن نیست که بر سـرو قـدت گل دمیده است و همه ساله بهار اشکفته است

۴) تا کند مـرغ دلـم را چـون کبـوتر پـای‌بنـد بر کنار دانه دام از مشک نـاب انداختـه اسـت

۱۴- در چند بیت زیر، آرایهٔ «تشبیه» به کار نرفته است؟

الف) می‌توان اسباب مجلس را قیاس از شمع کرد آفتـاب گـرم‌رو شـمعی اسـت از ایـوان صـبح

ب) خضر ازین سرچشمه عمر جاودانی یافته‌است ساغری بستان ز دست چشمهٔ حیـوان صـبح

پ) خردهٔ انجـم نـدارد رونقـی در کـوی صـبح مهرهٔ خورشید شایسته‌است بـر بـازوی صـبح

ت) در تـو تـأثیر از دل تاریـک نبـود آه را ورنه می‌گردد سفید از آه سردی مـوی صـبح

ث) چشم حیرت بس که بر روی عرقناک تو دوخت زنگ بست آیینـهٔ خورشـید بـر زانـوی صـبح

۱) دو ۲) یک ۳) چهار ۴) سه

۱۵- نوع استعاره در کدام بیت مطابق با سرودهٔ زیر است؟

«به هرچه می‌نگرم / سقوط سنگ از کوه / به سقف رؤیاهاست»

۱) بـرو ای عقـل نگـو عشـق چـرا کـرد چنـین پادشـاه اسـت و بـر او چـون‌وچرایـی نرسـد

۲) فلـک جـز عشـق محرابـی نـدارد جهـان بـی‌خـاک عشـق آبـی نـدارد

۳) هـزاران نـرگس از چـرخ جهـانگرد فـرو شـد تـا برآمـد یـک گـل زرد

۴) چون بلبلم در باغ دل ننگ‌است اگر جغدی کنم چون گلبنم در گلشنش حیف است اگر خاری کنم

https://konkur.info

۱۶- در کدام بیت، هر سه آرایهٔ «مجاز، کنایه و تشبیه» یافت می‌شود؟

۱) سپید شد چو درخت شکوفه‌دار سرم / وزین درخت همین میوهٔ غم است برم

۲) پند من بشنو به‌جز با نفس شوم بدسرشت / با همه عالم مدارا کن، کمال این است و بس

۳) کس مبادا به سیه‌روزی ما در ره عشق / که فلک تیره شد از تیرگی کوکب ما

۴) غلط‌نماست متاعِ فلک، به هوش! که گردون / به ما جُوی نفروشد که گندمی ننماید

۱۷- وزن بیت زیر کدام است؟

«شکر اگر آید ز تو فرد آشکار / کی بود آتش به تو فرداش کار»

۱) مفتعلن مفاعلن مفتعلن مفاعلن

۲) مفتعلن فاعلن مفتعلن فاعلن

۳) مفتعلن مفتعلن فاعلن

۴) مفتعلن مفتعلن مفتعلن فاعلن

۱۸- کدام بیت در وزن همسان تک‌پایه‌ای سروده شده‌است؟

۱) درد عشقی کشیده‌ام که مپرس / زهر هجری چشیده‌ام که مپرس

۲) در نعل سمند او شکل مه نو پیدا / وز قد بلند او بالای صنوبر پست

۳) زان یار دلنوازم شکری‌ست با شکایت / گر نکته‌دان عشقی بشنو تو این حکایت

۴) دلا دیدی که آن فرزانه‌فرزند / چه دید اندر خم این طاق رنگین

۱۹- کدام گزینه قرابت مفهومی کمتری با بیت زیر دارد؟

«زیر شمشیر غمش رقص‌کنان باید رفت / کان که شد کشتهٔ او نیک‌سرانجام افتاد»

۱) مرا تو غایت مقصودی از جهان ای دوست / هزار جان عزیزت فدای جان ای دوست

۲) چون رای تو هست کشتن من / راضی شده‌ام برایت ای دوست

۳) که گفت سعدی از آسیب عشق بگریزد / به دوستی که غلط می‌برد گمان ای دوست

۴) گرم تو در نگشایی کجا توانم رفت / به راستان که بمیرم بر آستان ای دوست

۲۰- کدام بیت قرابت مفهومی بیشتری با بیت زیر دارد؟

«مرا رضای تو باید نه زندگانی خویش / اگر مراد تو قتل است وارهان ای دوست»

۱) اتفاقم به سر کوی کسی افتاده‌ست / که در آن کوی چو من کشته بسی افتاده‌ست

۲) به جای دوست گرت هرچه در جهان بخشند / رضا مده که متاعی بود حقیر از دوست

۳) اگر رضای تو بر خون دل بود سهل است / مقدّم است به خون دلم رضای شما

۴) گر سر او قتل من سر بدهم بر سرش / یار که فرمان دهد حلقه‌به‌گوشم به‌کل

https://konkur.info

جامعه‌شناسی (۲)

پاسخ‌گویی به سؤال‌های این درس برای همهٔ دانش‌آموزان اجباری است.
وقت پیشنهادی: ۱۰ دقیقه

کل کتاب

۲۱-

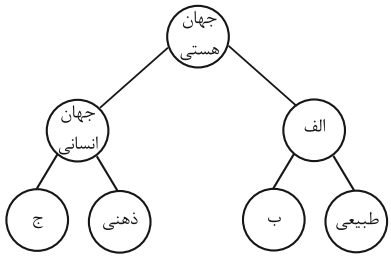

هریک از عبارات زیر، مربوط به کدام قسمت از نمودار است؟ (به‌ترتیب)

«این جهان، مستقل از خواست و ارادهٔ انسان وجود دارد.»

«محصول آگاهی و عمل مشترک آدمیان است.»

«شیوهٔ زندگی اجتماعی انسان‌ها را شکل می‌دهد.»

۱) الف ـ ب ـ ج

۲) ب ـ ب ـ الف

۳) الف ـ ج ـ ج

۴) ب ـ الف ـ ب

۲۲- موارد کدام گزینه به‌ترتیب در ارتباط با «فرهنگ سرمایه‌داری»، «فرهنگ سلطه» و «فرهنگی که به‌دنبال سعادت همهٔ انسان‌هاست.» درست می‌باشد؟

۱) کشورهای دیگر را در پیرامون کانون ثروت و قدرت به خدمت می‌گیرد. ـ از عقاید و آرمان‌های مشترک انسانی سخن می‌گوید. ـ دیگران را به ضعف و ناامیدی می‌کشاند.

۲) تسلط یک قوم، جامعه یا گروهی خاص را بر دیگران به‌دنبال می‌آورد. ـ کانون ثروت و قدرت را مورد توجه قرار می‌دهد. ـ عقاید، ارزش‌ها و هنجارهای آن در خدمت گروه و قوم خاصی نیست.

۳) عقاید و ارزش‌های آن در خدمت گروه و قوم خاصی نیست. ـ تسلط یک قوم، جامعه و گروهی خاص را بر دیگران به‌دنبال می‌آورد. ـ کانون‌های ثروت و قدرت را مورد توجه قرار می‌دهد.

۴) کانون ثروت و قدرت را مورد توجه قرار می‌دهد. ـ تسلط یک قوم را بر دیگران به‌دنبال دارد. ـ از عقاید و آرمان‌های مشترک انسانی سخن می‌گوید.

۲۳- صحیح یا غلط بودن عبارات زیر را به‌ترتیب مشخص کنید.

ـ آمریکاییان در هجوم به قارهٔ اروپا، برای تأمین سلطهٔ خود، به نسل‌کشی دست زدند.

ـ امپریالیسم سیاسی با اشغال نظامی جوامع ضعیف شکل می‌گیرد.

ـ سلطهٔ جهان غرب بر سایرکشورها، اشکال جدیدی پیدا کرده است.

ـ استعمار، هر نوع سلطه‌ای را شامل می‌شود.

۱) ص ـ غ ـ ص ـ غ

۲) غ ـ ص ـ غ ـ ص

۳) غ ـ ص ـ ص ـ غ

۴) ص ـ غ ـ غ ـ ص

https://konkur.info

۲۴- کدام‌یک از عبارت‌های زیر در مورد «استعمار و ادغام جوامع در نظام نوین جهانی» صحیح می‌باشد؟

۱) استعمار، مهم‌ترین عامل ادغام جوامع غربی در نظام جهانی جدید بود.

۲) هندوستان (کمپانی هند شرقی)، اندونزی (هند هلند) و الجزایر در شرایط نیمه‌استعماری به‌سر می‌بردند.

۳) جوامع استعمارزده به رغم مقاومت‌هایی که طی قرن نوزدهم انجام دادند، با استعمار نظامی و استعمار نو مواجه شدند.

۴) جوامعی که از قدرت مقاومت بیشتری برخوردار بودند، از طریق نفوذ اقتصادی، سیاسی و فرهنگی در نظام نوین جهانی ادغام شدند.

۲۵- صحیح یا غلط بودن عبارت‌های زیر در کدام گزینه به‌ترتیب آمده است؟

الف) دولت ـ ملت‌ها، حاکمیت‌های اقتصادی ـ اجتماعی جدیدی بودند که نخستین بار در اروپای غربی با افول قدرت کلیسا پدید آمدند.

ب) اقتصاد سرمایه‌محور در حرکت‌های آغازین خود، نیازمند حمایت سیاست‌های قومی و منطقه‌ای بود.

پ) با شکل‌گیری نهادهای بین‌المللی و بازارهای مشترک منطقه‌ای، سرمایه‌گذاری شرکت‌های بین‌المللی به منطقه‌ای خاص محدود می‌شود.

ت) کانون‌های ثروت و قدرت برای حفظ منافع خود، از طریق سازمان‌های بین‌المللی، موانع موجود بر سر راه تجارت بین‌المللی را برمی‌دارند.

۱) غ ـ غ ـ ص ـ ص
۲) ص ـ ص ـ غ ـ ص
۳) ص ـ ص ـ غ ـ غ
۴) غ ـ ص ـ غ ـ ص

۲۶- پاسخ هریک از سؤالات زیر به‌ترتیب کدام است؟

ـ لیبرالیسم اولیه چه رویکردی داشت؟

ـ چه کسانی احزاب سوسیالیستی و کمونیستی را تشکیل دادند؟

ـ پایه و اساس اقتصاد قرون وسطی چه بود؟

۱) جمعی و اقتصادی – موافقان سرمایه‌داری که جریان چپ نام گرفته بودند. ـ فئودالیسم

۲) فردی و اقتصادی – مخالفان سرمایه‌داری که جریان چپ نام گرفته بودند. ـ روابط اجتماعی ارباب، رعیتی

۳) جمعی و اقتصادی - مخالفان سرمایه‌داری که جریان چپ نام گرفته بودند. ـ فئودالیسم

۴) فردی و اقتصادی - موافقان سرمایه‌داری که جریان راست نام گرفته بودند. ـ روابط اجتماعی ارباب، رعیتی

۲۷- روند فروپاشی حکومت‌ها به واسطهٔ بحران اقتصادی و چالش‌های مرتبط با آن چگونه است؟

۱) آسیب‌های مربوط به فقر و غنا ← پیوند بحران اقتصادی با فقر و غنا ← سرایت بحران اقتصادی به ابعاد فرهنگی ← درگیر شدن قشر فقیر جامعه ← فروپاشی حکومت‌ها

۲) استفادهٔ سرمایه‌داران از ابزارهای موجود ← آسیب به قشر ضعیف و فقیر جامعه ← عدم کنترل بحران اقتصادی ← انتقال بحران به ابعاد فرهنگی ← فروپاشی حکومت‌ها

۳) آسیب‌های مربوط به بحران اقتصادی ← درگیر شدن تمامی جامعه ← استفادهٔ سرمایه‌داران از ابزارهای موجود ← انتقال فشار به تولیدکنندگان خرد ← عدم کنترل بحران و فروپاشی حکومت‌ها

۴) تأثیرپذیری عوامل داخلی از بحران اقتصادی ← آسیب‌پذیری قشر ضعیف جامعه ← انتقال فشار به سرمایه‌داران ← استفادهٔ سرمایه‌داران از ابزارهای موجود ← عدم کنترل بحران و فروپاشی حکومت‌ها

https://konkur.info

۲۸- به‌ترتیب، پاسخ پرسش‌های زیر کدام است؟

ـ کدام گزینه دربارهٔ حرکت‌های اجتماعی روشنفکران چپ، نادرست است؟

ـ روشنفکری التقاطی چپ در چه کشورهایی پدید آمد؟

۱) این حرکت‌ها در چارچوب اندیشه‌های ناسیونالیستی، لیبرالیستی و مارکسیستی بود. ـ کشورهای اسلامی

۲) برخی از این حرکت‌ها، آشکارا اندیشه‌های غیرتوحیدی را مطرح می‌کردند. ـ کشورهای اسلامی

۳) برخی از این حرکت‌ها از رویارویی مستقیم با باورهای دینی مردم خودداری می‌کردند. ـ کشورهای غربی

۴) گاهی اندیشه‌های خود را در پوشش دینی بیان می‌داشتند. ـ کشورهای غربی

۲۹- به‌ترتیب در ارتباط با موارد زیر کدام گزینه صحیح است؟

ـ انقلاب اسلامی ایران در جهان دوقطبی قرن بیستم به این دلیل اهمیت می‌یافت.

ـ از منظر این گروه، مسائل جهان اسلام از نوع مشکلاتی بود که لیبرالیسم غربی به‌وجود آورده بود.

ـ به‌عنوان مهم‌ترین پیامد انقلاب اسلامی ایران در جهان اسلام شناخته می‌شود.

ـ رویکرد خصمانهٔ جهان غرب را به جنبش‌های اسلامی، توجیه می‌نمود.

۱) هدف قراردادن یک نظام سیاسی وابسته به بلوک غرب ـ نسل دوم روشنفکران ـ جنبش‌ها و انقلاب‌های مردم در کشورهای عربی از سال ۱۳۸۹ هـ. ش ـ هانتینگتون

۲) وابسته نبودن به بلوک شرق ـ نسل اول روشنفکران ـ شکل‌گیری انتفاضه و جنبش‌های جدید اسلامی در فلسطین ـ هانتینگتون

۳) وابسته نبودن به بلوک شرق ـ نسل اول روشنفکران ـ جنبش‌ها و انقلاب‌های مردم در کشورهای عربی از سال ۱۳۸۹ هـ .ش ـ فوکویاما

۴) هدف قراردادن نظام پهلوی ـ روشنفکران چپ ـ شکل‌گیری انتفاضه و جنبش‌های جدید اسلامی در فلسطین ـ فوکویاما

۳۰- وجه تمایز «جنبش عدالتخانه» نسبت به جنبش‌های پیشین چه بود؟

۱) حضور روشنفکران غرب‌گرا و اسلام‌گرا در کنار یکدیگر
۲) تلاش برای اصلاح ساختار حکومت
۳) پیروزی روشنفکران با یاری دولت‌های خارجی
۴) تدوین قوانین سکولار در ایران

https://konkur.info

روان‌شناسی

پاسخ‌گویی به سؤال‌های این درس برای همهٔ دانش‌آموزان اجباری است.
وقت پیشنهادی: ۱۰ دقیقه

کل کتاب

۳۱- پژوهشگری در جریان پژوهش علمی خود، گزاره‌های زیر را تولید کرد؛ مجموعهٔ منسجم آن‌ها بیانگر کدام گزینه است؟

«رابطهٔ سبک زندگی با انگیزهٔ دانشجویان برای پیشرفت تحصیلی چگونه است؟»، «با بهبود سبک زندگی دانشجویان، انگیزهٔ آنان برای پیشرفت تحصیلی بالا می‌رود»، «چرا با بهبود سبک زندگی دانشجویان، انگیزهٔ آنان برای پیشرفت تحصیلی بالا می‌رود؟»

۱) مثال یک پژوهش علمی
۲) رابطهٔ دوسویهٔ بین مسئله و فرضیه
۳) جایگاه فرضیه در روش علمی
۴) سلسله‌مراتب گزاره‌های علمی

۳۲- در چه صورتی شناخت ما به اخلاق منتهی می‌شود؟

۱) تبدیل عقاید و ارزش‌ها به شناخت و باور
۲) تبدیل شناخت به عقاید، ارزش‌ها و باورها
۳) همراه شدن شناخت با استدلال و قضاوت مسائل اخلاقی
۴) داشتن واکنش دقیق نسبت به مسائل اخلاقی

۳۳- در فرایند جست‌وجو، پیدا کردن محرک هدف، تابع چیست؟

۱) تعداد عوامل انحرافی و شباهت آن‌ها
۲) ویژگی‌های منحصر به فرد عوامل انحرافی و شباهت آن‌ها
۳) تعداد عوامل انحرافی و ویژگی منحصر به فرد آن هدف
۴) نسبت تعداد هدف‌ها به عوامل انحرافی و ویژگی‌های هر کدام از آن عوامل

۳۴- پاسخ به هر دو پرسش کدام گزینه، مستلزم به کار گرفتن حافظهٔ رویدادی است؟

الف) برای کاهش آلودگی شهر تهران چه باید کرد؟

ب) روان‌شناسی علمی چیست؟

پ) آیا فیلم «غلاف تمام فلزی» را دیده‌اید؟

ت) حافظهٔ رویدادی چگونه اطلاعاتی را دربرمی‌گیرد؟

ث) خنده‌دارترین اتفاقی که برایتان رخ داده، چیست؟

۱) الف ـ ب
۲) ت ـ ث
۳) پ ـ الف
۴) پ ـ ث

۳۵- در کدام‌یک از گزینه‌های زیر، اثر نهفتگی به چشم می‌خورد؟

۱) سعید در سال کنکور، روش‌های مطالعاتی رتبه‌های برتر را بررسی کرده و از آن‌ها استفاده می‌کند. این موضوع باعث شده در بعضی درس‌ها پیشرفت چشم‌گیری داشته باشد.

۲) ابراهیم عادت دارد در حین آزمون، وقتی به سؤالی می‌رسد که راه‌حل آن را نمی‌داند، تا زمان حل آن، دست از فکر کردن نمی‌کشد و معلم او به ابراهیم پیشنهاد کرده که سؤال را رها کند و در انتهای آزمون مجدداً به آن بازگردد.

۳) مریم و فاطمه به شدت درگیر حل یک مسئله هستند، ولی نمی‌توانند آن مسئله را حل کنند؛ فاطمه به مریم پیشنهاد می‌دهد که از زوایهٔ دیگری به مسئله نگاه کنند.

۴) هنگام خاموش شدن ماشین در حال حرکت، حسین که مکانیکی با تجربه است، عملکرد بهتری نسبت به فرامرز که به تازگی رانندگی یاد گرفته است، دارد.

https://konkur.info

۳۶- عبارت زیر به کدام‌یک از سبک‌های تصمیم‌گیری اشاره دارد؟

«قوت رأی آن است که دخل فردا، امروز بکارد و کار امروز به فردا نگذارد.»

۱) احساسی ۲) اجتنابی ۳) تکانشی ۴) وابسته

۳۷- با توجه به عوامل موثر بر نگرش، «درماندگی آموخته شده» با کدام یک از گزینه‌های زیر، نزدیکی مفهومی کمتری دارد؟

۱) ادراک کنترل کم ۲) ارادهٔ پایین

۳) ادراک کارایی کم ۴) اسناد به عوامل بیرونی و غیرقابل کنترل

۳۸- «علی، سعید و پروین با وجود گذشت چند سال از امکان دریافت گواهی‌نامهٔ رانندگی، هنوز برای دریافت آن اقدام نکرده‌اند. علی سختگیری افسران آزمون را دلیل ناتوانی خود می‌داند، سعید تصور می‌کند مهارت‌های جسمانی لازم را برای راننده شدن ندارد و پروین احساس می‌کند شرایط پرفشار تحصیلی، امکان اختصاص زمان برای یادگیری رانندگی را به او نمی‌دهد.» جهت‌گیری اسناد علی، سعید و پروین، به‌ترتیب، در کدام گزینه آمده است؟

۱) بیرونی ـ بیرونی ـ درونی ۲) بیرونی ـ درونی ـ بیرونی

۳) درونی ـ درونی ـ بیرونی ۴) درونی ـ بیرونی ـ درونی

۳۹- درستی و نادرستی هر یک از عبارات زیر به‌ترتیب، در کدام گزینه آمده است؟

ـ رژیم غذایی سالم باید حاوی چربی و کربوهیدرات کم و مواد فیبردار زیاد باشد.

ـ فشار روانی ناشی از ارتباط محیط با فرد و موقعیت‌هایی است که پیش روی او می‌گذارد.

ـ رژیم غذایی می‌بایست متناسب با سن (مرحلهٔ رشدی) و جنسیت فرد باشد.

ـ فشار روانی مثبت با وجود برانگیختن انگیزه در فرد، موجب افت واکنش‌های رفتاری می‌شود.

۱) درست ـ درست ـ درست ـ نادرست ۲) درست ـ نادرست ـ نادرست ـ درست

۳) نادرست ـ درست ـ نادرست ـ درست ۴) نادرست ـ نادرست ـ درست ـ نادرست

۴۰- هر یک از موقعیت‌های زیر به‌ترتیب، اشاره به کدام یک از ابعاد تعامل متقابل جسم و روان دارند؟

ـ ملیکا که مبتلا به وسواس است آنقدر دست‌هایش را شسته که پوست پوست شده‌اند.

ـ سهیلا به خاطر عوارض شیمی‌درمانی سرطان، منزوی شده و از خانه بیرون نمی‌رود.

۱) عامل روانی پیامد بیماری جسمانی ـ عامل روانی عامل ایجاد بیماری جسمانی

۲) عامل روانی عامل ایجاد بیماری جسمانی ـ عامل جسمانی پیامد بیماری روانی

۳) عامل روانی عامل ایجاد بیماری جسمانی ـ عامل روانی پیامد بیماری جسمانی

۴) عامل روانی پیامد بیماری جسمانی ـ عامل روانی پیامد بیماری جسمانی

https://konkur.info

عربی زبان قرآن (۲)	پاسخ‌گویی به سؤال‌های این درس برای همهٔ دانش‌آموزان اجباری است. وقت پیشنهادی: ۱۰ دقیقه	کل کتاب

■■ عيِّن الأنسب للجواب عن التّرجمة من أو إلى العربيّة (۴۱ - ۴۵)

۴۱- « لي حبيبٌ وفيٌّ يُهدي إليَّ عُيوبي و يُجالِسُ الأفاضِل و يَجتنبُ عن مُجادلَة الأراذِل و يُعاقِب الجُهّال بالسّكوت عَنهم!»:

۱) یارِ باوفایم که عیب‌هایم را به من هدیه می‌دهد، نزدِ افراد شایسته می‌نشیند و هرگز با افراد پست بحث نمی‌کند و با سکوت در برابر نادانان، به آن‌ها طعم مجازات را می‌چشاند!

۲) دوست وفاداری دارم که عیب‌های مرا به من هدیه می‌دهد و با شایستگان همنشینی می‌کند و از بحث کردن با فرومایگان پرهیز می‌کند و نادانان را با سکوت در برابرشان کیفر می‌کند!

۳) دوست وفادار من عیب‌هایم را به من هدیه می‌دهد و با افراد شایسته همنشینی می‌کند و از گفتگو کردن با افراد فرومایه پرهیز می‌کند و با سکوت در برابر نادانان، آن‌ها را مجازات می‌کند!

۴) یارِ باوفایی دارم که عیب‌های مرا به من هدیه می‌دهد و نزدِ شایستگان می‌نشیند و از ستیز کردن با فرومایگان دوری می‌کند و افراد نادان را با سکوت در مقابلشان مجازات می‌کند!

۴۲- « هو صاحب أفراسٍ و يستخدم سياجاً لحفظها ولكنْ مرّ أحدٌ من الأفراس من فوق السياج و هرب من المزرعة إلى الغابة!»:

۱) او صاحب اسبانی است و پرچینی را برای محافظت از آن به کار می‌گیرد، اما یکی از اسب‌ها از روی آن پرچین پرید و از مزرعه به جنگل فرار کرد!

۲) او صاحب اسب‌هایی است و برای نگهداری آن‌ها از پرچین استفاده می‌کند، ولی یکی از آن اسب‌ها از روی پرچین رد شد و توانست از مزرعه به سوی جنگل فرار کند!

۳) او صاحب اسب‌هایی می‌باشد و برای محافظت از آن‌ها، از پرچینی استفاده می‌کند اما یکی از اسب‌ها از روی پرچین عبور کرد و از مزرعه به جنگل فرار کرد!

۴) او صاحب اسب‌هاست و برای نگهداری آن‌ها پرچینی را به‌کار می‌گیرد، ولی یک اسب از روی آن پرچین عبور کرد و از مزرعه به سمت جنگل فرار کرد!

۴۳- « حُبّي لَك ليسَ خمسة أو ستّة أيّام من العُمر، إنّني أجِدُ رائحةَ حُبّك دائماً كَما تعلمينَ!»:

۱) دوستی من به تو پنج یا شش روز زندگانی نیست، پیوسته من عطر عشقت را همان‌گونه که می‌دانی دریافته‌ام!

۲) عشقم به تو پنج یا شش روز عمر نیست، من همانا بوی عشق شما را همان‌طور که می‌دانید به طور دائم می‌یابم!

۳) عشق من به تو پنج یا شش روز زندگی نیست، بی‌شک من همیشه بوی عشق تو را می‌یابم همان‌طور که می‌دانی!

۴) دوستی من به تو پنج و شش روز زندگانی نیست، بی‌گمان من عطر عشق را همان‌گونه که می‌دانید پیوسته می‌یابم!

۴۴- عيّن الخطأ:

۱) من حاول رُؤيَةَ جَناحَي الطَّنّان ما قدر!: هرکس تلاش کند بال مرغ مگس را ببیند نمی‌تواند!

۲) إذا وَقَفَ طيرٌ أو جَرادَة عَلى الحَيَّة تَصيدُها!: اگر پرنده‌ای یا ملخی بر روی مار بایستد آن را شکار می‌کند!

۳) عندما يَفتح التِّمساحُ فَمَه يَبدَأ الزَّقزاق بِنَقْرِ بَقايا الطَّعام!: زمانی که تمساح دهانش را باز می‌کند، مرغ باران شروع به نوک زدن به بقایای غذا می‌کند!

۴) يا بُنيَّ، إيّاك و مُصاحبَةَ الفُسّاق، هُم كَالكِلاب!: ای پسرکم! بپرهیز از همنشینی با بدکاران، ایشان همانند سگ‌اند!

https://konkur.info

۴۵- «هر کس قبل از سخن گفتن بیندیشد، غالباً از خطا ایمن می‌گردد!»؛ عیّن الصّحیح:

۱) من یفکِّر قبل الکلام یَسلم من الخطأ غالباً!

۲) من تفکِّر قبل أن تکلّم سَلم من الخطأ في الأغلب!

۳) الّذي یفکِّر قبل أن تکلَّم قد یَسلم من الأخطاء غالباً!

۴) الّذي تفکَّر قبل المکالمة قد سَلم من الخطایا في الأغلب!

۴۶- عیّن الخطأ في ضبط حرکات الحروف:

۱) اللّهمَّ کَما حَسَّنتَ خَلْقي فَحَسِّنْ خُلُقي!

۲) المَلیحُ مَن یُعجِبُنا شِکلُه أو سُلوکُه في الحیاةِ!

۳) ما أجمَل الأزهار الَّتي تَتَفَتَّحُ في الأیّام الأُولی مِن الرَّبیعِ!

۴) رِجاءً عَلِّمني الزِّراعَةَ لِکي أستَطیع أن أشتَغَل في مَزرعَتكَ!

۴۷- عیّن الخطأ في التّحلیل الصّرفيّ و الاعراب: « نشتري مُعجماً یَحتوي المُفردات الّتي تُکمّل حاجات أبحاثنا!»

۱) یَحتوي: فعل مزید بحرفین – حروفه الأصلیّة (ح و ي) / مع فاعله جملة فعلیّة وصفیّة لموصوفها (مُعجم)

۲) تُکمّل: مضارع – مصدره «تکمیل»، من باب تَفعیل، و له حرف زائد / فعل و مع فاعله جملة فعلیّة

۳) حاجات: اسم – جمع سالم للمؤنّث، مفرده: «حاجة»، مؤنّث – نکرة / فاعل و مرفوع

۴) مُعجم: اسم – مفرد مذکّر – معرب – نکرة / مفعول أو مفعول‌به و منصوب

۴۸- عیّن الفعل الّذي یدلّ معناه علی الماضي فقط:

۱) لم تَبلع الأسماك صغارها في هذا الفلم!

۲) إن لم تکن حلیماً فَتحلَّم!

۳) لم لا تَسألني ما لا تعلم!

۴) من لم یَستمع إلی کلام المُعلّم یرسُب!

۴۹- عیّن ما لیس فیه معادل للمضارع الإلتزامیّ الفارسيّ:

۱) إن تُشاهدْ صدیقاً حقیقیّاً حولكَ فَلا تترکْه أبداً!

۲) نتلو آیات الحقّ لِیهدینا اللهُ إلی الصّراط المستقیم!

۳) إنّ المؤمنین لِیعتمدوا علی الله في جمیع الأحوال!

۴) نحن الآن في الطّریق ولن نستطیع الحضور في الحفلة!

۵۰- عیّن خبر الأفعال النّاقصة یَختلف نوعه عن الباقي:

۱) لستُ قادراً أن أذهبَ إلی بیت جدّتي!

۲) صار زُملائي مُتنبّهین لمّا سمعوا کلام معلّمي!

۳) کان الإنترنت من أهمّ اِحتیاجات الإنسان!

۴) کانت مکتبة جُندي سابور في خوزستان أکبر مَکتبة!

https://konkur.info

فلسفهٔ یازدهم	پاسخ‌گویی به سؤال‌های این درس برای همهٔ دانش‌آموزان اجباری است. وقت پیشنهادی: ۱۰ دقیقه	کل کتاب

۵۱- کدام گزینه در رابطه با فلسفه و مسائل پیرامونی آن، صحیح می‌باشد؟

۱) فلسفه به روشی قانونمند، وجودی خاص را بررسی می‌کند.

۲) همهٔ انسان‌ها به شرط دقت در افکار و اعمال روزمره و اطراف خود، وارد تفکر فلسفی می‌شوند.

۳) عدهٔ محدودی از انسان‌ها به‌دنبال یافتن پاسخ‌های صحیح برای پرسش‌های فلسفی هستند.

۴) اگر چه روش کلی فلسفه روشی عقلی است، اما برخی از مسائلش با روش تجربی قابل اثبات است.

۵۲- کدام گزاره دربارهٔ استقلال در اندیشه از آثار و فواید تفکر فلسفی درست است؟

۱) فقط یک فیلسوف است که می‌تواند به چنین استقلالی دست یابد.

۲) کسی که دارای این ویژگی است، سخن هیچ‌کس را نمی‌پذیرد.

۳) لازمهٔ استقلال در اندیشه، توانایی ارائهٔ استدلال است.

۴) عواملی که مانع استقلال در اندیشهٔ فرد می‌شوند، ممکن است به خود فرد مربوط باشند.

۵۳- فیلسوفی می‌گوید «سنگ همیشه هست و این بودن تغییری نمی‌کند» این سخن متناسب با عقاید کدام فیلسوف است و کدام گزینه دربارهٔ او صحیح می‌باشد؟

۱) پارمنیدس ـ برای نخستین‌بار واژهٔ کیهان را به‌کاربرد.

۲) پارمنیدس ـ از نظر او در جهان واقع، نیستی راه ندارد.

۳) هراکلیتوس ـ فلسفهٔ خود را به صورت شعر عرضه کرد.

۴) هراکلیتوس ـ از نظر او همه چیز در سیلان و حرکت است.

۵۴- ملتوس اولین اتهام وارده به سقراط را شامل ... می‌دانست.

۱) انکار ۲) اثبات ۳) یک انکار و یک اثبات ۴) نفی و سلب

۵۵- کدام عبارت درست است؟

۱) رفتار روزمرهٔ انسان دلالت بر بداهت امکان معرفت دارد.

۲) کسی که قائل به شکاکیت مطلق است در همهٔ کارها به جز شک مطلق خود، باید تردید کند.

۳) تصور هر انسانی از محدودیت یا عدم امکان شناخت او از پیرامون طبیعتاً او را به تناقض می‌رساند.

۴) اظهار این عقیده که انسان توانایی رسیدن به حقیقت را ندارد به تدریج سوفیست‌ها را به مغالطه در گفت‌وگو کشاند.

https://konkur.info

۵۶- کدام مورد نمی‌تواند از کارکردهای ابزار عقل به‌عنوان یکی از ابزارهای شناخت باشد؟

۱) بررسی و تحلیل یافته‌های حسی
۲) استفاده‌های مختلف از اشیای متفاوت
۳) توانایی شناخت تفاوت‌های اشیاء
۴) شناخت قوانین طبیعی و تجربی

۵۷- کدام گزینه از جمله مشکلات تجربه‌گرایان در زمینهٔ واقع‌نمایی دانش تجربی نمی‌باشد؟

۱) محدودیت روش‌های تجربی در پاسخ‌گویی به سؤالات مهم انسان

۲) ناتوانی تجربه در دستیابی به خصوصیات همهٔ اشیا

۳) بی‌معنا بودن دسته‌ای از مفاهیم و گزاره‌های غیرتجربی

۴) از بین رفتن قطعیت احکام تجربی ناشی از تفاوت تجربیات

۵۸- کدام گزینه با دیدگاه ماتریالیست‌ها در مورد انسان مطابقت ندارد؟

۱) ماتریالیست‌ها معتقدند هر چیزی حتی ذهن و روان هم، از نوعی ماده یا برایندی از آن است.

۲) از نظر تفکرِ ماتریالیستی وجودِ اختیار و اراده در انسان نتیجهٔ یک فعالیت سلولی است.

۳) انسان، ماشینی است بسیار پیچیده که امکان شناختِ دقیقِ همهٔ ابعاد آن به راحتی ممکن نیست.

۴) انسان، حقیقتی مساوی با فرایندهای مادی است و هیچ تفاوتی با سایر اشیاء ندارد.

۵۹- نظر فیلسوفان مسلمان در مورد انسان و حقیقت وجودیِ او ...

۱) در بسیاری از موارد با نظر عارفان مشابهت دارد.

۲) رونوشتی کامل از فلسفهٔ متفکرانی همچون ارسطو و افلاطون است.

۳) حاصل کوشش در تبیین عقلانی آن چیزی است که در قرآن روح نامیده شده.

۴) چون کاملاً فلسفی است نمی‌تواند قرابتی با آموزه‌های دینی داشته باشد.

۶۰- اتفاقات زیر به‌ترتیب بیانگر کدام‌یک از حالات قوای نفسانی انسان هستند؟

ـ حامد هنگامی که با ۳ زورگیر مسلح روبه‌رو می‌شود که او را تهدید می‌کنند، با آن‌ها گلاویز می‌شود و در پی ضربات آنان آسیب جدی می‌بیند.

ـ سامان وارد یکی از حلقه‌های عرفانی شده‌است و از ترس این‌که گناه نکند، به کلی از تمام لذایذ مادی صرف‌نظر کرده است.

ـ ایمان هنگامی که کتابی را می‌خواند، قبل از این‌که به دنبال دریافت مقصود نویسنده باشد، سعی می‌کند با توسل به آن‌چه خود می‌داند، سخنان مؤلف را ابطال کند.

۱) تهوّر ـ خمودی ـ جربزه
۲) شجاعت ـ خویشتن‌داری ـ جربزه
۳) تهور ـ خویشتن‌داری ـ حکمت
۴) شجاعت ـ خمودی ـ حکمت

https://konkur.info

صبح جمعه

۱۴۰۲/۷/۷

بنیاد علمی آموزشی قلم‌چی (وقف عام)

آزمون ۷ مهر ماه ۱۴۰۲ (دروس دهـــم)

(آزمون تعیین سطح)

آزمون اختصاصی

دوازدهم انسانی

نام درس	معمولاً دانش‌آموزان در هر رده‌ی ترازی به چند سؤال از هر ۱۰ سؤال پاسخ می‌دهند.				این قسمت را قبل از شروع آزمون پر کنید
	۷۰۰۰	۶۲۵۰	۵۵۰۰	۴۷۵۰	شما به چند سؤال از هر ۱۰ سؤال پاسخ خواهید داد؟
ریاضی و آمار	۶	۴	۲	۱	
علوم و فنون ادبی	۷	۵	۴	۲	
جامعه‌شناسی	۷	۶	۵	۳	
عربی، زبان قرآن	۷	۵	۳	۲	
منطق	۷	۶	۴	۲	
اقتصاد	۸	۶	۵	۲	

نام و نام خانوادگی:	شمارنده:
تعداد سؤال: ۶۰	مدت پاسخ‌گویی: ۷۰ دقیقه

عنوان مواد امتحانی گروه آزمایشی علوم انسانی، تعداد، شمارهٔ سؤالات و مدت پاسخ‌گویی

ردیف	وضعیت پاسخ‌گویی	مواد امتحانی	تعداد سؤال	از شماره	تا شماره	مدت پاسخ‌گویی (به دقیقه)
۱	اجباری	ریاضی و آمار (۱)	۱۰	۶۱	۷۰	۱۵
۲	اجباری	علوم و فنون ادبی (۱)	۱۰	۷۱	۸۰	۱۵
۳	اجباری	جامعه‌شناسی (۱)	۱۰	۸۱	۹۰	۱۰
۴	اجباری	عربی، زبان قرآن (۱)	۱۰	۹۱	۱۰۰	۱۰
۵	اجباری	منطـــق	۱۰	۱۰۱	۱۱۰	۱۰
۶	اجباری	اقتصاد	۱۰	۱۱۱	۱۲۰	۱۰

https://konkur.info

ریاضی و آمار (۱)

پاسخ‌گویی به سؤال‌های این درس برای همهٔ دانش‌آموزان اجباری است.
وقت پیشنهادی: ۱۵ دقیقه

کل کتاب

۶۱- اگر در مثلثی a قاعده و h ارتفاع مربوط به این قاعده باشد و داشته باشیم $a+2h=10$ آنگاه ضابطهٔ تابع مساحت این مثلث برحسب ارتفاع کدام است؟

(S مساحت مثلث است.)

۱) $0<h<5\ ,\ S=10h+2h^2$

۲) $0<h<5\ ,\ S=5h-h^2$

۳) $0<h<10\ ,\ S=10h-2h^2$

۴) $0<h<10\ ,\ S=5h+h^2$

۶۲- معادله درجه دومی که ریشه‌های آن $5\pm2\sqrt{3}$ باشد، کدام می‌تواند باشد؟

۱) $x^2-10x+13=0$

۲) $x^2+10x+13=0$

۳) $x^2-19x+13=0$

۴) $x^2+19x+13=0$

۶۳- معادله $9x^2+kx+25=0$ دارای ریشهٔ مضاعف است. معکوس ریشهٔ بزرگتر معادلهٔ $x^2-\frac{k}{2}x+54=0$ کدام است؟ $(k<0)$

۱) $\frac{1}{6}$

۲) $\frac{1}{9}$

۳) $\frac{-1}{6}$

۴) $-\frac{1}{9}$

۶۴- اگر رابطهٔ $f=\{(2,a^2+2a),(1,2),(a,5),(2,3),(4,6),(4,b(b-1))\}$ تابع باشد، کمترین مقدار $\frac{a+b}{ab}$ کدام است؟

۱) صفر

۲) $\frac{1}{2}$

۳) $-\frac{5}{6}$

۴) $\frac{4}{3}$

۶۵- در تابع خطی $f(x)=ax+b$، $f(-1)=1$ و نمودار f محور x ها را در نقطه‌ای به طول $\frac{1}{2}$ قطع می‌کند. تابع درجـه دوم $g(x)=x^2+ax+b$ از کدام ناحیهٔ مختصاتی نمی‌گذرد؟

۱) فقط سوم

۲) فقط چهارم

۳) سوم و چهارم

۴) اول و دوم

محل انجام محاسبات

https://konkur.info

۶۶- نمودار خط $y = ۲x - ۱$ سهمی $y = x^۲ - x - k$ را در ۲ نقطه قطع می‌کند. مجموع طول این دو نقطه کدام است؟ $(k > -\frac{۵}{۴})$

۱) ۳ ۲) ۴ ۳) ۶ ۴) ۷

۶۷- اگر میانگین داده‌های $۳x_{۲۰} - ۲, ..., ۳x_۲ - ۲, ۳x_۱ - ۲$ برابر $\frac{۱۳}{۴}$ باشد، میانگین داده‌های $۴x_{۲۰} - ۳, ..., ۴x_۲ - ۳, ۴x_۱ - ۳$ کدام است؟

۱) $\frac{۷}{۴}$ ۲) ۴ ۳) $\frac{۳}{۴}$ ۴) ۱

۶۸- در یک سری دادهٔ آماری، اختلاف داده‌ها از میانگین به صورت $-۳, ۴, ۷, -۱, a$ است. واریانس داده‌ها کدام است؟

۱) ۲۴/۸ ۲) $\sqrt{۲۴/۸}$ ۳) ۲۸/۴ ۴) $\sqrt{۲۸/۴}$

۶۹- متغیری، ۲۵ درصد از سطح یک نمودار دایره‌ای را به خود اختصاص داده است. زاویهٔ مرکزی مربوط به این بخش از نمودار چند درجه است؟

۱) ۹۰ ۲) ۸۰ ۳) ۹۵ ۴) ۷۰

۷۰-

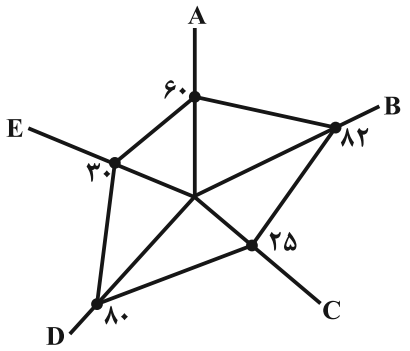

یک شرکت در پایان سال مالی برای سهولت در تنظیم ترازنامهٔ مالی خود، داده‌های گردآوری شدهٔ ۵ متغیر E, D, C, B, A را به‌ترتیب از راست به چپ با بیشینه‌های ۱۰,۱۱,۸,۵۰,۱۲ به صورت نمودار راداری زیر ارائه کرده است. به‌ترتیب از راست به چپ مقدار متغیر A و میانگین کل داده‌ها کدام است؟ (اعداد نمودار برحسب درصد است.)

۱) ۳ و ۱۱/۲

۲) ۳ و ۱۲/۴

۳) ۷/۲ و ۱۲/۴

۴) ۷/۲ و ۱۱/۲

محل انجام محاسبات

https://konkur.info

علوم و فنون ادبی (۱)

پاسخ‌گویی به سؤال‌های این درس برای همهٔ دانش‌آموزان اجباری است.
وقت پیشنهادی: ۱۵ دقیقه

کل کتاب

۷۱- کدام‌یک از گزینه‌ها اوضاع شعری قرن‌های چهارم و پنجم هجری را به‌درستی بیان نمی‌کند؟

۱) رایج‌ترین انواع شعر فارسی در این دوره شعر حماسی، مدحی و غنایی بود.

۲) شعر حکمی و اندرزی در این دوره رو به زوال بود و کمتر شاعری به این نوع ادبی می‌پرداخت.

۳) شعر این دوره آغازی بر داستان‌سرایی و قصه‌پردازی و آوردن حکایات و مثل‌ها بود.

۴) شعر مدحی که به پیروی از شعر عربی معمول شد با شاعران بزرگ درباری جایگاه خود را پیدا کرد.

۷۲- نام نویسندهٔ چند اثر در مقابل آن صحیح آمده است؟

«کلیله و دمنه: برزویهٔ طبیب - کشف‌الاسرار و عدّة‌الابرار: ابوالفضل میبدی - چهارمقاله: عطّار نیشابوری - مرزبان‌نامه: اسدی طوسی - اسرارالتّوحید: محمّد بن منوّر - تاریخ بلعمی: ابوعلی بلعمی - تفسیر طبری: محمّد بن جریر»

۱) پنج ۲) چهار ۳) سه ۴) دو

۷۳- ویژگی سبکی مقابل کدام بیت نادرست است؟

۱) بدین نامه چون دست کردم دراز / یکی مهتری بود گردن‌فراز (کمی لغات عربی و سادگی زبان شعر)

۲) به رنج اندر آری تنت را رواست / که خود رنج بردن به دانش سزاست (کاربرد دو حرف اضافه برای یک متمم)

۳) برفت و بدو داد تخت و کلاه / بزرگی و دیهیم و گنج و سپاه (تفاوت تلفظ برخی کلمات در مقایسه با زبان امروز)

۴) به هستیش باید که خستو شوی / ز گفتار بیکار یکسو شوی (مهجور بودن برخی واژگان)

۷۴- در چند مورد، آرایهٔ مذکور در روبه‌روی ابیات، نادرست است؟

الف) گفتی شویم کی من از او او ز من جدا / روزی که تن ز جان شود و جان ز تن جدا (جناس)

ب) خوش آن‌که جا کنم به برت چند سوزدم / رشک قبا جدا حسد پیرهن جدا (تشخیص)

ج) نالان از آن چو مرغ اسیرم که سوزدم / هجران گل جدا و فراق چمن جدا (سجع)

۱) صفر ۲) یک ۳) دو ۴) سه

۷۵- آرایه‌های «جناس تام، جناس ناقص، کنایه و استعاره» به‌ترتیب در کدام ابیات دیده می‌شوند؟

الف) همچو حافظ به خرابات روم جامه قبا / بو که در بر کشد آن دلبر نوخاسته‌ام

ب) برو ای ترک که ترک تو ستمگر کردم / حیف از آن عمر که در پای تو من سر کردم

ج) آن سیل که دوش تا کمر بود / امشب بگذشت خواهد از دوش

د) گرفتم آتش پنهان خبر نمی‌داری / نگاه می‌نکنی آب چشم پیدا را؟

۱) ج ـ ب ـ الف ـ د ۲) ب ـ ج ـ الف ـ د ۳) ج ـ ب ـ د ـ الف ۴) ب ـ ج ـ د ـ الف

https://konkur.info

۷۶- کدام بیت، فاقد استعاره و دارای ترصیع است؟

۱) عجز فلک را به فلک وانمای / عقد جهان را ز جهان واگشای

۲) سنبل او سنبلهٔ روزتاب / گوهر او لعل‌گر آفتاب

۳) نسخ کن این آیت ایام را / مسخ کن این صورت اجرام را

۴) شیفته شد عقل و تبه گشت رای / آبله شد دست و ز من گشت پای

۷۷- تقطیع هجایی کدام مصراع درست است؟

۱) سرمست کسی باشد کو خود خبرش نبود

سر / مَس / ت / کَ / سی / با / شد / کو / خو / د / خَ / بَ / رَش / نَ / بود

۲) باز این دل دیوانه زنجیر همی‌بُرَّد

با / ز / اینْ / دِ / لِ / دی / وا / نِ / زَن / جیـ / ر / هَـ / می / بُـ / رَد

۳) کوه‌ها را ز تجلّی همه چون طور کنیم

کو / ه / ها / را / زِ / تَـ / جَل / لی / هَـ / مِ / چُن / طو / ر / کُ / نیم

۴) چون تیر همی‌پرّد از قوس تنم جانم

چون / تیر / هَـ / می / پَر / رَد / از / قو / سِ / تَ / نَم / جا / نَم

۷۸- قافیه در کدام بیت، از قاعدهٔ «۲» و تبصرهٔ «۱» تبعیت می‌کند؟

۱) سر سفله را گرد بالش منه / سر مردم‌آزار بر سنگ به

۲) بران از دو سرچشمهٔ دیده جوی / ور آلایشی داری از خود بشوی

۳) میسر نبودش کز او عالمی / ستانند و مهلت دهندش دمی

۴) شنید این سخن پیر روشن‌روان / بر او بربشورید و گفت ای جوان

۷۹- کدام بیت با بیت زیر قرابت معنایی ندارد؟

«اگر هوشمندی به معنی گرای / که معنی بماند نه صورت به جای»

۱) معنی طلب که بر در و دیوار صورت است / مغز است نزد مردم دانا هنر نه پوست

۲) بینش ظاهر غبار دیدهٔ باطن بود / خاک زن در چشم ظاهر تا به جان بینا شوی

۳) هر صورتی که بینی معنی در آن توان دید / معنی آن نظر کن بنگر کمال صورت

۴) ره به خلوتگه وحدت بر و معنی دریاب / بگذر از عالم صورت که نزاع صوَر است

۸۰- مفهوم همهٔ ابیات مرتبط با متن زیر است؛ به‌جز:

« ... ناگاه ماهی‌ای در پیش او بگذشت، زغن بجست و او را بگرفت، خواست که فروبرد؛ ماهی گفت: تو را از خوردن من چه سیری بود؟ لیکن اگر مرا به جان امان دهی هرروزه ده ماهی از برف دی مهی سپیدتر و پاکیزه‌تر بر همین جایگاه و همین ممر بگذرانم تا یکایک می‌گیری و به مراد دل به کار می‌بری و اگر واثق نمی‌شوی، مرا سوگندی مغلّظ ده که آنچ گفتم، در عمل آرم. زغن گفت: بگو به خدا؛ منقار از هم بازرفتن و ماهی چون لقمهٔ تنگ‌روزیان در آب‌افتادن یکی بود.»

۱) تشنه‌تر گردند از نعمت تهی‌چشمان حرص / آب هیهات است سازد سیر چشم چاه را

۲) چرب‌نرمی‌های ظاهر نیست بی مکر و فریب / پردهٔ دام است هر خاکی که شد هموارتر

۳) به کوشش نیست روزی، تن به قسمت ده که سرو اینجا / به چندین دست نتوانست دامان ثمر گیرد

۴) عاقل ز دست دامن فرصت نمی‌دهد / نتوان جنون خود به بهار دگر گذاشت

https://konkur.info

جامعه‌شناسی (۱)

پاسخ‌گویی به سؤال‌های این درس برای همهٔ دانش‌آموزان اجباری است.
وقت پیشنهادی: ۱۰ دقیقه

کل کتاب

۸۱- به‌ترتیب، کدام گزینه در ارتباط با موارد زیر، صحیح می‌باشد؟

الف) پیامد غیرارادی ورزش کردن

ب) پیامد ارادی وابسته به ارادهٔ دیگری در رعایت حیا

پ) پیامد ارادی وابسته به ارادهٔ کنشگر سیگار کشیدن

۱) تندرستی ـ مورد اعتماد بودن ـ معتاد شدن
۲) ورزشکار حرفه‌ای شدن ـ مورد تحسین قرار گرفتن ـ معتاد شدن
۳) تندرستی ـ مورد اعتماد بودن ـ آسیب و بیماری برای خود
۴) ورزشکار حرفه‌ای شدن ـ مورد اعتماد بودن ـ آسیب و بیماری برای خود

۸۲- تمامی عبارات کدام گزینه در رابطه با پدیده‌های اجتماعی صحیح است؟

۱) به کنش اجتماعی و پیامدهای آن می‌گویند. ـ مجموعهٔ آن‌ها، جهان اجتماعی را شکل می‌دهند. ـ بیرون از جهان اجتماعی‌اند و به واسطهٔ ارتباطی که با زندگی انسان دارند وارد جهان اجتماعی می‌شوند.

۲) خردترین پدیدهٔ اجتماعی، کنش اجتماعی است که آثار و پیامد سایر پدیده‌های اجتماعی می‌باشد. ـ اجزای جهان اجتماعی‌اند و می‌توان آنها را براساس اندازه و دامنه از یکدیگر تفکیک کرد. ـ باور و اعتقاد انسان‌ها نسبت به اصل جهان، جایگاه انسان در آن و تفسیرشان از زندگی و مرگ خود، عمیق‌ترین پدیده‌های اجتماعی به حساب می‌آیند.

۳) هنجارها و ارزش‌های اجتماعی نمونه‌ای از پدیده‌های اجتماعی است. ـ به مرور، از انسان‌هایی که آنها را به‌وجود آورده‌اند، مستقل می‌شوند. ـ اگر آنها را در ارتباط با هم در نظر بگیریم، نهادهای اجتماعی آشکار می شوند.

۴) انسان‌ها در ارتباط با یکدیگر به‌وجود می‌آورند. ـ در جهان اجتماعی بُعد معنایی و ذهنی پدیده‌ها، اهمیت بسیاری دارد. ـ تمامی پدیده‌های اجتماعی، هویتی معنایی و عینی دارند؛ از این رو هیچ یک از اجزای جهان اجتماعی فاقد معنا نیستند.

۸۳- به‌ترتیب، هر یک از موارد زیر به کدام موضوع اشاره دارد؟

ـ برگزاری مراسم جشن تکلیف در مدارس

ـ چگونگی شکل‌گیری و تداوم هویت اجتماعی

ـ طریقهٔ نمود انتظارات جامعه در حقوق و تکالیف

ـ انجام توسط سازمان‌ها و مؤسسات اجتماعی

۱) جامعه‌پذیری ـ بازتولید هویت اجتماعی ـ ارزش‌ها ـ شیوهٔ رسمی پاداش و مجازات
۲) کنترل اجتماعی ـ تحولات هویتی جهان اجتماعی- هنجارها ـ شیوهٔ غیررسمی پاداش و مجازات
۳) جامعه‌پذیری ـ بازتولید هویت اجتماعی ـ الگوهای عمل ـ شیوهٔ رسمی پاداش و مجازات
۴) کنترل اجتماعی ـ هویت فرهنگی جهان اجتماعی ـ عقاید ـ شیوهٔ غیررسمی پاداش و مجازات

۸۴- کدام گزینه در ارتباط با تغییرات جهان اجتماعی، صحیح است؟

۱) تفاوت‌هایی که در لایه‌های سطحی جهان اجتماعی رخ می‌دهد، از نوع تفاوت‌های میان جهان‌های اجتماعی مختلف محسوب می‌گردد و جهان اجتماعی با حفظ هویت خود دگرگون می‌گردد.

۲) رشد و افول اقتصاد، کاهش و افزایش جمعیت و تغییر زبان و لهجه، از جمله دگرگونی‌هایی است که منجر به تغییر جهان اجتماعی شده و گاه به ظهور جهان اجتماعی جدید منجر می‌شود.

۳) یک جهان اجتماعی واحد، تحولات و صورت‌های مختلفی را درون خود می‌پذیرد و تفاوت‌هایی که به ارزش‌ها و آرمان‌ها مربوط می‌شود، از نوع تفاوت‌های میان جهان‌های اجتماعی مختلف است.

۴) هر نوع تغییر در زندگی اجتماعی را می‌توان از نوع دگرگونی جهان اجتماعی دانست و تفاوت‌هایی که به ارزش‌ها، هنجارها و نمادها مربوط می‌شود، از نوع تفاوت‌های میان جهان‌های اجتماعی است.

۸۵- هریک از موارد زیر، به‌ترتیب با کدام مفهوم یا ویژگی جهان متجدد از نگاه وبر تناسب دارد؟

«تنگ شدن عرصه بر کنش‌های اخلاقی و عاطفی»، «گسترش دانش وسایل» و «طرد عناصر معنوی از جهان»

۱) رواج کنش‌های عقلانی معطوف به ارزش ـ قفس آهنین ـ تقدس‌زدایی
۲) رواج کنش‌های عقلانی معطوف به ارزش ـ توسعهٔ عقلانیت ابزاری ـ زوال عقلانیت ذاتی
۳) رواج کنش‌های حسابگرانهٔ معطوف به دنیا ـ قفس آهنین ـ زوال عقلانیت ذاتی
۴) رواج کنش‌های حسابگرانهٔ معطوف به دنیا ـ توسعهٔ عقلانیت ابزاری ـ تقدس‌زدایی

https://konkur.info

۸۶- صحیح یا غلط بودن عبارات زیر را به‌ترتیب مشخص کنید.

ـ علوم اجتماعی اگر علم را به معنای تجربی آن محدود نکند، نمی‌تواند دربارهٔ حق و باطل بودن واقعیت‌ها و آرمان‌های جهان اجتماعی داوری کند.

ـ تبلور آرمان‌های اجتماعی در ارزش‌ها رخ می‌دهد.

ـ ارزیابی واقعیت‌های جهان اجتماعی در پرتو آرمان‌های آن است و مرز بین این دو قلمرو را عمل اعضای جامعه مشخص می‌کند.

ـ علوم تجربی توانایی داوری دربارهٔ فنون و روش‌های اجرایی را ندارد.

۱) ص ـ ص ـ ص ـ غ ۲) غ ـ ص ـ غ ـ ص ۳) غ ـ ص ـ ص ـ غ ۴) ص ـ غ ـ ص ـ ص

۸۷- کدام گزینه موارد زیر را به‌درستی دسته‌بندی می‌کند؟

«محل سکونت ـ شغل ـ سیمای خوش ـ دین و مذهب»

۱) متغیر ـ اکتسابی ـ متغیر ـ فردی ۲) ثابت ـ انتسابی ـ اکتسابی ـ فردی

۳) اجتماعی ـ اجتماعی ـ فردی ـ ثابت ۴) انتسابی ـ فردی ـ متغیر ـ اجتماعی

۸۸- در متن زیر به‌ترتیب، کدام مفاهیم جامعه‌شناختی به‌کار رفته است؟

«در جامعه‌ای فرضی که مردم به تقدس خورشید اعتقاد داشتند، با بروز خشکسالی و عدم وجود دلایل کافی برای توجیه این عقیده، آداب و رسوم مربوط به گرامی‌داشت خورشید از بین مردم رخت بربست. به‌تدریج، ناتوانی در حفظ عقیدهٔ مقدس بودن خورشید، منجر به رواج ادیان دیگر و تحول عقاید جامعه شد.»

۱) علل درونی تحولات فرهنگی ـ تزلزل فرهنگی ـ بحران هویت ـ نتیجهٔ بحران هویت

۲) علل درونی تحولات فرهنگی ـ بحران هویت ـ نتیجهٔ بحران هویت ـ تزلزل فرهنگی

۳) تحول هویت فرهنگی ـ تزلزل فرهنگی ـ نتیجهٔ بحران هویت ـ تحول هویت فرهنگی

۴) تحول هویت فرهنگی ـ بحران هویت ـ تزلزل فرهنگی ـ نتیجهٔ بحران هویت

۸۹- به‌ترتیب علت هر یک از موارد زیر در کدام گزینه بیان شده است؟

الف) کنار گذاشتن عناصر مشرکانه و اساطیری هویت توسط ایرانیان

ب) گسترده شدن افق‌های جدیدی به روی اندیشمندان جهان غرب

ج) فراتر رفتن زبان فارسی از محدودهٔ زبان سیاسی مشترک اقوام ایرانی

۱) حیات معنوی اسلام ـ برخورد جهان اسلام با جهان غرب ـ جنگ‌های صلیبی

۲) آشنایی با اسلام ـ حیات معنوی اسلام ـ مشارکت فعال ایرانیان در حیات فکری جهان اسلام

۳) بازگشت به هویت اسلامی ـ برخورد جهان اسلام با جهان غرب ـ حملهٔ مغول

۴) آشنایی با اسلام ـ جنگ‌های صلیبی ـ مشارکت فعال ایرانیان در حیات فکری جهان اسلام

۹۰- کدام یک از موارد زیر نادرست است؟

الف) اگر نظام فرهنگی به دلایل داخلی و یا تحت تأثیر و فشار عوامل خارجی، از اصول و ارزش‌های سیاسی خود عدول کند، نظام سیاسی اقتدار نظام فرهنگی را کاهش می‌دهد.

ب) از منظر فارابی، تغلبیّه نظام سیاسی فردی انسان محور براساس خواست و میل شخصی حاکم است.

ج) جامعه‌ای که اعضای آن عقاید و ارزش‌های حق را می‌شناسند، ولی به آنها پایبند نیستند، جامعهٔ فاسق نام دارد.

د) در اقتصاد وابسته به نفت، دولت بزرگی به‌وجود می‌آید که می‌کوشد رفاه اقتصادی را به مدد نفت و هزینه‌های آموزش و بهداشت را به کمک مالیات‌ها تأمین کند.

۱) الف ـ د ۲) د ـ ب ۳) ج ـ الف ۴) ب ـ ج

https://konkur.info

عربی زبان قرآن (۱)	پاسخ‌گویی به سؤال‌های این درس برای همهٔ دانش‌آموزان اجباری است. وقت پیشنهادی: ۱۰ دقیقه	کل کتاب

■■ عيِّن الأنسب للجواب عن التّرجمة من أو إلى العربيّة (۹۱ - ۹۴)

۹۱- « مقبرتا حافظ و سعدي الجميلتان احدى المَقاصد السّياحية و قد سجَّلتهما مُنظّمةُ اليونسكو في قائمة التُّراث العالَميّ!»:

۱) آرامگاه‌های حافظ و سعدی که زیبا هستند یکی از مقصدهای گردشگری‌اند و در لیست میراث جهانی یونسکو به ثبت رسیده‌اند!

۲) آرامگاه‌های زیبای حافظ و سعدی یکی از مقصدهای گردشگری است و سازمان یونسکو آن‌ها را در لیست میراث جهانی ثبت کرده است!

۳) مقبره‌های زیبای حافظ و سعدی یکی از مقاصد گردشگران است و سازمان یونسکو در لیست میراث جهانی به ثبت رسانده است!

۴) مقبره‌های زیبای حافظ و سعدی از مقصدهای گردشگران است و سازمان یونسکو آن‌ها را در لیست میراث جهانی ثبت کرده است!

۹۲- « عندما نَنظُرُ اِلى الشّمسِ الّتي جَذوتُها مُستعِرةٌ نَفهَمُ بأنَّ اللهَ أَوجَدَها في الجوّ!»:

۱) زمانی که به پارهٔ آتش فروزان خورشید می‌نگریم پی می‌بریم که خداوند آن را در فضا ایجاد کرده است!

۲) زمانی که به خورشیدی که پارهٔ آتش آن فروزان است می‌نگریم می‌فهمیم که خدا آن را در فضا پدید آورد!

۳) وقتی به خورشید که شعله‌های آن فروزان است نگاه می‌کنیم می‌فهمیم که این خداوند است که آن را در فضا پدید آورده است!

۴) هنگامی که به خورشید که پاره‌های آتش فروزان دارد نگاه می‌کنیم پی می‌بریم که خداوند آن را در فضا به وجود آورد!

۹۳- عيّن الخطأ:

۱) المؤمن الرّاسخ هو الّذي لا يَقدر أيُّ مُشكلةٍ أن يَهزمَه!: مؤمن ثابت‌قدم کسی است که هیچ مشکلی نمی‌تواند شکستش دهد!

۲) على النّاس أن يَستَمعوا للقرآن عندما يُقرأ!: مردم، زمانی که قرآن خوانده می‌شود باید حتماً به آن گوش بدهند!

۳) للدّلافين أنوف حادّة تَضرب عدوّها بها!: دلفین‌ها بینی‌های تیزی دارند که به‌وسیلهٔ آن دشمنشان را می‌زنند!

۴) وضعُ هذه المطّاطات في قرب الوقودات خطره كثير!: قرار دادن این پلاستیک‌ها در نزدیکی موادّ سوختنی خطرش بسیار است!

۹۴- «سال قبل در مدرسهٔ ما سی و چهار دانش‌آموز در کلاس دهم درس می‌خواندند!»؛ عيّن الصّحيح:

۱) في العام الماضي كانَ ثلاثون و أربعة تلميذاً يدرسونَ في الصّفّ العاشر في مدرستنا!

۲) في السّنة الماضية أربعة و ثلاثون تلميذاً كانوا يدرسونَ في عشرة صفوف في مدرستنا!

۳) في العام الماضي كانَت أربَع و ثلاثونَ تلميذة يَدرسنَ في الصّفّ العاشر في مدرستنا!

۴) في السّنة الماضية ثلاثونَ و أربعة تلميذة كنَّ يَدرسنَ في الصّفّ العاشر في مدرستنا!

https://konkur.info

■■ **اِقرأ النّصّ التّالي ثمّ أجب عن الأسئلة (۹۵ – ۹۷) بما يُناسب النّصّ:**

الحياة مليئة بالخير و الشّرّ، و الجميل و القبيح، و المشاكل هي إحدى أجزاء الحياة، قد تمرّ على حياة الإنسان مشاكل تتنوّع في نوعيّتها أو في شدّتها أو في تعقيدها و لابدّ من التخلّص منها لتعود الحياة طبيعيّةً. حلّ المشاكل هو هدف يسعى إليه الإنسان للتّخلّص من الصّعاب و على كلّ مرء أن يتعلّم كيفيّة حلّ المشاكل.

في البداية يجب تمييز المشكلة و التّعرّف عليها، و جمع المعلومات عنها، بعد جمع المعلومات يتمّ تحليلها و رؤية و معرفة أسبابها، بعد ذلك توضع الحلول الممكنة، و يفضّل أن تكون غير معقّدة و ممكنة التّطبيق، و يجب أن نعلم بأنّه كلّما كانت هناك أفكار أكثر كانت الحلول أفضل. بعد وضع الحلول، نختار الحلّ الأفضل للتّنفيذ، يجب في هذه المرحلة تقييم الحلول بدراسة النّتائج و المخاطر المترتّبة عليها.

۹۵- **عيّن الصّحيح حسب النّصّ:** نحن نحتاج إلى أفكار كثيرة ...

۱) حتّى نقدّم حلولاً أكثر في الصّعاب!
۲) لأنّنا نتعلّم كيفيّة حلّ المشاكل من الآخرين!
۳) حتّى نستطيع أن نضع خير الحلول لمشاكلنا!
۴) لأنّ الأفكار الجديدة تسهّل مشاكل الحياة المعقّدة!

۹۶- **عيّن الخطأ:**

۱) علينا أن نعرف المشكلة لدينا قبل أيّ عمل آخر!
۲) العاقل يختار حلّاً للمشكلة بعد تجربة الحلول الأخرى!
۳) الحلول البسيطة من أفضل الحلول لحلّ مشاكل الحياة!
۴) لا حياة تخلو من المشاكل فلابدّ من مواجهتها بقوّة و شجاعة!

۹۷- **عيّن مراحل حلّ المشكلة على التّرتيب:**

۱) جمع المعلومات عن المشكلة، تنفيذ الحلّ الأفضل، دراسة نتائجه!
۲) تحليل المشكلة، تمييزها، وضع الحلول المختلفة، تنفيذ الحلّ الأفضل!
۳) تمييز المشكلة، تحليل أسبابها، تقديم الحلول المختلفة، إختيار الحلّ الأفضل!
۴) التّعرّف على المشكلة، جمع المعلومات، دراسة نتائج الحلول، إختيار الحلّ الأفضل!

۹۸- **عيّن ما فيه مِن الكلمات المُتضادّة:**

۱) وليّنا الحَميم مُرافِقٌ مُؤمنٌ و هُو شَرحَ لَنا مَضرّات العداوَة قَبل أسبوعٍ!
۲) العَميل يُحاول إيجاد التّفرقَة بَينَكُم و اجتِماعُكم في السّاحَة يُسَبّب يَأسَه!
۳) هَل يُصدّقُ أكثَر النّاس كَلام ذلك الرّجل المُتكبّر الّذي يَكذب دائماً!
۴) اِجتَنِبوا الإساءَة إلى النّاس و قوموا بالإحسان إلَيهم لِكَسب رضا الله!

۹۹- **عيّن عبارة ليست فيها جملة فعليّة:**

۱) تَشرُّفنا بزيارة العَتباتِ المقدّسة في العراق صعبٌ!
۲) إنّ الخُفّاش يَنامُ في النّهار و يخرج في اللّيل عادةً!
۳) البومُ طائرٌ يسكن في الأماكن المتروكة و الغابات!
۴) نَستفيدُ من الأعشاب الطبّيّة المُفيدة لمُعالجة الأمراض!

۱۰۰- **عيّن الخطأ في بناء المجهول:**

۱) طبَخت والدةُ سعيد طعاماً لذيذاً للضّيوف! ← طُبخ طعاماً لذيذاً للضّيوف!
۲) اليوم تنقل السيّارة الأخشاب من الغابة! ← اليوم تُنقل الأخشاب من الغابة!
۳) المعلّم يُساعِد التلاميذ لأداء الواجبات! ← يُساعد التلاميذ لأداء الواجبات!
۴) يستخدم الإنسان أحدث الأشياء في أعماله! ← يُستخدم أحدث الأشياء في أعمال الإنسان!

https://konkur.info

منطق	پاسخ‌گویی به سؤال‌های این درس برای همهٔ دانش‌آموزان اجباری است. وقت پیشنهادی: ۱۰ دقیقه	کل کتاب

۱۰۱- کدام گزینه را نمی‌توان وجه‌شبه تشبیه منطق به پزشکی دانست؟

۱) دسته‌بندی انواع مغالطات
۲) نشان‌دادن روش جلوگیری از مغالطات مختلف
۳) بیان قوانین حاکم بر ذهن
۴) از بین بردن و ریشه‌کن کردن برخی مغالطات

۱۰۲- در کدام گزینه دلیل به‌وجود آمدن ابهام، کاربردهای متفاوت یک لفظ نیست؟

۱) علی فرد حواس‌پرت و بدقولی‌ست؛ او هیچوقت به ساعتش توجه ندارد!

۲) علی می‌گفت: سرم شلوغ است، درحالی‌که موهایش کاملاً ریخته است.

۳) دروازه‌بان، مهاجم تیم حریف را زیر نظر داشت و در همین حال توپ از او گذر کرد.

۴) احمد گفت: ان‌شاءالله چرخ ماشین جدید برایت بچرخد. علی جواب داد: فعلاً که پنچر شده است.

۱۰۳- دربارهٔ مفاهیم «امام رضا (ع)» و «ضامن آهو» می‌توان گفت ...

۱) وحدت مصداقی دارند و اختلاف مفهومی.
۲) هم از نظر مفهومی و هم مصداقی وحدت دارند.
۳) هم از نظرمفهومی و هم مصداقی اختلاف دارند.
۴) وحدت مفهومی دارند و اختلاف مصداقی.

۱۰۴- اگر در تعریف مفهومِ «غیرشاعر» بگوئیم «غیر اروپایی» و در تعریف مفهومِ «اروپایی» بگوئیم «غیرشاعر» به‌ترتیب چه اِشکالی دارند؟

۱) جامع نیست. ـ جامع نیست.
۲) جامع و مانع نیست. ـ مانع نیست.
۳) مانع نیست. ـ جامع و مانع نیست.
۴) جامع و مانع نیست. ـ جامع ومانع نیست.

۱۰۵- در رابطه با استدلال استقرای تمثیلی کدام‌یک درست است؟

۱) به صرف مشابهت چند مورد جزئی، حکمی کلی به‌دست آوریم.

۲) اگر مشابهت میان دو امر زیاد باشد، ضرورتاً نتیجه حاصل می‌شود.

۳) همچون استدلال استقرای تعمیمی از نظر قوت و ضعف در سطوح مختلفی قرار دارد.

۴) مبنای آن براساس تخمین بنا شده است و نمی‌توان نتیجهٔ قطعی از آن گرفت.

https://konkur.info

۱۰۶- در کدام گزینه، یک قضیهٔ شخصیه آمده است؟

۱) «خودکار آبی است» یک تصدیق است.
۲) دانشجویان درس‌خوان هستند.
۳) فردایی روشن در انتظار کشور است.
۴) حتی یک نفر هم قبول نشد.

۱۰۷- متضادِ متناقضِ متداخلِ قضیه «هر الف ب است» چیست؟ در صورتی که قضیهٔ کلی صادق باشد متداخل آن چه حکمی دارد؟

۱) هر الف ب است ـ صادق
۲) بعضی الف ب است ـ صادق
۳) هر الف ب است ـ کاذب
۴) بعضی الف ب است ـ کاذب

۱۰۸- کدام قضیه اگر نتیجهٔ قیاسی قرار بگیرد، مشروط بر این که مقدمات شرط اول و دوم را داشته باشند نیازی به بررسی شرط سوم نداریم؟

۱) موجبهٔ کلی
۲) سالبهٔ کلی
۳) موجبهٔ جزئی
۴) سالبهٔ جزئیه

۱۰۹- اگر قضیهٔ «غیر A یا غیر B است یا غیر C» یک قضیهٔ منفصل حقیقی باشد، آنگاه کدام گزینه صادق نخواهد بود؟

۱) اگر غیر **A**، غیر **C** باشد، آنگاه غیر **B** است.
۲) اگر غیر **A**، غیر **B** باشد، آنگاه غیر **C** است.
۳) اگر غیر **A**، **B** باشد، آنگاه **C** است.
۴) اگر غیر **A**، **C** باشد، آنگاه غیر **B** است.

۱۱۰- کدام گزینه مصداقی از مغالطهٔ تله‌گذاری است؟

۱) من هرگز برای شما کتاب نمی‌نویسم؛ از ظاهر شما معلوم است که حق‌التألیف را نمی‌دهید.

۲) همه می‌دانند که عادت کردن به تماشای تلویزیون مانع پرورش خلاقیت کودکان می‌شود.

۳) اینجا که من ایستاده‌ام مرکز زمین است، اگر باور نداری متر بردار و اندازه بگیر.

۴) شما که دست از ایمان به خدا برنمی‌دارید باید در چنین شرایطی صبور و فهمیده باشید.

https://konkur.info

اقتصاد	پاسخ‌گویی به سؤال‌های این درس برای همهٔ دانش‌آموزان اجباری است. وقت پیشنهادی: ۱۰ دقیقه	کل کتاب

۱۱۱- صحیح (ص) یا غلط (غ) بودن عبارات زیر در کدام گزینه به‌درستی بیان شده است؟

الف) در یک کسب‌وکار با اینکه احتمال از بین رفتن و شکست وجود دارد، احتمال موفقیت و سودآوری آن هم کم نیست.

ب) این موضوع که کارآفرینان موفق «مطمئن و دلگرم به موفقیت اقتصادی هستند»، اشاره به ویژگی ریسک‌پذیر بودن آن‌ها دارد.

ج) اگر درآمدهای به‌دست آمده از هزینه‌های تولید بیشتر باشد، کسب‌وکار شما زیان کرده است.

د) مسئولیت محدود برای سهام‌داران از معایب ایجاد یک شرکت سهامی است.

هـ) مسئولیت نامحدود در مقابل بدهی‌ها و دعاوی از معایب کسب‌وکار شخصی است.

و) محدودهٔ عمل مؤسسات غیرانتفاعی گاهی محلی و گاهی ملی و حتی جهانی است.

۱) ص ـ ص ـ ص ـ غ ـ غ ـ غ
۲) غ ـ ص ـ ص ـ ص ـ غ ـ غ
۳) ص ـ غ ـ غ ـ غ ـ ص ـ ص
۴) غ ـ غ ـ غ ـ ص ـ ص ـ ص

۱۱۲- یک واحد تولید کفش با ۱۰ نیروی کار، به شرح زیر فعالیت می‌کند. با توجه به درآمد و هزینه‌های آن، سود واقعی سالانهٔ این واحد تولیدی چقدر است؟

الف) خرید مواد اولیه در هر ماه $\frac{1}{8}$ سرمایهٔ فیزیکی

ب) دستمزد ماهیانهٔ هر کارگر ۴ میلیون تومان

ج) هزینهٔ آب، برق، گاز و اجارهٔ ماهیانه، معادل ۲۵ درصد دستمزد کارگران در سال

د) سرمایهٔ فیزیکی (تجهیزات تولید)، معادل ۸۰۰ میلیون تومان

هـ) ماهیانه ۱۵۰۰ جفت کفش تولید و هر جفت کفش به قیمت ۶۰۰ هزار تومان فروخته می‌شود.

و) هزینهٔ فرصت (هزینهٔ پنهان) کارفرما برای شاغل شدن در یک شرکت مهندسی، ماهیانه ۲۰ میلیون تومان است.

۱) ۶,۶۴۰,۰۰۰,۰۰۰ ۲) ۷,۱۲۰,۰۰۰,۰۰۰ ۳) ۶,۸۸۰,۰۰۰,۰۰۰ ۴) ۶,۴۰۰,۰۰۰,۰۰۰

۱۱۳-

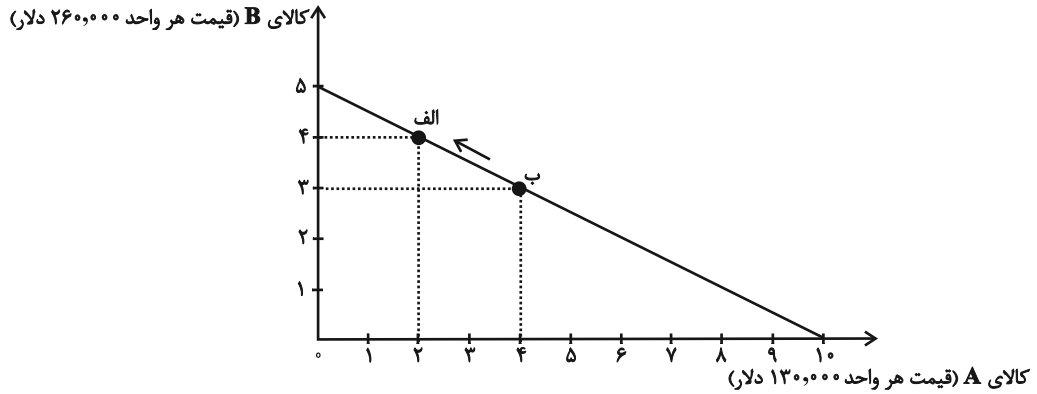

فردی، درآمد دریافتی خود را مطابق نسبت‌های نمودار زیر، برای خرید دو کالای A و B تقسیم کرده است. اگر قیمت هر واحد از کالای A، ۱۳۰,۰۰۰ دلار و قیمت هر واحد از کالای B، ۲۶۰,۰۰۰ دلار باشد:

الف) کل درآمد فرد چقدر است؟

ب) اگر کل بودجهٔ فرد به خرید کالای B اختصاص یابد، چند واحد کالای B می‌تواند بخرد؟

پ) حرکت از نقطهٔ «ب» به نقطهٔ «الف» به چه معناست؟

۱) الف) ۱,۳۰۰,۰۰۰ دلار، ب) ۱۵ واحد، پ) هزینهٔ فرصت ۱ واحد کالای B بیشتر برابر است با صرف‌نظر کردن از خرید ۲ واحد کالای A

۲) الف) ۲,۶۰۰,۰۰۰ دلار، ب) ۵ واحد، پ) صرف نظر کردن از خرید ۱ واحد کالای B برای به‌دست آوردن ۲ واحد کالای A بیشتر

۳) الف) ۱,۳۰۰,۰۰۰ دلار، ب) ۵ واحد، پ) صرف نظر کردن از خرید ۲ واحد کالای A برای به‌دست آوردن ۱ واحد کالای B بیشتر

۴) الف) ۲,۶۰۰,۰۰۰ دلار، ب) ۱۵ واحد، پ) هزینهٔ فرصت ۱ واحد کالای A بیشتر برابر است با صرف‌نظر کردن از خرید ۲ واحد کالای B

محل انجام محاسبات

https://konkur.info

۱۱۴- کدام گزینه دربردارندهٔ پاسخ صحیح سؤالات زیر است؟

الف) زمانی که روی برگهٔ اسکناسی نوشته شده است ۵۰ هزار تومان، به این معناست که ...

ب) کدام گزینه در ارتباط با اوراق سهام و اوراق مشارکت درست است؟

۱) الف) شما می‌توانید با آن معادل ۵۰ هزار تومان کالا یا خدمات دریافت کنید. ب) وقتی کسی سهام می‌خرد دیگر نمی‌تواند هر وقت که خواست برگه‌های سهام خود را به دیگری بفروشد.

۲) الف) این ورقهٔ اسکناس به خودی خود، ۵۰ هزار تومان می‌ارزد. ب) وقتی که اوراق سهام می‌خریم، پس از انقضای مدت سررسید آن، علاوه بر اصل پول (سرمایه)، سود آن را هم می‌گیریم.

۳) الف) این ورقهٔ اسکناس به خودی خود، ۵۰ هزار تومان می‌ارزد. ب) علاوه‌بر آنکه به اوراق مشارکت، برحسب فعالیت اقتصادی مرتبط، سودی تعلق می‌گیرد، قابل خرید و فروش نیز هستند.

۴) الف) شما می‌توانید با آن معادل ۵۰ هزار تومان کالا یا خدمات دریافت کنید. ب) اگر سود شرکتی دائماً افزایش یابد متقاضی و خریدار آن نوع سهام زیاد می‌شود و در نتیجه قیمت ثانویه دائماً افزایش می‌یابد.

۱۱۵-

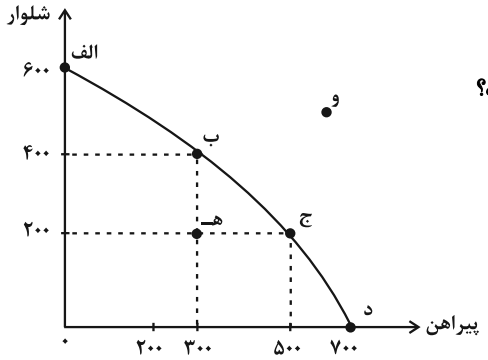

با توجه به الگوی مرز امکانات تولید مقابل:

- **تولید در کدام نقطه ناکارا است؟**
- **اگر نقطهٔ تولید بنگاه، نقطهٔ (ب) باشد، آنگاه هزینهٔ فرصت تولید ۲۰۰ عدد پیراهن بیشتر کدام است؟**
- **تولید در کدام نقطه، غیرقابل دستیابی است؟**

۱) هـ ـ ۲۰۰ عدد شلوار از دست رفته ـ و

۲) و ـ ۵۰ عدد شلوار از دست رفته ـ هـ

۳) و ـ ۲۰۰ عدد شلوار از دست رفته ـ هـ

۴) هـ ـ ۵۰ عدد شلوار از دست رفته ـ و

۱۱۶- کدام گزینه متضمن پاسخ صحیح پرسش‌های زیر است؟

الف) به‌ترتیب هر یک از ویژگی‌های: «از مالیات‌ستانی مضاعف جلوگیری می‌کند.» و «تابع سیاست‌های کلان بازرگانی و شرایط اقتصادی کشور است.» به کدام یک از انواع مالیات اشاره دارد؟

ب) طرفداران کدام نظریهٔ اقتصادی، معتقدند تنها طبقه‌ای که می‌تواند علیه فسادهای ساختاری سرمایه‌دارها قیام کند و اوضاع را به سوی نقطهٔ مطلوب تغییر دهد، طبقهٔ ستمدیدهٔ کارگران است؟

ج) کدام گزینه در ارتباط با وضعیت اقتصاد ایران در دورهٔ قاجار، درست است؟

۱) الف) مالیات بر مصرف ـ مالیات بر ارزش‌افزوده ب) طرفداران نظریهٔ مارکسیسم ج) در این دوره، سیاست‌های رکودی و انقباضی، نبودن برنامه‌ریزی و قانون‌گذاری اقتصادی، اعطای امتیازها به شرکت‌ها و کشورهای استعماری، تأسیس بانک‌های روسی و انگلیسی و سیل ورود کالاهای خارجی، آسیب‌های توان‌فرسایی بر اقتصاد ایران وارد کرد.

۲) الف) مالیات بر ارزش‌افزوده ـ عوارض گمرکی و خدماتی ب) طرفداران نظریهٔ مارکسیسم ج) در دورهٔ قاجار، کشورهای دیگر منطقه همچون مصر، امپراطوری عثمانی، سوریه و لبنان، در روند تجارت و گسترش تولید و صادرات محصولات کشاورزی، رشد مطلوبی داشتند.

۳) الف) مالیات بر ارزش‌افزوده ـ عوارض گمرکی و خدماتی ب) طرفداران اقتصاد بازار آزاد ج) ضعف اقتصاد ایران در دورهٔ قاجار با تغییر و تحول سریع در اروپا و شکل‌گیری قدرت‌های بزرگ در قارهٔ اروپا مصادف بود.

۴) الف) مالیات بر مصرف ـ مالیات بر ارزش‌افزوده ب) طرفداران اقتصاد بازار آزاد ج) ویژگی عمدهٔ دورهٔ قاجار، جدا شدن اقتصاد ایران از ابعاد هویتی، فرهنگی، اجتماعی، تاریخی و دینی خود بود.

محل انجام محاسبات

https://konkur.info

۱۱۷- اطلاعات ارائه شده در جدول زیر مربوط به مراحل تولید کتاب است؛ اگر نرخ مالیات بر ارزش افزوده ۱۵ درصد باشد؛ آنگاه با توجه به مندرجات جدول زیر:

الف) مالیات بر ارزش افزودهٔ جمع‌آوری شده توسط فروشنده در مرحلهٔ دوم چند تومان است؟

ب) مالیات بر ارزش افزودهٔ خالص جمع‌آوری شده در مرحلهٔ سوم چند تومان است؟

ج) مجموع مالیات بر ارزش افزودهٔ جمع‌آوری شده چند تومان است؟

۱	قیمت فروش «چوب»	۲۲,۰۰۰ تومان
۲	قیمت فروش «خمیر کاغذ»	۳۶,۰۰۰ تومان
۳	قیمت فروش «کاغذ»	۴۴,۰۰۰ تومان
۴	قیمت فروش «کتاب»	۷۲,۰۰۰ تومان

۱) الف) ۴,۵۰۰ ب) ۶,۶۰۰ ج) ۲۶,۱۰۰

۲) الف) ۴,۵۰۰ ب) ۱,۲۰۰ ج) ۲۶,۱۰۰

۳) الف) ۵,۴۰۰ ب) ۶,۶۰۰ ج) ۱۰,۸۰۰

۴) الف) ۵,۴۰۰ ب) ۱,۲۰۰ ج) ۱۰,۸۰۰

۱۱۸- عبارات کدام گزینه دربردارندهٔ پاسخ صحیح پرسش‌های زیر است؟

الف) کدام گزینه در رابطه با جریان چرخشی ساده بین خانوارها و بنگاه‌ها در بازارهای محصولات و بازار عوامل تولید، نادرست است؟

ب) زمانی که قیمت یک کالا افزایش می‌یابد، تقاضا برای کالای ... افزایش می‌یابد.

ج) کالای ... به کالایی گفته می‌شود که با افزایش درآمد، تقاضا برای آن کاهش می‌یابد.

د) کشور انگلستان در سال ۱۷۰۱ قانون ... را اعلام کرد.

هـ) در اواخر قرن هجدهم و اوایل قرن نوزدهم، کشورهای ...، ... و ...، تعرفه‌های حمایتی متعددی بر کالاهای وارداتی وضع کردند.

۱) الف) خانوارها زمین، نیروی کار، سرمایه و کارآفرینی را برای تولید کالاها و خدمات ارائه می‌کنند. ب) مکمل، ج) معمولی، د) ممنوعیت واردات هر نوع پوشاک با ابریشم ایرانی یا هندی یا چینی، هـ) کانادا ـ مکزیک ـ فرانسه

۲) الف) در بازار عوامل تولید، خانوارها خریدار و بنگاه‌ها فروشنده‌اند. ب) جانشین، ج) پست، د) ممنوعیت واردات هر نوع پوشاک با ابریشم ایرانی یا هندی یا چینی، هـ) آلمان ـ اروپای شرقی ـ ایالات متحده

۳) الف) در بازار عوامل تولید، یکی از پرداخت‌هایی که بابت خرید منابع تولید به خانوارها پرداخت می‌شود، دستمزد است. ب) جانشین، ج) معمولی، د) ممنوعیت صادرات هر نوع مواد غذایی به کشورهای ایران، هند و چین، هـ) آلمان ـ اروپای شرقی ـ ایالات متحده

۴) الف) پول پرداخت شده توسط خانوارها بابت خرید کالاها و خدمات، با عبور از بازار کالا و خدمات به‌عنوان درآمد بنگاه دریافت می‌شود. ب) مکمل، ج) پست، د) ممنوعیت صادرات هر نوع مواد غذایی به کشورهای ایران، هند و چین، هـ) آلمان ـ اروپای شرقی ـ ایالات متحده

محل انجام محاسبات

https://konkur.info

۱۱۹- طبق آمار در کشوری فرضی با ۸۵ میلیون نفر جمعیت، ۶۳ میلیون نفر بالای ۱۵ سال سن دارند که ۴۰ میلیون نفر از آن‌ها جزء جمعیت فعال هستند و ۱۲ میلیون نفر نیز بیکارند. با توجه به این شرایط:

الف) جمعیت کمتر از ۱۵ سال، جمعیت غیرفعال و جمعیت شاغل به‌ترتیب، چند میلیون نفرند؟

ب) نرخ بیکاری چند درصد است؟

پ) کدام نوع بیکاری هنگام رکود اقتصادی رخ می‌دهد؟

۱) الف) ۲۵–۲۰–۱۸ ب) ۳۰ درصد پ) ساختاری
۲) الف) ۲۲–۲۳–۲۸ ب) ۲۰ درصد پ) دوره‌ای
۳) الف) ۲۵–۲۰–۱۸ ب) ۲۰ درصد پ) ساختاری
۴) الف) ۲۲–۲۳–۲۸ ب) ۳۰ درصد پ) دوره‌ای

۱۲۰- عبارات کدام گزینه دربردارندهٔ پاسخ صحیح پرسش‌های زیر است؟

الف) موارد اول و سوم کدام گزینه به مزایای خرید مقایسه‌ای اشاره دارد؟

ب) عبارت کدام گزینه در خصوص سرمایه‌گذاری در مواردی مانند طلا و سهام صحیح است؟

ج) بیمه روشی است برای ... که در آن ...

۱) الف) ویژگی‌ها یا ارزش بیشتری را با همان مقدار پول دریافت می‌کنید. ـ ممکن است این نوع خرید هزینه‌بر باشد. ـ محصولی با کیفیت و با عملکرد بهتر می‌خرید. ـ ممکن است پس‌انداز حاصل از خرید مقایسه‌ای، کمتر از هزینه‌های زمان، بنزین یا سایر هزینه‌های دیگر برای کسب اطلاعات باشد. ب) اگر قیمت طلا در طول زمان ثابت باشد و قیمت خرید با قیمت فروش یکی باشد، در عمل چیزی عاید خریدار طلا نمی‌شود. درحالی که سهام‌داری حتی اگر قیمت ورقهٔ سهام هم تغییر نکند، با دریافت سود سالانهٔ شرکت همراه است. ج) انتقال خطرپذیری ـ بیمه‌گذار، نگرانی ناشی از احتمال وقوع یک زیان بزرگ را با پرداخت حق بیمه معامله می‌کند.

۲) الف) نسبت به خرج کردن پول خود احساس آرامش بیشتری می‌کنید. ـ ممکن است این نوع خرید هزینه‌بر باشد. ـ دربارهٔ گزینه‌هایی از آن کالا که قبلاً از آن‌ها مطلع نبودید، آگاه می‌شوید. ـ خرید مقایسه‌ای زمان‌بر است. ب) خرید طلا همانند سهام‌داری با دریافت سود سالیانهٔ منظم همراه است. ج) جلوگیری از بروز خسارت ـ بیمه‌گر، جبران خسارت بیمه‌گذار را به عهده می‌گیرد.

۳) الف) ممکن است پس‌انداز حاصل از خرید مقایسه‌ای، کمتر از هزینه‌های زمان، بنزین یا سایر هزینه‌های دیگر برای کسب اطلاعات باشد. ـ ویژگی‌ها یا ارزش بیشتری را با همان مقدار پول دریافت می‌کنید. ـ ممکن است این نوع خرید هزینه‌بر باشد. ـ دربارهٔ گزینه‌هایی از آن کالا که قبلاً از آن‌ها مطلع نبودید، آگاه می‌شوید. ب) سرمایه‌گذاری در مواردی مانند طلا و سهام، سرمایه‌گذاری‌هایی مولد هستند که به افزایش ظرفیت تولیدی کشور کمک می‌کنند. ج) جلوگیری از بروز خسارت ـ بیمه‌گر، جبران خسارت بیمه‌گذار را به عهده می‌گیرد.

۴) الف) خرید مقایسه‌ای زمان‌بر است. ـ بخشی از پول خود را پس‌انداز کنید، زیرا در صورت مقایسهٔ درست معمولاً هزینهٔ کمتری پرداخت می‌شود. ـ ممکن است پس‌انداز حاصل از خرید مقایسه‌ای، کمتر از هزینه‌های زمان، بنزین یا سایر هزینه‌های دیگر برای کسب اطلاعات باشد. ـ ویژگی‌ها یا ارزش بیشتری را با همان مقدار پول دریافت می‌کنید. ب) خرید طلا نیز همانند خرید سهام به پول خیلی زیادی نیاز دارد و هر زمان هم قابل فروش است. ج) انتقال خطرپذیری ـ بیمه‌گذار، نگرانی ناشی از احتمال وقوع یک زیان بزرگ را با پرداخت حق بیمه معامله می‌کند.

محل انجام محاسبات

https://konkur.info

صبح جمعه

۱۴۰۲/۷/۷

آزمون ۷ مهر ماه ۱۴۰۲ (دروس دوازدهم)

(آزمون تعیین سطح)

آزمون اختصاصی
دوازدهم انسانی

نام درس	معمولاً دانش‌آموزان در هر رده‌ی ترازی به چند سؤال از هر ۱۰ سؤال پاسخ می‌دهند.				این قسمت را قبل از شروع آزمون پر کنید
	۷۰۰۰	۶۲۵۰	۵۵۰۰	۴۷۵۰	شما به چند سؤال از هر ۱۰ سؤال پاسخ خواهید داد؟
ریاضی و آمار	۶	۴	۲	۱	
علوم و فنون ادبی	۷	۵	۴	۲	
عربی، زبان قرآن	۷	۵	۳	۲	
فلسفه	۸	۶	۵	۲	

نام و نام خانوادگی:	شمارنده:
تعداد سؤال: ۴۰	مدت پاسخ‌گویی: ۵۰ دقیقه

عنوان مواد امتحانی گروه آزمایشی علوم انسانی، تعداد، شمارهٔ سؤالات و مدت پاسخ‌گویی

ردیف	وضعیت پاسخ‌گویی	مواد امتحانی	تعداد سؤال	از شماره	تا شماره	مدت پاسخ‌گویی (به دقیقه)
۱	اختیاری	ریاضی و آمار (۳)	۱۰	۱۲۱	۱۳۰	۱۵
۲	اختیاری	علوم و فنون ادبی (۳)	۱۰	۱۳۱	۱۴۰	۱۵
۳	اختیاری	عربی، زبان قرآن (۳)	۱۰	۱۴۱	۱۵۰	۱۰
۴	اختیاری	فلسفه دوازدهم	۱۰	۱۵۱	۱۶۰	۱۰

https://konkur.info

ریاضی و آمار (۳)

پاسخ‌گویی به سؤال‌های این درس برای همهٔ دانش‌آموزان اختیاری است.
وقت پیشنهادی: ۱۵ دقیقه

آمار و احتمال
(درس ۱: شمارش، درس ۲: احتمال، درس ۳: چرخهٔ آمار در حل مسائل تا پایانِ «گام‌های چرخهٔ آمار در حل مسائل»)
صفحه‌های ۱ تا ۳۷

۱۲۱- از بین ۵ نوع سوپ مختلف، ۴ نوع پلوخورشت و ۳ نوع نوشیدنی، چند نهار مختلف شامل یک نوع سوپ، یک نوع پلوخورشت و یک نوع نوشیدنی می‌توان انتخاب کرد؟

۱) ۱۲ ۲) ۳۰ ۳) ۶۰ ۴) ۱۰۰

۱۲۲- با ارقام ۰، ۳، ۵، ۶ و ۸ چند عدد سه رقمی زوج بدون تکرار ارقام می‌توان نوشت؟

۱) ۱۸ ۲) ۱۲ ۳) ۳۰ ۴) ۴۸

۱۲۳- ... مهم‌ترین گام رسیدن به پاسخ است که مرتبط با گام ... است. اگر در بین داده‌ها، دادهٔ دورافتاده داشته باشیم از معیار ... استفاده می‌کنیم.

۱) طرح یک پرسش دقیق و شفاف ـ دوم ـ میانگین
۲) اندازه‌گیری یا سنجش ـ اول ـ میانگین
۳) طرح یک پرسش دقیق و شفاف ـ اول ـ میانه
۴) اندازه‌گیری یا سنجش ـ دوم ـ میانه

۱۲۴- احتمال اینکه فردا آزمون ریاضی برگزار شود ۰/۲ است. احتمال آنکه فردا این آزمون برگزار نشود، چقدر است؟

۱) $\frac{۲}{۵}$ ۲) $\frac{۳}{۵}$ ۳) $\frac{۴}{۵}$ ۴) $\frac{۱}{۵}$

۱۲۵- اگر داشته باشیم $\binom{۱۲}{۲n+۱}=\binom{۱۲}{n+۵}$؛ مجموع مقادیر قابل قبول برای n کدام است؟

۱) ۲ ۲) ۴ ۳) ۶ ۴) ۸

محل انجام محاسبات

https://konkur.info

۱۲۶- در پرتاب دو تاس، احتمال آنکه مجموع دو تاس مضرب ۳ باشد، چند برابر احتمال آن است که مجموع دو تاس برابر ۸ باشد؟

۱) $\frac{۵}{۱۲}$ ۲) $\frac{۱۲}{۵}$ ۳) $\frac{۲}{۵}$ ۴) $\frac{۵}{۲}$

۱۲۷- از مجموعهٔ اعداد طبیعی یک رقمی، چهار عضو انتخاب می‌کنیم. تعداد حالاتی که حداکثر یکی از اعداد مضرب ۴ انتخاب شود، کدام است؟

۱) ۱۰۵ ۲) ۹۰ ۳) ۵۴ ۴) ۳۶

۱۲۸- تعداد زیرمجموعه‌های چهارعضوی یک مجموعهٔ n عضوی $\frac{۷}{۴}$ برابر تعداد زیرمجموعه‌های سه عضوی یک مجموعهٔ $(n-۱)$ عضوی است. تعداد زیرمجموعه‌های پنج عضوی مجموعهٔ n عضوی کدام است؟

۱) ۱۰ ۲) ۲۰ ۳) ۲۱ ۴) ۳۵

۱۲۹- دو ظرف موجود است. در ظرف اول ۵ مهره زرد و ۳ مهرهٔ سفید و در ظرف دوم ۴ مهرهٔ زرد و ۲مهرهٔ سفید است. از هر ظرف ۲ مهره به تصادف خارج می‌کنیم. احتمال اینکه هر چهار مهره خارج شده، از یک رنگ نباشد، کدام است؟

۱) $\frac{۱}{۷}$ ۲) ۰/۱۵ ۳) $\frac{۶}{۷}$ ۴) ۰/۸۵

۱۳۰- اگر احتمال روی دادن پیشامدی از سه برابر احتمال روی ندادنش ۰/۴ واحد کمتر باشد؛ نسبت احتمال روی دادن این پیشامد به احتمال روی ندادنش چقدر است؟

۱) $\frac{۱۳}{۷}$ ۲) $\frac{۷}{۱۳}$ ۳) $\frac{۲۰}{۷}$ ۴) $\frac{۷}{۲۰}$

محل انجام محاسبات

https://konkur.info

علوم و فنون ادبی (۳)

پاسخ‌گویی به سؤال‌های این درس برای همهٔ دانش‌آموزان اختیاری است.
وقت پیشنهادی: ۱۵ دقیقه

تاریخ‌ادبیات قرن‌های دوازدهم و سیزدهم، پایه‌های آوایی ناهمسان، مراعات‌نظیر، تلمیح و تضمین + کارگاه تحلیل فصل
صفحه‌های ۱۰ تا ۴۰

۱۳۱- در کدام گزینه، پدیدآورندهٔ هر دو اثر نادرست ذکر شده است؟

۱) (مجلهٔ بهار: محمدتقی بهار) (ایده‌آل: میرزادهٔ عشقی)

۲) (خداوندنامه: فتحعلی‌خان صبا) (شمس و طغرا: محمدباقر میرزا خسروی)

۳) (سرگذشت حاجی‌بابای اصفهانی: میرزا حبیب اصفهانی) (روزنامهٔ سروش: ادیب‌الممالک فراهانی)

۴) (گنجینهٔ نشاط: مشتاق اصفهانی) (مجلهٔ دانشکده: محمدتقی بهار)

۱۳۲- با توجه به ویژگی‌های سبک بازگشت و دورهٔ بیداری، ابیات کدام گزینه، به‌ترتیب می‌توانند متعلق به این دو سبک باشند؟

الف) در این بهار دل‌نشین که گشته خاک عنبرین — ز من ربوده عقل و دین، نگاری از نگارها

ب) تا زبر خاکی ای درخت برومند — مگسل از این آب و خاک رشتهٔ پیوند

ج) دلیل کاروان اشکم آهِ سرد را مانم — اثرپرداز داغم، حرف صاحب‌درد را مانم

د) ایّها الشّاعر تو هم از شعر گفتن لال باش — شعر یعنی چه، برو حمّال شو رمّال باش

هـ) همّت طلب از باطن پیران سحرخیز — زیرا که یکی را ز دو عالم طلبیدند

۱) الف ـ ج ۲) هـ ـ د ۳) ب ـ الف ۴) ج ـ ب

۱۳۳- وزن کدام مصراع در کمانک مقابل آن درست آمده‌است؟

۱) نه مهر راست زوال و نه شوق راست، نهایت (مفاعلن فعلاتن مفاعلن فعلن)

۲) زنده شود هرکه پیش دوست بمیرد (مفعولُ فاعلاتُ مفاعیلُ فاعلن)

۳) جز گوش تو نشنود حدیث من (مستفعلُ فاعلاتُ فعلن)

۴) آن سرو دو صد گلشن و گلزار مرا یافت (مفعولُ مفاعیلُ مفاعیلُ فعولن)

۱۳۴- وزن کدام بیت با مصراع «تو قدر آب چه دانی که در میان فراتی» یکسان است؟

۱) هر آن کست که ببیند روا بود که بگوید — که من بهشت بدیدم به راستی و درستی

۲) هزار نقد به بازار کاینات آرند — یکی به سکّهٔ صاحب‌عیار ما نرسد

۳) اگر روم ز پِیَش فتنه‌ها برانگیزد — ور از طلب بنشینم به کینه برخیزد

۴) برو معالجهٔ خود کن ای نصیحت‌گوی — شراب و شاهد شیرین که را زیانی داد

۱۳۵- کدام بیت، فاقد مجاز و دارای تلمیح و تناسب است؟

۱) زین آتش نهفته که در سینهٔ من است — خورشید شعله‌ای است که در آسمان گرفت

۲) ز چشم شوخ لیلی آهوان دارند فرمانی — که هر جا می‌رود از چشم نگذارند مجنون را

۳) ز بی‌عشقی بهار زندگی دامن کشید از من — وگرنه همچو نخل طور آتش می‌چکید از من

۴) شو نمک‌برآتش‌افکن کز سر خوان بهشت — خوش‌نمک در طبع و شکر در زبان آورده‌ام

https://konkur.info

۱۳۶- آرایه‌های «تلمیح، تناسب، جناس تام و تشبیه» به‌ترتیب، در کدام ابیات آمده‌اند؟

الف) شهی به خون اسیران عشق فرمان داد / که تیغ بر کف ترکان کج کله داد است

ب) گرچه در بحر غم او به کنار افتادیم / لیک شادیم که امید کنار است آنجا

ج) ای شاهد افلاکی در مستی و در پاکی / من چشم تو را مانم تو اشک مرا مانی

د) اسیر نفس و هوا ماند دل هزار افسوس / به دست دیو برآورد زنگ خاتم ما

۱) ب ـ الف ـ د ـ ج ۲) الف ـ ج ـ ب ـ د ۳) الف ـ د ـ ج ـ ب ۴) د ـ ج ـ الف ـ ب

۱۳۷- کدام بیت فاقد تلمیح است؟

۱) پرسیدم از هلال که قدت چرا خم است؟ / گفتا خمیدن قدم از بار ماتم است

۲) نرگس همی رکوع کند در میان باغ / زیرا که کرد فاخته بر سرو مؤذنی

۳) اگر ز مغز حقیقت به پوست خرسندی / تو نیز جامهٔ ازرق بپوش و سر بتراش

۴) بر دوش من افکند فلک بار امانت / زان چرخ‌زنان است که این بار ندارد

۱۳۸- کدام گزینه بیشترین «تشبیه و تضمین» را دارد؟

۱) چشم حافظ زیر بام قصر آن حوری‌سرشت / شیوهٔ جنات تجری تحتها الانهار داشت

۲) صائب این آن غزل حافظ شیراز که گفت / مژده ای دل که مسیحا نفسی می‌آید

۳) به شهر عشق منم شهریار و چون حافظ / منم که شهرهٔ شهرم به عشق ورزیدن

۴) چون روا باشد که سعدی گویدت / سرو بستانی تو یا مه یا پری

۱۳۹- مفهوم بیت زیر در بیت کدام گزینه دیده می‌شود؟

«با آن‌که جیب و جام من از مال و می تهی است / ما را فراغتی است که جمشید جم نداشت»

۱) دلا طمع مبر از لطف بی‌نهایت دوست / چو لاف عشق زدی سر بباز چابک و چست

۲) به جلوه‌ای ز تو چون چشم ما شود خرسند / چگونه آینه قانع به یک مثال شود

۳) با خیال او قناعت می‌کنم من کیستم / تا وصالش در دل امیدوارم بگذرد

۴) هرآنکه کنج قناعت به گنج دنیا داد / فروخت یوسف مصری به کمترین ثمنی

۱۴۰- مفهوم کدام بیت، تداعی‌کنندهٔ مفهوم بیت زیر است؟

«به حسن خلق و وفا کس به یار ما نرسد / تو را در این سخن انکار کار ما نرسد»

۱) گر نباشد لطف طبع و حسن خلق و عزّ نفس / نقش دیواری ز صد ترک ختا بهتر بود

۲) پیش ما رسم شکستن نبود عهد و وفا را / الله الله تو فراموش مکن صحبت ما را

۳) در جهان خورشید را همتا نباشد هوش دار / حسن خلقش نورها باشند و او خود خورشید

۴) نه رخ نمود نه آراست قد نه زلف گشود / به حسن خلق و وفا داد دلستانی داد

https://konkur.info

عربی، زبان قرآن (۳)

پاسخ‌گویی به سؤال‌های این درس برای همهٔ دانش‌آموزان اختیاری است.
وقت پیشنهادی: ۱۰ دقیقه

مِن الأشعارِ المَنسوبةِ إلی الإمامِ علیٍّ (ع)
درس ۱
صفحه‌های ۱ تا ۱۸

■■ عیِّن الأنسب للجواب عن التّرجمة أو المفهوم (۱۴۱ - ۱۴۵)

۱۴۱- « لا یزعمِ الانسان أنّ الفخر بِالنّسب فقط بل قدر کلّ امرئ بالأعمال الّتي یُحسنها!»:

۱) انسان نباید گمان بکند که افتخار فقط به نسب است، بلکه ارزش هر انسانی به کارهایی است که آن‌ها را نیکو انجام می‌دهد!

۲) انسان گمان نمی‌کند که افتخار فقط به نسب است، بلکه ارزش هر انسانی به کارهایی است که آن‌ها را نیکو انجام می‌دهد!

۳) انسان گمان نمی‌کند که افتخار فقط به نسب است، بلکه ارزش هر انسانی به اعمالی است که آن‌ها را نیکو انجام می‌داد!

۴) انسان نباید گمان کند که فقط نسب باعث فخر است، بلکه هر انسانی که کارهایش را نیکو انجام می‌دهد ارزشمند است!

۱۴۲- « خلق الله کلّ الأنعم و المواهب الإلهیّة للإنسان و لوصوله إلی غایة مُتعالیة ولکنَّ أکثر النّاس لا یشکرونَ!»: خداوند...

۱) همهٔ نعمت‌ها و موهبت‌های الهی خود را برای انسان و برای رسیدن او به هدف والایی خلق کرده است، ولی بیشتر مردم شکر نمی‌کنند!

۲) تمام نعمت‌ها و موهبت‌های الهی را برای انسان و رسیدن او به والاترین هدف خلق کرد، اما بیشتر مردم شکر نمی‌کنند!

۳) تمام نعمت‌ها و مواهب الهی را برای انسان و برای رسیدن او به هدفی والا آفریده است، اما بیشتر آن‌ها سپاسگزاری نمی‌کنند!

۴) همهٔ نعمت‌ها و موهبت‌های الهی را برای انسان و برای رسیدن او به هدفی والا آفرید، ولی بیشتر مردم سپاسگزاری نمی‌کنند!

۱۴۳- « لیتَ جمیع النّاس یعلمون أنّ قیمة کُلّ شخص بِأعماله الصّالحة و عقله الثّابت و العفاف!»:

۱) کاش همهٔ مردم بدانند قطعاً ارزش هر فردی به کارهای نیک و خِرد استوار او و پاکدامنی است!

۲) کاش همهٔ مردم بدانند که ارزش هر شخصی به کارهای نیک او و خِرد استوار او و پاکدامنی است!

۳) کاش همهٔ مردم می‌دانستند که ارزش هر فردی به کارهای نیک او و خِرد استوار او و پاکدامنی است!

۴) کاش تمامی مردم می‌دانستند که ارزش هر شخص به کارهای نیک او و خِرد استوار او و عفیف بودن است!

۱۴۴- عیّن الصّحیح:

۱) أ تَزعمُ أنّ دَواءك لیسَ فیك؟،: آیا تو گمان می‌کنی که داروی درد تو در وجودت نیست؟،

۲) و هَل تَرَی الآخرینَ أن لا یَشعروا بِداءهِم؟،: و آیا دیگران را می‌بینی که قطعاً بیماری خود را احساس نمی‌کنند؟،

۳) إنّما الإنسان قَد خُلِق مِن طینة لا مِن فضّةٍ أو نُحاسٍ،: انسان، تنها از تکّه گلی آفریده شده است نه از نقره یا مسی،

۴) و قدر کُلّ امرئٍ ما کان یُحسِنه!: و منزلت هر آدمی قطعاً این نیست که تنها به او احسان کرده باشد!

۱۴۵- عیّن المعادل لمفهوم الحدیث الشّریف: «قیمة کُلِّ امرئٍ ما یُحسِنه!»

۱) تو نیکی می‌کن و در دجله انداز/ که ایزد در بیابانت دهد باز

۲) کم گوی و گزیده گوی چون دُر!

۳) « النّاسُ أبناءُ ما یُحسِنون »

۴) « أحسِن کما تُحبُّ أن یُحسَنَ إلیك »

https://konkur.info

۱۴۶- عيّن الخطأ في ضَبط حركات الحُروف:

۱) تَسقُطُ أسنانُ سَمَكِ القِرشِ دائماً وَ تَنمو أسنانٌ جَديدَةٌ مَكانَها!

۲) تَبادَل المُفرَداتِ بَينَ اللُّغاتِ في العالَمِ أمرٌ طَبيعيٌّ يَجعَلُها غَنيَّةً!

۳) لَهجاتُ نَوعٍ واحِدٍ مِنَ الطُّيورِ تَختَلِفُ مِن مِنطَقَةٍ إلى مِنطَقَةٍ أُخرَى!

۴) الحوتُ الأزرَقُ أكبَرُ الكائِناتِ الحَيَّةِ في العالَمِ وَ طولُهُ يَبلُغُ ثلاثينَ متراً!

۱۴۷- عيّن الخطأ في الإعراب و التحليل الصّرفي: « كأنّ المُشتَرِي يَتَرَدَّدُ في الشِّراءِ ولكنّي عازمٌ عَلى أن اَبيعَها!»

۱) أبيع: فعل ماضٍ، مزيد ثلاثي (من باب إفعال)، متعدّ، معلوم / فعل و خبر لِـ «لكنّ» و ضمير «الهاء» مفعول

۲) المُشتَرِي: اسم، مفرد مذكر، اسم فاعل من المزيد الثلاثيّ، معرفة، معرب/ اسم الحروف المشبّهة بالفعل و منصوب

۳) يَتَرَدَّدُ: فعل مضارع، للغائب، مزيد ثلاثي (حروفه الأصليّة: ر – د – د)، معلوم/ فعل و مع فاعله جملة فعليّة

۴) الشِّراءِ: اسم، مفرد، مذكر، معرّف بالألف و اللّام، معرب / مجرور بحرف الجرّ؛ في الشّراء: جارّ و مجرور

۱۴۸- عيّن حرفاً يُفيدُ معنَى الرَّجاء:

۱) حَضرَ أحبّتي في حَفلة ميلادي ولكِنَّ محمّداً لَم يَحضُر!

۲) لَعلّ الجهّال يَهتدونَ إلى الصّراط المُستقيم و يَنتَبهونَ!

۳) لَيتَ عَليّاً يَستَمِعُ إلى أقوال والدَيه و لا يُجالسُ الأراذِل!

۴) يرجو فَريقنا المَحبوب النّجاح في المُباراة النّهائيّة!

۱۴۹- عيّن الصّحيح عن نوع «لا»:

۱) لا نتحمّل المشقّات اِلّا لِلوصول إلى التقدّم! (نافية لِلجنس)

۲) لا تقدّم يحصل بسهولة! (ناهية)

۳) لا تعبدوا الله رهبة، لِأنّها عبادة العبيد! (نافية)

۴) لا أرى أفضل من كسب العلم! (نافية)

۱۵۰- عيّن المناسب للفراغين من الحروف المشبّهة بالفعل:

«... صديقي يستشير الأُستاذ ... ـه يُفيده في الحياة!»:

۱) أنّ/ لعلّ ۲) لكنّ/ ليت ۳) ليت/ لعلّ ۴) أنّ/ لكنّ

https://konkur.info

فلسفهٔ دوازدهم

پاسخ‌گویی به سؤال‌های این درس برای همهٔ دانش‌آموزان اختیاری است.
وقت پیشنهادی: ۱۰ دقیقه

هستی و چیستی، جهان ممکنات
جهان علّی و معلولی
درس‌های ۱، ۲ و ۳
صفحه‌های ۱ تا ۲۱

۱۵۱- کدام گزینه قطعاً از باطل شدن قدم نخست در بحث هستی و چیستی حاصل می‌آید؟

۱) سلب امکان هرگونه بهره‌جویی از اشیاء دیگر
۲) پذیرش عینیت وجود و ماهیت در خارج و ذهن
۳) از بین رفتن مرز میان واقعیت و توهمات انسان
۴) از میان برداشته شدن هرگونه کثرت در میان مفاهیم

۱۵۲- این که وجود و ماهیت در خارج از هم قابل انفکاک و تمییز نیستند به این دلیل است که ...

۱) وجود و ماهیت دو جزء یک چیز هستند.
۲) وجود و ماهیت در ذهن از هم جدا می‌شوند.
۳) مغایرت وجود و ماهیت امری محال و غیرممکن است.
۴) وجود و ماهیت، اجزاء تشکیل‌دهندهٔ یک موجود نیستند.

۱۵۳- کدام‌یک از حمل‌های زیر حمل بدون نیاز به دلیل می‌باشد؟

۱) شیر پا دارد.
۲) انسان سفید است.
۳) حیوان حساس است.
۴) انسان وجود دارد.

۱۵۴- بین موضوع و محمول قضایای «ارتفاع و میانهٔ مثلث یکی است.»، «مجموع دو ضلع مثلث بزرگ‌تر از ضلع سوم است.» و «مجموع زوایای مثلث سه قائمه است.»، به‌ترتیب چه رابطه‌ای از بین روابط سه‌گانهٔ موضوع و محمول وجود دارد؟

۱) امتناعی ـ وجوبی ـ امکانی
۲) امکانی ـ امتناعی ـ وجوبی
۳) وجوبی ـ امتناعی ـ امکانی
۴) امکانی ـ وجوبی ـ امتناعی

۱۵۵- کدام‌یک از توصیفات زیر منحصراً برای واجب‌الوجود بالذات درست است؟

۱) خودش حالت امکانی ذاتش را از بین برده است.
۲) مدت زیادی است که ضرورت وجود دارد.
۳) وجود برایش ضروری شده است.
۴) ضرورت وجود از جانب ذات خودش است.

۱۵۶- کدام گزینه در مورد ممکنات صحیح است؟

۱) آن‌ها اگر موجود باشند، کفهٔ ترازوی هستی در آن‌ها ذاتاً به سمت وجود متمایل می‌شود.
۲) در صورت وجود علت نیز همچنان ممکن و بدون اقتضاء نسبت به وجود باقی خواهند ماند.
۳) واجب بالغیر شدن آنچه ذاتش نسبت به وجود یا عدم اقتضایی خاص دارد ممکن است.
۴) هیچ موجودی نیست که در عین هستی، ممکن باشد؛ هرچه هست واجب و هرچه نیست ممتنع است.

۱۵۷- تفاوت رابطهٔ علیت با رابطهٔ دوستی در چیست؟

۱) در رابطهٔ دوستی ابتدا یک طرف حضور دارد.
۲) در رابطهٔ علیت طرف دوم با رابطه محقق می‌شود.
۳) در رابطهٔ علیت هر دو طرف قبل از رابطه حضور دارند.
۴) در رابطهٔ دوستی هر دو طرف بعد از رابطه موجود می‌شوند.

۱۵۸- هیوم در بحثِ علیت، رسیدن به کدام مفهوم را با مشاهدهٔ حسی و تجربه اساساً غیرممکن می‌داند؟

۱) ویژگی‌های ظاهری امور محسوس
۲) تقدم و تأخر میان حوادث
۳) کنار هم قرار گرفتن حوادث
۴) ضرورت میان حوادث

۱۵۹- کدام گزینه، بهترین پاسخ برای متن زیر می‌تواند باشد؟

«رفتار طبیعی ما در برخورد با وقایع روزانه و در تلاش بودن برای یافتن علتی خاص برای معلولی خاص نشان‌دهندهٔ پذیرش اصل ... می‌باشد.»

۱) علیت
۲) ضرورت
۳) سنخیت
۴) اولیه بودن مفهوم علیت

۱۶۰- دربارهٔ سنخیت علت و معلول کدام گزینه به درستی بیان شده است؟

۱) پذیرش آن زمینه‌ساز نگاهی ویژه به جهان و اشیای پیرامونی است.
۲) باغبان براساس آن بذر می‌کارد و آن را آبیاری می‌کند.
۳) خروجی‌های یک دستگاه متناسب با ورودی‌های آن است.
۴) فیلسوفان، آن را همانند خود علیت یک اصل عقلی می‌دانند.

https://konkur.info

پدیدآورندگان آزمون

طراحان به ترتیب حروف الفبا

نام درس	نام طراحان
ریاضی و آمار	سامان اسپهرم، ابوالفضل بهاری، محمدابراهیم توزنده‌جانی، گلناز بینقی، محمد حمیدی، امیر زراندوز، علیرضا عبدی، سعید عزیزخانی، علی قهرمان‌زاده، اسماعیل میرزایی، حامد نصیری
علوم و فنون ادبی	سیدعلیرضا احمدی، محسن اصغری، محمدامین داداش‌فام، سید علیرضا علویان، مجتبی فرهادی، یاسین مهدیان، شیوا نظری، هومن نمازی، سید محمد هاشمی، محمدحسین یگانه
جامعه‌شناسی	ریحانه امینی، فروغ نجمی تیموریان، کوثر شاه‌حسینی، فاطمه صفری، امیرحسین کاروین، مائده مؤمنی، حبیبه محبی، آزاده میرزایی
روان‌شناسی	مهدی جاهدی، مهسا عفتی
عربی زبان قرآن	محمود بادبرین، امیرحسین شکوری، اسماعیل علیپور، حمیدرضا قائدامینی، مرتضی کاظم‌شیرودی، روح‌الله گلشن، سیدمحمدعلی مرتضوی، سیده محیا مؤمنی، آیدین مصطفی‌زاده، پیروز وجان
فلسفه و منطق	محمد آقاصالح، حسین آخوندی راهنماچی، سبا جعفرزاده صابری، محمد رضایی‌بقا، موسی سپاهی، فرهاد قاسمی‌نژاد، احمد منصوری، فیروز نژادنجف، علیرضا نصیری
اقتصاد	سارا شریفی، مهدی ضیائی، مهدی کاردان

گزینشگران و ویراستاران

نام درس	گزینشگر	مسئول درس	ویراستار	مستندسازی
ریاضی و آمار	محمد بحیرایی	محمد بحیرایی	ایمان چینی‌فروشان، مهدی ملارمضانی، آروین حسینی	الهه شهبازی
علوم و فنون ادبی	سیدعلیرضا احمدی، فرهاد علی‌نژاد	سیدعلیرضا احمدی، فرهاد علی‌نژاد	یاسین مهدیان	فریبا رئوفی
جامعه‌شناسی	مائده مؤمنی	مائده مؤمنی	فاطمه صفری، کوثر شاه‌حسینی	زهره قموشی
عربی زبان قرآن	احسان کلاته‌عربی	سیّد محمدعلی مرتضوی	درویشعلی ابراهیمی	لیلا ایزدی
فلسفه و منطق	سبا جعفرزاده صابری	سبا جعفرزاده صابری	فرهاد علی‌نژاد	زهره قموشی
اقتصاد	مهدی ضیائی	سارا شریفی	مرتضی عزیزی	زهره قموشی
روان‌شناسی	مهسا عفتی	مهسا عفتی	محمد صمدی زاداسفنکره	زهره قموشی

گروه فنی و تولید

مدیر گروه	**سیّد محمدعلی مرتضوی**
مسئول دفترچه	**فاطمه منصورخاکی**
گروه مستندسازی	**مدیر: محیا اصغری، مسئول دفترچه: زهره قموشی**
حروف‌چین و صفحه‌آرا	**مهشید ابوالحسنی**
ناظر چاپ	**حمید عباسی**

https://konkur.info

ریاضی و آمار (۲)

۱- گزینهٔ «۴» *(علیرضا عبدی)*

تمام گزینه‌ها به‌جز ۴، همگی تابع ثابت‌اند.

در گزینهٔ «۴» تابع به‌ازای هر ورودی همان خروجی را می‌دهد. پس تابع همانی است.

(ریاضی و آمار (۲)، تابع، صفحه‌های ۲۵ تا ۳۳)

۲- گزینهٔ «۳» *(علی قهرمان‌زاده)*

اگر به درآمد افراد یک جامعه k واحد اضافه شود، به خط فقر $\frac{k}{۲}$ اضافه می‌شود. پس در این سؤال دو میلیون و صد هزار تومان به خط فقر اضافه می‌شود.

(ریاضی و آمار (۲)، آمار، صفحه‌های ۵۶ و ۵۷)

۳- گزینهٔ «۳» *(علی قهرمان‌زاده)*

با توجه به اینکه ساعت $۱۰:۳۰'$ دقیقاً وسط ساعت ۱۰ و ۱۱ هست، بنابراین به کمک درون‌یابی خطی داریم:

$$\text{تعداد مشتری ساعت } ۱۰:۳۰' = \frac{۱۵+۲۱}{۲} = \frac{۳۶}{۲} = ۱۸$$

(ریاضی و آمار (۲)، آمار، صفحه‌های ۶۳ تا ۷۰)

۴- گزینهٔ «۲» *(محمدابراهیم توزنده‌جانی)*

$$(p \Leftrightarrow q) \equiv (p \Rightarrow q) \wedge (q \Rightarrow p) \equiv (\sim p \vee q) \wedge (\sim q \vee p)$$

$$\equiv [(\sim p \vee q) \wedge \sim q] \vee [(\sim p \vee q) \wedge p] \equiv [(\sim p \wedge \sim q) \vee$$

$$(q \wedge \sim q)] \vee [(\sim p \wedge p) \vee (q \wedge p)] \equiv [(\sim p \wedge \sim q) \vee F] \vee$$

$$[F \vee (p \wedge q)] \equiv (\sim p \wedge \sim q) \vee (p \wedge q) \equiv \sim (p \vee q) \vee (p \wedge q)$$

(ریاضی و آمار (۲)، آشنایی با منطق و استدلال ریاضی، صفحه‌های ۲ تا ۱۱)

۵- گزینهٔ «۱» *(ابوالفضل بهاری)*

کل گزاره داده شده نادرست است، پس هم $[s \Leftrightarrow (p \vee r)]$ و هم $[((\sim p \wedge q) \wedge r) \Rightarrow \sim r]$ نادرست‌اند. وقتی $[((\sim p \wedge q) \wedge r) \Rightarrow \sim r]$ نادرست است، نتیجه این است که $((\sim p \wedge q) \wedge r)$ درست و $\sim r$ نادرست است. از درستی $((\sim p \wedge q) \wedge r)$ هم نتیجه می‌گیریم که r و q و $\sim p$ هر سه درست هستند. حال سراغ $[s \Leftrightarrow (p \vee r)]$ می‌رویم، این گزاره زمانی نادرست است که $(p \vee r)$ و s هم ارزش نباشند، با توجه به قسمت اول می‌دانیم r درست و p نادرست است $(p \vee r \equiv T)$ پس s نادرست خواهد بود:

$$(\sim s \Rightarrow \sim r) \wedge q \equiv (T \Rightarrow F) \wedge T \equiv F \wedge T \equiv F$$

(ریاضی و آمار (۲)، آشنایی با منطق و استدلال ریاضی، صفحه‌های ۲ تا ۱۱)

۶- گزینهٔ «۴» *(سامان اسپهرم)*

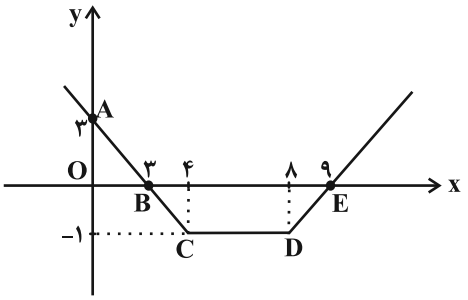

به کمک نقطه‌یابی، نمودار را رسم می‌کنیم:

مساحت مورد نظر جمع مساحت $\overset{\Delta}{OAB}$ و ذوزنقهٔ $BCDE$ است.

با تعیین مختصات نقاط شکل، مساحت حساب می‌شود:

$$y = -x + ۳ \Rightarrow \begin{cases} x = ۰ \Rightarrow y = ۳ \Rightarrow A(۰,۳) \\ y = ۰ \Rightarrow -x + ۳ = ۰ \Rightarrow x = ۳ \Rightarrow B(۳,۰) \end{cases}$$

$$y = x - ۹ \xrightarrow{y=۰} x - ۹ = ۰ \Rightarrow x = ۹ \Rightarrow E(۹,۰)$$

$$S_{\overset{\Delta}{OAB}} = \frac{۱}{۲} \times ۳ \times ۳ = \frac{۹}{۲}$$

$$S_{BCDE} = \frac{(۶+۴) \times ۱}{۲} = ۵ \Rightarrow \frac{۹}{۲} + ۵ = \frac{۹+۱۰}{۲} = \frac{۱۹}{۲}$$

(ریاضی و آمار (۲)، تابع، صفحه‌های ۲۵ تا ۳۳)

۷- گزینهٔ «۱» *(محمدابراهیم توزنده‌جانی)*

روش اول:

با توجه به اینکه به‌ازای هر x از فاصلهٔ $\frac{۴}{۳} < x < \frac{۵}{۳}$، حاصل عبارت A ثابت است، بنابراین x دلخواهی از بازهٔ $\frac{۴}{۳} < x < \frac{۵}{۳}$ انتخاب می‌کنیم، داریم:

$$x_۰ = \frac{۳}{۲} \Rightarrow A = ۲[۳ \times \frac{۳}{۲} + ۱] + [\frac{۱}{۲} \times \frac{۳}{۲} - ۷] = ۲(۵) + (-۷) = ۳$$

روش دوم:

$$A = ۲[۳x + ۱] + [\frac{۱}{۲}x - ۷] = ۲([۳x] + ۱) + [\frac{۱}{۲}x] - ۷$$

$$= ۲[۳x] + ۲ + [\frac{۱}{۲}x] - ۷ = ۲[۳x] + [\frac{۱}{۲}x] - ۵$$

https://konkur.info

سپس با استفاده از $\frac{۴}{۳} < x < \frac{۵}{۳}$ حدود عبارت‌های داخل جزء صحیح را مشخص می‌کنیم:

$$۴ < ۳x < ۵ \Rightarrow [۳x] = ۴$$

$$\frac{۴}{۶} < \frac{x}{۲} < \frac{۵}{۶} \Rightarrow [\frac{x}{۲}] = ۰$$

$$\Rightarrow A = ۲ \times ۴ + ۰ - ۵ = ۳$$

(ریاضی و آمار (۲)، تابع، صفحه‌های ۳۷ تا ۳۹)

۸- گزینهٔ «۲» *(حامد نصیری)*

ابتدا باید دامنه تابع خواسته شده را به‌دست آوریم:

$$D_{\frac{۲f-g}{f}} = D_f \cap D_g - \{x \mid f(x) = ۰\} = \{۱,۲,۴\} - \{۴\} = \{۱,۲\}$$

$$(\frac{۲f-g}{f})(۱) = \frac{۲f(۱) - g(۱)}{f(۱)} = \frac{۲(۲) - (-۲)}{۲} = \frac{۶}{۲} = ۳$$

$$(\frac{۲f-g}{f})(۲) = \frac{۲f(۲) - g(۲)}{f(۲)} = \frac{۲(-۱) - ۳}{-۱} = \frac{-۵}{-۱} = ۵$$

$$\text{میانگین} = \frac{۳+۵}{۲} = ۴$$

(ریاضی و آمار (۲)، تابع، صفحه‌های ۴۵ تا ۵۴)

۹- گزینهٔ «۴» *(محمدابراهیم توزنده‌جانی)*

$$\text{شاخص بهای دو کالا} = \frac{(\text{قیمت جدید کالا ۲} \times \text{مقدار کالا ۲}) + (\text{قیمت جدید کالا ۱} \times \text{مقدار کالا ۱})}{(\text{قیمت اولیه کالا ۲} \times \text{مقدار کالا ۲}) + (\text{قیمت اولیه کالا ۱} \times \text{مقدار کالا ۱})} \times ۱۰۰$$

$$\frac{a \times ۵۰۰۰۰ + ۲۰ \times ۱۶۰۰۰۰}{a \times ۲۰۰۰۰ + ۲۰ \times ۱۰۰۰۰۰} \times ۱۰۰ = ۲۰۰$$

$$\Rightarrow \frac{۵a + ۳۲۰}{۲a + ۲۰۰} = ۲ \Rightarrow ۵a + ۳۲۰ = ۴a + ۴۰۰$$

$$\Rightarrow a = ۸۰$$

(ریاضی و آمار (۲)، آمار، صفحه‌های ۵۸ تا ۶۱)

۱۰- گزینهٔ «۲» *(محمدابراهیم توزنده جانی)*

$$\text{نرخ بیکاری} = \frac{\text{جمعیت بیکار}}{\text{جمعیت فعال}} \times ۱۰۰$$

اگر x شغل ایجاد شود آنگاه جمعیت بیکار برابر $۴۰۰ - x$ می‌شود لذا داریم:

$$\frac{۴۰۰ - x}{۲۲۰۰} \times ۱۰۰ < ۵ \Rightarrow ۴۰۰ - x < ۱۱۰ \Rightarrow -x < -۲۹۰$$

$$\Rightarrow x > ۲۹۰$$

لذا حداقل باید **۲۹۱** شغل ایجاد شود.

(ریاضی و آمار (۲)، آمار، صفحه‌های ۶۰ و ۶۱)

علوم و فنون ادبی (۲)

۱۱- گزینهٔ «۳» *(کتاب آبی پیمانه‌ای)*

بیت صورت سؤال از ابن‌یمین است. وی قدرت شاعری خود را در قطعات اخلاقی آشکار کرده است.

(علوم و فنون ادبی (۲)، تاریخ ادبیات، صفحه‌های ۱۶ و ۱۷)

۱۲- گزینهٔ «۴» *(شیوا نظری)*

هر چهار بیت از شاعران سبک هندی (صائب و بیدل) است، اما در صورت سؤال آرایه‌های پرکاربرد این سبک مورد پرسش قرار گرفته‌اند. این آرایه‌ها عبارت‌اند از: تشبیه، تلمیح‌های رایج، اسلوب معادله، حس‌آمیزی، حسن تعلیل و تمثیل. مشاهده می‌کنید که در بیت این گزینه هیچ‌کدام از این آرایه‌ها دیده نمی‌شود (بیت فاقد حسن‌تعلیل است و علتی که شاعر ذکر کرده است، واقعی و حقیقی است).

تشریح سایر گزینه‌ها:

گزینهٔ «۱»: بیت اسلوب معادله دارد و مصراع دوم تمثیلی برای توضیح بیشتر مطلب مصراع اول است.

گزینهٔ «۲»: «شمع روشن‌کردن از صدا» و «خفتن رنگ‌ها در صدا» حس‌آمیزی دارند.

گزینهٔ «۳»: بیت دارای اسلوب معادله و همچنین تلمیح به داستان خضر و اسکندر است.

(علوم و فنون ادبی (۲)، سبک‌شناسی، صفحهٔ ۸۲)

۱۳- گزینهٔ «۳» *(کتاب آبی پیمانه‌ای)*

در بیت گزینهٔ «۳» تشبیه گسترده یافت نمی‌شود. «سرو قد» تشبیه فشردهٔ اضافی است.

تشریح گزینه‌های دیگر:

گزینهٔ «۱»: در هر دو مصراع، تشبیه فشرده از نوع غیرترکیبی یافت می‌شود، «وش» در «مهوش» پسوند شباهت و ادات تشبیه است که تشبیه غیربلیغ ساخته‌است.

گزینهٔ «۲»: «باغ رسالت» تشبیه فشرده و «چو تو شمشاد» تشبیه گسترده است.

گزینهٔ «۴»: «مرغ دل» تشبیه فشرده و «چون کبوتر» تشبیه گسترده است.

(علوم و فنون ادبی (۲)، بیان، صفحه‌های ۲۹ و ۳۰)

۱۴- گزینهٔ «۲» *(کتاب آبی پیمانه‌ای)*

در بیت «ت» آرایهٔ تشبیه به‌کار نرفته‌است.

آرایهٔ تشبیه در سایر ابیات:

بیت «الف»: آفتاب (مانند) شمعی است. (تشبیه فشردهٔ غیرترکیبی)

بیت «ب»: چشمهٔ حیوان صبح (تشبیه فشردهٔ اضافی)

بیت «پ»: مهرهٔ خورشید (تشبیه فشردهٔ اضافی)

بیت «ث»: آیینهٔ خورشید (تشبیه فشردهٔ اضافی)

(علوم و فنون ادبی (۲)، بیان، صفحه‌های ۲۶ تا ۳۰)

https://konkur.info

۱۵- گزینهٔ «۲» *(سیدعلیرضا علویان)*

«سقف رؤیاها» در سرودهٔ صورت سؤال، استعارهٔ مکنیه از نوع اضافهٔ استعاری می‌باشد. در این گزینه نیز، «محراب فلک» در مصراع اول، همانند ترکیب «سقف رؤیاها»، استعارهٔ مکنیه غیرتشخیصی می‌باشد.

تشریح سایر گزینه‌ها:

گزینهٔ «۱»: در بیت، استعارهٔ مکنیه وجود دارد (ای عقل)؛ اما تفاوت آن با استعارهٔ به‌کاررفته در صورت سؤال این است که استعارهٔ مکنیهٔ این بیت، از نوع تشخیصی می‌باشد.

گزینهٔ «۳»: «نرگس» استعارهٔ مصرحه از «ستاره» و «گل زرد» هم استعارهٔ مصرحه از «خورشید» است.

گزینهٔ «۴»: بیت فاقد استعاره است. «چون بلبلم» و «چون گلبنم» تشبیه گسترده و «باغ دل» اضافهٔ تشبیهی است.

(علوم و فنون ادبی (۲)، بیان، صفحه‌های ۷۱ تا ۷۴)

۱۶- گزینهٔ «۱» *(سیدعلیرضا علویان)*

مجاز: «سر» مجازاً موی سر / کنایه: سپیدشدن سر (موی سپیدشدن) کنایه از فرارسیدن پیری و کهنسالی / تشبیه: «میوهٔ غم» اضافهٔ تشبیهی است.

تشریح سایر گزینه‌ها:

گزینهٔ «۲»: فاقد کنایه و تشبیه / «عالم» مجاز از اهل عالم

گزینهٔ «۳»: فاقد مجاز / «ره عشق» اضافهٔ تشبیهی / «سیه‌روزی» کنایه از بدبختی و بیچارگی

گزینهٔ «۴»: فاقد مجاز / فاقد تشبیه / کنایه: «جوی گندم‌نما» کنایه از فریب‌کاری و دورویی.

(علوم و فنون ادبی (۲)، بیان، ترکیبی)

۱۷- گزینهٔ «۳» *(محمدامین داداش‌فام)*

بیت به‌صورت زیر تقطیع می‌شود:

شُک	رَ	گَـ	را	یَد	زِ	تُـ	فَر	دا	شِـ	کار
کِی	بُـ	وَ	دا	تَشـ	بِـ	تُـ	فَر	دا	شـ	کار
-	U	U	-	-	U	U	-	-	U	-

(علوم و فنون ادبی (۲)، موسیقی شعر، صفحهٔ ۶۶)

۱۸- گزینهٔ «۴» *(محمدامین داداش‌فام)*

وزن بیت «مفاعیلن مفاعیلن فعولن» می‌باشد؛ که در تقسیم‌بندی اوزان عروضی، این وزن در زمرهٔ اوزان همسان تک‌پایه‌ای قرار می‌گیرد.

وزن سایر ابیات:

گزینهٔ «۱»: فاعلاتن مفاعلن فعلن (ناهمسان)

گزینهٔ «۲»: مفعول مفاعیلن مفعول مفاعیلن (همسان دولختی)

گزینهٔ «۳»: مفعول فاعلاتن مفعول فاعلاتن (همسان دولختی)

(علوم و فنون ادبی (۲)، موسیقی شعر، ترکیبی)

۱۹- گزینهٔ «۳» *(سیدمحمد هاشمی)*

در بیت این گزینه، سعدی می‌گوید که من از آسیب‌های عشق نمی‌گریزم، امّا در بیت صورت سؤال، عاشق حاضر است در راه محبوب خود با شادمانی جان بدهد. در دیگر ابیات، جان‌فشانیِ در راه عشق را به‌وضوح می‌توان دید.

توجه کنید که در صورت سؤال بیتی خواسته شده است که «قرابت کمتری» با بیت مورد نظر داشته باشد. در تمامی گزینه‌ها می‌توان مفهوم رنج عاشق در راه معشوق را مشاهده کرد، اما در گزینه‌های «۱، ۲ و ۴» این آسیب در بالاترین حد است و عاشق راضی به کشته شدن در راه معشوق است. این جان‌فشانی در بیت گزینهٔ «۳» دیده نمی‌شود.

(علوم و فنون ادبی (۲)، مفهوم، صفحهٔ ۱۰۰)

۲۰- گزینهٔ «۴» *(یاسین مهدیان)*

دو مفهوم اساسی در بیت صورت سؤال وجود دارد: ۱- تسلیم‌بودن در مقابل خواستهٔ یار ۲- راضی‌بودنِ شاعر به مرگ، اگر قصد معشوق مردن عاشق باشد.

با توجه به اینکه در صورت سؤال، قرابت دقیق‌تر مدنظر است، بهترین گزینه برای پاسخ گزینهٔ «۴» است. در مصراع اول این بیت «راضی‌بودنِ عاشق به مرگ» و در مصراع دوم «تسلیم‌بودن در مقابل خواستهٔ معشوق» مطرح شده است.

تشریح سایر گزینه‌ها:

گزینهٔ «۱»: یارِ شاعر عاشقان زیادی دارد که همگی جان خود را در راه او فدا کرده‌اند.

گزینهٔ «۲»: به چیزی جز وصال دوست راضی مشو که چیزی در جهان از این بالاتر نیست.

گزینهٔ «۳»: شاعر حاضر است هرگونه خون دل و غمی را تجربه کند، اگر خواستهٔ معشوقش باشد.

(علوم و فنون ادبی (۲)، مفهوم، صفحهٔ ۱۰۰)

جامعه‌شناسی (۲)

۲۱- گزینهٔ «۳» *(کتاب آبی پیمانه‌ای)*

الف) در مقابل جهان انسانی، جهان تکوینی قرار دارد که مستقل از خواست و ارادهٔ انسان است.

ج) بخش اجتماعی جهان انسانی هویت فرهنگی دارد. فرهنگ محصول آگاهی و عمل مشترک آدمیان است و شیوهٔ زندگی اجتماعی انسان‌ها را شکل می‌دهد.

(جامعه‌شناسی (۲)، فرهنگ جهانی، صفحه‌های ۴ و ۶)

۲۲- گزینهٔ «۴» *(فروغ نعمی تیموریان)*

فرهنگ سرمایه‌داری، کانون ثروت و قدرت را مورد توجه قرار می‌دهد و کشورهای دیگر را در پیرامون آن به خدمت می‌گیرد.

فرهنگی که تسلط یک قوم، جامعه و گروهی خاص را بر دیگران به‌دنبال می‌آورد و دیگران را به ضعف و ناتوانی می‌کشاند، فرهنگ سلطه یا استکبار است.

فرهنگی که عقاید، ارزش‌ها و هنجارهای آن در خدمت گروه و قوم خاصی نیست؛ بلکه سعادت همهٔ انسان‌ها را دنبال می‌کند و از عقاید و آرمان‌های مشترک انسانی سخن می‌گوید، گونهٔ دوم فرهنگ‌هایی است که به‌سوی جهانی شدن گام برداشته‌اند.

(جامعه‌شناسی (۲)، فرهنگ جهانی، صفحهٔ ۱۳)

https://konkur.info

۲۳- گزینهٔ «۳» *(کوثر شاه‌حسینی)*

تشریح عبارات نادرست:

ـ اروپاییان در هجوم به قارهٔ آمریکا، برای تأمین سلطهٔ خود، بـه نسـل‌کشـی دست زدند و شمار زیادی از ساکنان بومی را از بین بردند.

ـ واژهٔ امپریالیسم از امپراتوری گرفته شده است و به هر نوع سلطه‌ای گفتـه می‌شود. استعمار به معنای اشغال یک سرزمین خارجی، با توسل بـه قـدرت نظامی و سیاسی است.

(جامعه‌شناسی (۲)، فرهنگ جهانی، صفحه‌های ۲۲ و ۲۳)

۲۴- گزینهٔ «۴» *(مائده مؤمنی)*

تشریح گزینه‌های دیگر:

گزینهٔ «۱»: استعمار، مهم‌ترین عامل ادغام جوامع غیرغربی در نظام جهانی جدید بود.

گزینهٔ «۲»: هندوستان، اندونزی و الجزایر، توسـط اسـتعمارگران بـه اشـغال کامل نظامی درآمدند.

گزینهٔ «۳»: جوامع استعمارزده به رغم مقاومت‌هایی کـه طـی قـرن بیسـتم انجام دادند، با استعمار نو و فرانو مواجه شدند.

(جامعه‌شناسی (۲)، فرهنگ معاصر غرب و نظام نوین جهانی، صفحه‌های ۶۰ و ۶۱)

۲۵- گزینهٔ «۴» *(آزاده میرزائی)*

تشریح عبارت‌های نادرست:

الف) دولت ـ ملت‌ها حاکمیت‌های سیاسی ـ اقتصادی جدیدی بودند.

پ) با شـکل‌گیـری نهادهـای بـین‌المللـی و بازارهـای مشـترک منطقـه‌ای، سرمایه‌گذاری شرکت‌های بین‌المللی به منطقه‌ای خاص محدود نمی‌شود.

(جامعه‌شناسی (۲)، فرهنگ معاصر غرب و نظام نوین جهانی، صفحه‌های ۶۷ و ۶۸)

۲۶- گزینهٔ «۲» *(ریحانه امینی)*

ـ لیبرالیسم اولیه بیشتر رویکردی فردی و اقتصادی داشـت و بـه حمایـت و دستگیری از فقرا قائل نبود.

ـ مخالفان سرمایه‌داری که جریان چپ نام گرفته بودند، احزاب سوسیالیستی و کمونیستی را تشکیل دادند.

ـ اقتصاد قرون وسطی براساس روابط اجتماعی ارباب ـ رعیتی بود که در آن کشاورزان وابسته به زمین بودند و امکان جابه‌جایی نداشتند.

(جامعه‌شناسی (۲)، چالش‌های جهانی، صفحه‌های ۷۶ و ۸۰)

۲۷- گزینهٔ «۳» *(کتاب آبی پیمانه‌ای)*

آسیب‌های مربوط به فقر و غنا همواره متوجه قشرهای فقیـر و ضـعیف جامعـه است، ولی آسیب‌هـای مربـوط بـه بحـران اقتصـادی تمـامی جامعـه را در بـر می‌گیرد. البته سرمایه‌داران با وجود آسیب‌هایی کـه مـی‌بیننـد، بـا اسـتفاده از ابزارهایی که دارند، فشارهای ناشی از بحران‌های اقتصادی را به اقشار ضـعیف و تولیدکنندگان خرد انتقال می‌دهند؛ به همین دلیل، بحران اقتصـادی اغلـب بـا چالش فقر و غنا پیوند می‌خورد و بر دامنهٔ آن افزوده می‌شود. بحران اقتصـادی درصورتی که کنترل نشود، می‌تواند به فروپاشی حکومت‌ها منجر شود.

(جامعه‌شناسی (۲)، چالش‌های جهانی، صفحهٔ ۹۳)

۲۸- گزینهٔ «۱» *(مائده مؤمنی)*

حرکـت‌هـای اجتمـاعی روشـنفکران چـپ، در چـارچوب اندیشـه‌هـای ناسیونالیستی، سوسیالیستی و مارکسیستی بود.

روشنفکری التقاطی چپ در کشورهای اسلامی پدید آمد.

(جامعه‌شناسی (۲)، بیداری اسلامی و جهان جدید، صفحهٔ ۱۱۳)

۲۹- گزینهٔ «۱» *(فاطمه صفری)*

انقلاب اسلامی ایران از آن جهت که یک نظام سیاسی وابسته به بلوک غرب (پهلوی) را هدف قرار داده بود، اهمیت می یافت، امّا چـون بـه بلـوک شـرق وابسته نبود، از اهمیت آن کاسته می‌شد.

از منظر نسل دوم روشنفکران، مسائل جهان اسلام از نوع مشکلاتی بـود کـه لیبرالیسم غربی به وجود آورده بود. کسـانی کـه ایـن رویکـرد را داشـتند، از موضع اندیشه‌های مارکسیستی و سوسیالیستی با غرب مبارزه می‌کردند.

مهمترین پیامد انقلاب اسلامی ایران در جهان اسلام، جنبش‌ها و انقلاب‌های گستردهٔ مردم در کشورهای عربی از سال ۱۳۸۹ ه .ش است که تـاکنون بـه سقوط قدرت‌های سیاسی در چهار کشور عربی منجر شده است.

هانتینگتون با طرح جنگ تمـدن‌هـا، رویکـرد خصـمانهٔ جهـان غـرب را بـه جنبش‌های اسلامی، توجیه می‌نمود.

(جامعه‌شناسی (۲)، بیداری اسلامی و جهان جدید، صفحه‌های ۱۲۴، ۱۲۶، ۱۲۷ و ۱۳۲)

۳۰- گزینهٔ «۲» *(امیرحسین کاروین)*

برخورد رقابت‌آمیز عالمان دینی با قاجار، حرکتی اصلاحی بـود. آن‌هـا بـرای اصلاح برخی رفتارهای پادشاهان قاجـار تـلاش مـی‌کردنـد. جنـبش تنبـاکو نمونه‌ای موفق از فعالیت رقابت‌آمیز اصلاحی است. این تجربهٔ موفق، فعالیـت رقابت‌آمیز را از اصلاح رفتـار بـه اصـلاح سـاختار تغییـر داد و بـه «جنـبش عدالتخانه» منجر شد.

(جامعه‌شناسی (۲)، بیداری اسلامی و جهان جدید، صفحه‌های ۱۱۶ و ۱۱۷)

https://konkur.info

روان‌شناسی

۳۱- گزینهٔ «۲» *(کتاب آبی پیمانه‌ای)*

رابطهٔ فرضیه و مسئله یک رابطهٔ دوسویه است؛ فرضیه‌ها می‌توانند ضمن اینکه در پاسخ به یک سؤال بیایند، باعث طرح سؤال‌های دیگر هم بشوند.

(روان‌شناسی، روان‌شناسی: تعریف و روش مورد مطالعه، صفحهٔ ۱۲)

۳۲- گزینهٔ «۲» *(مهسا عفتی)*

هر چند رشد درک اخلاقی به شکل‌گیری سایر عناصر شناخت وابسته است، اما در بسیاری از موارد صرف داشتن شناخت، به رفتار اخلاقی منجر نمی‌شود. برای اینکه شناخت به اخلاق منتهی شود، شناخت باید به عقاید و باورها و ارزش‌های فرد تبدیل شود.

(روان‌شناسی، روان‌شناسی رشد، صفحهٔ ۶۲)

۳۳- گزینهٔ «۳» *(کتاب آبی پیمانه‌ای)*

پیدا کردن محرک هدف، تابع «تعداد عوامل انحرافی» و «ویژگی منحصر به فرد آن هدف» است.

(روان‌شناسی، احساس، توجه، ادراک، صفحهٔ ۷۹)

۳۴- گزینهٔ «۴» *(کتاب آبی پیمانه‌ای)*

ـ پاسخ به سؤالات «پ» و «ث» مستلزم به یاد آوردن تجربهٔ مشخصی است که به خود فرد مربوط می‌شود و در یک زمان و مکان مشخصی اتفاق افتاده است؛ این‌گونه اطلاعات مربوط به حافظهٔ رویدادی هستند.

ـ حافظهٔ معنایی شامل دانش عمومی است که در سؤالات «الف، ب و ت» به کار می‌آید.

(روان‌شناسی، حافظه و علل فراموشی، صفحه‌های ۹۷ و ۹۸)

۳۵- گزینهٔ «۲» *(مهسا عفتی)*

به اثر نادیده گرفتن حل مسئله برای مدت زمانی مشخص، «اثر نهفتگی» می‌گویند.

(روان‌شناسی، تفکر (۱) حل مسئله، صفحهٔ ۱۲۳)

۳۶- گزینهٔ «۲» *(مهسا عفتی)*

در سبک اجتنابی، فرد قصد دارد تصمیم بگیرد، ولی هیچ‌گاه تصمیم وی عملی نمی‌شود. به عبارت دیگر، فردی که دارای این سبک تصمیم‌گیری است، «دست، دست می‌کند» و «کار امروز را به فردا می‌اندازد.»

(روان‌شناسی، تفکر (۲) تصمیم‌گیری، صفحهٔ ۱۴۶)

۳۷- گزینهٔ «۲» *(مهدی جاهدی)*

در درماندگی آموخته شده، فرد با حالتی مواجه است که رفتارها و اقدامات خود را بی‌ربط با اتفاق‌های زندگی خود می‌داند. برای مثال گمان می‌کند چه تلاش بکند چه تلاش نکند، نتیجه‌اش در آزمون‌های مدرسه تفاوتی نمی‌کند. در این حالت فرد علتِ موقعیت پیش رویش را عوامل بیرونی و غیرقابل کنترل می‌داند و گمان می‌کند برای تغییر این شرایط کارایی لازم را ندارد و برای خود، کنترلی بر روی این موقعیت قائل نیست.

(روان‌شناسی، انگیزه و نگرش، صفحه‌های ۱۷۲ تا ۱۷۹)

۳۸- گزینهٔ «۲» *(مهدی جاهدی)*

اسناد یعنی جست‌وجوی دلیل رفتار، یعنی فرد دلیل رفتار خود یا دیگری را چه می‌داند. زمانی که دلیل یافته شده، بیرون از فرد باشد، مثلا سختگیری افسر آزمون یا شرایط تحصیلی پرفشار را دلیل امری بداند، اسناد بیرونی و زمانی که دلیل یافته شده درون فرد باشد، مثلا کم دانستن مهارت‌های جسمانی، اسناد درونی است.

(روان‌شناسی، انگیزه ونگرش، صفحه‌های ۱۷۴ تا ۱۷۶)

۳۹- گزینهٔ «۴» *(مهدی جاهدی)*

رژیم غذایی سالم باید حاوی کربوهیدرات زیاد، چربی کم و مملو از مواد فیبردار و میوه‌ها باشد. همچنین فشار روانی ناشی از ارتباط فرد با محیط و برداشت او از آسیب‌زا بودن موقعیت و توان مقابلهٔ خود با موقعیت است. در نهایت فشار روانی مثبت در کنار برانگیختن انگیزه و تلاش در فرد موجب ارتقای واکنش‌های رفتاری در او نیز می‌شود.

(روان‌شناسی، روان‌شناسی سلامت، صفحه‌های ۱۹۲ تا ۱۹۷)

۴۰- گزینهٔ «۳» *(مهدی جاهدی)*

هنگامی که عاملی روان‌شناختی موجب و علت به وجود آمدن بیماری جسمانی شود با حالت «عامل روانی عامل ایجاد بیماری جسمانی» مواجهیم، برای مثال زمانی که ابتلا به وسواس که یک خصوصیت روان‌شناختی است منتهی به پوست پوست شدن دست‌ها شود که پیامدی جسمانی است. در مقابل زمانی که بیماری جسمانی مقدم و علت باشد و موجب پدیدآیی ویژگی روان‌شناختی شود با حالت «عامل روانی پیامد بیماری جسمانی» مواجهیم، برای مثال زمانی که فرد به خاطر پیامدهای شیمی‌درمانیِ سرطان خود از خانه بیرون نرود، منزوی شود و پیامدهای روان‌شناختی را تحمل کند با این حالت مواجهیم.

(روان‌شناسی، روان‌شناسی سلامت، صفحهٔ ۱۹۱)

https://konkur.info

عربی زبان قرآن (۲)

۴۱- گزینهٔ «۲» *(حمیدرضا قائرامینی - اصفهان)*

«لی حبیبٌ»: دوستی دارم، یاری دارم (رد گزینه‌های ۱ و ۳)/ «یُجالِسُ»: همنشینی می‌کند (رد گزینه‌های ۱ و ۴)/ «یُعاقِب»: کیفر می‌کند (رد گزینهٔ ۱)/ «الجُهّال»: نادانان

نکات مهم درسی:

به تفاوت معنایی افعال ثلاثی مجرّد و ثلاثی مزید بسیار دقّت کنید:

«جَلسَ: نشست»، «جالَسَ: همنشینی کرد»

(ترجمه)

۴۲- گزینهٔ «۳» *(اسماعیل علیپور)*

«هو صاحب أفراس»: او صاحب اسب‌هایی است (رد گزینهٔ ۴)/ «یستخدم سیاجاً»: از پرچینی استفاده می‌کند، پرچینی را به کار می‌گیرد (رد گزینهٔ ۲) / «لحفظها»: برای نگهداری از آن‌ها (رد گزینه ۱) / «مرَّ»: عبور کرد، رد شد (رد گزینه ۱) / «أحدٌ من الأفراس»: یکی از اسب‌ها (رد گزینهٔ ۴)/ «هرب»: فرار کرد (رد گزینهٔ ۲) / «من المزرعة إلی الغابة»: از مزرعه به جنگل

(ترجمه)

۴۳- گزینهٔ «۳» *(مرتضی کاظم شیرودی)*

«حُبّی»: عشق من/ «لَک»: به تو / «لیسَ»: نیست / «خمسة أو ستّة أیّام»: پنج یا شش روز (رد گزینهٔ ۴) / «مِن العُمر»: (در این‌جا) زندگی، عمر/ «إنّنی»: قطعاً من (رد گزینه‌های ۱ و ۲) / «دائماً»: همیشه / «أجِدُ»: می‌یابم (فعل مضارع ← رد گزینهٔ ۱) / «رائحة حُبّک»: بوی عشق تو (رد گزینه‌های ۲ و ۴) / «کَما»: همانطور که، همانگونه که / «تَعلمینَ»: می‌دانی (فعل مضارع مفرد مؤنّث مخاطب ← رد گزینه‌های ۲ و ۴)

نکته: دقت داشته باشید که حرف مشبّه «إنَّ» برای تأکید جمله است و ترجمهٔ آن باید در ابتدای جمله باشد.

(ترجمه)

۴۴- گزینهٔ «۱» *(کتاب آبی پیمانه‌ای)*

«جَناحَی» در اصل «جَناحَینِ» بوده است که به دلیل مضاف واقع شدن، «نون» آن حذف شده و به معنی «دو بال» صحیح است.

توضیح نکات درسی:

۱) اسم‌های مثنّی و جمع مذکّر سالم، اگر مضاف واقع شوند، حرف «نون»شان حذف می‌شود.

۲) هنگامی که ادوات شرط بر سر فعل ماضی درآیند، می‌توانیم فعل ماضی را به‌صورت مضارع معنا کنیم.

(ترجمه)

۴۵- گزینهٔ «۱» *(کتاب آبی پیمانه‌ای)*

«هر کس»: مَن («الّذی» به معنی «کسی که» است؛ رد گزینه‌های ۳ و ۴)/ «قبل از سخن گفتن»: قبل الکَلام (رد سایر گزینه‌ها)/ «بیندیشد»: یُفکِّر/ «از خطا»: (مفرد است) من الخطأ (رد گزینه‌های ۳ و ۴)/ «در امان می‌ماند»: (فعل مضارع اخباری) یَسلم (رد سایر گزینه‌ها)

(ترجمه)

۴۶- گزینهٔ «۴» *(سید محمدعلی مرتضوی)*

در گزینهٔ «۴»، «أشتَغِل» فعل مضارع از باب افتعال است و بدین شکل باید حرکت‌گذاری شود، هم‌چنین «رَجاءً» به معنی «لطفاً» بدین صورت صحیح است.

(ضبط حرکات)

۴۷- گزینهٔ «۳» *(پیروز وجان - گنبد)*

در گزینهٔ «۳»، «فاعل» نادرست است؛ «حاجات» نقش مفعول را برای فعل «تُکمِّل» دارد. هم‌چنین «نکرة» هم نادرست است. (هرگاه یک اسم مضاف قرار گیرد و مضاف الیهِ آن، معرفه باشد، خودش نیز معرفه محسوب می‌شود.)

(تحلیل صرفی و اعراب)

۴۸- گزینهٔ «۱» *(پیروز وجان - گنبد)*

«لم» با فعل مضارع «تبلع» معنای ماضی می‌دهد (نبلعید) و این فقط در گزینهٔ «۱» وجود دارد.

تشریح سایر گزینه‌ها:

گزینهٔ «۲»: «لم تکن» فعل شرط است و می‌تواند به‌صورت مضارع التزامی ترجمه شود.

گزینهٔ «۳»: «لِمَ» مخفّف «لِماذا» است و نباید با «لَم» اشتباه شود.

گزینهٔ «۴»: «لَم یَستمع» فعل شرط است و می‌تواند به‌صورت مضارع التزامی ترجمه شود.

(قواعد فعل)

۴۹- گزینهٔ «۴» *(سیره مهیا مؤمنی)*

به ترتیب «تُشاهد: ببینی»، «لیهدینا: تا هدایت کند ما را» و «لیعتمدوا: باید اعتماد کنند» در گزینه های «۱» تا «۳» معنای مضارع التزامی دارند.

«لن نستطیع: نخواهیم توانست» در گزینهٔ «۴»، معادل آیندهٔ منفی می‌باشد.

(قواعد فعل)

۵۰- گزینهٔ «۳» *(امیرحسین شکوری)*

صورت سؤال، خبر افعال ناقصه را می‌خواهد که نوعش با بقیه متفاوت باشد؛ در گزینهٔ «۳»، «من أهمّ» خبر «کان» است که یک جار و مجرور می‌باشد.

تشریح سایر گزینه‌ها:

گزینهٔ «۱»: «قادراً» خبر «لستُ» و یک اسم است.

گزینهٔ «۲»: «مُتنبّهینَ» خبر «صار» و یک اسم است.

گزینهٔ «۴»: «أکبَر» خبر «کانَ» و یک اسم است.

(انواع جملات)

https://konkur.info

فلسفهٔ یازدهم

۵۱- گزینهٔ «۳» *(سبا جعفرزاده صابری)*

از همان آغازین روزهای حیات فکری انسان، افرادی اهمیت این قبیل پرسش‌ها را دریافته و با دقت و تأمل فراوان، برای دستیابی به پاسخ صحیح تلاش کردند. پس هر چند مواجهه با سؤالات فلسفی امری عام و همگانی است، اما لزوماً همه به‌دنبال پاسخ‌های فلسفی صحیح نیستند و صرفاً عده‌ای محدود این کار را می‌کنند.

بررسی سایر گزینه‌ها:

گزینهٔ «۱»: هر چند روش فلسفه قانونمند است، اما وجودی خاص را بررسی نمی‌کند. موضوع فلسفه خاص وجود است و خود وجود و احکام آن را بررسی می‌کند نه یک وجود خاص و جزئی.

گزینهٔ «۲»: همهٔ انسان‌ها به شرط دقت در مسائل فلسفی وارد تفکر فلسفی می‌شوند نه دقت در مسائل عادی و روزمره.

گزینهٔ «۴»: روش فلسفه در تمامی مسائلش عقلی و استدلالی است و روش تجربی کاربردی در آن ندارد.

(فلسفهٔ یازدهم، چیستی فلسفه، صفحه‌های ۶ تا ۱۰)

۵۲- گزینهٔ «۴» *(محمد رضایی‌بقا)*

عواملی مانند تعصّب و تبلیغات می‌توانند انسان را از استقلال در اندیشه خارج کنند که می‌توانند درونی (مربوط به خود فرد) یا بیرونی باشند.

بررسی سایر گزینه‌ها:

گزینهٔ «۱»: هر فردی با داشتن تفکر فلسفی به روش درست آن می‌تواند استقلال در اندیشه داشته باشد.

گزینهٔ «۲»: چنین فردی استدلال‌های افراد را به شرط درست و منطقی بودن می‌پذیرد و این‌گونه نیست که هیچ سخنی را نپذیرد.

گزینهٔ «۳»: لازمهٔ استقلال در اندیشه، نپذیرفتن سخن بی‌دلیل است.

(فلسفهٔ یازدهم، فلسفه و زندگی، صفحهٔ ۲۳)

۵۳- گزینهٔ «۲» *(سبا جعفرزاده صابری)*

پارمنیدس بر خلاف هراکلیتوس، می‌گفت که هستی، یک امر واحد ثابت است و حرکت و شدن ندارد. او می‌گفت در جهان واقع، نیستی راه ندارد و نمی‌توان گفت نیستی، هست، زیرا این جمله تناقض‌آمیز است. ما با یک واقعیت بدون تغییر و جاودان و فناناپذیر روبه‌رو هستیم.

(فلسفهٔ یازدهم، آغاز تاریخی فلسفه، صفحه‌های ۳۲ تا ۳۴)

۵۴- گزینهٔ «۳» *(موسی سپاهی - سراوان)*

ملتوس به نمایندگی از متهم‌کنندگان در دادگاه دو جرم به سقراط نسبت می‌دهد: «۱- خدایانی را که همه به آن‌ها اعتقاد دارند، انکار می‌کند و از خدایی جدید سخن می‌گوید (می‌بینیم که این جرم شامل یک انکار و یک اثبات می‌باشد.) ۲- با افکار خود جوانان را گمراه می‌سازد و آنها را از دین و آیین پدرانشان برمی‌گرداند.»

(فلسفهٔ یازدهم، زندگی براساس اندیشه، صفحهٔ ۳۹)

۵۵- گزینهٔ «۱» *(محمد آقاصالح)*

رفتار و ارتباطات روزمرهٔ انسان نشان می‌دهد که او در توانایی دانستن (امکان معرفت) خود شکی ندارد.

بررسی سایر گزینه‌ها:

گزینهٔ «۲»: کسی که دچار شک مطلق شده است همین شک او نیز با عقیده‌اش سازگار نیست.

گزینهٔ «۳»: تصور از محدودیت شناخت انسان اشتباه نیست و سبب تناقض نمی‌شود.

گزینهٔ «۴»: مغالطهٔ سوفیست‌ها در گفت‌وگو به تدریج آنان را به این عقیده رساند که انسان توانایی رسیدن به حقیقت را ندارد (نه برعکس).

(فلسفهٔ یازدهم، امکان شناخت، صفحهٔ ۴۷)

۵۶- گزینهٔ «۳» *(فیروز نژادنجف - تبریز)*

توجه کنید که توانایی شناخت تفاوت‌های اشیا کار حس است اما استفاده مختلف از اشیا کار عقل است.

بررسی سایر گزینه‌ها:

گزینهٔ «۱»: بررسی و تحلیل یافته‌های حسی کار عقل است.

گزینهٔ «۲»: استفاده‌های مختلف از اشیای متفاوت کار عقل است.

گزینهٔ «۴»: شناخت تجربی نیز با همکاری عقل و حس حاصل می‌شود.

(فلسفهٔ یازدهم، ابزارهای شناخت، صفحه‌های ۵۱ و ۵۲)

۵۷- گزینهٔ «۳» *(سبا جعفرزاده صابری)*

این مورد از جمله عقاید پوزیتیویست‌ها می‌باشد که معتقدند آن دسته از مفاهیم و گزاره‌ها که تجربه‌پذیر نیستند و از طریق تجربه نمی‌توانند مورد بررسی و ارزیابی قرار گیرند، بی‌معنا هستند.

سایر گزینه‌ها از جمله مشکلاتی است که توجه به تجربه و بی‌مهری به تفکر عقلی آن را به‌وجود آورده و در نتیجه واقع‌نمایی دانش تجربی را دچار اشکال کرد.

(فلسفهٔ یازدهم، نگاهی به تاریخچهٔ معرفت، صفحه‌های ۶۵ و ۶۶)

۵۸- گزینهٔ «۴» *(فرهاد قاسمی‌نژاد)*

ماتریالیست‌ها دسته‌ای از فیلسوفان هستند که می‌گویند همهٔ موجودات و از جمله انسان فقط یک بُعد و یک ساحت دارند که همان بُعد مادی و جسمانی است. آنان می‌گویند ذهن و روان هم چیزی جز مغز و سلسلهٔ اعصاب انسان نیست. از نظر ماتریالیست‌ها انسان یک ماشین مادی بسیار پیچیده است، نه چیزی فراتر از آن پس تنها تفاوت انسان با سایر اشیا در میزان پیچیدگی آن است.

(فلسفهٔ یازدهم، چیستی انسان (۱)، صفحه‌های ۷۳ تا ۷۵)

https://konkur.info

۵۹- گزینهٔ «۱» *(علیرضا نصیری)*

فیلسوفان مسلمان یا خود عارف بودند یا عارفانی را می‌شناختند که بـا قـدم گذاردن در راه سیر و سلوک معنوی و پاکیِ نفس، به مرحله‌ای رسیده بودند که مراتب برتر وجود را شهود کنند و می‌دانستند چنـین شـهودی در تـوان بدن مادی نیست. به همین خاطر نظرات فیلسوفان مسـلمان در بسـیاری از موارد با نظر عارفان در باب نفس یکسان است.

بررسی سایر گزینه‌ها:

گزینهٔ «۲»: فیلسوفان مسلمان از نظرات ارسطو و افلاطـون و پیـروان آن دو استفاده کردند و خودشان با الهام از آموزه‌های دینی قدم‌های بلند و شایستهٔ تقدیری در راستای تبیین و توضیح حقیقت انسان بر داشتند که تا پـیش از آن سابقه نداشت.

گزینهٔ «۳»: بنابر متن کتاب درسی، انتخاب دین توسط فیلسـوفان مسـلمان به این خاطر بود که آنان با تعمق و تفکر به حقایقی رسیده بودند و بر همان اساس دینی را انتخاب می‌کردند که به آن عقاید عقلانی اشاره مـی‌کـرد؛ نـه برعکس.

گزینهٔ «۴»: تطابق آرای فیلسوفان اسـلامی بـا آن‌چـه کـه در متـون دینـی بیان‌شده است، منافاتی با فلسفی بودن سخن آن‌ها ندارد. معیار فلسفی بودن تطابق یا عدم تطابق با نظر خاصی نیست.

(فلسفهٔ یازدهم، چیستی انسان (۲)، صفحهٔ ۷۸)

۶۰- گزینهٔ «۱» *(علیرضا نصیری)*

تهور عبارت است از حالتی که فرد، در جایی که ترس سزاوار است، نترسد و در ماجرای اول، آنجایی که فرد توسط تعدادی زورگیر مسلح تهدید می‌شود و همچنین با آنان به مقابله می‌پردازد، بیانگر چنین حالتی‌ست.

خمودی یعنی تفریط و ترک قوهٔ شهوت و لذایذ مربوط به آن. اینکه یک فرد ترک دنیا بکند و به اصطلاح عزلت بگزیند، بیانگر چنین حالتی خواهد بود.

طرح شـبهات و سـعی در گیـر انـداختن طـرف مقابـل، بـه جـای سـعی در یادگیری و آموختن، بیانگر حالت جربزه است که افراط عقل است.

(فلسفهٔ یازدهم، انسان، موجود اخلاق‌گرا، صفحه‌های ۸۶ و ۸۷)

ریاضی و آمار (۱)

۶۱- گزینهٔ «۲» *(سامان اسپهرم)*

چون فرمول مساحت برحسـب ارتفـاع (h) خواسـته شـده بایـد از رابطـهٔ $a+2h=10$ متغییر a را برحسب h پیدا کنیم، یعنـی a را بایـد یـک طرف و بقیهٔ عبارت‌ها را طرف دوم تساوی ببریم:

$$a=10-2h \xrightarrow{a>0} 10-2h>0 \Rightarrow h<5 \xrightarrow{h>0} 0<h<5$$

$$\text{مساحت } S=\frac{\text{قاعده}\times\text{ارتفاع}}{2}=\frac{a\times h}{2}=\frac{(10-2h)\times h}{2}=\frac{10h-2h^2}{2}$$

$$=\frac{2(5h-h^2)}{2}\Rightarrow S=5h-h^2$$

(ریاضی و آمار (۱)، تابع، صفحه‌های ۵۰ تا ۵۵)

۶۲- گزینهٔ «۱» *(حامد نصیری)*

$$S=5+2\sqrt{3}+5-2\sqrt{3}=10$$

از همین‌جا می‌توان فهمید که تنها گزینه‌ای که جمع ریشه‌هایش ۱۰ است گزینهٔ اول است. امّا پاسخ کامل را ببینید:

$$P=(5+2\sqrt{3})(5-2\sqrt{3})=25-12=13$$

یکی از معادله‌های درجه دومی که ریشه‌هایش α و β باشد را می‌توان به صورت زیر نوشت:

$$(x-\alpha)(x-\beta)=0\Rightarrow x^2-\underbrace{(\alpha+\beta)}_{S}x+\underbrace{\alpha\beta}_{P}=0$$

$$\Rightarrow x^2-10x+13=0$$

(ریاضی و آمار (۱)، معادلهٔ درجه دوم، صفحه‌های ۱۹ تا ۳۲)

۶۳- گزینهٔ «۳» *(ابوالفضل بهاری)*

ریشهٔ مضاعف $\Rightarrow \Delta=0$

$$\Delta=b^2-4ac\Rightarrow k^2-4(9)(25)=0\Rightarrow k^2-900=0$$

$$\Rightarrow k^2=900\Rightarrow\begin{cases}k=+30\ \times\\ k=-30\ \checkmark\end{cases}$$

$$x^2-\frac{k}{2}x+54=0\xrightarrow{k=-30}x^2-\frac{-30}{2}x+54=0$$

$$\Rightarrow x^2+15x+54=0$$

$$(x+6)(x+9)=0\Rightarrow\begin{cases}x+6=0\Rightarrow x=-6 & \text{ریشه‌بزرگتر}\\ x+9=0\Rightarrow x=-9\end{cases}$$

معکوس ریشه بزرگتر $-\frac{1}{6}$ است.

(ریاضی و آمار (۱)، معادلهٔ درجه دوم، صفحه‌های ۲۷ تا ۳۲)

۶۴- گزینهٔ «۳» *(اسماعیل میرزایی)*

$$(2,a^2+2a)=(2,3)\Rightarrow a^2+2a=3\Rightarrow a^2+2a-3=0$$

$$\Rightarrow(a-1)(a+3)=0\Rightarrow\begin{cases}a-1=0\Rightarrow a=1 & \text{غ‌ق‌ق}\\ a+3=0\Rightarrow a=-3 & \text{ق‌ق}\end{cases}$$

$$\xrightarrow{\text{زیرا}}(1,2),(1,5)\in f$$

$$(4,6)=(4,(b(b-1)))\Rightarrow b(b-1)=6\Rightarrow b^2-b-6=0$$

$$\Rightarrow(b-3)(b+2)=0\Rightarrow\begin{cases}b=3\\ b=-2\end{cases}$$

کمترین مقدار عبارت $\frac{a+b}{ab}$ به‌ازای $b=-2$ خواهد بود. زیرا:

$$\begin{cases}a=-3\\ b=-2\end{cases}\Rightarrow\frac{a+b}{ab}=\frac{(-3)+(-2)}{(-3)\times(-2)}=-\frac{5}{6}$$

$$\begin{cases}a=-3\\ b=3\end{cases}\Rightarrow\frac{a+b}{ab}=\frac{-3+3}{(-3)\times(3)}=0$$

(ریاضی و آمار (۱)، تابع، صفحه‌های ۴۰ تا ۴۹)

https://konkur.info

۶۵- گزینهٔ «۳» *(محمدابراهیم توزنده‌جانی)*

$$f(-1)=1 \Rightarrow a(-1)+b=1 \Rightarrow -a+b=1$$

$$f(\frac{1}{2})=0 \Rightarrow \frac{a}{2}+b=0 \Rightarrow a+2b=0$$

$$\Rightarrow \begin{cases} -a+b=1 \\ a+2b=0 \end{cases} \Rightarrow 3b=1$$

$$\Rightarrow \begin{cases} b=\frac{1}{3} \\ a=\frac{-2}{3} \end{cases}$$

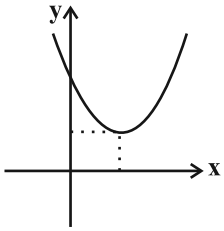

$$g(x)=x^2-\frac{2}{3}x+\frac{1}{3}$$

$$x_S=\frac{-b}{2a}=\frac{\frac{2}{3}}{2}=\frac{1}{3}$$

$$y_S=\frac{1}{9}-\frac{2}{9}+\frac{3}{9}=\frac{2}{9}$$

(ریاضی و آمار (۱)، تابع، صفحه‌های ۵۶ تا ۷۰)

۶۶- گزینهٔ «۱» *(امیر زراندوز)*

ضابطه‌های خط و سهمی را با هم مساوی قرار می‌دهیم تا معادلهٔ تلاقی بدست آید، سپس مجموع ریشه‌ها را از فرمول $S=\frac{-b}{a}$ بدست می‌آوریم:

$$x^2-x-k=2x-1 \Rightarrow x^2-3x-k+1=0$$

$$\Rightarrow S=\frac{-b}{a}=\frac{-(-3)}{1}=3$$

$$\Delta=9-4(1)(-k+1)$$

$$5+4k>0 \Rightarrow k>\frac{-5}{4}$$

(ریاضی و آمار (۱)، معادلهٔ درجه دوم و تابع، صفحه‌های ۲۷ تا ۳۲ و ۵۶ تا ۷۰)

۶۷- گزینهٔ «۲» *(محمدابراهیم توزنده‌جانی)*

اگر میانگین داده‌های $x_1, x_2, ..., x_{20}$ را $\bar{x}$ فرض کنیم، میانگین داده‌های $3x_1-2, 3x_2-2, ..., 3x_{20}-2$ برابر $3\bar{x}-2$ می‌شود که طبق صورت سؤال $\frac{13}{4}$ است:

$$3\bar{x}-2=\frac{13}{4} \Rightarrow 3\bar{x}=\frac{21}{4} \Rightarrow \bar{x}=\frac{7}{4}$$

پس میانگین داده‌های $4x_1-3, 4x_2-3, ..., 4x_{20}-3$ برابر:

$$4(\frac{7}{4})-3=4$$

(ریاضی و آمار (۱)، کار با داده‌های آماری، صفحه‌های ۸۵ تا ۸۸)

۶۸- گزینهٔ «۱» *(علی قهرمان‌زاده)*

می‌دانیم مجموع اختلاف داده‌ها از میانگین برابر صفر است، پس:

$$-3+4+7-1+a=0 \Rightarrow a=-7$$

از طرفی واریانس از رابطهٔ زیر بدست می‌آید:

$$\text{واریانس}=\frac{\text{مجموع مربعات اختلاف داده‌ها از میانگین}}{\text{تعداد داده‌ها}}$$

$$\sigma^2=\frac{(-3)^2+(4)^2+(7)^2+(-1)^2+(-7)^2}{5}$$

$$\sigma^2=\frac{9+16+49+1+49}{5}=\frac{124}{5}=24/8$$

(ریاضی و آمار (۱)، کار با داده‌های آماری، صفحه‌های ۸۵ تا ۹۰)

۶۹- گزینهٔ «۱» *(سعید عزیزخانی)*

در نمودار دایره‌ای رابطهٔ بین درصد مساحت مربوط بـه یـک متغیـر (S) و زاویهٔ مرکزی مربوط به همان متغیر (α)، رابطهٔ زیر برقرار است. بـا فـرض اینکه $S=25$ باشد، مقدار α را به‌دست می‌آوریم:

$$\frac{S}{100}=\frac{\alpha}{360} \xrightarrow{S=25} \frac{25}{100}=\frac{\alpha}{360} \Rightarrow \alpha=90^\circ$$

(ریاضی و آمار (۱)، نمایش داده‌ها، صفحه‌های ۱۰۰ تا ۱۰۲)

۷۰- گزینهٔ «۳» *(گلناز بینقی)*

داده‌های نمودار برحسب درصد است، پس مقدار متغیری A تا E را به‌دست می‌آوریم:

مقدار A: $\frac{60}{100}=\frac{x}{12} \Rightarrow \frac{60\times12}{100}=7/2$

مقدار B: $\frac{82}{100}=\frac{x}{50} \Rightarrow \frac{82\times50}{100}=41$

مقدار C: $\frac{25}{100}=\frac{x}{8} \Rightarrow \frac{25\times8}{100}=2$

مقدار D: $\frac{80}{100}=\frac{x}{11} \Rightarrow \frac{80\times11}{100}=8/8$

مقدار E: $\frac{30}{100}=\frac{x}{10} \Rightarrow \frac{30\times10}{100}=3$

$$\text{میانگین کل}=\frac{7/2+41+2+8/8+3}{5}=12/4$$

(ریاضی و آمار (۱)، نمایش داده‌ها، صفحه‌های ۱۱۳ تا ۱۱۷)

https://konkur.info

علوم و فنون ادبی (۱)

۷۱- گزینهٔ «۲» *(محمدحسین یگانه)*

شعر تعلیمی (حکمـی و انـدرزی) در ایـن دوره بـه‌وجـود آمـد، امـا در دورهٔ سلجوقیان به پختگی رسید. گزینه‌های دیگر کاملاً صحیح هستند.

(علوم و فنون ادبی (۱)، سبک‌شناسی، صفحهٔ ۴۳)

۷۲- گزینهٔ «۲» *(کتاب آبی پیمانه‌ای)*

موارد نادرست:

- کلیله و دمنه: ابوالمعالی نصرالله منشی
- چهارمقاله: نظامی عروضی
- مرزبان‌نامه: سعدالدّین وراوینی

(علوم و فنون ادبی (۱)، تاریخ ادبیات، ترکیبی)

۷۳- گزینهٔ «۳» *(کتاب آبی پیمانه‌ای)*

در بیت گزینهٔ «۳» تلفظ کلمات با شکل امروزی آن تفاوت ندارد.

تشریح سایر گزینه‌ها:

گزینهٔ «۱»: در این بیت واژگان ساده و فارسی به کار رفته است.

گزینهٔ «۲»: کاربرد حروف «به» و «اندر» برای کلمهٔ «رنج»

گزینهٔ «۴»: کلمهٔ «خستو» در معنی «معترف» از واژگان کهن است.

(علوم و فنون ادبی (۱)، سبک‌شناسی، صفحه‌های ۱۴ و ۱۵)

۷۴- گزینهٔ «۳» *(سیدعلیرضا احمدی)*

جناس در بیت «الف»: «تن» و «من»

در بیت «ب»، تشخیص دیده نمی‌شود. معنای بیت: چه خوش اسـت زمـانی که در کنارت باشم. تا کی به قبا و پیراهنت (که همواره در کنـارت هسـتند) رشک ببرم و حسادت کنم؟!

در بیـت «ج»، سـجع مشـهود نیسـت. در مصـراع دوم واژهٔ «جـدا» تکـرار شده‌است.

(علوم و فنون ادبی، بیان و بدیع، ترکیبی)

۷۵- گزینهٔ «۱» *(شیوا نظری)*

الف) جامه قبا کردن کنایه از بی‌قراری است.

ب) جناس ناقص حرکتی: تُرک و تَرک

ج) جناس تام بین «دوش» اول (دیشب) و «دوش» دوم (کتف)

د) «آتش پنهانی» استعاره از عشق

(علوم و فنون ادبی، بیان و بدیع، ترکیبی)

۷۶- گزینهٔ «۳» *(شیوا نظری)*

بیت دارای ترصیع است. (فاقد موازنه) / فاقد استعاره

تشریح سایر گزینه‌ها:

گزینهٔ «۱»: بیت، دارای موازنه است. / «عجز فلک» و «عقد جهـان»: اضـافهٔ استعاری

گزینهٔ «۲»: دارای موازنه و استعارهٔ مصرحه (سنبل) است.

گزینهٔ «۴»: بیت دارای موازنه است. / «شیفته‌شدن عقل»: استعارهٔ مکنیه

(علوم و فنون ادبی، بیان و بدیع، ترکیبی)

۷۷- گزینهٔ «۳» *(کتاب آبی پیمانه‌ای)*

تشریح سایر گزینه‌ها:

گزینهٔ «۱»: تقطیع درست مصراع: سر / مَس / ت / کَ / سی / با / شد / کو / خُد / خَ / بَ / رَش / نَبـ / وَد

گزینهٔ «۲»: تقطیع درست مصراع: با / زینْ / دِ / لِ / دیـ / وا / نِ / زَن / جیـ / ر / هَـ / می / بُر / رَد

گزینهٔ «۴»: تقطیع درست مصراع: چُن / تیـ / ر / هَـ / می / پَر / رَد / اَز / قُو / سِ / تَـ / نَم / جا / نَم

(علوم و فنون ادبی (۱)، موسیقی شعر، صفحه‌های ۴۷ تا ۴۹)

۷۸- گزینهٔ «۳» *(یاسین مهدیان)*

«ی»: حرف الحاقی (پس قافیـه مطـابق تبصـرهٔ «۱» مـی‌باشـد). / «ـَـ م»: حروف اصلی (پس قافیه مطابق قاعدهٔ «۲» می‌باشد).

تشریح سایر گزینه‌ها:

گزینهٔ «۱»: فاقد حرف الحاقی [«ه» چـون ملفـوظ اسـت، الحـاقی بـه‌شـمار نمی‌آید.] (پس قافیه مطابق تبصـرهٔ «۱» نیسـت). / «ـِـ ه»: حـروف اصـلی (پس قافیه مطابق قاعدهٔ «۲» می‌باشد).

گزینهٔ «۲»: «ی»: حرف الحاقی (پس قافیه مطابق تبصرهٔ «۱» مـی‌باشـد). / مصوّت بلند «و»: حرف اصلی (پس قافیه مطابق قاعدهٔ «۱» می‌باشد).

گزینهٔ «۴»: فاقد حرف الحاقی (پـس قافیـه مطـابق تبصـرهٔ «۱» نیسـت). / «ان»: حروف اصلی (پس قافیه مطابق قاعدهٔ «۲» می‌باشد).

(علوم و فنون ادبی (۱)، قافیه، صفحه‌های ۸۹ تا ۹۱)

۷۹- گزینهٔ «۳» *(محسن اصغری)*

مفهوم مشترک بیت صورت سؤال و ابیات مرتبط:

لزوم توجّه به باطن و پرهیز از ظاهر (ترجیح باطن بر ظاهر)

مفهوم بیت گزینهٔ «۳»: از ظاهر و صورت، می‌توان معنی و باطن را دریافت.

(علوم و فنون ادبی (۱)، مفهوم، صفحهٔ ۵۰)

۸۰- گزینهٔ «۳» *(یاسین مهدیان)*

صائب در این بیت معتقد است که رزق و روزی هر فرد در قسمت و تقدیر او مشخص شده است و تلاش بـرای کسـب رزق و روزی امـری بیهـوده اسـت (جبرگرایی). این مفهوم در متن صورت سؤال دیده نمی‌شود.

تشریح سایر گزینه‌ها:

گزینهٔ «۱»: مفهوم بیت «طمع‌داشتن و زیـاده‌خـواهی» اسـت کـه در مـتن صورت سؤال زیاده‌خواهی و طمع زغن دربارهٔ تعـداد مـاهی‌هـا بـه او آسـیب رساند.

گزینهٔ «۲»: شاعر می‌گوید در پشت پردهٔ چیزهایی که لذّت‌بخش هسـتند و درعین‌حال آسان به دست می‌آیند، حتماً مکر و فریبی نهفتـه اسـت کـه در متن صورت سؤال نیز در پشت پردهٔ وعدهٔ لـذّت‌بخـش مـاهی فریـب وجـود داشت.

گزینهٔ «۴»: مفهوم بیت «توصیه به اغتنام فرصت و استفاده از موقعیـت‌هـا» می‌باشد که در متن صورت سؤال زغن فرصت اولیّه را غنیمت ندانست و اگر از آن به‌موقع استفاده می‌کرد، به‌قول بیت، «عاقل» نامیده می‌شد.

(علوم و فنون ادبی (۱)، مفهوم، صفحهٔ ۱۰۴)

https://konkur.info

جامعه‌شناسی (۱)

۸۱- گزینهٔ «۱» *(آزاده میرزایی)*

تشریح تمامی عبارت‌ها:

الف) پیامد غیرارادی ورزش کردن، تندرستی است و پیامد ارادی وابسته به ارادهٔ کنشگر، ورزشکار حرفه‌ای شدن است.

ب) پیامد ارادی وابسته به ارادهٔ دیگری در رعایت حیا، مورد اعتماد بودن است.

پ) پیامد ارادی وابسته به ارادهٔ کنشگر در سیگار کشیدن، معتاد شدن به آن است.

(جامعه‌شناسی (۱)، زندگی اجتماعی، صفحهٔ ۸)

۸۲- گزینهٔ «۳» *(فاطمه صفری)*

بررسی سایر گزینه‌ها:

گزینهٔ «۱»: درست ـ درست ـ نادرست (پدیده‌های اجتماعی درون جهان اجتماعی و متعلق به آن هستند.)

گزینهٔ «۲»: نادرست (سایر پدیده‌های اجتماعی، آثار و پیامدهای کنش اجتماعی می‌باشند.) ـ درست ـ درست.

گزینهٔ «۴»: درست ـ درست ـ نادرست (همهٔ پدیده‌های اجتماعی، بُعد محسوس و عینی ندارند.)

(جامعه‌شناسی (۱)، زندگی اجتماعی، صفحه‌های ۱۳، ۱۴ و ۳۰)

۸۳- گزینهٔ «۳» *(فاطمه صفری)*

برگزاری مراسم جشن تکلیف در مدارس: جامعه‌پذیری

چگونگی شکل‌گیری و تداوم هویت اجتماعی: بازتولید هویت جهان اجتماعی

ـ طریقهٔ نمود انتظارات جامعه در حقوق و تکالیف: الگوهای عمل (هنجارها)

ـ انجام توسط سازمان‌ها و مؤسسات اجتماعی: شیوهٔ رسمی پاداش و مجازات

(جامعه‌شناسی (۱)، هویت، صفحه‌های ۷۵، ۷۸ و ۷۹)

۸۴- گزینهٔ «۳» *(فروغ نجمی تیموریان)*

یک جهان اجتماعی واحد، تحولات و صورت‌های مختلفی را درون خود می‌پذیرد و تفاوت‌هایی که به عقاید، ارزش‌ها و آرمان‌ها مربوط می‌شود، از نوع تفاوت‌های میان جهان‌های اجتماعی مختلف است.

تشریح گزینه‌های دیگر:

گزینهٔ «۱»: تفاوت‌هایی که در لایه‌های سطحی جهان اجتماعی رخ می‌دهد، از نوع تفاوت‌های میان جهان‌های اجتماعی مختلف نیست.

گزینهٔ «۲»: اگر جمعیت یک جامعه کم یا زیاد شود یا اقتصاد آن رشد یا افول کند، این تفاوت‌ها به معنای ظهور جهان اجتماعی جدید نیست، بلکه این تغییرات درون یک جهان اجتماعی واحد رخ می‌دهد.

گزینهٔ «۴»: تفاوت‌های مربوط به لایه‌های سطحی جهان اجتماعی (هنجارها و نمادها) از نوع تفاوت‌های میان جهان‌های اجتماعی مختلف نیست.

(جامعه‌شناسی (۱)، زندگی اجتماعی، صفحه‌های ۳۶ و ۳۷)

۸۵- گزینهٔ «۴» *(کتاب آبی پیمانه‌ای)*

ـ کنش حسابگرانهٔ معطوف به دنیا عرصه را بر سایر کنش‌ها تنگ می‌کند.

ـ گسترش دانش وسایل و ابزار به معنای توسعهٔ عقلانیت ابزاری است.

ـ تقدس‌زدایی به این معناست که جهانی که ما در آن زندگی می‌کنیم از مواد و موجودات خامی ساخته شده است که همه در اختیار و کنترل بشرند، به وسیلهٔ او به‌کار می‌روند، دگرگون می‌شوند و به مصرف می‌رسند و دیگر هیچ‌گونه راز و رمز و قداستی ندارند. عناصر مقدس از این جهان طرد می‌شوند.

(جامعه‌شناسی (۱)، زندگی اجتماعی، صفحه‌های ۴۸ و ۴۹)

۸۶- گزینهٔ «۳» *(ریحانه امینی)*

تشریح موارد نادرست:

ـ علوم اجتماعی، اگر علم را به معنای تجربی آن محدود نکند، می‌تواند دربارهٔ حق یا باطل بودن واقعیت‌ها و آرمان‌های جهان‌های اجتماعی داوری کند.

ـ علوم تجربی توان داوری دربارهٔ فنون و روش‌های اجرایی را دارند. مثلاً درست یا نادرست بودن شیوهٔ مداوای بیماران را می‌توان با روش‌های تجربی شناخت.

(جامعه‌شناسی (۱)، زندگی اجتماعی، صفحه‌های ۵۲ تا ۵۵)

۸۷- گزینهٔ «۱» *(امیرحسین کاروین)*

محل سکونت: ثابت نیست و ممکن است شخصی محل زندگی خود را تغییر دهد.

شغل: اکتسابی و اجتماعی است.

چهرهٔ زیبا یا زشت انتسابی، فردی و متغیر است، اما امکان تغییر دارد (عمل‌های زیبایی).

دین و مذهب، فردی و متغیر است.

(جامعه‌شناسی (۱)، هویت، صفحهٔ ۶۴)

https://konkur.info

۸۸- گزینهٔ «۱» *(کتاب آبی پیمانه‌ای)*

ـ علل درونی تحولات فرهنگی می‌تواند به کاستی‌ها و بن‌بست‌هایی که در هویت خود فرهنگ وجود دارد بازگردد؛ مانند عدم وجود دلایل کافی برای توجیه عقاید.

ـ اگر شیوهٔ زندگی ناسازگار با عقاید و ارزش‌های اجتماعی یک فرهنگ تداوم پیدا کند، تعارض عقاید و ارزش‌ها با رفتارها و هنجارها می‌تواند به تزلزل فرهنگی منجر شود. مثل رخت بربستن آداب مربوط به تقدس خورشید (رفتارها و هنجارها) در جامعه‌ای که به تقدس خورشید اعتقاد دارد (عقاید و ارزش‌ها).

ـ بحران هویت در جایی به‌وجود می‌آید که جامعه، توان محافظت و دفاع از عقاید و ارزش‌های اجتماعی خود را نداشته باشد؛ مثل ناتوانی در حفظ عقیدهٔ مقدس بودن خورشید.

ـ بحران هویت می‌تواند به دگرگونی و تحول هویت فرهنگی، منجر شود؛ مثل تحول عقاید جامعه (نتیجهٔ بحران هویت).

(جامعه‌شناسی (۱)، هویت، صفحه‌های ۹۱ و ۹۲)

۸۹- گزینهٔ «۲» *(حبیبه محبی)*

الف) ایرانیان پس از آشنایی با اسلام، عناصر مشرکانه و اساطیری هویت خود را کنار گذاشتند و به تفسیری توحیدی از هویت خویش دست یافتند.

ب) حیات معنوی اسلام، افق‌های جدیدی را به روی اندیشمندان جهان غرب گسترده است.

ج) زبان فارسی به‌دلیل مشارکت فعال ایرانیان در حیات فکری جهان اسلام، از محدودهٔ زبان سیاسی مشترک اقوام ایرانی فراتر رفت.

(جامعه‌شناسی (۱)، هویت، صفحه‌های ۱۰۴ و ۱۰۸)

۹۰- گزینهٔ «۱» *(فاطمه صفری)*

تشریح موارد نادرست:

الف) اگر نظام سیاسی به دلایل داخلی و یا تحت تأثیر و فشار عوامل خارجی، از اصول و ارزش‌های فرهنگی خود عدول کند، نظام فرهنگی اقتدار نظام سیاسی را کاهش می‌دهد.

د) دولت بزرگی از طریق اقتصاد وابسته به نفت به‌وجود می‌آید که می‌کوشد رفاه اقتصادی را به مدد نفت و نه رواج کسب و کار، افزایش دهد و حتی هزینه‌های آموزش و بهداشت را که در بیشتر نقاط دنیا از محل مالیات‌ها پرداخت می‌شود به کمک درآمدهای نفتی تأمین کند.

(جامعه‌شناسی (۱)، هویت، صفحه‌های ۱۲۰، ۱۲۲، ۱۲۸ و ۱۳۲)

عربی زبان قرآن (۱)

۹۱- گزینهٔ «۲» *(امیرحسین شکوری)*

«مقبرتا حافظ و سعدیّ الجَمیلتان»: آرامگاه‌های زیبای حافظ و سعدی («الجمیلتان» صفت «مقبرتا» است که در اصل، «مقبرتان» بوده و به دلیل مضاف شدن، «ن» آن حذف شده است) (رد گزینهٔ ۱) / «احدی المقاصد السیّاحیّة»: یکی از مقصدهای گردشگری (رد گزینه‌های ۳ و ۴) / «قد سجّلتهما»: آن‌ها را ثبت کرده است (رد گزینه‌های ۱ و ۳) (ضمیر «هما» در گزینهٔ «۳»، ترجمه نشده است)

(ترجمه)

۹۲- گزینهٔ «۲» *(کتاب آبی پیمانه‌ای)*

«عندما نَنظُرُ»: زمانی که می‌نگریم (نگاه می‌کنیم) / «إلی الشمس الّتی»: به خورشیدی که (رد سایر گزینه‌ها) / «جَذوتُها مُستعِرةٌ»: پارهٔ آتش آن فروزان است (رد سایر گزینه‌ها) / «نَفهَمُ»: می‌فهمیم/ «أنّ اللهَ»: که خدا (رد گزینهٔ ۳) / «أوجَدَها»: آن را پدید آورد / «فی الجوّ»: در فضا

(ترجمه)

۹۳- گزینهٔ «۲» *(آیدین مصطفی‌زاده)*

جابه‌جایی در ترجمه صورت گرفته است که باعث ایراد در ترجمه شده است (اضافه شدنِ «به آن» در ترجمهٔ عبارت). «حتماً» نیز معادلی در عبارت عربی داده شده ندارد.

ترجمهٔ صحیح عبارت: مردم باید به قرآن گوش دهند زمانی که خوانده می‌شود!

(ترجمه)

۹۴- گزینهٔ «۳» *(پیروز وجان - گنبد)*

«سال قبل»: فی العام الماضی، فی السّنة الماضیة / «سی و چهار دانش‌آموز درس می‌خواندند»: أربعة و ثلاثون ... کانوا یدرسونَ، کان أربعة و ثلاثون ... یدرسونَ، کانت أربع و ثلاثون ... یدرسن، أربع و ثلاثون ... کنّ یدرسنَ (رد گزینه‌های ۱ و ۴) / «در کلاس دهم»: فی الصّفّ العاشر (رد گزینهٔ ۲) / «در مدرسهٔ ما»: فی مدرستنا

(ترجمه)

ترجمهٔ متن درک مطلب:

زندگی پر از خیر و شر است، و زیبا و زشت، و مشکلات یکی از اجزای زندگی هستند، گاهی بر زندگی انسان مشکلاتی می‌گذرند که در نوع، سختی یا پیچیدگی‌شان متفاوت‌اند و چاره‌ای نیست از رهاشدن از آن‌ها برای این‌که زندگی به حالت طبیعی برگردد. حلّ مشکلات هدفی است که انسان برای رهایی از سختی‌ها برای آن تلاش می‌کند و بر هر فردی واجب است که چگونگی حلّ مشکلات را بیاموزد. در ابتدا باید مشکل را تشخیص داد و با آن آشنا شد، و اطّلاعات در مورد آن جمع کرد، بعد از جمع‌آوری اطّلاعات، تحلیل آن و دیدن و شناختن دلایل آن انجام می‌شود، پس از آن راه‌حل‌های ممکن قرار داده می‌شود، و ترجیح داده می‌شود که (راه‌حل‌ها) غیرپیچیده و قابل انطباق باشند، و باید بدانیم که هرچقدر فکرهای بیشتری وجود داشته باشد، راه‌حل‌ها بهتر هستند. پس از قراردادن راه‌حل‌ها، راه‌حل بهتر را برای اجرا انتخاب می‌کنیم، در این مرحله باید راه‌حل‌ها را با بررسی نتایج و مضرّات وابسته بدان‌ها ارزیابی نمود. (در این مرحله ... ارزیابی راه‌حل‌ها با ..... واجب است)

https://konkur.info

۹۵- گزینهٔ «۳» *(سید محمدعلی مرتضوی)*

ما به فکرهای زیادی احتیاج داریم ....: تا بتوانیم بهتـرین راه‌حـل‌هـا را بـرای مشکلاتمان قرار دهیم! (درست).

تشریح سایر گزینه‌ها:

گزینهٔ «۱»: ترجمهٔ عبارت: تا راه‌حل‌های بیشتری در سختی‌ها ارائه کنیم!

گزینهٔ «۲»: ترجمهٔ عبارت: زیرا ما چگونگی حلّ مشکلات را از دیگران می‌آموزیم!

گزینهٔ «۴»: ترجمهٔ عبارت: زیرا افکار جدید مشکلات پیچیدهٔ زندگی را آسان می‌کنند!

(درک مطلب)

۹۶- گزینهٔ «۲» *(سید محمدعلی مرتضوی)*

انسان عاقل راه‌حلی برای مشکل انتخاب می‌کند پس از تجربـهٔ راه‌حـل‌هـای دیگر! (نادرست).

تشریح سایر گزینه‌ها:

گزینهٔ «۱»: ترجمهٔ عبارت: ما باید قبل از هر کار دیگری، مشکل خود را بشناسیم!

گزینهٔ «۳»: ترجمهٔ عبارت: راه‌حل‌های ساده از بهترین راه‌حل‌هـا بـرای حـلّ مشکلات زندگی هستند!

گزینهٔ «۴»: ترجمهٔ عبارت: هیچ زنـدگی‌ای خـالی از مشـکلات نیسـت پـس چاره‌ای نیست از رویارویی با آن‌ها با قدرت و شجاعت!

(درک مطلب)

۹۷- گزینهٔ «۳» *(سید محمدعلی مرتضوی)*

صورت سؤال، مراحل حلّ مشکل را به ترتیب خواسته است.

گزینهٔ «۳»: تشخیص مشکل، تحلیل دلایل آن، ارائـهٔ راه‌حـل‌هـای مختلـف، انتخاب راه‌حل برتر

تشریح سایر گزینه‌ها:

گزینهٔ «۱»: ترجمه: جمع‌آوری اطّلاعات در مورد مشکل، اجرای راه‌حل برتر، بررسی نتایج آن!

گزینهٔ «۲»: ترجمه: تحلیـل مشـکل، تشـخیص آن، قـراردادن راه‌حـل‌هـای مختلف، اجرای راه‌حل برتر!

گزینهٔ «۴»: ترجمه: شـناخت مشـکل، جمـع‌آوری اطّلاعـات، بررسـی نتـایج راه‌حل‌ها، انتخاب راه‌حل برتر!

(درک مطلب)

۹۸- گزینهٔ «۴» *(حمیدرضا قائدامینی - اصفهان)*

در این گزینه، کلمات «إساءَة: بدی کردن» و «إحسان: نیکی کردن» بـا هـم متضاد هستند.

نکات مهم درسی:

به تفاوت معنایی کلمات مشابه بسیار دقّت کنید:

«اَلعَدوّ: دشمن»، «اَلعَداوَة: دشمنی»

تشریح گزینه‌های دیگر:

گزینهٔ «۱»: «وَلیّ: دوست» با «العَداوَة: دشمنی» متضاد نیست.

گزینهٔ «۲»: «التّفرَقَة: پراکنده کردن» با «اِجتِماع: جمع شدن» متضاد نیست.

گزینهٔ «۳»: «یُصدّق: باور می‌کند» با «یَکذبُ: دروغ می‌گوید» متضاد نیست.

(واژگان)

۹۹- گزینهٔ «۱» *(اسماعیل علیپور)*

نکته: هر فعل، نشان‌دهندهٔ یک جملهٔ فعلیه است.

«ینامُ»، «یسکنُ» و «نستفیدُ» در سایر گزینه‌ها، فعل هستند و جمله فعلیّـه محسوب می‌شوند، اما در گزینهٔ «۱»، فقط یـک جملـه اسـمیه وجـود دارد. دقت شود که «تَشَرُّفنا» یعنی «مشرّف شدنِ ما» مصدر است و فعل نیست.

(انواع جملات)

۱۰۰- گزینهٔ «۱» *(سید محمدعلی مرتضوی)*

در جملهٔ مجهول، «طعام» نائب فاعل است و باید مرفوع باشد، «لذیذ» نیز صفت آن است و به تبعیّت از آن مرفوع می‌شود؛ بنابراین «طعامٌ لذیذٌ» صحیح است.

(انواع جملات)

منطق

۱۰۱- گزینهٔ «۴» *(علیرضا نصیری)*

یک پزشک و به طور کلی، علم پزشکی، ابتدائاً قوانین حاکم بر بدن و جسـم انسان را بیان می‌کند و سپس بیماری‌های مختلـف را دسـته‌بنـدی کـرده و برای هرکدام درمان خاصی در نظر می‌گیرد. یک پزشک همچنین روش‌های جلوگیری از ابتلا به بیماری‌هایی که ممکن است تنوع بی‌شماری نیز داشـته باشند را نیز نشان می‌دهد. منطق و منطق‌دانان نیز چنین هستند؛ ایشان بـا بیان قواعد حاکم بر ذهن و دسته‌بنـدی مغالطـات، روش‌هـای جلـوگیری از افتادن در دام مغالطات را تدوین می‌کنند. البته این به معنی ریشه‌کن کردن مغالطات نیست، چون ذهـن انسـان همـواره در معـرض لغـزش قـرار دارد و همواره ممکن است که خطایی از آن سر بزند.

(منطق، منطق، ترازوی اندیشه، صفحهٔ ۴)

۱۰۲- گزینهٔ «۳» *(علیرضا نصیری)*

دلیل ایجاد ابهام در گزینهٔ «۳» وجود ابهام در مرجـع ضـمیر اسـت. مرجـعِ ضمیر «او» در عبارتِ «توپ از او گذر کرد.» معلوم نیست و مشخص نیسـت که به دروازه‌بان بر می‌گردد یا مهاجم حریف.

بررسی سایر گزینه‌ها:

گزینهٔ «۱»: کلمهٔ «ساعت» در این گزینه دو معنا می‌تواند داشته باشـد کـه یکی از معانی دلالت مطابقی بر لفظ «ساعت» دارد و دیگری دلالت التزامی. این دو معنی عبارت‌اند از «وسیله‌ای که زمان را نشان می‌دهد.» و «زمان».

گزینهٔ «۲»: «شلوغ بودن سر» به معنای زیاد بودن مشغله‌های افراد است، اما ایـن فـرد دلالـت دیگـری را از آن مـدنظر داشـته اسـت و در کاربردهـا و دلالت‌های مختلف الفاظ به خطا رفته است.

گزینهٔ «۴»: «چرخش بچرخد» کنایه از پُرروزی و خوش‌یمن بودن چیزی اسـت که دلالت التزامی دارد، اما شنونده دلالت مطابقی آن را متوجه شده است.

(منطق، لفظ و معنا، صفحه‌های ۱۳ تا ۱۸)

۱۰۳- گزینهٔ «۱» *(فرهاد قاسمی‌نژاد)*

«امام رضا» و «ضامن آهو» هر دو تـک مصـداقی هسـتند و اشـاره بـه یـک مصداق دارند اما مفهوم امام‌رضا جزئی و مفهوم ضامن آهو کلی می‌باشد پس وحدت مصداقی و اختلاف مفهومی دارند.

(منطق، مفهوم و مصداق، صفحه‌های ۲۰ و ۲۱)

https://konkur.info

۱۰۴- گزینهٔ «۴» *(فرهاد قاسمی‌نژاد)*

در هر دو رابطه مفهوم مجهول و تعریف عموم و خصوص من وجه است، پس جامع و مانع نیست. چرا که هر یک مصادیقی دارنـد کـه در دیگـری وجـود ندارد.

(منطق، ترکیبی، صفحه‌های ۲۲، ۲۳، ۳۴ و ۳۵)

۱۰۵- گزینهٔ «۳» *(محمد آقاصالح)*

استقرای تمثیلی همچون استدلال استقرای تعمیمی از نظر قوت و ضعف در سطوح مختلفی قرار دارد که میزان مشابهت دو مورد سبب میزان این قـوت یا ضعف است.

بررسی سایر گزینه‌ها:

گزینهٔ «۱»: در تمثیل حکم یک مورد جزئی را (که از قبل به‌دست آمده) بـه مورد جزئی دیگر تعمیم می‌دهیم نه اینکه از دیدن چند مـورد جزئـی، یـک حکم کلی به‌دست بیاوریم.

گزینهٔ «۲»: در هیچ‌یک از انـواع اسـتقراء، نتیجـه ضـرورتاً قطعـی و یقینـی حاصل نمی‌شود.

گزینهٔ «۴»: تخمین مربوط به استقرای تعمیمی است.

(منطق، اقسام استدلال استقرایی، صفحه‌های ۴۲ و ۴۳)

۱۰۶- گزینهٔ «۱» *(فیروز نژادنجف - تبریز)*

اگر جمله‌ای داخل گیومـه قـرارداده شـود و بـه آن چیـزی نسـبت داده شـود شخصیه است: گزینهٔ «۱»، به معنای این است که این جمله یک تصدیق است.

بررسی سایر گزینه‌ها:

گزینهٔ «۲»: محصوره است و موجبهٔ جزئیه.

گزینهٔ «۳»: فردایی روشن به معنای آینده و در عـین حـال محمـول اسـت. اصل جمله این است: در انتظار کشور فردایی روشن است. در انتظـار کشـور کلی بوده و قضیهٔ شخصیه نمی‌باشد.

گزینهٔ «۴»: محصوره است. یعنی هیچ کس قبول نشد.

(منطق، قضیهٔ عملی، صفحه‌های ۵۸ و ۵۹)

۱۰۷- گزینهٔ «۱» *(موسی سپاهی - سراوان)*

در ابتدا متداخل قضیه «هر الف ب است» را به‌دست می‌آوریم که مـی‌شـود «بعضی الف ب است» سپس متناقض «بعضـی الـف ب اسـت» را بـه‌دسـت می‌آوریم که می‌شود «هیچ الف ب نیست» و متضاد «هیچ الـف ب نیسـت» هم می‌شود «هر الف ب است».

اگر قضیه کلی صادق باشد متداخل آن که جزئی می‌باشد نیز صادق است.

(منطق، احکام قضایا، صفحه‌های ۶۳ تا ۶۶)

۱۰۸- گزینهٔ «۳» *(حسین آفوندی راهنماچی)*

قضیهٔ موجبهٔ جزئیه به دلیل منفی بودن موضوع و محمولش نیاز به بررسـی شرط سوم اعتبار قیاس نـدارد و اگـر قیـاس شـرایط دیگـر را دارا باشـد، در نتیجه معتبر است.

(منطق، قیاس اقترانی، صفحه‌های ۷۷ تا ۷۹)

۱۰۹- گزینهٔ «۴» *(احمد منصوری)*

در قضایای منفصل حقیقی هر دو بخش قضیه امکـان نـدارد کـه همزمـان صادق و همزمان کاذب باشد «به عبارتی اجتماع و ارتفـاع نقیضـین محـال است» پس اگر طرفی صادق باشد طرف دیگر کاذب است و بالعکس.

در قضیهٔ صورت سؤال هم اگر طرف اول کاذب باشد **(C)** پس طرف دیگر صادق است. **(B)**

(منطق، قضیه شرطی و قیاس استثنایی، صفحه‌های ۸۷، ۹۲ و ۹۳)

۱۱۰- گزینهٔ «۴» *(محمد رضایی‌بقا)*

مغالطهٔ تله‌گذاری زمانی رخ می‌دهد که بدون دلیل به طرفداران یک نظریه، صفات نیک نسبت دهیم. مثلاً نسبت دادن صفات صـبر و فهـیم بـودن بـه کسی که دست از ایمان به خدا برندارد، مغالطهٔ تله‌گذاری است.

دقت کنید که گزینهٔ «۱» مغالطهٔ مسموم کردن چاه را می‌رساند. زمانی که گفته می‌شود ظاهر فرد جالب نیسـت و بـا همـین سـعی در نسـبت دادن ویژگی منفی داریم، دچار مغالطه شده‌ایم.

(منطق، سنجشگری در تفکر، صفحه‌های ۱۰۸ و ۱۰۹)

اقتصاد

۱۱۱- گزینهٔ «۳» *(سارا شریفی)*

الف) صحیح است.

ب) غلط است؛ این موضـوع کـه کارآفرینـان موفـق «مطمـئن و دلگـرم بـه موفقیت اقتصادی هستند»، اشاره به ویژگی خوش‌بین بودن آن‌ها دارد.

ج) غلط است؛ اگر درآمدهای به‌دست آمده از هزینه‌های تولید کمتـر باشـد، کسب‌وکار شما زیان کرده است.

د) غلط است؛ مسئولیت محدود برای سهامداران (ضرر و بـدهی سـهامداران محدود به میزان سهام) از مزایای ایجاد یک شرکت سهامی است.

هـ) صحیح است.

و) صحیح است.

(اقتصاد، ترکیبی، صفحه‌های ۴، ۶، ۸، ۹، ۱۵، ۱۸ و ۱۹)

۱۱۲- گزینهٔ «۱» *(کنکور تیرماه ۱۴۰۲)*

۱۲×(ارزش سرمایهٔ فیزیکی × $\frac{۱}{۸}$) = هزینهٔ خرید سالانهٔ مواد اولیه

$= \frac{۱}{۸} \times ۸۰۰ \times ۱۲ = ۱۲۰۰$ میلیون تومان

۴×۱۰×۱۲ = ۴۸۰ میلیون تومان = دستمزد سالانهٔ مجموع کارگران

۱۲×(دستمزد کارگران در سال × $\frac{۲۵}{۱۰۰}$) = هزینهٔ آب، برق، گاز و اجارهٔ سالانه

$= \frac{۲۵}{۱۰۰} \times ۴۸۰ \times ۱۲ = ۱۴۴۰$ میلیون تومان

۸۰۰ میلیون تومان = سرمایهٔ فیزیکی

۱۲×۶۰۰,۰۰۰×۱۵۰۰ = درآمد سالانهٔ حاصل از فروش محصولات

۱۰۸۰۰ میلیون تومان = ۱۰,۸۰۰,۰۰۰,۰۰۰ تومان =

https://konkur.info

میلیون تومان ۲۴۰ = ۲۰×۱۲ = هزینهٔ فرصت سالانه

مجموع هزینه‌های کارگاه تولید کفش با احتساب هزینهٔ فرصت

میلیون تومان ۴۱۶۰ = ۲۴۰ + ۸۰۰ + ۱۴۴۰ + ۴۸۰ + ۱۲۰۰ =

چون میزان درآمد از هزینه‌ها بیشتر است، تولیدکننده از فعالیت خود سود برده است.

مجموع هزینه‌های تولید (هزینه‌های مستقیم و هزینهٔ فرصت) − درآمد = سود واقعی

تومان ۶,۶۴۰,۰۰۰,۰۰۰ = میلیون تومان ۶۶۴۰ = ۴۱۶۰ − ۱۰۸۰۰ =

(اقتصاد، ترکیبی، صفحه‌های ۸، ۹، ۲۵، ۲۶ و ۳۳)

۱۱۳- گزینهٔ «۳» *(کتاب آبی پیمانه‌ای)*

الف) هر نقطه بر روی نمودار خط بودجه، نشان‌دهندهٔ مقدار کالای **A** و **B** است که فرد می‌تواند خریداری کند. به عنوان مثال در نقطهٔ «الف» می‌توان **۴** واحد کالای **B** و **۲** واحد کالای **A** خرید، در نتیجه خواهیم داشت:

درآمد فرد = (۴×۲۶۰,۰۰۰) + (۲×۱۳۰,۰۰۰)

دلار ۱,۰۴۰,۰۰۰ + ۲۶۰,۰۰۰ = ۱,۳۰۰,۰۰۰ =

ب) با توجه به نمودار، اگر فرد تمام بودجهٔ خود را به خرید کالای **B** اختصاص دهد، می‌تواند **۵** واحد از این کالا را خریداری کند.

پ) در نقطهٔ (الف) می‌توان **۴** واحد کالای **B** و **۲** واحد کالای **A** خرید و در نقطهٔ (ب) می‌توان **۳** واحد کالای **B** و **۴** واحد از کالای **A** را خریداری کرد.

در نتیجه حرکت از نقطهٔ «ب» به نقطهٔ «الف» به معنای:

صرف‌نظر کردن از خرید **۲** واحد کالای **A** برای به‌دست آوردن **۱** واحد کالای **B** بیشتر است.

یا

هزینهٔ فرصت به‌دست آوردن **۱** واحد کالای **B** بیشتر برابر است با صرف‌نظر کردن از خرید **۲** واحد کالای **A** است.

(اقتصاد، اصول انتخاب درست، صفحهٔ ۲۸)

۱۱۴- گزینهٔ «۴» *(مهدی ضیائی)*

الف) پولی که شما در دست دارید و روی آن نوشته شده است ۵۰ هزار تومان، به این معنی نیست که این ورقهٔ کاغذ به خودی خود، ۵۰ هزار تومان می‌ارزد؛ بلکه به معنی سند یا رسیدی است که به شما امکان می‌دهد با آن معادل ۵۰ هزار تومان کالا یا خدمات دریافت کنید.

ب) بررسی قسمت «ب» در گزینه‌ها:

گزینهٔ «۱»: نادرست است؛ زیرا وقتی کسی سهام می‌خرد، دیگر نمی‌تواند هر وقت که خواست از مدیر کارخانه بخواهد که سرمایهٔ او را پس دهد، چون آن مقدار اندک پول او به بخشی از ابزارآلات کارخانه تبدیل شده و سرمایهٔ او قابل پس دادن نیست. اما هر وقت بخواهد به شراکت خود ادامه ندهد، می‌تواند برگه‌های سهام خود را به دیگری بفروشد و به پول مورد نیاز خود برسد.

گزینهٔ «۲»: نادرست است؛ وقتی که اوراق مشارکت (نه اوراق سهام) می‌خریم، پس از انقضای مدت سررسید آن، علاوه بر اصل پول (سرمایه)، سود آن را هم می‌گیریم.

گزینهٔ «۳»: درست است.

گزینهٔ «۴»: درست است.

(اقتصاد، ترکیبی، صفحه‌های ۹۷، ۱۵۶ تا ۱۵۸)

۱۱۵- گزینهٔ «۱» *(مهدی کاردان)*

- نقاطی که زیر منحنی مرز امکانات تولید قرار دارند، (مانند نقطهٔ «هـ») تولید در آن‌ها ناکاراست؛ زیرا اقتصاد از بیشترین منابعش استفاده نکرده است.
- در نقطهٔ (ب) میزان تولید شلوار برابر با ۴۰۰ عدد و میزان تولید پیراهن برابر با ۳۰۰ عدد است. حال برای تولید ۲۰۰ عدد پیراهن بیشتر باید در طول منحنی مرز امکانات تولید به سمت راست و پایین حرکت کنیم تا به نقطهٔ (ج) برسیم. در نقطهٔ (ج) میزان تولید شلوار برابر با ۲۰۰ عدد و میزان تولید پیراهن برابر با ۵۰۰ عدد است. در نتیجه هزینهٔ فرصت تولید **۲۰۰** عدد پیراهن بیشتر، چشم‌پوشی از تولید **۲۰۰** عدد شلوار است.
- نقاطی که خارج از منحنی مرز امکانات تولید قرار دارند (مانند نقطهٔ «و») جزء نقاط آرمانی و غیرقابل دستیابی‌اند؛ چراکه امکان دستیابی به این نقاط با توجه به امکانات موجود وجود ندارد.

(اقتصاد، مرز امکانات تولید، صفحه‌های ۳۶ تا ۴۰)

۱۱۶- گزینهٔ «۲» *(مهدی ضیائی)*

الف) مالیات بر ارزش‌افزوده با ایجاد شفافیت، فرار مالیاتی را کاهش می‌دهد و از مالیات‌ستانی مضاعف جلوگیری می‌کند.

عوارض گمرکی و خدماتی، تابع سیاست‌های کلان بازرگانی و شرایط اقتصادی کشورها هستند و به‌جز اینکه یکی از راه‌های درآمدزایی دولت‌ها هستند، معمولاً برای حمایت از صنایع داخلی نیز به کار گرفته می‌شوند.

ب) علاوه‌بر سوسیالیست‌ها، نظام مارکسیسم نیز بر مالکیت اشتراکی تأکید دارد. کارل مارکس، اقتصاددان، فیلسوف و جامعه‌شناس آلمانی‌تبار قرن نوزدهم، نقش اصلی را در ایجاد شرایط عادلانهٔ اقتصادی نه به دولت می‌دهد و نه به بازار. او معتقد است تنها طبقه‌ای که می‌تواند علیه فسادهای ساختاری سرمایه‌دارها قیام کند و اوضاع را به سوی نقطهٔ مطلوب تغییر دهد، طبقهٔ ستمدیدهٔ کارگران است.

ج) بررسی قسمت «ج» در گزینه‌ها:

گزینهٔ «۱»: درست است.

گزینهٔ «۲»: درست است.

گزینهٔ «۳»: نادرست است؛ چرا که شکل‌گیری قدرت‌های بزرگ در قارهٔ اروپا مصادف با دورهٔ پایانی حکومت صفویه بود.

گزینهٔ «۴»: نادرست است؛ چرا که ویژگی عمدهٔ دورهٔ پهلوی، جدا شدن اقتصاد ایران از ابعاد هویتی، فرهنگی، اجتماعی، تاریخی و دینی خود بود.

(اقتصاد، ترکیبی، صفحه‌های ۶۱ تا ۶۳، ۷۹، ۸۰، ۱۰۸ و ۱۰۹)

https://konkur.info

۱۱۷- گزینهٔ «۴» *(کتاب آبی پیمانه‌ای)*

الف)

= مالیات بر ارزش افزودهٔ جمع‌آوری شده توسط فروشنده در مرحلهٔ دوم

نرخ مالیات بر ارزش افزوده × قیمت کالا در مرحلهٔ دوم

$= ۳۶,۰۰۰ \times \frac{۱۵}{۱۰۰} = ۵,۴۰۰$ تومان

ب)

ارزش محصول در مرحلهٔ دوم − ارزش محصول در مرحلهٔ سوم = میزان ارزش‌افزوده در مرحلهٔ سوم

$۴۴,۰۰۰ - ۳۶,۰۰۰ = ۸,۰۰۰$ تومان = میزان ارزش‌افزوده در مرحلهٔ سوم

= مالیات بر ارزش افزودهٔ خالص جمع‌آوری شده در مرحلهٔ سوم

نرخ مالیات بر ارزش افزوده × میزان ارزش‌افزوده در مرحلهٔ سوم

$= ۸,۰۰۰ \times \frac{۱۵}{۱۰۰} = ۱,۲۰۰$ تومان

ج)

مجموع مالیات بر ارزش افزودهٔ جمع‌آوری شده

مالیات بر ارزش افزودهٔ جمع‌آوری شده توسط فروشنده در مرحلهٔ آخر =

$= ۷۲,۰۰۰ \times \frac{۱۵}{۱۰۰} = ۱۰,۸۰۰$ تومان

(اقتصاد، نقش دولت در اقتصاد چیست؟، صفحهٔ ۶۳)

۱۱۸- گزینهٔ «۲» *(سارا شریفی)*

الف) تنها قسمت «الف» در گزینهٔ «۲» نادرست است. در بازار کالاها و خدمات، خانوارها خریدار و بنگاه‌ها فروشنده‌اند. در حالی‌که در بازار عوامل تولید، خانوارها فروشنده و بنگاه‌ها خریدار هستند.

ب) کالاهای جانشین کالاهایی هستند که در استفاده یا مصرف جایگزین یکدیگر می‌شوند. زمانی که قیمت یک کالا افزایش می‌یابد، تقاضا برای آن کاهش و تقاضا برای کالای جانشین افزایش می‌یابد. برعکس زمانی که قیمت یک کالا کاهش می‌یابد، تقاضا برای آن افزایش و تقاضا برای کالای جانشین کاهش می‌یابد. کالاهای جانشین مانند: گوشت سفید و قرمز

ج) کالای پست به کالایی گفته می‌شود که با افزایش درآمد، تقاضا برای آن کاهش می‌یابد. (علت کاهش تقاضا این است که مصرف‌کنندگان با افزایش درآمدشان به جای مصرف آن کالا، روی به مصرف کالاهایی می‌آورند که کیفیت بالاتری داشته باشند.)

د) کشور انگلستان در سال ۱۷۰۱ قانون ممنوعیت واردات هر نوع پوشاک با ابریشم ایرانی یا هندی یا چینی را اعلام کرد.

هـ) در اواخر قرن هجدهم و اوایل قرن نوزدهم، کشورهای آلمان، اروپای شرقی و ایالات متحده، تعرفه‌های حمایتی متعددی بر کالاهای وارداتی وضع کردند. (در جهت تقویت و حمایت از صنایع داخلی خود)

(اقتصاد، ترکیبی، صفحه‌های ۴۶، ۴۷، ۴۹ و ۷۳)

۱۱۹- گزینهٔ «۴» *(مهدی کاردان)*

الف)

جمعیت ۱۵ سال و بالاتر − جمعیت کل = جمعیت کمتر از ۱۵ سال

$۸۵ - ۶۳ = ۲۲$ میلیون نفر = جمعیت کمتر از ۱۵ سال

جمعیت فعال − جمعیت ۱۵ سال و بالاتر = جمعیت غیرفعال

$۶۳ - ۴۰ = ۲۳$ میلیون نفر = جمعیت غیرفعال

جمعیت بیکار − جمعیت فعال = جمعیت شاغل

$۴۰ - ۱۲ = ۲۸$ میلیون نفر = جمعیت شاغل

ب)

$\frac{\text{جمعیت بیکار ۱۵ساله و بیشتر}}{\text{جمعیت فعال ۱۵ساله و بیشتر}} \times ۱۰۰ =$ نرخ بیکاری

$\frac{۱۲}{۴۰} \times ۱۰۰ = ۳۰$ درصد = نرخ بیکاری

پ) بیکاری دوره‌ای: بیکاری‌ای که هنگام رکود اقتصادی رخ می‌دهد. در دورهٔ رکود تولید کاهش می‌یابد و به همین دلیل شرکت‌ها استخدام خود را متوقف می‌کنند یا بخشی از نیروهای خود را بیکار می‌کنند.

(اقتصاد، رکود، بیکاری و فقر، صفحه‌های ۸۵ تا ۸۷)

۱۲۰- گزینهٔ «۱» *(سارا شریفی)*

الف) بررسی قسمت «الف» گزینه‌ها:

گزینهٔ «۱»: مزایای خرید مقایسه‌ای ـ معایب خرید مقایسه‌ای ـ مزایای خرید مقایسه‌ای ـ معایب خرید مقایسه‌ای

گزینهٔ «۲»: مزایای خرید مقایسه‌ای ـ معایب خرید مقایسه‌ای ـ مزایای خرید مقایسه‌ای ـ معایب خرید مقایسه‌ای

گزینهٔ «۳»: معایب خرید مقایسه‌ای ـ مزایای خرید مقایسه‌ای ـ معایب خرید مقایسه‌ای ـ مزایای خرید مقایسه‌ای

گزینهٔ «۴»: معایب خرید مقایسه‌ای ـ مزایای خرید مقایسه‌ای ـ معایب خرید مقایسه‌ای ـ مزایای خرید مقایسه‌ای

مزایا و منافع خرید مقایسه‌ای:

با خرید مقایسه‌ای می‌توانید:

۱- بخشی از پول خود را پس‌انداز کنید؛ زیرا در صورت مقایسهٔ درست معمولاً هزینهٔ کمتری پرداخت می‌شود.

۲- ویژگی‌ها یا ارزش بیشتری را با همان مقدار پول دریافت می‌کنید.

۳- محصولی با کیفیت و با عملکرد بهتر می‌خرید.

۴- دربارهٔ گزینه‌هایی از آن کالا که قبلاً از آن‌ها مطلع نبودید، آگاه می‌شوید.

۵- نسبت به خرج کردن پول خود احساس آرامش بیشتری می‌کنید.

معایب خرید مقایسه‌ای:

۱- خرید مقایسه‌ای زمان‌بر است. (این زمان را می‌توانستید برای کسب درآمد، انجام کارهای سرگرم‌کننده یا رسیدگی به خانواده صرف کنید.)

۲- ممکن است این نوع خرید هزینه‌بر باشد. (مانند هزینه‌هایی برای تماس تلفنی، یا سوخت خودرو برای بازدید از فروشگاه‌های مختلف)

https://konkur.info

۳- ممکن است پس‌انداز حاصل از خرید مقایسه‌ای، (به‌ویژه برای کالاهایی با قیمت پایین) کمتر از هزینه‌های زمان، بنزین یا سایر هزینه‌های دیگر برای کسب اطلاعات باشد.

ب) بررسی قسمت «ب» گزینه‌ها:

گزینهٔ «۱»: صحیح است.

گزینهٔ «۲»: نادرست است. خرید طلا (برخلاف سهام‌داری) با دریافت سود سالیانهٔ منظم همراه نیست.

گزینهٔ «۳»: نادرست است. سرمایه‌گذاری در مواردی مانند طلا سرمایه‌گذاری مولد نیست.

گزینهٔ «۴»: نادرست است. خرید طلا برخلاف خرید سهام به پول خیلی زیادی نیاز ندارد و البته هر زمان هم قابل فروش است.

ج) بیمه روشی است برای «انتقال خطرپذیری» که در آن «بیمه‌گذار یا بیمه‌شده، نگرانی ناشی از احتمال وقوع یک زیان بزرگ را با پرداخت حق بیمه معامله می‌کند.»

(اقتصاد، ترکیبی، صفحه‌های ۱۴۶، ۱۵۸ و ۱۶۰)

ریاضی و آمار (۳)

۱۲۱- گزینهٔ «۳» *(کتاب آبی پیمانه‌ای)*

طبق اصل ضرب، تعداد نهارهای مختلف در این سؤال برابر است با:

$$۵\times۴\times۳=۶۰$$

(ریاضی و آمار (۳)، آمار و احتمال، صفحه‌های ۳ تا ۴)

۱۲۲- گزینهٔ «۳» *(کتاب آبی پیمانه‌ای)*

عدد صفر نمی‌تواند در جایگاه صدگان قرار گیرد. همچنین مهم است که رقم یکان صفر باشد یا یکی از ارقام ۶ و ۸. بنابراین این حالات را جداگانه با استفاده از تعمیم اصل ضرب محاسبه می‌کنیم:

صفر در یکان باشد: $\underset{\text{صدگان}}{۴}\times\underset{\text{دهگان}}{۳}\times\underset{\text{یکان}}{۱}=۱۲$

صفر در یکان نباشد: $\underset{\text{صدگان}}{۳}\times\underset{\text{دهگان}}{۳}\times\underset{\text{یکان}}{۲}=۱۸$

بنابراین طبق اصل جمع در کل $۱۸+۱۲=۳۰$ عدد سه‌رقمی زوج با این ارقام وجود دارد.

(ریاضی و آمار (۳)، آمار و احتمال، صفحه‌های ۲ تا ۴)

۱۲۳- گزینهٔ «۳» *(علی قهرمان‌زاده)*

طرح یک پرسش دقیق و شفاف مهمترین گام رسیدن به پاسخ است که مرتبط با گام اول است. اگر در بین داده‌ها، دادهٔ دور افتاده داشته باشیم از معیار میانه استفاده می‌کنیم.

(ریاضی و آمار (۳)، آمار و احتمال، صفحه‌های ۲۸ تا ۳۷)

۱۲۴- گزینهٔ «۳» *(محمد حمیدی)*

احتمال اینکه فردا آزمون برگزار نشود پیشامد مطلوب است. پس احتمال آنکه فردا آزمون برگزار شود پیشامد نامطلوب یا همان پیشامد متمم است:

$$P(A')=\frac{۲}{۱۰}\Rightarrow P(A)=۱-\frac{۲}{۱۰}=\frac{۸}{۱۰}=\frac{۴}{۵}$$

(ریاضی و آمار (۳)، آمار و احتمال، صفحه‌های ۲۱ تا ۲۷)

۱۲۵- گزینهٔ «۳» *(علی قهرمان‌زاده)*

می‌دانیم:

$$\binom{n}{a}=\binom{n}{b}=\begin{cases}a=b\\ \text{یا}\\ a+b=n\end{cases}$$

پس:

$$\binom{۱۲}{n+۵}=\binom{۱۲}{۲n+۱}$$

$$\begin{cases}n+۵=۲n+۱\Rightarrow n=۴\\ n+۵+۲n+۱=۱۲\Rightarrow ۳n=۶\Rightarrow n=۲\end{cases}$$

$$\text{مجموع مقادیر } n=۴+۲=۶$$

(ریاضی و آمار (۳)، آمار و احتمال، صفحه‌های ۸ تا ۱۱)

۱۲۶- گزینهٔ «۲» *(حامد نصیری)*

ابتدا باید بدانید جمع ۲ تاس در کمترین حالت برابر ۲ و در بیشترین حالت برابر ۱۲ می‌باشد بنابراین مضرب‌های ۳ که می‌تواند از جمع دو تاس حاصل شود برابر ۳، ۶، ۹، ۱۲ می‌باشد. حالت‌هایی که جمع دوتاس این اعداد را تشکیل می‌دهند عبارتنداز:

$$A=\{(۱,۲),(۲,۱),(۱,۵),(۲,۴),(۳,۳),(۴,۲),(۵,۱),(۳,۶),(۴,۵),(۵,۴),(۶,۳),(۶,۶)\}$$

که احتمال آن برابر $P(A)=\frac{۱۲}{۳۶}$

حالت‌هایی که جمع دو تاس برابر ۸ می‌باشد عبارتنداز:

$$B=\{(۲,۶),(۳,۵),(۴,۴),(۵,۳),(۶,۲)\}\Rightarrow P(B)=\frac{۵}{۳۶}$$

بنابراین جواب نهایی برابر است با:

$$\frac{P(A)}{P(B)}=\frac{\frac{۱۲}{۳۶}}{\frac{۵}{۳۶}}=\frac{۱۲}{۵}$$

(ریاضی و آمار (۳)، آمار و احتمال، صفحه‌های ۱۴ تا ۲۷)

۱۲۷- گزینهٔ «۱» *(حامد نصیری)*

$S=\{۱,۲,۳,۴,۵,۶,۷,۸,۹\}$ مجموعه اعداد طبیعی یک رقمی

$\{۴,۸\}=$ اعداد مضرب ۴

حداکثر یکی از اعداد ۴ و ۸ انتخاب شود یعنی یا فقط ۴ انتخاب شود یا فقط ۸ انتخاب شود یا هیچکدام انتخاب نشوند. متمم این حالت یعنی هر دو عدد ۴ و ۸ انتخاب شوند. وقتی دو عدد ۴ و ۸ انتخاب می‌شوند

https://konkur.info

بنابراین ۲ عضو دیگر باید از ۷ عضو باقی مانده انتخاب شوند. بنابراین داریم:

$$\binom{۹}{۴}-\binom{۷}{۲}=\frac{۹!}{۴!\times ۵!}-\frac{۷!}{۲!\times ۵!}=\frac{۹\times ۸\times ۷\times ۶}{۴\times ۳\times ۲\times ۱}-\frac{۷\times ۶}{۲\times ۱}$$

$$=۱۲۶-۲۱=۱۰۵$$

(ریاضی و آمار (۳)، آمار و احتمال، صفحه‌های ۸ تا ۱۱)

۱۲۸- گزینهٔ «۳» *(حامد نصیری)*

$$\binom{n}{۴}=\frac{۷}{۴}\binom{n-۱}{۳}\Rightarrow\frac{n!}{۴!(n-۴)!}=\frac{۷}{۴}\times\frac{(n-۱)!}{۳!(n-۱-۳)!}$$

$$\Rightarrow\frac{n(n-۱)!}{۴\times ۳!\times(n-۴)!}=\frac{۷}{۴}\times\frac{(n-۱)!}{۳!\times(n-۴)!}\Rightarrow\frac{n}{۴}=\frac{۷}{۴}\Rightarrow n=۷$$

$$\binom{n}{۵}=\binom{۷}{۵}=\frac{۷!}{۵!۲!}=\frac{۷\times ۶\times ۵!}{۵!\times ۲}=\frac{۷\times ۶}{۲}=۲۱$$

(ریاضی و آمار (۳)، آمار و احتمال، صفحه‌های ۸ تا ۱۱)

۱۲۹- گزینهٔ «۴» *(محمدابراهیم توزنده‌جانی)*

پیشامد خواسته شده متمم این پیشامد است که هر چهار مهرهٔ خارج شده از ۱ رنگ باشند. پس احتمال متمم آن را حساب می‌کنیم و جواب را از عدد ۱ کم می‌کنیم:

$$\text{متمم پیشامد}=\underbrace{\frac{\binom{۵}{۲}}{\binom{۸}{۲}}\times\frac{\binom{۴}{۲}}{\binom{۶}{۲}}}_{\text{هر ۴ مهره زرد}}+\underbrace{\frac{\binom{۳}{۲}}{\binom{۸}{۲}}\times\frac{\binom{۲}{۲}}{\binom{۶}{۲}}}_{\text{هر ۴ مهره سفید}}=\frac{۵\times ۴}{۸\times ۷}\times\frac{۴\times ۳}{۶\times ۵}+\frac{۳\times ۲}{۸\times ۷}\times\frac{۲\times ۱}{۶\times ۵}$$

$$=\frac{۱}{۷}+\frac{۱}{۱۴۰}=\frac{۳}{۲۰}=۰/۱۵$$

$$۱-۰/۱۵=۰/۸۵$$

(ریاضی و آمار (۳)، آمار و احتمال، صفحه‌های ۲۱ تا ۲۷)

۱۳۰- گزینهٔ «۱» *(علی قهرمان‌زاده)*

$$P(A)=۳P(A')-۰/۴$$

$$۱-P(A')=۳P(A')-۰/۴$$

$$۱/۴=۴P(A')\Rightarrow P(A')=\frac{۱/۴}{۴}=\frac{\frac{۱۴}{۱۰}}{۴}=\frac{۱۴}{۴۰}=\frac{۷}{۲۰}$$

$$P(A)=۱-P(A')\Rightarrow P(A)=۱-\frac{۷}{۲۰}=\frac{۱۳}{۲۰}$$

$$\frac{P(A)}{P(A')}=\frac{\frac{۱۳}{۲۰}}{\frac{۷}{۲۰}}=\frac{۱۳}{۷}$$

(ریاضی و آمار (۳)، آمار و احتمال، صفحه‌های ۲۱ تا ۲۷)

علوم و فنون ادبی (۳)

۱۳۱- گزینهٔ «۳» *(هومن نمازی)*

هر دو مورد غلط هستند: سرگذشت حاجی بابای اصفهانی اثـر جیمـز موریـه است و مترجم آن میرزا حبیب اصفهانی است.

روزنامهٔ سروش توسط دهخدا در استانبول به طبع می‌رسید.

بررسی سایر گزینه‌ها:

گزینهٔ «۱»: تنها یک مورد نادرست است. مجلهٔ «بهار» را میرزا یوسـف‌خـان اعتصامی آشتیانی منتشر می‌کرد.

گزینهٔ «۲»: هر دو مورد درست هستند.

گزینهٔ «۴»: تنها یک مورد نادرست است. «گنجینـهٔ نشـاط» مجموعـهٔ آثـار منظوم و منثور نشاط اصفهانی است.

(علوم و فنون ادبی (۳)، تاریخ ادبیات، صفحه‌های ۱۳، ۱۴، ۱۸ تا ۲۱)

۱۳۲- گزینهٔ «۲» *(کتاب آبی پیمانه‌ای)*

- در شعر عصر بازگشت، گرایش بـه تقلیـد از زبـان و بیـان، تخیـل و دیگـر ویژگی‌های سبک خراسانی و عراقی وجود داشت. از میان ابیـات ارائـه شـده، بیت «الف» بـه خـاطر تشـبیه حسـی و بیـان عشـق زمینـی، مشـابه سـبک خراسانی است و بیت «هـ» با بیان مفهـوم عرفـانی وحـدت وجـود («یکـی» بودن مطلوب) به سبک عراقی شباهت دارد.

- از درونمایه‌های شعر عصر بیداری مـی‌تـوان بـه انعکـاس اوضـاع سیاسـی، اجتماعی و فرهنگی اشاره کرد که خطـاب شـاعر بـه خـودش در بیـت «د»، نمونهٔ انتقاد فرهنگی است. بیت «ب» نیز مفهوم میهن‌پرستی را بیان می‌کند که در این دوره رواج یافت.

- تصاویر خیالی بدیع در بیت «ج» نشان از سبک هندی دارد.

(علوم و فنون ادبی (۳)، سبک‌شناسی، صفحه‌های ۱۲ تا ۱۵)

۱۳۳- گزینهٔ «۴» *(کتاب آبی پیمانه‌ای)*

وزن صحیح گزینه‌های دیگر:

گزینهٔ «۱»: مفاعلن فعلاتن مفاعلن فعلاتن

گزینهٔ «۲»: مفتعلن فاعلاتُ مفتعلن فع

گزینهٔ «۳»: مستفعلُ فاعلاتُ مستفعل (مفعولُ مفاعلن مفاعیلن)

(علوم و فنون ادبی (۳)، موسیقی شعر، صفحه‌های ۲۳ تا ۲۶)

۱۳۴- گزینهٔ «۱» *(کتاب آبی پیمانه‌ای)*

مصراع صورت سؤال و بیت گزینـهٔ «۱»، بـر وزن «مفـاعلن فعلاتـن مفـاعلن فعلاتن» می‌باشند.

(علوم و فنون ادبی (۳)، موسیقی شعر، صفحهٔ ۲۶)

۱۳۵- گزینهٔ «۳» *(مجتبی فرهادی)*

مجاز: فاقد مجاز/ تلمیح: به داستان حضرت موسی (ع) اشاره دارد. / تناسـب: نخل طور، آتش

تشریح سایر گزینه‌ها:

گزینهٔ «۱»: مجاز: «سینه» مجـاز از دل / تلمـیح: بیـت فاقـد تلمـیح اسـت./ تناسب: «آتش، شعله»

گزینهٔ «۲»: مجاز: «چشم» مجاز از نظر یا توجه/ تلمیح: بـه داسـتان لیلـی و مجنون اشاره دارد. / تناسب: «لیلی، مجنون»

گزینهٔ «۴»: مجاز: «زبان» مجاز از سخن/ تلمـیح: بیـت فاقـد تلمـیح اسـت./ تناسب: «نمک، شکر»

(علوم و فنون ادبی، بیان و بدیع، ترکیبی)

https://konkur.info

۱۳۶- گزینهٔ «۴» *(مجتبی فرهادی)*

«الف»: جناس تام: «داد» در مصـراع اول: فعـل از مصـدر «دادن»، «داد» در مصراع دوم: عدل/ بیت «ب»: تشبیه: بحر غم / بیت «ج»: تناسـب: چشـم و اشک / بیت «د» :تلمیح: بیت تلمیح دارد به داستان حضـرت سـلیمان (ع) و انگشتر او

(علوم و فنون ادبی، بیان و بدیع، ترکیبی)

۱۳۷- گزینهٔ «۱» *(هومن نمازی)*

تشریح سایر گزینه‌ها:

گزینهٔ «۲»: اشاره به آیهٔ «یسبح لله ما فی السماوات و ما فی الارض»

گزینهٔ «۳»: سر تراشیدن اشـاره دارد بـه عمـل فرقـهٔ قلندریـه کـه ۴ ضـرب می‌کردند (تراشیدن مو، سبیل، ابرو و ریش)

گزینهٔ «۴»: اشاره به آیهٔ قرآنی «انّا عَرَضنا الامانة ...»

(علوم و فنون ادبی (۳)، بدیع معنوی، صفحه‌های ۳۱ و ۳۲)

۱۳۸- گزینهٔ «۴» *(هومن نمازی)*

مصراع دوم تضمینی است از سعدی و در همین مصراع، ۳ تشبیه موجود است.

تشریح سایر گزینه‌ها:

گزینهٔ «۱»: تشبیه «حـوری‌سرشـت» درون‌واژه‌ای اسـت. هـم‌چنـین تشـبیه «چشم حافظ» به «جنات تجری تحتها الانهار» مشهود است و تضمین آن در مصراع دوم است.

گزینهٔ «۲»: مصراع دوم تضمین است و فقط یک تشبیه در «مسیحا نفس» دارد.

گزینهٔ «۳»: مصراع دوم تضمین از حافظ است و ۲ تشبیه دارد: شهر عشـق / چون حافظ

(علوم و فنون ادبی، بیان و بدیع، ترکیبی)

۱۳۹- گزینهٔ «۴» *(شیوا نظری)*

هر دو بیت اشاره به قناعت‌کردن و رسیدن به راحتـی بـا تـرک وابسـتگی‌هـا دارند. در بیت اول شاعر می‌گوید من از مال دنیا چیـزی نـدارم، امـا فراغتـی دارم که پادشاهان ثروتمند ندارند. در بیت گزینهٔ «۴» هـم شـاعر مـی‌گویـد هرکس قناعت نکند و دنبال مال دنیا باشد مانند این است کـه یوسـف را بـه بهای کمی فروخته باشد.

مفهوم سایر ابیات:

گزینهٔ «۱»: اشاره به جانبازی عاشق در راه معشوق

گزینهٔ «۲»: عاشق با یک بار دیدن معشوق قانع نمی‌شود.

گزینهٔ «۳»: اشاره دارد به این مفهوم کـه عاشـق بـه خیـال و فکـر معشـوق قناعت می‌کند.

(علوم و فنون ادبی (۳)، مفهوم، صفحهٔ ۲۷)

۱۴۰- گزینهٔ «۳» *(یاسین مهریان)*

در بیت صورت سؤال، حافظ شیرازی، معشوق خود را به‌لحاظ خوش‌خُلقـی و وفا برتر از همه می‌داند. در بیت گزینهٔ «۳» نیز شاعر یار خود را به خورشـید تشبیه می‌کند و بیان می‌کند که خورشید همتایی نـدارد (یعنـی یـار مـن از همه بهتر است) و همچنین خوش‌خُلقی معشوقش را به نورهای آن خورشید تشبیه می‌کند.

تشریح سایر گزینه‌ها:

گزینهٔ «۱»: ارزشمندی آدمی (زیبارویان) به طبع لطیف، حسن خلق و عزّت نفس است و اگر این‌ها نباشند، آدمی با نقش روی دیوار هیچ فرقی ندارد.

گزینهٔ «۲»: شکستن پیمان وفـاداری در نـزدِ مـا رسـم نیسـت. بـرای خـدا، مصاحبت و دوستی با ما را از خاطر مبر.

گزینهٔ «۴»: معشوق شاعر با حسن خلق و وفایش دلبری کرده است (تـرجیح حسن خلق و وفای یار بر زیبایی‌های ظاهری).

(علوم و فنون ادبی (۳)، مفهوم، صفحهٔ ۲۳)

عربی، زبان قرآن (۳)

۱۴۱- گزینهٔ «۱» *(پیروز وجان - گنبد)*

«لا یزعمِ الإنسان»: انسان گمان نکند، انسان نباید گمان کند (رد گزینه‌های ۲ و ۳)/ «أنّ الفخر بالنّسب فقط»: که افتخار فقط به نسب اسـت (رد گزینـهٔ ۴)/ «بل قدر کلّ امرئ بالأعمال الّتی یُحسنها»: بلکـه ارزش هـر انسـانی بـه کارهایی است که آن‌ها را نیکو انجام می‌دهد (رد گزینه‌های ۳ و ۴)

(ترجمه)

۱۴۲- گزینهٔ «۴» *(محمود بادبرین- یاسوج)*

«خَلَقَ»: خلق کرد، آفرید / «کلّ الأنعم»: همهٔ نعمت‌ها / «المواهب الإلهیّـة»: موهبت‌های الهی (رد گزینهٔ ۱) («خود» اضافی اسـت.) / «للإنسـان»: بـرای انسان / «لوصوله»: برای رسیدن او (رد گزینـهٔ ۲) / «غایـة مُتعالیـة»: هـدف والایی، هدفی والا (رد گزینهٔ ۲) / «لکنَّ»: ولـی، امـا / «النّـاس»: مـردم (رد گزینهٔ ۳) / «لا یشکرونَ»: سپاسگزاری نمی‌کنند

(ترجمه)

۱۴۳- گزینهٔ «۲» *(محمود بادبرین - یاسوج)*

«لیـت»: کـاش / «جمیـع النّـاس»: همـهٔ مـردم / «یعلمـون»: بداننـد (رد گزینه‌های ۳ و ۴) / «أنَّ»: که (رد گزینهٔ ۱) / «کُلّ شـخص»: هـر شخصـی (رد گزینهٔ ۴) / «أعماله الصّالحة»: کارهـای نیـک او (رد گزینـهٔ ۱) / «عقلـه الثّابت»: خِرد استوار او / «العفاف»: پاکدامنی

(ترجمه)

۱۴۴- گزینهٔ «۳» *(مرتضی کاظم شیرودی)*

«إنّما»: تنها، فقط/ «قَد خُلِق»: آفریده شده است (فعل ماضی مجهول اسـت) / «طینة»: تکّه گِلی/ «فضّةٍ»: نقره/ «نُحاسٍ»: مس

تشریح سایر گزینه‌ها:

گزینهٔ «۱»: دَواءک: داروی تو (درد، اضافه ترجمه شده است)

گزینهٔ «۲»: کلمهٔ «قطعاً» اضافه ترجمه شده است.

گزینهٔ «۴»: ترجمهٔ صحیح: و ارزش هر انسانی به چیزی است کـه آن را بـه خوبی انجام می‌دهد.

(ترجمه)

https://konkur.info

۱۴۵- گزینهٔ «۳» *(روح‌الله گلشن)*

ترجمهٔ حدیث صورت سؤال: ارزش هر انسانی به چیزی است که آن را به خوبی انجام می‌دهد.

معادلِ این مفهوم در عبارت گزینهٔ «۳» آمده است. (ترجمهٔ عبارت: مردم فرزندانِ کاری اند که آن را به خوبی انجام می‌دهند.)

(مفهوم)

۱۴۶- گزینهٔ «۲» *(حمیدرضا قائد امینی - اصفهان)*

در این گزینه، «تَبادَل» نادرست است و باید به جای آن، «تَبادُل» بیاید؛ زیرا اسم و مصدر ثلاثی مزید از باب «تَفاعُل» است.

نکات مهم درسی:

در تست‌های ضبط حرکات باید به حرکات حروف میانی کلمات دقّت کنیم.

(ضبط حرکات)

۱۴۷- گزینهٔ «۱» *(مرتضی کاظم شیرودی)*

«أبیع» فعل مضارع متکلّم وحده است، توجه داشته باشید که قبل از این فعل، حرف «أن» آمده است، این حرف بر سر افعال مضارع می‌آید و ترجمهٔ آن معادل مضارع التزامی فارسی (که بفروشم) می‌باشد، همچنین ثلاثی مجرد از «باعَ: خرید» است، نه مزید / خبر«لکنّ» نیز کلمهٔ «عازم» است.

(تحلیل صرفی و اعراب)

۱۴۸- گزینهٔ «۲» *(حمیدرضا قائد امینی - اصفهان)*

در این گزینه، «لَعَلَّ» از حروف مشبّهة بالفعل است و برای امیدواری به کار می‌رود: «شاید نادانان به راه راست هدایت شوند و بیدار شوند»

تشریح سایر گزینه‌ها:

گزینهٔ «۱»: «لکِنَّ» از حروف مشبّهة بالفعل است و برای کامل کردنِ پیام و برطرف کردن ابهامِ جملهٔ قبل از خودش آمده است.

گزینهٔ «۳»: «لَیتَ» از حروف مشبّهة بالفعل است و برای بیان آرزو به کار رفته است.

گزینهٔ «۴»: «یَرجو» فعلی است که برای امیدواری به کار رفته است، اما در صورت سؤال، «حرف» را از ما خواسته است.

(انواع جملات)

۱۴۹- گزینهٔ «۴» *(کتاب آبی پیمانه‌ای)*

تشریح سایر گزینه‌ها:

در گزینهٔ «۱»: لا، «حرف نافیة» است، چون قبل از فعل مضارع آمده و آن را منفی کرده است.

در گزینهٔ «۲»: لا، «حرف نافیة لِلجنس» است، چون قبل از اسم آمده است. دقت کنید «تقدُّم» (= پیشرفت) مصدر و اسم است.

در گزینهٔ «۳»: لا، «حرف ناهیة (نهی)» است چون باعث جزم و حذف نون فعل مضارع شده است.

(انواع جملات)

۱۵۰- گزینهٔ «۳» *(کتاب آبی پیمانه‌ای)*

با توجّه به معنی عبارت: «ای کاش دوستم از استاد مشورت بگیرد، شاید آن در زندگی برایش مفید باشد.» مشخّص است که باید در جای خالی اوّل «لیت» و در جای خالی دوّم «لعلّ» قرار بگیرد.

بررسی سایر گزینه‌ها:

گزینهٔ «۱»: «أنّ» به معنی «که» است و دو جمله را به هم پیوند می‌دهد و در ابتدای جمله نمی‌آید.

گزینهٔ «۲»: «لکنّ» به معنی «ولی، امّا» است و به معنی جمله نمی‌خورد. («لکنّ» در وسط عبارات برای رفع ابهام و کامل کردن جملهٔ قبل از خود می‌آید.)

گزینهٔ «۴»: «أنّ» در ابتدای جمله نمی‌آید. «لکنّ» نیز به معنی جمله نمی‌خورد.

(انواع جملات)

فلسفهٔ دوازدهم

۱۵۱- گزینهٔ «۱» *(علیرضا نصیری)*

اولین قدم در مسیر شناخت نسبت میان هستی و چیستی ـ آنطور که در کتاب درسی مطرح شده ـ اصل وجود اشیاء خارجی است بدین معنا که بپذیریم اشیائی حقیقتاً هستند و چیزهایی در دنیای خارج وجود دارند و ما قرار است نسبت به آنان معرفت فلسفی پیدا کنیم. بنابراین انکار قدم نخست بدین معناست که ما وجود خارجی و مستقل از ذهن اندیشنده را انکار کنیم. در کتاب گفته شده که استفاده از اشیاء مختلف نشان‌دهندهٔ پذیرش وجود خارجی است و در نتیجه اگر ما وجود خارجی را رد کنیم طبیعتاً نخواهیم توانست از اشیاء استفاده‌ای بکنیم (تأیید گزینهٔ ۱) البته با رد وجود خارجی اساساً مبحث مغایرت وجود و ماهیت نیز مطرح نخواهد شد (رد گزینهٔ ۲) مرز میان واقعیت و توهم نیز برداشته نمی‌شود چون اصلاً واقعیتی موجود نیست (رد گزینهٔ ۳) کثرت نیز از آنجا که برخاسته از ماهیات گوناگون است با رد وجود خارجی نیز از میان نمی‌رود (رد گزینهٔ ۴)

(فلسفهٔ دوازدهم، هستی و چیستی، صفحهٔ ۲)

۱۵۲- گزینهٔ «۴» *(فرهاد قاسمی‌نژاد)*

هستی و چیستی دو جنبه یا دو مفهوم مختلف از یک چیزند و این‌گونه نیست که با هم ترکیب شوند یا اجزای یک شی باشند از این‌رو در خارج و واقعیت قابل تفکیک نیستند و مغایرت وجود و ماهیت در ذهن است نه در جهان خارج.

(فلسفهٔ دوازدهم، هستی و چیستی، صفحه‌های ۳ و ۴)

۱۵۳- گزینهٔ «۳» *(حسین آفوندی راهنماپی)*

وقتی ویژگی ذاتی چیزی را بر آن چیز حمل کنیم، نیاز به دلیل ندارد و حمل اولی ذاتی محسوب می‌شود. حساس بودن حیوان ویژگی ذاتی اوست در حالی که در سایر گزینه‌ها این چنین نمی‌باشد و برای حمل محمول بر موضوع نیاز به دلیل داریم.

(فلسفهٔ دوازدهم، هستی و چیستی، صفحهٔ ۵)

https://konkur.info

۱۵۴- گزینهٔ «۴» *(کتاب آبی پیمانه‌ای)*

در قضیهٔ اوّل: رابطهٔ امکانی است؛ یعنی، ممکن است در مثلثی ارتفاع و میانه بر هم منطبق بوده و یکی باشند و ممکن است یکی نباشند. در قضیهٔ دوم: رابطهٔ محمول و موضوع واجب و ضروری است و عقل از قبول خلاف آن سرباز می‌زند و در قضیهٔ سوم: رابطهٔ موضوع و محمول امتناعی است؛ یعنی، محال است بتوان مثلثی را تصور کرد که مجموع زوایای آن کم‌تر یا بیش‌تر از دو قائمه باشد.

(فلسفهٔ دوازدهم، جهان ممکنات، صفحه‌های ۹ و ۱۰)

۱۵۵- گزینهٔ «۴» *(حسین آفوندی راهنماپی)*

تنها خداست که ضرورت وجودش از جانب خودش است. یعنی این ضرورت را از موجود دیگری نگرفته است.

بررسی سایر گزینه‌ها:

گزینهٔ «۱»: ذات خداوند ضروری است نه امکانی.

گزینهٔ «۲»: وجود خداوند قدیم است یعنی ازلی بوده و هیچ زمانی را نمی‌توان تصور کرد که او نبوده باشد پس نمی‌توان گفت زمان زیادی است که ضروری است بلکه از همان ابتدا ضروری بوده است.

گزینهٔ «۳»: دربارهٔ خدا نمی‌توان حرفی از شدن یا یافتن زد چرا که ذات حق تعالی از همان ابتدا ضرورت داشته است و این‌گونه نیست که بعداً ضرورت یافته یا ضروری شده باشد.

(فلسفهٔ دوازدهم، جهان ممکنات، صفحه‌های ۱۱ و ۱۲)

۱۵۶- گزینهٔ «۴» *(علیرضا نصیری)*

آنچه که از ممکنات در جهان وجود دارد، حتماً به واسطهٔ علتش موجود شده‌است. اگر علت یک ماهیت ممکن موجود باشد، خود آن نیز حتماً و بالضروره موجود خواهدبود. قاعده‌ای در فلسفهٔ اسلامی وجود دارد که همین مفهوم را با این زبان بیان می‌کند: «الشیءَ ما لَم یَجِب، لَم یوجَد | آن چیزی که واجب نشود، موجود نمی‌شود.» بنابراین هر چه که در عالم خارج هست واجب است اما واجب بالغیر و به‌واسطهٔ علتش. محال است که یک ماهیت در عین حالی که وجود دارد حالت تساوی خودش به وجود و عدم را حفظ کند و وقتی موجود است، نمی‌تواند در همان حال موجود نباشد.

بررسی سایر گزینه‌ها:

گزینهٔ «۱»: ممکنات اگر به واسطهٔ علت‌هایشان موجود شوند واجب بالغیر خواهند بود اما این اتصاف به وجوب بالغیر ذات آن‌ها را دگرگون نمی‌کند و آن‌ها قطع نظر از علت‌هایش و در حد ذاتشان، همواره ممکن خواهند ماند اما در صحنهٔ هستی رنگ وجوب به خود می‌گیرند.

گزینهٔ «۲»: اتصاف ماهیات ممکن به صفت وجود، اگر علتشان موجود باشد وجوبی است و اگر علت‌شان وجود نداشته باشد ممتنع است؛ یعنی لا اقتضا نیست.

گزینهٔ «۳»: اگر چیزی ذاتش به وجود یا عدم اقتضایی خاص داشته باشد یعنی یا واجب بالذات است یا ممتنع بالذات. اگر واجب بالذات باشد که دیگر عنوان واجب‌بالغیر بر او صدق نخواهد کرد؛ چون که وجوب او از ناحیهٔ ذاتش خواهد بود. اگر هم ممتنع بالذات باشد که هرگز موجود و واجب نخواهد شد و وجوب بالغیر به طور کل بر او قابل حمل نخواهد بود.

(فلسفهٔ دوازدهم، جهان ممکنات، صفحه‌های ۱۱ و ۱۲)

۱۵۷- گزینهٔ «۲» *(کتاب آبی پیمانه‌ای)*

رابطهٔ علیت رابطه‌ای در خود وجود است؛ یعنی طرف دوم در این رابطه به‌وسیلهٔ طرف اول به‌وجود می‌آید و این‌گونه نیست که هر دو طرف از ابتدا وجود داشته باشند.

بررسی سایر گزینه‌ها:

گزینهٔ «۱»: در رابطهٔ دوستی ابتدا هر دو طرف وجود دارد سپس دوستی برقرار می‌شود.

گزینهٔ «۳»: معلول در رابطهٔ علیت قبل از رابطه وجود ندارد و پس از آن موجود می‌شود.

گزینهٔ «۴»: دوستی رابطهٔ پس از وجودی است یعنی بعد از وجود هر دو طرف رابطه برقرار می‌شود.

(فلسفهٔ دوازدهم، جهان علّی و معلولی، صفحه‌های ۱۴ و ۱۵)

۱۵۸- گزینهٔ «۴» *(فرهاد قاسمی‌نژاد)*

هیوم ضرورت علّی و معلولی میان حوادث را نمی‌پذیرفت چون او عقیده داشت رابطهٔ ضروری میان علت و معلول یک موضوع حسی یا تجربی نیست و آن را نمی‌توان از طریق مشاهده حسی و تجربه به‌دست آورد.

(فلسفهٔ دوازدهم، جهان علّی و معلولی، صفحهٔ ۱۶)

۱۵۹- گزینهٔ «۳» *(حسین آفوندی راهنماپی)*

رفتار طبیعی ما نشان‌دهندهٔ پذیرش اصل سنخیت است.

مثلاً این که اگر سردمان شد به سمت بخاری می‌رویم، می‌دانیم که هر روز بخاری گرممان کرده و رابطهٔ خاصی بین بخاری و گرم شدن هست پس برای گرم شدن، بخاری روشن می‌کنیم و این رفتار نشان‌دهندهٔ قبول اصل سنخیت است و گرنه شاید سمت کولر می‌رفتیم برای گرم شدن.

دقت کنید که وقتی می‌گوییم هر معلول علتی دارد اشاره به خود اصل علیت است اما وقتی گفته می‌شود هر معلولی علت خاص و ویژهٔ خودش را دارد اشاره به اصل سنخیت است.

(فلسفهٔ دوازدهم، جهان علّی و معلولی، صفحه‌های ۱۸ و ۱۹)

۱۶۰- گزینهٔ «۳» *(فیروز نژادنجف - تبریز)*

مطابق اصل سنخیت خروجی‌های یک دستگاه متناسب با ورودی‌های آن است.

بررسی سایر گزینه‌ها:

گزینهٔ «۱»: مربوط به اصل علیت است نه سنخیت.

گزینهٔ «۲»: مربوط اصل وجوب علّی و معلولی است.

گزینهٔ «۴»: به این علت نادرست است که فیلسوفان تجربه‌گرا را شامل نمی‌شود.

(فلسفهٔ دوازدهم، جهان علّی و معلولی، صفحه‌های ۱۸ و ۱۹)

https://konkur.info

بروزترین و برترین
سایت کنکوری کشور
WWW.KONKUR.INFO
Konkur
.info
https://konkur.info