بروزترین و برترین
سایت کنکوری کشور
WWW.KONKUR.INFO
Konkur
.info
https://konkur.info

صبح جمعه
۱۴۰۲/۵/۱۳

دفترچهٔ شماره (۱) (دروس اجباری)

بنیاد علمی آموزشی قلم‌چی

آزمون ۱۳ مرداد ماه ۱۴۰۲

دوازدهم انسانی

نام درس	معمولاً دانش‌آموزان در هر رده‌ی ترازی به چند سؤال از هر ۱۰ سؤال پاسخ می‌دهند.					این قسمت را قبل از شروع آزمون پر کنید
	۷۰۰۰	۶۲۵۰	۵۵۰۰	۴۷۵۰	۴۰۰۰	شما به چند سؤال از هر ۱۰ سؤال پاسخ خواهید داد؟
ریاضی و آمار	۶	۴	۳	۲	۱	
علوم و فنون ادبی	۷	۵	۴	۲	۱	
جامعه‌شناسی	۷	۶	۵	۳	۲	
روان‌شناسی	۸	۶	۵	۳	۲	
عربی، زبان قرآن	۷	۵	۳	۲	۱	
فلسفهٔ یازدهم	۷	۶	۴	۲	۱	
اقتصاد	۷	۶	۵	۲	۱	

تعداد سؤال: ۹۰ مدت پاسخ‌گویی: ۱۰۵ دقیقه

عنوان مواد امتحانی گروه آزمایشی علوم انسانی، تعداد، شمارهٔ سؤال‌ها و مدت پاسخ‌گویی

ردیف	مواد امتحانی	وضعیت پاسخ‌گویی	تعداد سؤال	از شماره	تا شماره	مدت پاسخ‌گویی (به دقیقه)
۱	ریاضی و آمار (۲)	اجباری	۱۰	۱	۱۰	۱۵
۲	علوم و فنون ادبی (۲)	اجباری	۱۰	۱۱	۲۰	۱۵
۳	علوم و فنون ادبی (۱)	اجباری	۱۰	۲۱	۳۰	۱۵
۴	جامعه‌شناسی (۲)	اجباری	۱۰	۳۱	۴۰	۱۰
۵	روان‌شناسی	اجباری	۱۰	۴۱	۵۰	۱۰
۶	عربی، زبان قرآن (۲)	اجباری	۱۰	۵۱	۶۰	۱۰
۷	عربی، زبان قرآن (۱)	اجباری	۱۰	۶۱	۷۰	۱۰
۸	فلسفهٔ یازدهم	اجباری	۱۰	۷۱	۸۰	۱۰
۹	اقتصاد	اجباری	۱۰	۸۱	۹۰	۱۰

https://konkur.info

پدیدآورندگان آزمون

طراحان به ترتیب حروف الفبا

نام درس	نام طراحان
ریاضی و آمار	محمد بحیرایی، ابوالفضل بهاری، گلناز بینقی، محمدابراهیم توزنده‌جانی، محمدعلی جلالی، آروین حسینی، محمد حمیدی، امیر زراندوز، کورش شاه‌منصوریان، علیرضا عبدی، سعید عزیزخانی، علی قهرمان‌زاده، فرشید کریمی، امیر محمودیان
علوم و فنون ادبی	عزیز الیاسی‌پور، سعید جعفری، محمدامین داداش‌فام، سید علیرضا علویان، سجاد غلام‌پور سیوکی، مجتبی فرهادی، فرهاد فروزان‌کیا، یاسین مهدیان، شیوا نظری، هومن نمازی
جامعه‌شناسی	زینب آذری، امیرمهدی افشار، ریحانه امینی، آزیتا بیدقی، کوثر شاه‌حسینی
روان‌شناسی	حمیدرضا توکلی، مهدی جاهدی، محمد حبیبی، محمد صمدی زاداسفنکره، مهسا عفتی
عربی زبان قرآن	محمود بادبرین، امیرحسین پورخنجر، محمد جهان‌بین، امیرحسین شکوری، اسماعیل علیپور، حمیدرضا قائدامینی، مرتضی کاظم‌شیرودی، احسان کلاته‌عربی، روح‌الله گلشن، سیدمحمدعلی مرتضوی، رضا معصومی، فاطمه منصورخاکی، پیروز وجان
فلسفه و منطق	حسین آخوندی راهنماچی، علیرضا تقی‌پور، سبا جعفرزاده صابری، محمد رضایی‌بقا، موسی سپاهی، فرهاد قاسمی‌نژاد، احمد منصوری، فیروز نژادنجف، علیرضا نصیری
اقتصاد	نسرین جعفری، آفرین ساجدی، سارا شریفی، مهدی ضیائی، مهدی کاردان

گزینشگران و ویراستاران

نام درس	گزینشگر	مسئول درس	ویراستار	مستندسازی
ریاضی و آمار	محمد بحیرایی	محمد بحیرایی	ایمان چینی‌فروشان، مهدی ملارمضانی، آروین حسینی	الهه شهبازی
علوم و فنون ادبی	سیدعلیرضا احمدی، فرهاد علی‌نژاد	سیدعلیرضا احمدی، فرهاد علی‌نژاد	یاسین مهدیان	فریبا رئوفی
جامعه‌شناسی	مائده مؤمنی	مائده مؤمنی	فاطمه صفری، کوثر شاه‌حسینی	زهره قموشی
عربی زبان قرآن	احسان کلاته‌عربی	سیّد محمدعلی مرتضوی	درویشعلی ابراهیمی	لیلا ایزدی
فلسفه و منطق	سبا جعفرزاده صابری	سبا جعفرزاده صابری	فرهاد علی‌نژاد	زهره قموشی
اقتصاد	مهدی ضیائی	سارا شریفی	فاطمه صفری	ستایش محمدی
روان‌شناسی	مهسا عفتی	مهسا عفتی	محمد صمدی زاداسفنکره	ستایش محمدی

گروه فنی و تولید

مدیر گروه	سیّد محمدعلی مرتضوی
مسئول دفترچه	فاطمه منصورخاکی
گروه مستندسازی	مدیر: محیا اصغری، مسئول دفترچه: زهره قموشی
حروف‌چین و صفحه‌آرا	مهشید ابوالحسنی
ناظر چاپ	حمید عباسی

https://konkur.info

ریاضی و آمار (۲)

پاسخ‌گویی به سؤال‌های این درس برای همهٔ دانش‌آموزان اجباری است.
وقت پیشنهادی: ۱۵ دقیقه

آشنایی با منطق و استدلال ریاضی
(استدلال ریاضی)
تابع
(توابع ثابت، چند ضابطه‌ای و همانی)
صفحه‌های ۱۲ تا ۳۳

۱- عبارت کلامی «مجموع مکعب‌های دو عدد از معکوس مجموع دو عدد بزرگتر است.» به زبان ریاضی کدام است؟

۱) $x^3+y^3>\frac{1}{x+y}$ ۲) $x^3+y^3>\frac{1}{x}+\frac{1}{y}$ ۳) $(x+y)^3>\frac{1}{x+y}$ ۴) $(x+y)^3>\frac{1}{x}+\frac{1}{y}$

۲- نتیجهٔ کدام استدلال، همواره درست نیست؟

۱) $x<0 \Rightarrow x^7<0$
$-2<0$
$\therefore (-2)^7<0$

۲) اگر دو خط بر هم عمود باشند آن‌گاه زاویهٔ بین آنها 90° است.
خط L بر خط d عمود است.
$\therefore$ زاویهٔ بین L و d برابر 90° است.

۳) $(x+y)$ زوج است $\Rightarrow$ (x و y فرد هستند)
$x+y=200$
$\therefore$ x و y فرد هستند

۴) $x^2=y^2 \Rightarrow x=\pm y$
$(2m-1)^2=m^2$
$\therefore m=\frac{1}{3}$ یا 1

۳- به جای اثبات گزارهٔ « $a\ge b \Rightarrow a^5\ge b^5$ » به کمک عکس نقیض شرطی کدام گزاره را اثبات کنیم؟

۱) $a^5<b^5 \Rightarrow a<b$ ۲) $a^5\le b^5 \Rightarrow a\le b$ ۳) $a<b \Rightarrow a^5<b^5$ ۴) $a\le b \Rightarrow a^5\le b^5$

۴- اگر تابع $f(x)=\frac{Ax^3+Bx+C}{x^2+1}+\frac{x+D}{x^2+1}$ همانی باشد، حاصل $A+B+C+D$ همواره کدام است؟

۱) ۱ ۲) ۲ ۳) -1 ۴) -2

۵- در تابع ثابت f می‌دانیم $f(4)+f(1)=5$ مقدار $f(\sqrt{3})$ کدام است؟

۱) ۱ ۲) ۲/۵ ۳) ۵ ۴) ۴/۵

محل انجام محاسبات

https://konkur.info

۶-

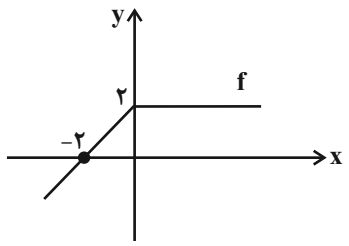

با توجه به نمودار تابع f، مقدار $f(۳)+f(-۱)$ کدام است؟

۱) ۶ ۲) ۴

۳) -۲ ۴) ۳

۷- اگر $f(x)=(۲m+۴)x+n-۳$ تابع ثابت و $g(x)=(n-۶)x+k+۴$ تابع همانی باشد؛ مقدار $\frac{f(۳)-g(-۲)}{n+۲m}$ کدام است؟

۱) ۱ ۲) ۲ ۳) ۳ ۴) ۴

۸- اگر تابع $f(x)=(m+۳)x^۲+nx+k-۶$ همانی باشد، به‌ازای کدام مقدار t تابع $g(x)=\{(m+۱,k-۲),(t,n+۳)\}$ یک تابع ثابت یک عضـوی است؟

۱) ۱ ۲) ۲ ۳) -۱ ۴) -۲

۹- اگر $f(x)=\begin{cases} mx^۲+۲n & , \quad x\geq ۴ \\ ۲mx+n-۳ & , \quad -۱\leq x\leq ۴ \\ x+۲n-m & , \quad x\leq -۱ \end{cases}$ یک تابع باشد، حاصل $۲m+۲n$ کدام است؟

۱) $-\frac{۱۳}{۷}$ ۲) ۴ ۳) $\frac{۱۳}{۷}$ ۴) -۴

۱۰- رابطهٔ $f(x)=\begin{cases} ۳kx+۲ & , \quad x\geq ۴ \\ \frac{k}{۴}x-۱ & , \quad x\leq ۴ \end{cases}$ یک تابع دو ضابطه‌ای است. مقدار $f(-۱)$ کدام است؟

۱) $-\frac{۱۳}{۴۴}$ ۲) $\frac{-۱}{۱۱}$ ۳) $-\frac{۳}{۱۱}$ ۴) $\frac{-۴۱}{۴۴}$

محل انجام محاسبات

https://konkur.info

علوم و فنون ادبی (۲)

پاسخ‌گویی به سؤال‌های این درس برای همهٔ دانش‌آموزان اجباری است.
وقت پیشنهادی: ۱۵ دقیقه

فصل دوم (درس‌های ۴ تا ۶)
+ کارگاه تحلیل فصل دوم
صفحه‌های ۳۵ تا ۵۶

۱۱- در عبارت زیر از چشم‌انداز سبک‌شناسی و تاریخ ادبیات، چند نادرستی وجود دارد؟

«نثر فنی کم‌کم در اوایل قرن هشتم ضعیف می‌شود و در همین قرن با سیطرهٔ خاندان چنگیز بر ایران از میان می‌رود، تا آن‌جا که نثر مصنوع در اکثر کتاب‌های این دوره جای نثر فنی را می‌گیرد. در قرن ششم نیز چنین مرسوم بود که برخی نویسندگان، آثار موجود را که به نثری ساده بود، به نثر فنی بازمی‌نوشتند».

۱) دو ۲) سه ۳) چهار ۴) پنج

۱۲- کدام گزینه در رابطه با اوضاع نثر در قرن‌های هفتم تا نهم نادرست است؟

۱) ضعف و سستی در ساخت دستوری جملات ایجاد شد و صنایع ادبی جای تعمق و تفکر را گرفت.

۲) در این دوره، به علت نبودن فضلا و استادان، از صحت مطالب علمی کاسته شد و نویسندگان کتاب‌های مصنوع و متکلف، بیشتر به ظاهرسازی و تصنع پرداختند.

۳) یکی از جریان‌های این دوره، ورود لغات قبایل مختلف ترک و مغول است که ماندگار شد و کتب مختلفی مثل بابرنامه و محاکمةاللغتین به ترکی نوشته شد.

۴) ازدست‌رفتن اصالت مدعیان عرفان، درسی‌کردن عرفان و پیچیده جلوه‌دادن مفاهیم آن، مرتبط با این دوره است و در نتیجه کتاب مهمی در این زمینه نوشته نشد.

۱۳- از ویژگی‌های زبانی سبک عراقی درهم‌آمیختگی مختصات نو و کهن است؛ این ویژگی در کدام گزینه دیده می‌شود؟

۱) طرهٔ شاهد دنیا همه بند است و فریب / عارفان بر سر این رشته نجویند نزاع

۲) مظهر لطف ازل روشنی چشم امل / جامع علم و عمل جان جهان شاه شجاع

۳) از هر جفات بوی وفایی همی دمد / در هر تعنتیت هزار استمالت است

۴) از آن جان تو لختی خون فسرده / سپرده زیر پای‌اندر سپارا

۱۴- در کدام بیت، آرایهٔ «مجاز» مشهود است؟

۱) که پور فریدون نیای من است / همه شهر ایران سرای من است

۲) وگر در قبض انگشتان همی پولاد چینی را / چو موم تفته بگسستی همی داود پیغمبر

۳) لفظ چون از بیت خود بیرون نشست / گوهر مضمون به جیب خود شکست

۴) نه آبروی که گر خون دل بخواهی ریخت / مخالفت نکنم آن کنم که فرمان است

۱۵- در کدام گزینه، مجاز به علاقهٔ شباهت دیده می‌شود؟

۱) تا سراسیمهٔ آن طرهٔ پیچان نشوی / آگه از حالت هر بی‌سروسامان نشوی

۲) پس از هلاک به خاکم بیا که می‌ترسم / علی الصباح جزا عذرخواه من باشی

۳) دردا که کشت ما را شیرین‌لبی که می‌گفت / من داده‌ام به عیسی انفاس جان‌فزا را

۴) نه همین لاله به دل داغ تو دارد ای گل / داغ سودای رخت بر جگری نیست که نیست

https://konkur.info

۱۶- کدام بیت بیشترین مجاز را دارد؟

۱) آب و رنگی کز چمن می‌بینم اکنون دور نیست / گر بگویم نیست فصل گل، مگر فصل خزان

۲) در چمن بر سر خاکم گذری کن صنما / که من مردهٔ دیروز، شوم زندهٔ فردا

۳) گفتم از تو بر دلم هر دم کم از صد غم مباد / زیر لب خندید و گفتا: بیش باد و کم مباد

۴) عالمی در گفت‌وگوی «اوحدی» زان رفته‌اند / کو شب و روز اندرین عالم، به گفت‌وگوی توست

۱۷- کدام بیت فاقد مجاز است؟

۱) خوردیم زخم‌ها که نه خون آمد و نه آه / وه این چه نیش بود که تا استخوان برفت

۲) دلم صد بار می‌گوید که چشم از فتنه برهم نه / دگر ره دیده می‌افتد بر آن بالای فتانم

۳) برآشفت عابد که خاموش باش / تو مرد زبان نیستی، گوش باش

۴) دفتر فکرت بشوی گفتهٔ سعدی بگوی / دامن گوهر بیار بر سر مجلس ببار

۱۸- وزن کدام بیت از تکرار الگوی هجایی مقابل به‌وجود آمده است؟ (– – U – – – U – – – U)

۱) نشاید که خوبان به صحرا روند / همه‌کس شناسند و هر جا روند

۲) مدامم مست می‌دارد نسیم جعد گیسویت / خرابم می‌کند هر دم فریب چشم جادویت

۳) ز کوی مغان رخ مگردان که آن‌جا / فروشند مفتاح مشکل‌گشایی

۴) سحر بلبل حکایت با صبا کرد / که عشق روی گل با ما چه‌ها کرد

۱۹- وزن کدام مصراع در مقابل آن نادرست نوشته شده است؟

۱) مرا طبع از این نوع خواهان نبود: (فعولن فعولن فعولن فعل)

۲) عشق غالب شد و از گوشه‌نشینان صلاح: (فاعلاتن فعلاتن فعلاتن فعلن)

۳) منم یا رب در این دولت که روی یار می‌بینم: (مفاعیلن مفاعیلن مفاعیلن مفاعیلن)

۴) سود بازرگان دریا بی‌خطر ممکن نگردد: (فاعلاتن فاعلاتن فاعلاتن فاعلن)

۲۰- مخاطب یا موضوع کدام بیت با بقیه متفاوت است؟

۱) چه غم دیوار امت را که دارد چون تو پشتیبان / چه باک از موج بحر آن را که باشد نوح کشتی‌بان

۲) ای همه هستی ز تو پیدا شده / خاک ضعیف از تو توانا شده

۳) محمد کآفرینش هست خاکش / هزاران آفرین بر جان پاکش

۴) چو عزمش برآهیخت شمشیر بیم / به معجز میان قمر زد دو نیم

https://konkur.info

علوم و فنون ادبی (۱)

پاسخ‌گویی به سؤال‌های این درس برای همهٔ دانش‌آموزان اجباری است.
وقت پیشنهادی: ۱۵ دقیقه

فصل دوم (درس‌های ۴ تا ۶)
+ کارگاه تحلیل فصل دوم
صفحه‌های ۳۷ تا ۵۸

۲۱- هریک از عبارات زیر به‌ترتیب، به کدام‌یک از گروه‌های زبان‌های ایرانی تعلق دارد؟

ـ آثار برجامانده از این زبان، فرمان‌ها و نامه‌های شاهان هخامنشی است.

ـ با کنارگذاشتن برخی صداهای زبان عربی، الفبای آن را پذیرفت.

ـ یکی از زیرگروه‌های این زبان، زبان پهلوی است.

۱) فارسی باستان ـ فارسی دری ـ فارسی میانه
۲) فارسی دری ـ فارسی باستان ـ فارسی میانه
۳) فارسی میانه ـ فارسی دری ـ فارسی نو
۴) فارسی باستان ـ فارسی میانه ـ فارسی دری

۲۲- همهٔ موارد در رابطه با شعر قرن چهارم و نیمهٔ اول قرن پنجم «کاملاً» درست است؛ به‌جز:

۱) شعر فارسی در این دوره به‌دست رودکی که لقب او «پدر شعر فارسی» است، بنیاد نهاده شد و رایج‌ترین انواع شعر، مدحی، غنایی و حماسی بود.

۲) توجّه شاعران این دوره فقط به واقعیت بیرونی است و آن‌ها می‌کوشند تا فکر و زبان شعر ساده باشد و فکر خود را همان‌گونه که به خاطرشان می‌رسد، بیان کنند.

۳) به‌وجودآمدن شعر حکمی و اندرزی، مربوط به همین دوره است، امّا پختگی آن مربوط به دورهٔ سلجوقیان است و آوردن موعظه در شعر از آغاز قرن چهارم معمول گردید.

۴) در این دوره کسایی اولین کسی بود که در باب موعظه، قصیدهٔ تمام و کمال سرود و ناصرخسرو راه او را ادامه داد.

۲۳- مهم‌ترین دورهٔ تمدن اسلامی ایران در کدام قرن بوده‌است و همچنین شعر غنایی به همت کدام دو شاعر استحکام و قوت یافت؟

۱) قرن چهارم و نیمهٔ اول قرن پنجم ـ عنصری و ناصرخسرو
۲) قرن چهارم و نیمهٔ اول قرن پنجم ـ رودکی و شهید بلخی
۳) قرن سوم و نیمهٔ اول قرن چهارم ـ عنصری و ناصرخسرو
۴) قرن سوم و نیمهٔ اول قرن چهارم ـ رودکی و شهید بلخی

۲۴- مصراع اول کدام بیت دارای سجع متوازی و مصراع دوم آن دارای ادات تشبیه است؟

۱) ای آفتاب اندر نظر تاریک و دلگیر و شرر / آن را که دید او آن قمر در خوبی و حسن و بها
۲) ای چشم جان را توتیا آخر کجا رفتی بیا / تا آب رحمت برزند از صحن آتشدان ما
۳) باغ پر از نعمت من گلبن با زینت من / هیچ ندید و نبود چون تو بهاری صنما
۴) از گلشکر مقصود ما لطف حق است و بود ما / ای بود ما آهن‌صفت و ای لطف حق آهن‌ربا

۲۵- در کدام گزینه، سجع متوازی یافت نمی‌شود؟

۱) نیکبخت آن که خورد و کشت و بدبخت آن که مرد و هشت.
۲) لذت انگور، بیوه داند نه خداوند میوه.
۳) هر که بر زیردستان نبخشاید به جور زبردستان گرفتار آید.
۴) عنفوان شبابم غالب آمدی و هوا و هوس طالب.

https://konkur.info

۲۶- نوع سجع در کدام گزینه با عبارت زیر یکسان است؟

«آن سودا چون سایهٔ نوروز سازنده است و این بیاض چون آفتاب تموزی سوزنده»

۱) طالب علم عزیز است و طالب مال ذلیل است.

۲) وقتی از اوقات با جمعی از آزادگان در بلاد آذربایگان می‌گشتیم و بر حمرای هر چمن و خضرای هر دمن می‌گذشتیم.

۳) چه عزیز است او که تو او را خواهی ور بگریزد او را در راه آری.

۴) فلان را کرم بی‌شمار است و هنر بی‌حساب؛ دارای عزمی است متین و طبعی کریم.

۲۷- در بیت زیر، به‌ترتیب، چند هجای کشیده و بلند وجود دارد؟

«چـه کنـد بنـده کـه بـر جـور تحمّـل نکنـد دل اگـر تنـگ شـود مهـر تبـدّل نکنـد»

۱) ۳-۱۲ ۲) ۲-۱۱ ۳) ۳-۱۱ ۴) ۲-۱۲

۲۸- وزن کدام مصراع با نظم هجایی (U−−U−−U−−U−−) مطابقت دارد؟

۱) تو را دشمنی بـا من از بهـر چیست ۲) که گفت آن روی شهـرآرای بنمای

۳) آتـشی دارم کـه مـی‌سـوزد وجـود ۴) دریغت نیاید بـه هـر کس نـمـایی

۲۹- نوع سجع در کدام گزینه متفاوت است؟

۱) ظالمی را حکایت کنند که هیزم درویشان خریدی به حیف و توانگران را دادی به طرح.

۲) از شبیخون مرگ برحذربودن شرط است و از تنهایی گور یادآوردن شرع.

۳) هر که به تأدیب دنیا راه صواب نگیرد، به تعذیب عقبی گرفتار آید.

۴) الهی شکر که دوستانم عاقل‌اند و دشمنانم احمق.

۳۰- کدام بیت با عبارت زیر قرابت مفهومی دارد؟

«ظاهر درویشی جامهٔ ژنده است و موی سترده و حقیقت آن، دل زنده و نفس مرده.»

۱) حافظ به خود نپوشید ایـن خرقـهٔ مـی‌آلـود ای شـیخ پـاک‌دامـن معـذور دار مـا را

۲) گرچه باطن هـم نـدارم اهـل ظـاهر نیسـتم قصد قربـت مـی‌کـنم هرچنـد طـاهر نیسـتم

۳) تـو ز قـرآن ای پسـر ظـاهر مبـین دیـو آدم را نبینـد جـز کـه طـین

۴) او بـه ظـاهر واعـظ احکـام بـود لیـک در بـاطن صـفیر و دام بـود

https://konkur.info

جامعه‌شناسی (۲)

پاسخ‌گویی به سؤال‌های این درس برای همهٔ دانش‌آموزان اجباری است.
وقت پیشنهادی: ۱۰ دقیقه

فرهنگ جهانی
(نمونه‌های فرهنگ جهانی ۲)
فرهنگ معاصر غرب و نظام نوین جهانی
(باورها و ارزش‌های بنیادین فرهنگ غرب، چگونگی تکوین فرهنگ معاصر غرب)
صفحه‌های ۲۷ تا ۵۴

۳۱- کدام گزینه در دین اسلام مطرح نیست؟

۱) انسان در این دین موجودی مختار، مسئول و خلیفهٔ خداوند در زمین است.

۲) مسئولیت انسان، آبادکردن این جهان است و موظف است که از فساد در آن بپرهیزد.

۳) شقاوت انسان در فراموشی حقیقت الهی خود و دیگر موجودات است.

۴) انسان در فرهنگ اسلام، زیباترین و محبوب‌ترین مخلوق خداوند است.

۳۲- چند مورد از عبارات زیر نادرست است؟

ـ فرعون، نفس‌پرستی خویش را در قالب مفاهیم دینی پنهان می‌کرد.

ـ سکولاریسم آشکار باعث پیدایش پروتستانتیسم شده است.

ـ اروپا در چهار قرن اخیر، کانون شکل‌گیری فرهنگ جدیدی است که به آن فرهنگ غرب می‌گویند.

ـ اومانیسم در بخش‌های مختلف فرهنگ غرب نظیر هنر، ادبیات و حقوق بروز یافته است.

۱) ۲ ۲) ۳ ۳) ۴ ۴) ۱

۳۳- عبارات «لزوم عبور از محدودیت‌های دنیوی و این‌جهانی آدمی» و «انسان به‌عنوان برترین آیت و نشانهٔ خداوند سبحان»، به‌ترتیب، مربوط به کدام فرهنگ می‌شوند؟

۱) خلافت ـ انبیا ۲) انبیا ـ خلافت ۳) دینی اسلام ـ قرآنی ۴) خلافت ـ دینی اسلام

۳۴- به‌ترتیب، عبارات زیر را از حیث درست یا نادرست بودن بررسی کنید.

ـ استبداد قومی هویتی اسلامی داشت، اما به دلیل اینکه پشتوانه‌ای خارج از جهان اسلام نداشت از رویارویی مستقیم با فرهنگ اسلام دوری می‌کرد.

ـ نخبگان کشورهای اسلامی برای مقابله با استعمار در زمان انقلاب اسلامی، از مکاتب و روش‌های غربی استفاده می‌کردند.

ـ دولت‌های استعماری غربی با تکیه بر قدرت سیاسی و فرهنگی خود، بیشتر سیاستمداران جوامع اسلامی را مغلوب ساختند.

۱) غ ـ ص ـ ص ۲) غ ـ غ ـ غ ۳) ص ـ غ ـ ص ۴) غ ـ غ ـ ص

۳۵- پاسخ پرسش‌های زیر به‌ترتیب کدام است؟

ـ در فرهنگ دینی، آبادی دنیا چگونه است؟

ـ تمرکز ادبیات مدرن بر چه چیزی است؟

ـ مبنای حقوق بشر چیست؟

۱) هدف مستقلی نیست و در جهت خدمت به اهداف معنوی است. ـ حالات روانی انسان‌ها در زندگی روزمره ـ فطرت الهی و معنوی انسان‌ها

۲) کنشگران هنجارها و رفتارهای دنیوی خود را توجیه دینی می‌کنند. ـ تأکید بر بعد جسمانی انسان ـ تفکرات اومانیستی

۳) هدف مستقلی نیست و در جهت خدمت به اهداف معنوی است. ـ حالات روانی انسان‌ها در زندگی روزمره ـ تفکرات اومانیستی

۴) کنشگران هنجارها و رفتارهای دنیوی خود را توجیه دینی می‌کنند. ـ تأکید بر بعد جسمانی انسان ـ فطرت الهی انسان

https://konkur.info

۳۶- کدام گزینه مراحل گسترش فرهنگ اسلامی را به‌درستی بیان کرده است؟

۱) قبل از ظهور اسلام، شبه‌جزیرهٔ عربستان، فرهنگ جاهلی قبیله‌ای داشت. ـ فرهنگ اسلام به دلیل قدرت و غنای خود، نیروهـای مهـاجم را در درون خود هضم و جذب می‌کرد. ـ رسول خدا (ص) پیش از رحلت، نامه‌های دعوت به دین خدا را برای امپراتوری‌های ایران و روم فرستاده بود.

۲) در عصر نبوی ارزش‌ها بر اساس روابط عشیره‌ای شکل گرفت. ـ رسول خدا (ص) پس از ۱۳ سال حکومت اسـلامی را تشـکیل داد. ـ در سـال نهـم هجرت، گروه‌های مختلف برای پذیرش اسلام به مدینه آمدند.

۳) خداوند سبحان، پیامبرِ خود را با آیات روشنگر برای تبلیغ توحید فرستاد. ـ رسول خدا (ص) طی ده سال حکومت، موانع سیاسی پـیش روی اسـلام در شبه‌جزیرهٔ عربستان را از بین برد. ـ غلبهٔ قدرت‌هایی مانند سلجوقیان مانع از آشکار شدن ظرفیت‌های فرهنگ اسلامی می‌شد.

۴) عقاید اسلام، فارغ از عملکرد قدرت‌های سیاسی از مرزهای جوامع مختلف عبور کرد. ـ عصر نبوی از زمان پیامبر آغاز شد و در طول خلافـت امـوی، عباسی و عثمانی ادامه یافت. ـ در دوران خلافت، جنوب شرقی شبه‌جزیرهٔ عربستان تحت تأثیر شاهنشاهی ایران بود.

۳۷- به‌ترتیب پاسخ سؤالات زیر کدام است؟

ـ عامل گسترش فلسفه‌های روشنگری چه بود؟

ـ آمیخته شدن مسیحیت با رویکردهای اساطیری، مربوط به کدام سطح از پیامدهای تحریف مسیحیت در قرون وسطی است؟

۱) دنیاگرایی رایج در سطح زندگی مردم ـ زندگی و عمل

۲) حذف پوشش دینی و بازگشت به فرهنگ یونان و رم باستان ـ زندگی و عمل

۳) دنیاگرایی رایج در سطح زندگی مردم ـ اندیشه و نظر

۴) حذف پوشش دینی و بازگشت به فرهنگ یونان و رم باستان ـ اندیشه و نظر

۳۸- در رابطه با جنبهٔ ملکی و ملکوتی علم کدام گزینه صحیح است؟

۱) جنبهٔ ملکی به معنای هدایت انسان به سمت خدا و کمال حقیقی است.

۲) جنبهٔ ملکی، تأمین دنیا و جنبهٔ ملکوتی وسیله‌ای برای کمال دنیا و آخرت است.

۳) جنبهٔ ملکوتی، فقط به آخرت انسان توجه دارد و دنیا را شامل نمی‌شود.

۴) جنبهٔ ملکی و ملکوتی هم معنا و مکمل یکدیگرند.

۳۹- کدام موارد، به‌ترتیب در قرن «نوزدهم و بیستم»، «هفدهم و هجدهم» و «پایان قرن بیستم» به‌وجود آمده‌اند؟

۱) علم تجربی سکولار ـ گرفتار شدن در بحران معرفت‌شناختی ـ شکلی عقل‌گرایانه از روشنگری

۲) دئیسم ـ محدود شدن به شناخت حسی و تجربی ـ ناتوانی علم از داوری کردن دربارهٔ ارزش‌ها و هنجارها

۳) دانش ابزاری در خدمت اهداف دنیوی ـ روشنگری همراه با شناخت عقلی ـ عدم امکان تشخیص خوب یا بد بودن هنجارها و رفتارها

۴) نپذیرفتن وحی ـ افول حس‌گرایی ـ سلب شدن امکان تشخیص درست یا غلط بودن باورها و اندیشه‌ها

۴۰- به‌ترتیب حروف الفبا کدام گزینه، جدول زیر را کامل می‌کند؟

ب	الف	فئودالیسم	انقلاب فرانسه
تحول سکولاریسم عملی به سکولاریسم نظری	**آزادی انسان از همهٔ ارزش‌های متعالی که مستقل از اوست.**	**ج**	**د**

۱) لیبرالیسم ـ فلسفهٔ روشنگری ـ کشاورزان اجازهٔ جابه‌جایی و تحرک نداشـتند. ـ ریشـه در رنسـانس و اندیشـه‌هـای فلسـفی روشـنگری و تغییـرات اجتماعی مربوط به انقلاب صنعتی دارد که می‌خواست عملکرد خود را توجیه دینی نماید.

۲) سکولاریسم ـ نهضت‌های پروتستانی ـ نظام ارباب، رعیتی در غرب ـ اندیشه سیاسی جدیدی بود که براساس اصالت بخشیدن به انسان دنیوی شـکل گرفت و به‌دنبال حاکمیت ارزش‌های الهی نبود، بلکه متناسب با نظام سیاسی کاملاً دنیوی بود.

۳) لیبرالیسم ـ فلسفهٔ روشنگری ـ کشاورزان وابسته به زمین‌های اربابان خود بودند و امکان جابه‌جـایی نداشـتند. ـ ریشـه در رنسـانس و اندیشـه‌هـای فلسفی روشنگری و تغییرات اجتماعی مربوط به انقلاب صنعتی دارد.

۴) اومانیسم ـ فلسفهٔ روشنگری ـ نوعی برده‌داری بود. ـ نخستین انقلاب لیبرال در جهان که الهام‌بخش انقلاب‌های دیگری شـد کـه پـس از سـه دهـه سراسر جهان را فرا گرفت.

https://konkur.info

روان‌شناسی

پاسخ‌گویی به سؤال‌های این درس برای همهٔ دانش‌آموزان اجباری است.
وقت پیشنهادی: ۱۰ دقیقه

روان‌شناسی رشد
صفحه‌های ۳۴ تا ۶۵

۴۱- در رابطه با کودکی که برای برقراری ارتباط با دیگران به آن‌ها لبخند می‌زند، کدام عبارت نادرست است؟

۱) بروز این رفتار تقریباً مصادف با کسب مهارت بالا نگه داشتن چانه و سینه است.

۲) این رفتار نشان‌دهندهٔ رشد اجتماعی کودک است.

۳) این رفتار پس از ویژگی ترسیدن از غریبه‌ها ظهور می‌یابد.

۴) این کودک بیش از ۲ ماه سن دارد.

۴۲- هر کدام از موارد زیر به‌ترتیب مربوط به کدام مورد است؟

ـ شاخص‌ترین جنبهٔ رشد

ـ فراحافظه

۱) هیجانی ـ یادگیری در مورد چرایی به حافظه سپردن اطلاعات

۲) جسمانی، حرکتی ـ یادگیری در مورد چرایی به حافظه سپردن اطلاعات

۳) هیجانی ـ یادگیری در مورد چگونگی به حافظه سپردن اطلاعات

۴) جسمانی، حرکتی ـ یادگیری در مورد چگونگی به حافظه سپردن اطلاعات

۴۳- براساس نوع پردازش، تعیین کنید که کدام شخص احتمالاً رشد شناختی بیشتری دارد؟

۱) امین به پدرش می‌گوید: من نمی‌توانم به راحتی بر اطلاعات مورد نظرم متمرکز شوم.

۲) رضا می‌گوید: بهتر است اول ماشین لباسشویی بخریم و بعد اتو؛ چون بزرگ‌تر است.

۳) یاسمن در صحبت با مادرش، اشاره می‌کند که اگر امروز تعطیل شد، به اقوام سر بزنیم.

۴) زهرا با وجود شواهد خلاف استدلالش همچنان بر آن تأکید دارد.

۴۴- فائزه تازه به سن مهدکودک رفتن رسیده و پس از چند هفته حضور، مادر فائزه از مربی مهد جویای شرایط او می‌شود. به‌ترتیب هر یک از بخش‌های مشخص‌شده در گزارش مربی مهد، اشاره به کدام یک از ابعاد رشد فائزه دارد؟

«فائزه خیلی بهتر از اکثر بچه‌ها با محیط تازه خو گرفته است. بیشتر اوقات کنار باقی بچه‌ها مشغول نقاشی کشیدن می‌شود و به نسبت روز اول راحت‌تر و با استفاده از کلمات متنوع‌تری حرف می‌زند. دیروز هم که پای یکی از دوستانش زخم شده بود، فائزه می‌توانست ناراحتی دوستش را متوجه بشود و برای کمک گرفتن سراغ من آمد.»

۱) هیجانی ـ اجتماعی ـ اخلاقی
۲) اجتماعی ـ شناختی ـ هیجانی
۳) هیجانی ـ اجتماعی ـ شناختی
۴) اجتماعی ـ اجتماعی ـ هیجانی

۴۵- انتخاب کدام رویکرد فرزندپروری مطابق آموزه‌های حدیث «الولد سید سبع سنین و عبد سبع سنین و وزیر سبع سنین» نادرست است؟

۱) زهرا ۱۰ سالش است و مادرش تلاش می‌کند تا عواطف و احساسات صحیح را در او رشد دهد.

۲) پدر سینا پس از تولد او و برای الگوی بهتری بودن، بیشتر از قبل مراقب رفتار و گفتار خود است.

۳) علی ۱۵ ساله است و مادرش اصرار دارد در امور روزمرهٔ زندگی از او مشورت بگیرد.

۴) سمیه به دبستان می‌رود و خانواده‌اش تلاش می‌کنند تا به او ارزش‌ها و زشتی‌ها را بیاموزند.

https://konkur.info

۴۶- کدام گزینه دربارهٔ رشد هویت در نوجوانی درست است؟

۱) پدیده‌ای است که تنها در ارتباط با خود فرد شکل می‌گیرد.

۲) مرزی است که میان خودخواهی و نگرانی برای دیگران جابه‌جا می‌شود.

۳) اغلب در بعد رفتاری انسان در اجتماع نمود می‌یابد.

۴) به معنای گذر از سردرگمی به سوی کشف خود است.

۴۷- در کدام گزینه، تغییرات رشدی آورده شدهٔ دورهٔ نوجوانی تماماً کیفی و اساسی هستند؟

۱) سرعت تفکر ـ گرایش به گروه همسالان ـ فراحافظه ـ سبک پردازش مفهومی

۲) توجه گزینشی ـ قضاوت در مورد مسائل اخلاقی ـ رشد اندام‌های داخلی ـ تحول اخلاقی و ارزشی

۳) جست‌وجو به دنبال تقویت حافظه ـ ویژگی‌های جنسی اولیه ـ سبک پردازش مفهومی ـ تفکر فرضی

۴) تفکر فرضی ـ تغییر جهت تفکر به صورت لحظه‌ای ـ رشد قد و وزن ـ سازگاری با ویژگی‌های تکلیف

۴۸- یک کودک ۶ ماههٔ بهنجار را برای سنجش قد و وزن به خانهٔ بهداشت آورده‌اند، وزن این کودک را ۵ کیلو و ۴۰۰ گرم یادداشت کردند، این کودک به احتمال زیاد در بدو تولد ... گرم وزن داشته است.

۱) ۱۸۰۰ ۲) ۲۰۰۰ ۳) ۲۲۰۰ ۴) ۲۷۰۰

۴۹- کدام گزینه راجع‌به رشد اخلاقی درست است؟

۱) با رشد آن، شخص مرز خودخواهی و دگرخواهی را محکم‌تر می‌کند.

۲) یکی از وظایف اخلاقی، متمایز ساختن مرز میان خود و دیگری است.

۳) رشد قضاوت و استدلال، در استقلال یافتن از والدین نقش مهمی دارد.

۴) با شکل‌گیری عناصر شناختی و تبدیل آن‌ها به عقاید، رفتار اخلاقی شکل می‌گیرد.

۵۰- توصیه‌های پیشنهادی به پیامدهای تغییرات شناختی «آرمان‌گرایی نوجوانان» و «حساسیت داشتن نسبت به انتقاد دیگران» در کدام گزینه به‌ترتیب بیان شده‌اند؟

۱) باید به نوجوانان کمک کرد تا دریابند جوامع و افراد آمیزه‌ای از محاسن و معایب هستند. ـ باید ویژگی‌های منحصر به فرد نوجوانان را پذیرفت.

۲) باید به نوجوانان کمک کرد تا دریابند جوامع و افراد آمیزه‌ای از محاسن و معایب هستند. ـ بهتر است در حضور دیگران از نوجوانان عیب‌جویی نشود.

۳) باید ویژگی‌های منحصر به فرد نوجوانان را پذیرفت تا در زمان مناسب دیدگاه متعادل‌تری ایجاد شود. ـ بهتر است در حضور دیگران از نوجوانان عیب‌جویی نشود.

۴) باید ویژگی‌های منحصر به فرد نوجوانان را پذیرفت تا در زمان مناسب دیدگاه متعادل‌تری ایجاد شود. ـ به جای نوجوانان تصمیم‌گیری نشود.

https://konkur.info

عربی زبان قرآن (۲)

پاسخ‌گویی به سؤال‌های این درس برای همهٔ دانش‌آموزان اجباری است.
وقت پیشنهادی: ۱۰ دقیقه

عَجائِبُ الْمَخلوقاتِ
تأثيرُ اللُّغَةِ الْفارِسيَّةِ عَلى اللُّغَةِ الْعَرَبيَّةِ
درس‌های ۳ و ۴
صفحه‌های ۳۱ تا ۶۴

■■ عيِّن الأنسب للجواب عن التّرجمة من أو إلى العربيّة (۵۱ - ۵۵)

۵۱- «إذا نزل طيرٌ على رأس حيّة الصّحراء الّتي وضَعت ذنبها في الرِّمال و وقفت كالعصا، تصيده!»:

۱) هرگاه پرنده‌ای روی سر مار صحرایی که دُم در شن قرار داده و مانند عصایی ایستاده است، فرود آید، شکارش می‌شود!

۲) اگر پرنده‌ای روی سر مار صحرا که دُم خود را داخل شن‌ها قرار داده و مانند عصا ایستاده است، فرود بیاید آن را شکار می‌کند!

۳) هرگاه پرنده‌ای بر سر مار صحرایی فرود آید که دمش در شن‌ها فرو شده و مثل یک عصا ایستاده است، او را صید می‌کند!

۴) اگر پرنده‌ای روی سر مار صحرا نشست که دُمش داخل شن‌ها قرار داده شده و مانند عصا ایستاده، او را شکار می‌کند!

۵۲- «أ تعلمُ أنّ هناك سنجاباً في هذه الغابة يقفز من شجرةٍ إلى شجرةٍ أخرى و يقدر أن يطيرَ أكثَر من مئة و خمسين قدماً في قفزة واحدة!»:

۱) آیا می‌دانی که در این جنگل سنجابی وجود دارد که از درختی به درختی دیگر می‌پرد و می‌تواند در یک پرش بیشتر از صد و پنجاه قدم پرواز کند!

۲) آیا می‌دانستی که در این جنگل سنجابی هست که از یک درخت به درخت دیگری می‌پرد و قادر خواهد بود در یک بار پریدن بیشتر از صد و پنجاه قدم پرواز کند!

۳) آیا می‌دانی که آنجا در جنگل یک سنجاب از درختی به درخت دیگری پرش می‌کند و قادر است در یک جهش بیشتر از صد و پنجاه قدم بپرد!

۴) آیا اطلاع داری که در آن جنگل سنجابی هست که از درختی به درختی دیگر پرش می‌کند و می‌تواند تنها در یک بار پریدن بیشتر از صد و پنج قدم بپرد!

۵۳- «هذا الأمرُ طبيعيٌّ أن تتغيّر أصوات بعض الكلمات عند الدخول في لغةٍ أُخرى!»:

۱) این مسئله، طبیعی است که آواهای برخی واژگان هنگامِ ورودشان به زبان دیگری تغییر می‌کند!

۲) اینکه صداهای برخی کلمات در زمان داخل شدن به زبان دیگر دگرگون شود مسئله‌ای طبیعی است!

۳) این امر، طبیعی است که صداهای بعضی از واژه‌ها هنگام وارد شدن به زبانی دیگر تغییر کند!

۴) طبیعی است این امر که برخی کلمات هنگام ورود به یک زبان دیگر، صداهایشان دگرگون شود!

۵۴- عيّن الصّحيح:

۱) إن تَحترم شَخصاً يحترمكَ الشّخصُ أيضاً!: چنانچه به شخصی احترام بگذاری آن شخص نیز به تو احترام می‌گذارد!

۲) لَن يَقدرَ صَيّادٌ أن يَصيدَ الأسماكَ دون الشّبكة في البِحار!: یک شکارچی بدون توری در دریاها نخواهد توانست ماهیان را شکارکند!

۳) بَنى الطّائر عشّاً على الشَّجَر حتّى يَستَريح فيه!: پرنده لانه‌ای بر روی یک درخت ساخت تا در آن استراحت کند!

۴) اليَوم عيدٌ لَنا فاشتَدّ سُرور النّاس لذلك!: امروز عیدی برای ما است پس به‌خاطر آن شادی مردم شدت می‌یابد!

https://konkur.info

۵۵- **عيّن الصَّحيح: «واژه‌نامه‌ای خریدم تا آن را به مدرسه‌ام هدیه دهم!»**

۱) إشتَريتُ المُعجم حتّى أُهدِيه إلى مدرستي!
۲) إشتريت مُعجماً حتّى أُهديه إلى مدرستي!
۳) إشتريتُ مُعجماً حتّى أُهدِيها إلى مدرستي!
۴) أشترى مُعجماً حتّى أُهديه إلى مدرستي!

۵۶- **عيِّن الخطأ حَسَب التّوضيحات:**

۱) الميزانُ آلة تُستعملُ لقياس وزن الشَّيءِ أو ثِقله!
۲) الإناءُ ظرفٌ يُستعملُ لِأكل الماء فقط!
۳) المُلمَّعُ أَبيات فارسيّة مَمزوجَة بِالعَرَبيَّة!
۴) الحُوت الأزرَق يُعَدّ أكبرَ الحيواناتِ الحيّة في العالَم!

۵۷- **عيّن الصّحيح في التحليل الصّرفيّ و الاعراب: «بَعد أن يَتناول التمساح طعامه يَقتربُ منه نوع من الطيور!»**

۱) نوع: اسم – مفرد مذكر – نكرة – معرب / مبتدأ و مرفوع، و الجملة اسمية

۲) طعام: اسم – مفرد مذكّر – اسم مبالغة (اشتقاقه من مادّة «ط ع م») / مفعول و منصوب

۳) يتناول: فعل مضارع – للغائب – مزيد ثلاثي (من باب تفاعل) – لازم / فاعله «التمساح»، الجملة فعلية

۴) يقترب: مضارع – للغائب – مزيد ثلاثي (من باب افتعال، مصدره: اقتِراب) / فعل و فاعله «نوع»؛ و الجملة فعلية

۵۸- **عين ما فيه مُعرَّف بـ (الـ) أكثر:**

۱) يَستَطيعُ الغَوّاصونَ التِقاطَ صُوَرٍ في أَضواءِ هذه الأسماكِ!

۲) عالِمٌ يُنتَفَعُ بِعِلمه، خَيرٌ مِن ألفِ عابِدٍ!

۳) لِلبَطَّةِ غُدَّةٌ بِالقُربِ مِن ذنَبِها!

۴) اللّغةُ العربيّةُ لغةُ الإسلام!

۵۹- **عيّن جواب الشرط يختلف نوعه عن الباقي:**

۱) من نظر إلى حياةِ العلماء فهم أهميّة الدّراسة!

۲) من علّمَ النّاسَ علماً فهم يَحترِمونه اِحتراماً!

۳) قال أبي: إذا رحمت المِسكين فتحت لكَ أبواب السّماء!

۴) ﴿من قُتل مظلوماً فقد جعلنا لِوليّه سُلطاناً﴾

۶۰- **عيّن ما ليس فيه معادلٌ للمضارع الإلتزامي الفارسيّ:**

۱) إستطاع أخي أن يسافر إلى البلدان المختلفة!
۲) تجتهد فاطمة كثيراً حتّى تُصبح رسّامة ناجحة!
۳) يدرس الطلّاب بجدٍّ لكي ينجحوا في الإمتحان!
۴) يتوكّل المؤمنون على الله لتَجنُّب شرّ الشيطان!

https://konkur.info

عربی زبان قرآن (۱)

پاسخ‌گویی به سؤال‌های این درس برای همهٔ دانش‌آموزان اجباری است.
وقت پیشنهادی: ۱۰ دقیقه

مَطرُ السَّمَکِ
اَلتَّعایُشُ السِّلمیُّ
درس‌های ۳ و ۴
صفحه‌های ۲۳ تا ۴۶

■■ عیّن الأنسب للجواب عن التّرجمة أو المفهوم من أو إلى العربيّة (۶۱ - ۶۶)

۶۱- ﴿وَ أنزَلَ مِنَ السَّماءِ ماءً فَأخرَجَ بِهِ مِنَ الثَّمراتِ رِزقاً لَکُم﴾:

۱) و آبی را از آسمان فرود آورد، پس به وسیلهٔ آن برای شما از میوه‌ها روزی خارج می‌کند!

۲) و از آسمان آبی را فرو فرستاد، پس به وسیلهٔ آن از میوه‌ها برای شما روزی بیرون آورد!

۳) و از آسمان آبی فرود آمد، پس به وسیلهٔ آن از میوه‌ها برایتان روزی خارج کرد!

۴) و آبی از آسمان نازل شد، پس با آن از میوه‌ها برای شما روزی بیرون آمد!

۶۲- «هَل تُصدّقنَ أنّ الأعاصِيرَ القويّة تَسحَبُ الأشياء الثقيلة من الأرضِ إلى السّماء؟!»:

۱) آیا باور می‌کنی که گردبادهای قوی چیزهای سنگین را از زمین به آسمان‌ها می‌برَد؟!

۲) آیا باور می‌کنید که گردبادهای نیرومند چیزهای سنگین را از زمین به آسمان می‌کشند؟!

۳) آیا راست می‌گویی که گردبادهای قوی اشیای سنگین را از زمین به آسمان می‌برَد؟!

۴) آیا راست می‌گویید که بادهای نیرومند اشیای سنگین را از زمین به آسمان می‌کشند؟!

۶۳- «يأخُذُ النّاسُ الأسماکَ الّتي تَتساقَطُ من السَّماءِ لِطبخِها و تَناوُلِها!»:

۱) مردم ماهیانی را که پی‌درپی از آسمان می‌ریزند برای پختن و خوردن می‌برند!

۲) مردم ماهی‌هایی را که از آسمان پی‌درپی می‌ریختند، برای پختن و خوردن آن‌ها می‌برند!

۳) مردم ماهی‌هایی را که از آسمان پی‌درپی می‌ریزند، برای پختن آن‌ها و خوردنشان می‌برند!

۴) مردم ماهیانی را که پی‌درپی از آسمان می‌ریختند، برای پختن آن‌ها و خوردنشان می‌برند!

۶۴- عیّن الصّحيح:

۱) عُملاء الأعداء يَدعون إلَى التَّفرِقَةِ و الابتعاد عن الوَحدَة!: مزدور دشمن به تفرقه و دورشدن از همبستگی فرامی‌خواند!

۲) في الحَقائب فُرشاةُ الأسنانِ و المِنشَفَةُ و دَفتَرُ الذِّكريات!: در کیف‌ها، مسواک و حوله و دفتر یادداشت است!

۳) تعلَّموا و عَلِّموا و تَفَقَّهوا و لا تَموتوا جُهّالاً!: یاد بدهید و یاد بگیرید و دانش بیاموزید و نادان نمیرید!

۴) إن تُجالسوا المُؤمِنين ينفَعوكم و إن تُماشوهم ينفَعوكم!: اگر با مؤمنان همنشینی کنید به شما سود می‌رسانند و اگر با ایشان همراهی کنید به شما نفع می‌رسانند!

۶۵- «استاد توانمند دانشگاه درس‌های زندگی را به ما یاد می‌دهد و عدم پافشاری بر نقاط اختلاف و بر دشمنی از نصیحت‌هایش برای ما است!»؛ عیّن الصّحيح:

۱) يُعَلِّمنا أُستاذُ الجامعة الحاذِقُ دروس الحياة و عدم الإصرار على نِقاط الخِلافِ و علَى الأعداء مِن نَصائحِهِ لَنا!

۲) أُستاذُ الجامعة حاذِقٌ و هوَ يَتَعَلّمنا دروس الحياة و عدم الإصرار على نِقاط الخِلافِ و علَى العَداوَة مِن نَصائحِهِ لَنا!

۳) أُستاذُ الجامعة الحاذِقُ يُعَلِّمنا دروس الحياة و عدم الإصرار على نِقاط الخِلافِ و علَى العَداوَة مِن نَصائحِهِ لَنا!

۴) يَعلَمُنا أُستاذُ الجامعة الحاذِقُ دروس الحياة و عدم الإصرار على نِقاط الخِلافِ و علَى العَدوّ نَصيحَته لَنا!

https://konkur.info

۶۶- عيّن الصّحيح في المفهوم: «مثَلُ المؤمن كَمَثَل العطّار إن جالَستَهُ نَفَعَكَ!»

۱) هم‌نشین تو از تو بِه باید / تا تو را عقل و دین بیفزاید ۲) یار بد بدتر بود از مار بد!

۳) مشک آن است که خود ببوید / نه آن‌که عطار بگوید ۴) ﴿إنَّ مَعَ العُسرِ يُسراً﴾

۶۷- عيّن الصّحيح في ضبط حركات الحروف:

۱) في تَعاليمِنا الدينيَّةِ يُؤكَّدُ على التَّعايَش السِّلميّ! ۲) سوفَ نَشتَرِكُ في المُسابِقاتِ جَميعاً!

۳) أيُّها المُؤمِنونُ! اِبتَعِدوا عَمّا حَرَّمَه اللهُ! ۴) مَن أرادَ أن يُفرِّقَ المُسلِمينَ فَهُو مِن الأعداءِ!

۶۸- عيّن الخطأ عن الأفعال المُعيَّنة في العبارات التّالية:

۱) الطّلاب اجتمعوا حول ذلك المعلّم المُشفق في المكتبة أمسِ! (من باب الافتعال)

۲) في اليوم الماضي عصفت رياحٌ شديدةٌ و خَرَّبَت بيوتنا الجميلة جنبَ شاطئ البحر! (من باب التفعيل)

۳) لا تتحرّك عينُ البومة ولكنّها تعوّض هذا النّقص بتَحريك رأسها! (من باب التفعّل – من باب التفعيل)

۴) يا أصدقائي! تعلّموا العلوم النّافعة و تَواضَعوا لِمَن تتعلّمون منه و لِمَن تُعلّمونه! (من باب التَّفاعُل – من باب التفعّل)

۶۹- عيّن فعل «اخرج» ليسَ مزيداً ثلاثيّاً:

۱) اخرج المعلّم ذلك الطالب من الصفّ لأنّه لم يحترم زميله!

۲) لأخي الصّغير مشكلة و أُريد أن اخرجه من المشكلة!

۳) نور العلم قد أخرَج أبناء البشر من ظلمة الجهل!

۴) قلتُ لأُمّي متى أستطيع أن اخرج من البيت للذّهاب إلى الملعب!

۷۰- في أيّ عبارة ما جاء فعل من باب الاستفعال؟

۱) كانت البنات يستمعنَ إلى قصص جدّتهنّ بدقّة!

۲) يَستخدم المُهندس أدوات جديدة لبناء الجسور!

۳) المُزارعون استخرجوا المياه من آبار قريتهم!

۴) اِسترجع التّلميذ الكتب بعد أن قرأها زميله!

https://konkur.info

فلسفهٔ یازدهم

پاسخ‌گویی به سؤال‌های این درس برای همهٔ دانش‌آموزان اجباری است.
وقت پیشنهادی: ۱۰ دقیقه

فلسفه و ابعاد آن
(فلسفه و زندگی، آغاز تاریخی فلسفه)
صفحه‌های ۱۹ تا ۳۵

۷۱- کدام گزینه دربارهٔ ارتباط باورها و رفتارهای انسان درست است؟

۱) باورهای هر کس مختص به خود او و منحصر به فرد می‌باشد.

۲) رفتارهای انسان علتی برای ریشه‌های فکری او است.

۳) اندیشیدن فیلسوفانه یعنی تأمل دربارهٔ زندگی و امور مهم آن.

۴) تفکر فلسفی امری عام و همگانی است اما لزوماً به نتیجه درست نمی‌انجامد.

۷۲- فیلسوفان به کمک منطق ...

۱) همهٔ مسائل زندگی را درمی‌یابند.
۲) حقیقت را کشف می‌کنند.
۳) تنها به فهم عالم هستی می‌رسند.
۴) اندیشه‌های فلسفی درست را می‌شناسند.

۷۳- اگر بخواهیم ویژگی‌های فیلسوف واقعی که او را از سایر افراد متمایز می‌کند بیان کنیم، کدام توصیف به درستی بیان شده است؟

۱) او دربارهٔ استدلال‌ها می‌اندیشد و بعد در هر حالت آن‌ها را می‌پذیرد.

۲) تابع استدلال توام با افکار اشخاص و افراد است.

۳) دربارهٔ مسائلی فلسفی چون آزادی، عدالت و ... می‌اندیشد.

۴) هیچ سخنی را بدون دلیل نمی‌پذیرد و عقیده‌اش را بر پایهٔ خیالات، تبلیغات و تعصب بنا نمی‌کند.

۷۴- کدام گزینه مطابق با نتایج تمثیل غار افلاطون است؟

۱) شاید هیچ راهی برای نائل شدن به شناخت جهان واقعی وجود نداشته باشد.

۲) ممکن است هر آنچه که ما تاکنون شناخته‌ایم، تنها سایه‌ای از حقیقت باشد.

۳) ما از زنجیرهای شناختیِ خود رها شده‌ایم و با خروج از غار، به معرفت حقیقی رسیده‌ایم.

۴) فردی که در بند اسارت است و در غار محبوس شده نیز ممکن است حقیقت را فهمیده باشد.

۷۵- کدام گزینه در مورد افکار و عقاید فاقد پشتوانهٔ عقلی و منطقی محکم، نادرست است؟

۱) اکثر افراد جامعه بدون دلیل آن‌ها را پذیرفته‌اند.

۲) این‌گونه افکار در بسیاری از مواقع توسط افراد یک جامعه پذیرفته می‌شوند.

۳) این افکار بر اثر مرور زمان و یا انتقال از نسلی به نسل دیگر به صورت یک عادت درآمده است.

۴) افراد متفکر و اندیشمند این قبیل افکار را مورد نقد و ارزیابی قرار داده و به هیچ وجه آن‌ها را نمی‌پذیرند.

https://konkur.info

۷۶- کدام مورد دربارهٔ آغاز تاریخی فلسفه درست می‌باشد؟

۱) برای فلسفه نمی‌توان آغاز زمانی تعیین کرد اما می‌توان گفت که برای اولین‌بار در کدام مکان پدید آمده است.

۲) مشاهدهٔ تمدن در جایی نشان‌دهندهٔ وجود تفکر در مسائل اساسی در آن‌جا است.

۳) تمدن‌های چین و هند بعد از تمدن یونان مهد تفکر فلسفی بودند.

۴) اوپانیشادها شامل سروده‌های زرتشت و گاتاها شامل متون هندو می‌باشد.

۷۷- چرا مورخان فلسفه تالس را نخستین اندیشمند فلسفی می‌دانند؟

۱) او اولین کسی است که اندیشه‌های فلسفی مشخص داشت.

۲) بخشی از نوشته‌های فلسفی او به جای مانده است.

۳) او نخستین کسی بود که به تغییرات طبیعت توجه کرد.

۴) تفکر در باب منشاء به وجود آمدن پدیده‌های طبیعی با او آغاز شد.

۷۸- کدام عبارت با عقاید هراکلیتوس سازگار نیست؟

۱) هراکلیتوس به وحدت و اجتماعِ ضدین در امری واحد قائل بود.

۲) او پیدایش جهان را حاصل یک ستیز اجتناب‌ناپذیر می‌دانست.

۳) او می‌گفت دگرگونی قانون زندگی است و بر همه چیز فرمان می‌راند.

۴) از نظر هراکلیتوس به‌جز وجود، هیچ چیز ثابتی در این جهان وجود ندارد.

۷۹- کدام گزینه هماهنگ با نظر پارمنیدس نیست؟

۱) عقل انسان حکم می‌کند که «نیستی هست» تناقض‌آمیز است.

۲) بودن و شدن برای نخستین بار از طریق پارمنیدس تحلیل و تبیین دقیق شد.

۳) غیر از خداوند هیچ موجودی قابلیت تغییر چیزی در عالم را ندارد.

۴) هر آنچه در جهان و بیرون جهان وجود دارد همگی ثابت هستند و تغییر و تحولی ندارند.

۸۰- علت ظهور سوفیست‌ها در جامعهٔ یونان چه بود؟

۱) آراء و نظریات گوناگون و غالباً متضاد

۲) بی‌اعتباری علم و اندیشه در جامعهٔ یونان

۳) رواج فن سخنوری و غلبه بر رقیب به جای حق‌طلبی

۴) آشفتگی فکری ناشی از نظریات گوناگون موجود در جامعه

https://konkur.info

اقتصاد

پاسخ‌گویی به سؤال‌های این درس برای همهٔ دانش‌آموزان اجباری است.
وقت پیشنهادی: ۱۰ دقیقه

بازیگران اصلی در میدان اقتصاد
(درس پنجم تا هفتم)
صفحه‌های ۴۳ تا ۸۰

۸۱-

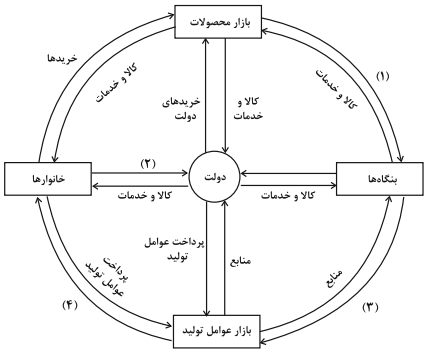

با توجه نمودار جریان چرخشی تعاملات بین خانوارها، بنگاه‌ها و دولت، عبارات کدام گزینه به‌ترتیب تکمیل‌کنندهٔ شماره‌های ۱ تا ۴ مشخص شده در نمودار می‌باشد؟

۱) خریدها ـ یارانه ـ پرداخت‌های عوامل تولید ـ درآمد خانوار

۲) درآمد ـ یارانه ـ درآمد خانوار ـ پرداخت‌های عوامل تولید

۳) درآمد ـ مالیات ـ پرداخت‌های عوامل تولید ـ درآمد خانوار

۴) خریدها ـ مالیات ـ درآمد خانوار ـ پرداخت‌های عوامل تولید

۸۲- به‌ترتیب، کدام گزینه جای خالی را به درستی تکمیل می‌کند و پاسخ صحیح سؤالات زیر است؟

الف) کالای پست کالایی است که با کاهش درآمد، تقاضا برای آن ... می‌شود و با افزایش درآمد میزان مصرف آن کالا ... می‌یابد.

ب) زمانی که قیمت بنزین افزایش می‌یابد، تقاضا برای اتومبیل در بازار ... می‌یابد.

ج) افزایش قیمت گوشت سفید باعث ... در میزان تقاضا برای گوشت قرمز خواهد شد.

د) در صورتی که تقاضا برای یک کالا، بدون تغییر قیمت آن زیاد شود، کدام نتیجه منطقی است؟

۱) کم ـ افزایش ـ افزایش ـ کاهش ـ کالای موردنظر کالای مد است.

۲) کم ـ افزایش ـ افزایش ـ کاهش ـ کالای موردنظر یک کالای پست است.

۳) زیاد ـ کاهش ـ کاهش ـ افزایش ـ کالای موردنظر یک کالای پست است.

۴) زیاد ـ کاهش ـ کاهش ـ افزایش ـ کالای موردنظر کالای مد است.

۸۳-

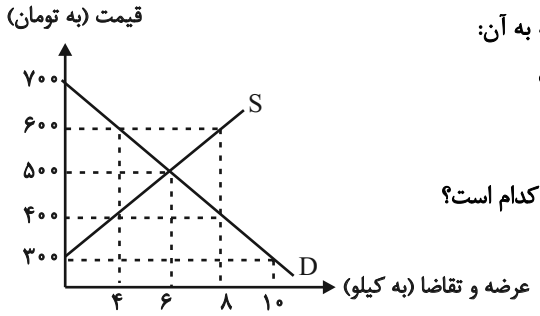

نمودار زیر، بیانگر مقادیر عرضه و تقاضای یک کالا در قیمت‌های مختلف است، با توجه به آن:

الف) تفاضل مقدار تقاضای تعادلی و میزان تقاضا در قیمت ۷۰۰ تومان، چند کیلو است؟

ب) در قیمت ۶۰۰ تومان و ۳۰۰ تومان، به‌ترتیب بازار با چه وضعیتی روبه‌رو است؟

ج) در کدام سطح از قیمت و مقدار، دریافتی تولیدکننده به حداکثر می‌رسد و مقدار آن کدام است؟

د) کدام عامل موجب از بین رفتن فاصله بین عرضه و تقاضا و هماهنگی رفتار اقتصادی تولیدکننده و مصرف‌کننده در سطح قیمت ۴۰۰ تومان می‌شود؟

۱) الف) ۶، ب) کمبود عرضه‌ای معادل ۴ کیلو ـ مازاد عرضه‌ای معادل ۱۰ کیلو، ج) ۶۰۰ و ۸ ـ ۴۲۰۰، د) ۱۰۰ تومان افزایش قیمت

۲) الف) ۴، ب) کمبود تقاضایی معادل ۴ کیلو ـ مازاد تقاضایی معادل ۱۰ کیلو، ج) ۶۰۰ و ۸ ـ ۴۲۰۰، د) ۱۰۰ تومان کاهش قیمت

۳) الف) ۶، ب) مازاد عرضه‌ای معادل ۴ کیلو ـ کمبود عرضه‌ای معادل ۱۰ کیلو، ج) ۵۰۰ و ۶ ـ ۳۰۰۰، د) ۱۰۰ تومان افزایش قیمت

۴) الف) ۴، ب) کمبود عرضه‌ای معادل ۴ کیلو ـ مازاد عرضه‌ای معادل ۱۰ کیلو، ج) ۵۰۰ و ۶ ـ ۳۰۰۰، د) ۱۰۰ تومان کاهش قیمت

محل انجام محاسبات

https://konkur.info

۸۴- جدول روبه‌رو بیانگر میزان «تقاضا، عرضه و قیمت» یک کالای فرضی در بازار می‌باشد، با توجه به این جدول:

ردیف	قیمت (به ریال)	مقدار تقاضا (به کیلو)	مقدار عرضه (به کیلو)
۱	۵۰	۱۸۰۰	۰
۲	۱۰۰	۱۵۰۰	۳۰۰
۳	۱۵۰	۱۲۰۰	۶۰۰
۴	۲۰۰	۹۰۰	۹۰۰
۵	۲۵۰	۶۰۰	۱۲۰۰
۶	۳۰۰	۳۰۰	۱۵۰۰
۷	۳۵۰	۰	۱۸۰۰

الف) کدام ردیف جدول «کمبود عرضه» را نشان می‌دهد؟

ب) در کدام ردیف‌های جدول با «مازاد عرضه» روبه‌رو هستیم؟

ج) کدام ردیف، قیمت و مقدار تعادلی را نشان می‌دهد؟

۱) ردیف ۵ ـ ردیف‌های ۴، ۵ و ۶ ـ ردیف ۷

۲) ردیف ۳ ـ ردیف‌های ۵، ۶ و ۷ ـ ردیف ۴

۳) ردیف ۵ ـ ردیف‌های ۱، ۲ و ۳ ـ ردیف ۴

۴) ردیف ۳ ـ ردیف‌های ۲، ۳ و ۴ ـ ردیف ۷

۸۵- کدام‌یک از عبارات زیر در رابطه با واقعیت، نادرست است؟

الف) ایجاد «سازمان آتش‌نشانی»، «سازمان استاندارد»، «نیروگاه برق» نمونه‌هایی از وظیفهٔ دولت در زمینهٔ «ارائه کالاها و خدمات عمومی» می‌باشد.

ب) در مالیات بر ارزش افزوده مالیات پرداخت شدهٔ تولیدکنندگان قبلی به مالیات بر فروش بعدی اضافه می‌شود. به عبارت دیگر کالا و خدمات نهـایی و واسطه‌ای مشمول پرداخت مالیات‌اند.

پ) در مالیات مستقیم، مبلغی به عنوان مالیات از درآمد و دارایی افراد دریافت می‌شود؛ اما در مالیات غیرمستقیم، مالیات به صورت بخشی از قیمت کالا از مشتری گرفته می‌شود.

ت) اگر مجموع میزان مالیات‌های غیرمستقیم در یک جامعه برابر با ۱۲۰ میلیون تومان و میزان مالیات بر مصرف نیز برابـر بـا ۱۲ میلیـون تومـان و $\frac{۱}{۵}$ میزان مالیات بر ارزش‌افزوده باشد، آنگاه میزان عوارض گمرکی و خدماتی در این جامعه برابر با ۴۸ میلیون تومان خواهد بود.

۱) ت ـ پ ۲) الف ـ ب ۳) ب ـ ت ۴) پ ـ الف

۸۶- هریک از توضیحات زیر به‌ترتیب به کدام یک از انواع مالیات اشاره دارد؟

الف) در این نوع مالیات، کسب و کارها منبع مالیات را از فروش خودشان جمع‌آوری کرده و آن را از طریق خرید از دیگر کسب وکارها، پرداخت می‌کنند.

ب) معمولاً برای حمایت از صنایع داخلی نیز به کار گرفته می‌شود.

ج) مهم‌ترین نوع مالیات به شمار می‌رود.

د) این نوع از مالیات، با ایجاد شفافیت، فرار مالیاتی را کاهش می‌دهد و از مالیات‌ستانی مضاعف جلوگیری می‌کند.

هـ) اساس و مبنای آن، ثروت مؤدی است.

۱) مالیات بر ارزش افزوده ـ عوارض گمرکی و خدماتی ـ مالیات بر درآمد ـ مالیات بر ارزش افزوده ـ مالیات بر دارایی

۲) مالیات بر مصرف ـ تعرفه‌های گمرکی ـ مالیات بر دارایی ـ مالیات بر درآمد ـ مالیات بر ارث

۳) مالیات بر مصرف ـ مالیات بر ارزش افزوده ـ مالیات بر درآمد ـ مالیات بر دارایی ـ عوارض گمرکی و خدماتی

۴) مالیات بر ارزش افزوده ـ مالیات بر مصرف ـ مالیات بر ارث ـ عوارض گمرکی و خدماتی ـ مالیات بر دارایی

محل انجام محاسبات

https://konkur.info

۸۷- فرض کنید مراحل تولید نان به قرار زیر است:

مراحل	مرحلهٔ (۱)، کشاورز گندم را به قیمت ۱۵۰۰ تومان به آسیابان می‌فروشد.	مرحلهٔ (۲)، آسیابان آرد تولیدی را به قیمت ۲۲۰۰ تومان به نانوا می‌فروشد.	مرحلهٔ (۳)، نانوا نان تولیدی را به قیمت ۳۵۰۰ تومان به مشتری می‌فروشد.

اگر مالیات بر ارزش‌افزوده برابر با ۵ درصد باشد،

الف) قیمت کالا در مرحلهٔ اول با احتساب مالیات بر ارزش‌افزوده چقدر است؟

ب) مالیات بر ارزش‌افزودهٔ خالص جمع‌آوری شده توسط فروشنده در مرحلهٔ دوم چقدر است؟

ج) جمع مالیات بر ارزش‌افزودهٔ جمع‌آوری شده، چقدر است؟

۱) الف) ۱۵۷۵ ب) ۲۵ ج) ۱۱۰

۲) الف) ۱۵۸۰ ب) ۳۵ ج) ۱۱۰

۳) الف) ۱۵۷۵ ب) ۳۵ ج) ۱۷۵

۴) الف) ۱۵۸۰ ب) ۲۵ ج) ۱۷۵

۸۸- با توجه به اطلاعات زیر، کدام گزینه درخصوص کشور A و B نادرست است؟

ـ کشور A به‌ازای هر آناناسی که تولید می‌کند، از تولید ۱۰ موز صرف‌نظر می‌کند.

ـ کشور B به‌ازای هر آناناسی که تولید می‌کند، از تولید ۱۲ موز صرف‌نظر می‌کند.

ـ براساس مقادیر یکسانی از منابع تولید، کشور A می‌تواند ۳ تن موز تولید کند.

ـ براساس مقادیر یکسانی از منابع تولید، کشور B می‌تواند ۵ تن موز تولید کند.

۱) کشور A در تولید آناناس در مقایسه با کشور B، مزیت نسبی دارد.

۲) کشور B در تولید موز مزیت مطلق دارد.

۳) هزینهٔ فرصت تولید آناناس در کشور A، از هزینهٔ فرصت تولید آناناس در کشور B کمتر است.

۴) کشور A در تولید موز مزیت مطلق دارد.

محل انجام محاسبات

https://konkur.info

۸۹- با توجه به جدول زیر که خلاصه‌ای از میزان مالیات پرداختی در یک جامعه است:

الف) به‌ترتیب، میزان مالیات مستقیم و غیرمستقیم پرداختی، کدام است؟

ب) مجموع میزان پرداختی برای مهم‌ترین نوع مالیات، چقدر است؟

ج) مجموع میزان پرداختی برای مهم‌ترین نوع مالیات بر دارایی، کدام است؟

مالیات بر شکر	۱۲۰ میلیون تومان
مالیات بر ارث	$\frac{۱}{۵}$ کل مالیات بر دارایی
مالیات بر دارایی	۷۰ میلیون تومان
مالیات بر درآمد	$\frac{۱}{۸}$ مالیات بر مصرف
مالیات بر ارزش‌افزوده	۲۴ میلیون تومان
عوارض خودرو	۳۲ میلیون تومان

۱) الف) ۹۵ میلیون تومان ـ ۱۶۷ میلیون تومان ب) ۲۵ میلیون تومان ج) ۱۶ میلیون تومان

۲) الف) ۸۵ میلیون تومان ـ ۱۷۶ میلیون تومان ب) ۱۵ میلیون تومان ج) ۱۴ میلیون تومان

۳) الف) ۸۵ میلیون تومان ـ ۱۷۶ میلیون تومان ب) ۱۵ میلیون تومان ج) ۱۶ میلیون تومان

۴) الف) ۹۵ میلیون تومان ـ ۱۶۷ میلیون تومان ب) ۲۵ میلیون تومان ج) ۱۴ میلیون تومان

۹۰- چند مورد از عبارات زیر در رابطه با واقعیت صحیح است؟

الف) انگلستان در سال ۱۹۲۰ میلادی، قانون حمایت از صنعت منسوجات داخلی خود را در مجلس تصویب کرده و براساس آن واردات هر نوع پوشاک با ابریشم ترکیه‌ای، بنگلادشی و ویتنامی به انگلستان را ممنوع اعلام می‌کرد.

ب) در اواخر قرن هجدهم و اوایل قرن نوزدهم، کارگران و تولیدکنندگان، کنگرهٔ امریکا را متقاعد کردند که تعرفه‌های گمرکی را تا ۴۵٪ افزایش دهد.

پ) آمریکا، کانادا و مکزیک در سال ۱۹۹۲، پیمان تجارت آزاد، مشهور به «پیمان نفتا» را امضا کردند.

ت) کنفرانس پولی و مالی سازمان ملل (برتن وودز) در سال ۱۹۴۲ تشکیل شد و نتیجهٔ آن تشکیل «بانک جهانی توسعه» و «سازمان تجارت جهانی» بود.

ث) در سال ۱۹۴۷، ۲۳ کشور برای جلوگیری از اقدامات حمایت گرایانهٔ کشورها علیه یکدیگر و حفظ روابط تجاری بین خودشان، قراردادی غیررسمی را امضا کردند که به نام قرارداد «گات» مشهور شد.

ج) نظام اقتصادی اسلام با مالکیت بی حدومرز و اقتدار مطلق سرمایه‌دارها که از طریق بازار آزاد اعمال می‌شود، موافق نیست.

چ) طرفداران نظام سرمایه‌داری بر مالکیت اشتراکی تأکید دارند.

ح) طرفداران نظام سرمایه‌داری معتقدند کارگران تنها طبقه‌ای هستند که حق دارند سازوکارهای حاکم بر میدان بازی اقتصاد را به اختیار و آگاهی خودشان، تعیین کنند.

خ) می‌توان نظام اقتصاد اسلامی را نظام اقتصادی عدالت بنیان نامید.

۱) ۱ ۲) ۲ ۳) ۳ ۴) ۴

محل انجام محاسبات

https://konkur.info

صبح جمعه
۱۴۰۲/۵/۱۳

دفترچهٔ شماره (۲) (دروس اختیاری)

بنیاد علمی آموزشی قلم‌چی (وقف عام)

آزمون ۱۳ مرداد ماه ۱۴۰۲

دوازدهم انسانی

نام درس	معمولاً دانش‌آموزان در هر رده‌ی ترازی به چند سؤال از هر ۱۰ سؤال پاسخ می‌دهند.					این قسمت را قبل از شروع آزمون پر کنید
	۷۰۰۰	۶۲۵۰	۵۵۰۰	۴۷۵۰	۴۰۰۰	شما به چند سؤال از هر ۱۰ سؤال پاسخ خواهید داد؟
ریاضی و آمار	۶	۴	۳	۲	۱	
علوم و فنون ادبی	۷	۵	۴	۲	۱	
عربی، زبان قرآن	۷	۵	۳	۲	۱	
فلسفهٔ دوازدهم	۷	۶	۴	۲	۱	
جامعه‌شناسی	۷	۶	۵	۳	۲	
منطق	۷	۶	۴	۲	۱	

تعداد سؤال: ۷۰ مدت پاسخ‌گویی: ۸۰ دقیقه

عنوان مواد امتحانی گروه آزمایشی علوم انسانی، تعداد، شمارهٔ سؤال‌ها و مدت پاسخ‌گویی

ردیف	مواد امتحانی	وضعیت پاسخ‌گویی	تعداد سؤال	از شماره	تا شماره	مدت پاسخ‌گویی (به دقیقه)
۱	ریاضی و آمار (۳)	اختیاری	۱۰	۹۱	۱۰۰	۱۵
۲	علوم و فنون ادبی (۳)	اختیاری	۱۰	۱۰۱	۱۱۰	۱۵
۳	عربی، زبان قرآن (۳)	اختیاری	۱۰	۱۱۱	۱۲۰	۱۰
۴	فلسفهٔ دوازدهم	اختیاری	۱۰	۱۲۱	۱۳۰	۱۰
۵	ریاضی و آمار (۱)	اختیاری	۱۰	۱۳۱	۱۴۰	۱۰
۶	جامعه‌شناسی (۱)	اختیاری	۱۰	۱۴۱	۱۵۰	۱۰
۷	منطق	اختیاری	۱۰	۱۵۱	۱۶۰	۱۰

https://konkur.info

پدیدآورندگان آزمون

طراحان به ترتیب حروف الفبا

نام درس	نام طراحان
ریاضی و آمار	محمد بحیرایی، ابوالفضل بهاری، گلناز بینقی، محمدابراهیم توزنده‌جانی، محمدعلی جلالی، آروین حسینی، محمد حمیدی، امیر زراندوز، کورش شاه‌منصوریان، علیرضا عبدی، سعید عزیزخانی، علی قهرمان‌زاده، فرشید کریمی، امیر محمودیان
علوم و فنون ادبی	عزیز الیاسی‌پور، سعید جعفری، محمدامین داداش‌فام، سید علیرضا علویان، سجاد غلام‌پور سیوکی، مجتبی فرهادی، فرهاد فروزان‌کیا، یاسین مهدیان، شیوا نظری، هومن نمازی
جامعه‌شناسی	زینب آذری، امیرمهدی افشار، ریحانه امینی، آزیتا بیدقی، کوثر شاه‌حسینی
روان‌شناسی	حمیدرضا توکلی، مهدی جاهدی، محمد حبیبی، محمد صمدی زاداسفنکره، مهسا عفتی
عربی زبان قرآن	محمود بادبرین، امیرحسین پورخنجر، محمد جهان‌بین، امیرحسین شکوری، اسماعیل علیپور، حمیدرضا قائدامینی، مرتضی کاظم‌شیرودی، احسان کلاته‌عربی، روح‌الله گلشن، سیدمحمدعلی مرتضوی، رضا معصومی، فاطمه منصورخاکی، پیروز وجان
فلسفه و منطق	حسین آخوندی راهنماچی، علیرضا تقی‌پور، سبا جعفرزاده صابری، محمد رضایی‌بقا، موسی سپاهی، فرهاد قاسمی‌نژاد، احمد منصوری، فیروز نژادنجف، علیرضا نصیری
اقتصاد	نسرین جعفری، آفرین ساجدی، سارا شریفی، مهدی ضیائی، مهدی کاردان

گزینشگران و ویراستاران

نام درس	گزینشگر	مسئول درس	ویراستار	مستندسازی
ریاضی و آمار	محمد بحیرایی	محمد بحیرایی	ایمان چینی‌فروشان، مهدی ملارمضانی، آروین حسینی	الهه شهبازی
علوم و فنون ادبی	سیدعلیرضا احمدی، فرهاد علی‌نژاد	سیدعلیرضا احمدی، فرهاد علی‌نژاد	یاسین مهدیان	فریبا رئوفی
جامعه‌شناسی	مائده مؤمنی	مائده مؤمنی	فاطمه صفری، کوثر شاه‌حسینی	زهره قموشی
عربی زبان قرآن	احسان کلاته‌عربی	سیّد محمدعلی مرتضوی	درویشعلی ابراهیمی	لیلا ایزدی
فلسفه و منطق	سبا جعفرزاده صابری	سبا جعفرزاده صابری	فرهاد علی‌نژاد	زهره قموشی
اقتصاد	مهدی ضیائی	سارا شریفی	فاطمه صفری	ستایش محمدی
روان‌شناسی	مهسا عفتی	مهسا عفتی	محمد صمدی زاداسفنکره	ستایش محمدی

گروه فنی و تولید

مدیر گروه	سیّد محمدعلی مرتضوی
مسئول دفترچه	فاطمه منصورخاکی
گروه مستندسازی	مدیر: محیا اصغری، مسئول دفترچه: زهره قموشی
حروف‌چین و صفحه‌آرا	مهشید ابوالحسنی
ناظر چاپ	حمید عباسی

https://konkur.info

ریاضی و آمار (۳)

پاسخ‌گویی به سؤال‌های این درس برای همهٔ دانش‌آموزان اختیاری است.
وقت پیشنهادی: ۱۵ دقیقه

آمار و احتمال
(درس ۱: شمارش، درس ۲: احتمال)
صفحه‌های ۱ تا ۲۱

۹۱- تعداد اعداد چهاررقمی که حداقل یکی از ارقام آن عدد اول باشد، کدام است؟

۱) ۷۹۲۰ ۲) ۶۲۸۰ ۳) ۵۶۴۰ ۴) ۱۰۸۰

۹۲- عبارت $\frac{۱۰}{۱۰!+۹!+۸!}$ برابر کدام‌یک از گزینه‌های زیر است؟

۱) $\frac{۱}{۱۰!}-\frac{۱}{۱۱!}$ ۲) $\frac{۱}{۱۱!}-\frac{۱}{۱۰!}$ ۳) $\frac{۱}{۱۰!}-\frac{۱}{۹!}$ ۴) $\frac{۱}{۹!}-\frac{۱}{۱۰!}$

۹۳- از معادلهٔ $۲۴P(n-۱,n-۲)=۶P(n,n)$ حاصل $(n+۱)!$ کدام است؟

۱) ۲۴ ۲) ۱۲۰ ۳) ۷۲۰ ۴) ۵۰۴۰

۹۴- با رقم‌های ۰,۱,۲,۳,۴ چند عدد سه رقمی زوج (بدون تکرار ارقام) کوچک‌تر از ۴۰۰ می‌توان نوشت؟

۱) ۴۸ ۲) ۳۲ ۳) ۱۸ ۴) ۲۴

۹۵- با حروف e,d,c,b,a چند کلمهٔ سه حرفی (با معنی یا بی‌معنی) بدون تکرار حرف می‌توان نوشت به‌طوری‌که c و d هر کدام به‌کار رفته باشند؟

۱) ۶ ۲) ۱۲ ۳) ۱۸ ۴) ۳۰

۹۶- در پرتاب ۴ سکه با هم احتمال آن‌که سکه‌ها یکسان ظاهر شوند، کدام است؟

۱) $\frac{۱}{۱۶}$ ۲) $\frac{۱}{۸}$ ۳) $\frac{۱}{۶}$ ۴) $\frac{۱}{۴}$

۹۷-

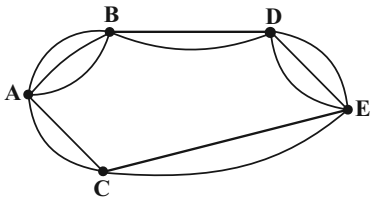

در شکل زیر می‌خواهیم از A به E برویم. احتمال اینکه از شهر B عبور کنیم، کدام است؟ (مسیرها یک‌طرفه هستند.)

۱) $\frac{۳۵}{۴۰}$ ۲) $\frac{۱}{۱۰}$ ۳) $\frac{۹}{۱۱}$ ۴) $\frac{۳۲}{۴۰}$

۹۸- در جعبه‌ای ۳ مهرهٔ سبز و ۵ مهرهٔ آبی و ۴ مهرهٔ قرمز وجود دارد. از این جعبه سه مهره به تصادف و همزمان خارج می‌کنیم، با کدام احتمال تعداد مهره‌های همرنگ دو برابر سایر مهره‌های انتخاب شده است؟

۱) $\frac{۹}{۱۱}$ ۲) $\frac{۲۹}{۴۴}$ ۳) $\frac{۹}{۴۴}$ ۴) $\frac{۳۱}{۴۴}$

۹۹- اگر A و B و C سه پیشامد از فضای نمونه S باشند به‌طوری که $A\cup B\cup C=S$، پیشامد $(A'\cap C')$ کدام است؟

۱) 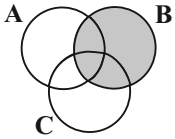

۲) 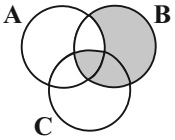

۳) 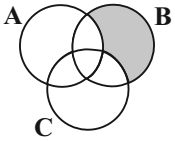

۴) 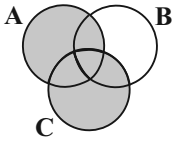

۱۰۰- در جعبه‌ای ۶ مهرهٔ سبز و n مهرهٔ زرد داریم. اگر به ۴۵ طریق بتوانیم دو مهره از آن خارج کنیم، احتمال آن‌که دو مهرهٔ خارج شده هم‌رنگ باشند، کدام است؟

۱) $\frac{۷}{۱۵}$ ۲) $\frac{۱}{۳}$ ۳) $\frac{۲}{۱۵}$ ۴) $\frac{۷}{۴۵}$

محل انجام محاسبات

https://konkur.info

علوم و فنون ادبی (۳)

پاسخ‌گویی به سؤال‌های این درس برای همهٔ دانش‌آموزان اختیاری است.
وقت پیشنهادی: ۱۵ دقیقه

تاریخ‌ادبیات قرن‌های دوازدهم و سیزدهم
(دورهٔ بازگشت و بیداری)
صفحه‌های ۱۰ تا ۲۱

۱۰۱- رمان «شمس و طغرا» به قلم کیست و همچنین اولین کسی که در ایران به نوشتن نمایشنامه پرداخت که بود؟

۱) میرزا حسن‌خان بدیع ـ ناظم‌الاسلام کرمانی
۲) میرزا حسن‌خان بدیع ـ میرزا آقا تبریزی
۳) محمدباقر میرزاخسروی ـ ناظم‌الاسلام کرمانی
۴) محمدباقر میرزاخسروی ـ میرزا آقا تبریزی

۱۰۲- هر دو مورد کدام گزینه «کاملاً» صحیح است؟

الف) ملک‌الشعرا در سبک خراسانی با زبانی حماسی شعر می‌سرود. او علاوه بر تحقیق و تدریس در دانشگاه، در حوزهٔ سیاست و روزنامه‌نویسی نیز فعالیت داشت.

ب) فرخی یزدی تحت تأثیر شاعران گذشته به‌ویژه مسعود سعد و سعدی بود. آشنایی با سعدی طبع او را شکوفا ساخت و او را به‌سبب آزادی‌خواهی به زندان انداختند.

ج) میرزا محمدصادق امیری فراهانی، که بعدها از جانب ناصرالدین‌شاه به ادیب‌الممالک ملقب شد، در قصیده بیشتر از قالب‌های دیگر طبع‌آزمایی کرده است.

د) در شعر ایرج‌میرزا اگرچه اندیشه‌های نوگرایانه وجود دارد، ولی جایگاه خانوادگی و شرایط اجتماعی او مانع از آن می‌شود که در ردیف شاعران آزادی‌خواه مشروطه قرار گیرد.

۱) الف ـ د
۲) ج ـ ب
۳) الف ـ ب
۴) ج ـ د

۱۰۳- کدام گزینه در رابطه با روزنامه‌نگاری در عصر مشروطه نادرست است؟

۱) در سال‌های ابتدایی مشروطه بیشتر نویسندگان مطالب خود را در قالب مقاله در روزنامه‌ها منتشر می‌کردند و روزنامه‌ها دربردارندهٔ مطالب سیاسی، اجتماعی و گاه علمی بودند.

۲) روزنامهٔ «نسیم شمال» با مدیریت و نویسندگی سیداشرف‌الدّین گیلانی منتشر می‌شد که در آن، مسائل سیاسی و اجتماعی با لحنی انتقادی و طنزآمیز بیان می‌شد.

۳) روزنامهٔ «صور اسرافیل» با مدیریت میرزا جهانگیرخان صور اسرافیل و دو مجلهٔ «دانشکده» و «نوبهار» با مدیریت ملک‌الشعرای بهار به عرصهٔ ظهور رسیدند.

۴) مجلهٔ «بهار» که نشریه‌ای اجتماعی محسوب می‌شد، در سال‌های مشروطه به‌وسیلهٔ میرزا یوسف‌خان اعتصامی آشتیانی (پدر پروین اعتصامی) منتشر شد.

۱۰۴- چند مورد از عبارات زیر دربارهٔ اوضاع ادبی در دورهٔ بازگشت و بیداری صحیح نیستند؟

الف) شاعران عصر بیداری به محتوا بیش‌تر از صور خیال اهمیت می‌دادند.

ب) جنگ‌های ایران و روسیه از رخدادهایی بود که هم در نهضت بازگشت و هم در بیداری جامعه مؤثر بود.

پ) هاتف اصفهانی از معروف‌ترین شاعران دورهٔ بازگشت و صبای کاشانی شاخص‌ترین شاعر دورهٔ بازگشت هستند.

ت) نشاط اصفهانی، فروغی بسطامی و سروش اصفهانی از گروه غزل‌سرایان دورهٔ بازگشت محسوب می‌شوند.

ث) اهمیت شاعران دورهٔ بازگشت در نجات زبان شعر از رخوت اواخر دوران سبک هندی است.

۱) یک
۲) دو
۳) سه
۴) چهار

https://konkur.info

۱۰۵- کدام عامل در بیداری جامعه در دورهٔ بیداری مؤثر نبوده است؟

۱) تأسیس مدرسهٔ دارالفنون و آموزش‌های نوین

۲) توجه مردم به واقعیت‌ها

۳) تأثیر جنگ‌های بی‌فرجام ایران و عثمانی

۴) کوشش‌های عباس‌میرزا ولیعهد قاجار در روی‌آوردن به دانش‌های جدید

۱۰۶- با توجه به تاریخ ادبیات دورهٔ بازگشت ادبی کدام گزینه درست است؟

۱) هرچند نشاط اصفهانی غزل‌سرا نیز است، اما قصیده‌های او در آن دوره تا حدودی کم‌نظیر است.

۲) بیت مقابل، سرآغاز یکی از سروده‌های صبای کاشانی است: هوای خود چو نهادم، رضای او چو گُزیدم / جهان و هرچه در او جز به کام خویش ندیدم

۳) بیت مقابل، از سروده‌های پرچم‌دار بازگشت ادبی است: به نام خداوند بینش‌نگار / خردآفرین، آفرینش‌نگار

۴) صبای کاشانی در قصیده، غزل و قطعه دست داشت و «گلشن صبا» را در قالب مثنوی سروده‌است.

۱۰۷- انتساب چند اثر به پدیدآورندهٔ آن «غلط» است؟

(ایده‌آل: میرزادهٔ عشقی)، (خداوندنامه: صبای کاشانی)، (منشآت: ادیب‌الممالک فراهانی)، (روزنامهٔ سروش: دهخدا)، (شمس‌الدین و قمر: میرزا حسن‌خان بدیع)، (تاریخ مختصر احزاب سیاسی ایران: ناظم‌الاسلام کرمانی)، (سرگذشت حاجی‌بابای اصفهانی: جیمز موریه)

۱) صفر ۲) یک ۳) دو ۴) سه

۱۰۸- مفهوم کدام بیت تداعی‌کنندهٔ بیت زیر نیست؟

«هوای خود چو نهادم، رضای او چو گزیدم — جهان و هرچه در او، جز به کام خویش ندیدم»

۱) چو خواهی که سلطان عالم تو باشی — به خاک رضایش بمال آن دو دستت

۲) خواسته‌اش خواسته‌ات باشد و آن‌گاه ببین — کو به جهان می‌کندت سرور و سالار و امیر

۳) ز خود گذر که تو سالار هرکجا بشوی — اراده‌اش به دو چشمت گذار، شاه شوی

۴) تاج سلطانی به دنبال آرد آن تسلیم خلق — همچو ساحر با لعابش، می‌فریبد گلّه را

۱۰۹- چند بیت با بیت زیر، ارتباط مفهومی دقیق دارند؟

«در کمترین صُنع تو مدهوش مانده‌ایم — ما خود کجا و وصف خداوند آن کجا؟»

الف) چه کسی تو باری ای جان که ز غایت کمالت — چو به وصف تو درآیم تو به وصف درنیایی

ب) وصف بشر نماند چو وصف خدا رسید — کان آفتاب نیّر و این شعلهٔ سُهاست **(نیّر: درخشان ـ سُها: ستاره‌ای کوچک)**

ج) توبه کِرم و عشق همچون اژدها — توبه وصف خلق و آن وصف خدا

د) چه گویم وصف تو؟ خود وصف کردی — که بی‌شک در همه جایی و فردی

هـ) اندر طریق وصف تو ای تو برون ز وصف — رفتم چنان‌که نیست مرا هوش بر اثر

۱) یک بیت ۲) دو بیت ۳) سه بیت ۴) چهار بیت

۱۱۰- کدام گزینه با بیت زیر قرابت مفهومی دارد؟

گر این‌چنین به خاک وطن شب سحر کنم — خاک وطن چو رفت چه خاکی به سر کنم؟

۱) همه داد وطن‌خواهی زنند اما نمی‌دانم — وطن‌خواهی به گفتار است یا کردار یا هر دو

۲) چو ایران نباشد تن من مباد — در این بوم و بر زنده یک تن مباد

۳) دگر نه عزم سیاحت کند نه یاد وطن — کسی که بر سر کویت مجاوری آموخت

۴) به حیرتم که اجانب ز ما چه می‌خواهند — ملوک عصر ز مشتی گدا چه می‌خواهند

https://konkur.info

عربی، زبان قرآن (۳)

پاسخ‌گویی به سؤال‌های این درس برای همهٔ دانش‌آموزان اختیاری است.
وقت پیشنهادی: ۱۰ دقیقه

مِن الأشعارِ المَنسوبةِ إلی الإمامِ علیٍّ(ع)
متن درس، الحروف المشبّهةُ بالفعل
لا النّافیةُ للجنس
صفحه‌های ۱ تا ۹

■■ عیّنِ الأصحّ و الأدقّ في الجواب للتّرجمة من أو إلی العربیّة (۱۱۱ - ۱۱۵)

۱۱۱- « أیّها النّاس! هل تظنّون أنّکم قد خُلقتم من جرم صغیر و لا تبصرون أنّ في وجودکم قد اِنطَوَی عالمٌ أکبرُ من أيِّ شيءٍ تتصوّرون؟!»: ای مردم!...

۱) آیا گمان می‌کنید که از جسم کوچکی آفریده شده‌اید و نگاه نمی‌کنید که در وجود شما دنیایی بزرگتر از هر چیزی که تصوّر می‌کنید به هم پیچیده شده است؟!

۲) آیا می‌پندارید که از اجسام کوچکی خلق شده‌اید و نمی‌بینید که در وجودتان جهانی عظیم‌تر از هر چیزی که تصوّر می‌کنید به هم پیچیده شده است؟!

۳) آیا تصوّر می‌کنید که از یک جسمِ کوچک آفریده شدید و نگاه نمی‌کنید که در وجود خودتان جهانی بزرگتر از چیزهایی که تصوّر می‌کنید به هم پیچیده می‌شود؟!

۴) آیا گمان می‌کنید که از جسمی که کوچک است خلق شده‌اید و نمی‌بینید که در وجود شما دنیایی بزرگتر از هر چیزی که تصوّرتان است به هم پیچیده شد؟!

۱۱۲- «أیّها العاقلُ! کأنَّ إرضاء جمیع النّاس غایةٌ لا تُدرَک!»: ای انسان خردمند! ...

۱) شاید راضی کردن تمام مردم هدفی باشد که به دست نیاید!

۲) مثل این که راضی کردن تمام مردم هدفی است که به دست آورده نمی‌شود!

۳) گویی خشنود کردن همهٔ مردم سرانجامی است که آن را به دست نمی‌آوری!

۴) قطعاً راضی کردن همهٔ مردم هدفی است که درکش نخواهی کرد!

۱۱۳- «لیتنا عَلِمنا أنَّ النّاسَ مَوتی و أهلَ العلم أحیاءٌ!»:

۱) ای کاش می‌دانستیم که مردمان، همان مردگانند و اهل علم زنده‌اند!

۲) امید است ما بدانیم که مردم مرده‌اند و اهل دانش، زنده هستند!

۳) شاید ما بدانیم که مردم، مردگانند و اهل دانش، زندگان هستند!

۴) کاش ما می‌دانستیم که مردم مرده‌اند و اهل دانش، زنده هستند!

۱۱۴- عیّن الصّحیح:

۱) کأنّ بعض النّاس لا یعلمون أنّنا لَسنا سِوَی لَحمٍ و عَظمٍ!: برخی مردم نمی‌دانند که ما جز گوشت و استخوانی نیستیم!

۲) إنّني اُحقّق هدفاً بِجُهد کبیر، لیتني أستَطیع!: قطعاً من با تلاشی زیاد، هدفی را محقّق می‌کنم، کاش بتوانم!

۳) قَد لا نَشعُرُ بالدّاء ولکنّه فینا!: قطعاً درد را احساس نمی‌کنیم ولی آن در وجود ما هست!

۴) کلامهم لا تأثیرَ له عَلی سیرِ مَرضه!: سخن آنان در روند بیماریش تأثیرگذار نیست!

https://konkur.info

۱۱۵- « آیا گمان می‌کنی که تو از نقره یا طلا آفریده شده‌ای؟!»؛ **عیّن الصّحیح:**

۱) أ تظنُّ أنَّک قَد خَلقتَ مِن الحَدیدِ أو الذّهبِ!
۲) أ تظنُّ أنَّک قَد خُلقتَ مِن الفِضَّة أو الذَّهبِ!
۳) أ تزعمُ أنَّک قَد خَلقتَ مِن الفِضَّة أو الذّهبِ!
۴) هَل تزعمُ أنَّک قَد خُلقتَ مِن الحَدیدِ أو الذَّهبِ!

۱۱۶- **عیّن الأقرَب مِن المفهوم: «چون شیر به خود سپه شکن باش / فرزند خصال خویشتن باش»**

۱) ﴿یقولونَ بأفواههم ما لَیسَ في قلوبهم﴾
۲) دواؤک فیک و ما تُبصر / و داؤک منکَ و لا تَشعر!
۳) أیّها الفاخِر جهلاً بالنّسب / إنّما الناسُ لِأمّ و لأب!
۴) قیمةُ کلّ امرئٍ ما یُحسِنُه!

۱۱۷- **کم عبارة فیها الجملة قد أُکِّدت؟**

الف) إن تجتهد الیوم فإنک تنجح غداً!

ب) إن تکاتباً بینکما یُزیل بعض الإبهام!

ج) لا تموتوا جُهّالاً فإن الله لا یعذر علی الجهل!

د) إن نزول المطرِ و الثّلج من السّماء أمر طبیعیّ!

۱) اثنتانِ
۲) واحدة
۳) أربع
۴) ثلاث

۱۱۸- **عیّن ما لا نرجو وقوعَه:**

۱) لعلّ البَشرَ یستفید یوماً مِن البکتیریا المضیئة!

۲) مضی الزمان و قلبي یقول إنّک آتي!

۳) لیت النّاس یتعایشون تَعایُشاً سلمیّاً!

۴) کأنّ أبي سیرجع من السفر بعد ثلاثة أیّام!

۱۱۹- **عیِّن الخطأ في تعیین المترادف لما أُشیر إلیه بخطّ:**

۱) ﴿کَأنَّهُنَّ الیاقوتُ وَ المَرجانُ﴾ : حرف جرّ «ک»

۲) ﴿ قال أعلمُ أنَّ الله علی کُلِّ شيءٍ قدیرٌ﴾: «أن»

۳) المعلّمة ألَّفَت الکتاب لکنَّ بدقّة حتّی تفهمن الدرس!: «أمّا»

۴) لماذا ما سافرتَ بالطّائِرة؟ لأنَّ بطاقة الطّائِرة غالیةٌ!: «بسبب أنّ»

۱۲۰- **عیّن خبر«لا» النّافیة للجنس یختلف عن البقیّة:**

۱) ﴿...لا عِلمَ لَنا إلّا ما عَلّمتنا...﴾
۲) ﴿ذلک الکتابُ لا رَیب فیه هُدیً لِلمتّقینَ﴾
۳) لا شيء أحسنُ مِن العَفو عندَ القدرة!
۴) أُکِّدت في القرآن الکریم الدّعوة إلی التّوحید لا شکّ فیه!

https://konkur.info

فلسفهٔ دوازدهم

پاسخ‌گویی به سؤال‌های این درس برای همهٔ دانش‌آموزان اختیاری است.
وقت پیشنهادی: ۱۰ دقیقه

هستی و چیستی، جهان ممکنات
درس‌های ۱ و ۲
تا پایان «نسبت‌های سه‌گانه در قضایا»
صفحه‌های ۱ تا ۱۰

۱۲۱- وجه اختصاصی موجودات ... است و هستی و چیستی در جهان خارج ... هستند.

۱) ماهیت ـ تفکیک‌ناپذیر
۲) هستی ـ تفکیک‌پذیر
۳) ماهیت ـ تفکیک‌پذیر
۴) هستی ـ تفکیک‌ناپذیر

۱۲۲- در کدام قدم طی‌شده برای درک مغایرت وجود و ماهیت به وجه اشتراک و اختصاص موجودات تأکید می‌کنیم و آن‌ها را چگونه می‌یابیم؟

۱) قدم سوم ـ دو مصداق برای یک مفهوم
۲) قدم دوم ـ دو مفهوم برای یک مصداق
۳) قدم دوم ـ دو مصداق برای یک مفهوم
۴) قدم چهارم ـ دو مفهوم برای یک مصداق

۱۲۳- کدام حمل بی‌نیاز از دلیل است؟

۱) انسان دو پا دارد.
۲) انسان موجود است.
۳) حیوان جسم حساس است.
۴) خدا وجود دارد.

۱۲۴- کدام مطلب دربارهٔ تاریخچهٔ بحث مغایرت وجود و ماهیت درست است؟

۱) توماس آکوئیناس که بی‌واسطه با فلسفهٔ ارسطو آشنا بود، این بحث را در اروپا گسترش داد.
۲) ابن‌سینا این بحث را به خوبی تشریح کرد و مبنای بسیاری از برهان‌های انسان‌شناسی خود قرار داد.
۳) فلاسفهٔ مسلمان توجه زیادی به این بحث نشان ندادند.
۴) فلاسفهٔ غربی از طریق جریان فلسفی توماس آکوئیناس، بار دیگر با فلسفهٔ ارسطویی آشنا شدند.

۱۲۵- در کدام گزینه رابطهٔ بین موضوع و محمول از نوع ضروری است؟

۱) اسب بالدار دارای شاخ است.
۲) انسان مذکر است.
۳) مربع سه‌ضلعی ناموجود است.
۴) اسب پرنده است.

۱۲۶- در کدام مورد نسبت میان موضوع و محمول در هر دو قضیه یکسان است؟

۱) آهن نوعی ماده است. ـ جیوه فلز است.
۲) مایع بنزین است. ـ آب مایع است.
۳) خاک جسم است. ـ مثلث متساوی‌الاضلاع است.
۴) این شکل مربع است. ـ اسب حیوان است.

۱۲۷- اگر محمول قضیه‌ای ذاتی موضوع خود باشد، آنگاه ...

۱) موضوع هم می‌تواند آن را بپذیرد و هم می‌تواند نپذیرد.
۲) پذیرفتن آن توسط موضوع ضروری و اجتناب‌ناپذیر است.
۳) پذیرفتن آن توسط موضوع محال و غیرممکن است.
۴) حمل هر چیزی غیر از محمول بر موضوع محال خواهد بود.

۱۲۸- حالت یک قضیه، با عوض کردن فعل آن تغییر نمی‌کند. کدام گزینه توضیح و مثالی مناسب دربارهٔ این‌گونه قضایاست؟

۱) سلب محمول از موضوع مستلزم تناقض نیست. ـ مجموع زوایای مثلث دو قائمه است.
۲) سلب محمول از موضوع محال است. ـ انسان حیوان راه‌روندهٔ روی دو پاست.
۳) سلب محمول از موضوع مستلزم تناقض است. ـ ماده، جوهری با ابعاد سه‌گانه است.
۴) می‌توان محمول را از موضوع سلب کرد. ـ زمین به دور خودش و به دور خورشید می‌چرخد.

۱۲۹- طرحِ موضوعِ «رابطهٔ امکانی میان ماهیت اشیاء و وجود در جهانِ هستی» از طرفِ ابن‌سینا مبتنی بر چیست؟

۱) برهان وجوب و امکان
۲) مغایرت وجود و ماهیت
۳) واقعیت داشتن جهان
۴) قابل شناخت بودن جهان

۱۳۰- کدام گزینه به ترتیب دربارهٔ رابطهٔ امکانی و رابطهٔ وجوبی بین موضوع و محمول صحیح است؟

۱) می‌توان آن را نفی یا سلب کرد. ـ تنها حمل یا عدم حمل آن قابل تصور است.
۲) حمل محمول بر موضوع به دلیل نیاز دارد. ـ نمی‌توان خلاف آن را تصور کرد.
۳) محمول نمی‌تواند از ذاتیات شیء باشد. ـ مفهوم وجود نمی‌تواند محمول واقع شود.
۴) یک علت خارجی آن را از حالت امکان خارج می‌کند. ـ حمل محمول محال است.

https://konkur.info

بنیاد علمی آموزشی قلم‌چی (وقف عام)

سؤالات پایهٔ دهم (بخش اختیاری)

۱۳ مرداد ماه ۱۴۰۲

در تابستان، از میان دروس دهم، پاسخگویی به سؤالات علوم و فنون ادبی (۱)، عربی زبان قرآن (۱) و اقتصاد اجباری است. پاسخگویی به سایر دروس دهم، اختیاری است. اگر مطالعه کرده‌اید، به سؤالات این دروس هم پاسخ دهید تا نمرهٔ آن در کارنامه‌تان اعلام شود.

بنیاد علمی آموزشی قلم‌چی (وقف عام)

دفتر مرکزی: خیابان انقلاب بین صبا و فلسطین پلاک ۹۲۳ – بنیاد علمی آموزشی قلم‌چی (وقف عام) ۶۴۶۳-۰۲۱

«تمام دارایی‌ها و درآمدهای بنیاد علمی آموزشی قلم‌چی وقف عام است بر گسترش دانش و آموزش»

https://konkur.info

ریاضی و آمار (۱)

پاسخ‌گویی به سؤال‌های این درس برای همهٔ دانش‌آموزان اختیاری است.
وقت پیشنهادی: ۱۰ دقیقه

معادلهٔ درجهٔ دوم
(معادله‌های شامل عبارت‌های گویا)
تابع
(مفهوم تابع، ضابطهٔ جبری تابع)
صفحه‌های ۳۳ تا ۵۵

۱۳۱- اگر $x=2$ جواب معادلهٔ $\frac{x}{k-x}-\frac{k}{x}=\frac{x-k}{x}$ باشد، حاصل‌ضرب جواب‌های معادلهٔ $\frac{x^2}{k-x}-\frac{k}{x}=\frac{x-k}{x}$ کدام است؟

۱) -4 ۲) 4 ۳) 2 ۴) -2

۱۳۲- کدام گزینه در مورد معادلهٔ $\frac{x^2+3}{6x+2}+2=\frac{-6x-2}{x^2+3}$ درست است؟

۱) دو جواب مثبت دارد. ۲) جواب ندارد.

۳) دو جواب منفی دارد. ۴) یک جواب دارد.

۱۳۳- علی و حسن یک دیوار را به تنهایی به‌ترتیب در ۴ و ۱۲ ساعت نقاشی می‌کنند. هر دو با هم مشغول به‌کار شده و شروع به نقاشی دیوار می‌کنند.

پس از ۱ ساعت علی محل کار را ترک می‌کند. حسن مابقی دیوار را در چند ساعت نقاشی می‌کند؟

۱) ۴ ۲) ۸ ۳) ۶ ۴) ۱۰

۱۳۴- اگر جدول مقابل بیانگر تابع f باشد، حاصل $m-n$ کدام است؟

x	۳	۷	۱	۳	۷
y	$n+2m$	$2m+2$	۱۲	$3m+3n$	$m-3n$

۱) -6 ۲) 2

۳) -2 ۴) 6

۱۳۵- اگر $f=\{(4,x+2),(-2,m+1),(-2,5),(4,-5)\}$ یک تابع باشد، مقدار $x+m$ کدام است؟

۱) صفر ۲) -7 ۳) 4 ۴) -3

محل انجام محاسبات

https://konkur.info

۱۳۶- اگر تابع $f=\begin{cases} A \to B \\ f(x)=\sqrt{9+(x-1)^2} \end{cases}$ و $A=\{5, 2/25, 1, \frac{13}{4}\}$ باشد، برد تابع f کدام است؟

۱) $\{5, -\frac{13}{4}, 3, \frac{15}{4}\}$

۲) $\{4, \frac{19}{4}, \frac{15}{4}\}$

۳) $\{5, \frac{13}{4}, 3, 3/75\}$

۴) $\{4, \frac{19}{4}, 5\}$

۱۳۷- تابع f به هر عدد طبیعی، نصف مکعب جذرش را نسبت می‌دهد ضابطهٔ این تابع کدام است؟

۱) $\begin{cases} f:\mathbb{R} \to \mathbb{R} \\ f(x)=\frac{(\sqrt{x})^3}{2} \end{cases}$

۲) $\begin{cases} f:\mathbb{R}^{>0} \to \mathbb{R} \\ f(x)=\frac{(\sqrt[3]{x})^2}{2} \end{cases}$

۳) $\begin{cases} f:\mathbb{N} \to \mathbb{R} \\ f(x)=\frac{(\sqrt{x})^3}{2} \end{cases}$

۴) $\begin{cases} f:\mathbb{N} \to \mathbb{R} \\ f(x)=\frac{(\sqrt[3]{x})^2}{2} \end{cases}$

۱۳۸- چه تعداد از روابط زیر به‌ازای $m=-1$ معرف یک تابع است؟

الف) $f=\{(1,2),(-1,m-1),(-1,2m)\}$

ب) $f=\{(-1,5),(m,1),(1,5)\}$

ج) $f=\{(1,3),(1,m^2-2m),(-1,4),(m,7)\}$

د) $f=\{(3,m^2),(2,1),(-2,m),(3,m+2),(m,4)\}$

۱) ۴ ۲) ۳ ۳) ۲ ۴) ۱

۱۳۹- چند رابطهٔ زیر تابع است؟

الف) $\{(\sqrt{16},3\sqrt{2}),(\sqrt{5},\sqrt{45}),(\sqrt{8},2\sqrt{3}),(\sqrt{5},3\sqrt{5})\}$

ب) $\{(\frac{\sqrt{2}}{\sqrt{3}},1),(\sqrt{2}\times\sqrt{3},-1),(\sqrt{5},\sqrt{8}),(\sqrt{2}+\sqrt{3},4)\}$

ج) $\{((-1)^2,4\sqrt{2}),((-1)^4,\sqrt{32}),((-5)^2,2),(-25,-2)\}$

د) $\{(\frac{1}{2},\frac{\sqrt{30}}{6}),(0/5,\frac{\sqrt{5}}{\sqrt{6}}),(\sqrt{15},-6),(3\sqrt{5},\sqrt{6})\}$

۱) ۴ ۲) ۳ ۳) ۲ ۴) ۱

۱۴۰- اگر $f(x)=\sqrt{|3x-5|}$ باشد، مقدار $f(-3)+2f(\frac{1}{3})$ کدام است؟

۱) ۴ ۲) ۵ ۳) $2+\sqrt{14}$ ۴) $4+\sqrt{14}$

محل انجام محاسبات

https://konkur.info

جامعه‌شناسی (۱)

پاسخ‌گویی به سؤال‌های این درس برای همهٔ دانش‌آموزان اختیاری است.
وقت پیشنهادی: ۱۰ دقیقه

زندگی اجتماعی
(اجزا و لایه‌های جهان اجتماعی، جهان‌های اجتماعی، پیامدهای جهان اجتماعی)
صفحه‌های ۲۵ تا ۵۰

۱۴۱-

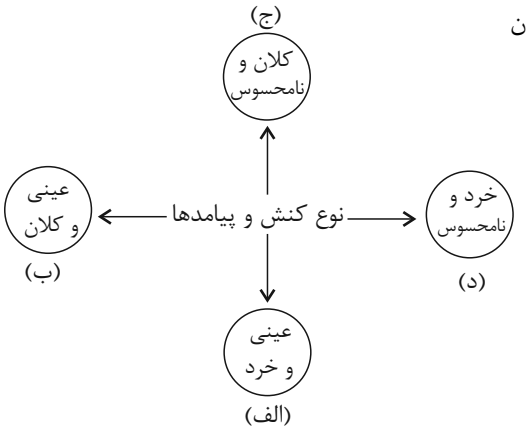

در نمودار زیر کدام پدیده‌های اجتماعی به‌ترتیب در جایگاه «د، ج، الف، ب» قرار می‌گیرند؟

۱) علاقه به نوشتن رمان ـ مهاجرت روستاییان به شهر ـ بورس اوراق بهادار ـ پس‌انداز کردن

۲) تصور من از دفتر کار وکالتم ـ آزادی بیان ـ صرفه‌جویی و پس‌انداز بـرای شـرکت در کلاس موسیقی ـ مراسم نخل‌گردانی در استان یزد

۳) تصور زندگی در سیارهٔ مریخ ـ کمال و سعادت بشری ـ بحران آگاهی و بحران معنا ـ کلاس کنکور

۴) حمایت از افراد بی‌خانمان ـ شهر هوشمند ـ آزمون عملی رانندگی ـ کتابخانهٔ مدرسه

۱۴۲- به‌ترتیب، هر عبارت با کدام گزینه مرتبط است؟

ـ در کشوری تصمیم گرفته شد که از این پس به جای رنگ زرد در چراغ راهنمایی، از رنگ سفید استفاده شود.

ـ در کشور اندونزی با اعلام قانون ممنوعیت حجاب برای بانوان دانشجو، مردم به خیابان‌ها آمده و علیه این قانون شعار اعتراضی سردادند.

۱) بخش‌هایی از جهان اجتماعی به آسانی تغییر می‌کند و تغییر آن‌ها تحول مهمی در جهـان اجتمـاعی پدیـد نمـی‌آورد. ـ بـا حـذف شـدن برخـی از بخش‌های جهان اجتماعی، آن جهان فرو می‌ریزد.

۲) عقاید و نمادها، سطحی‌ترین لایه‌های هر جهان اجتماعی‌اند. ـ به بخش‌هایی که تأثیر تعیین‌کننده‌ای بر جهان اجتماعی دارنـد، لایـه‌هـای عمیـق و بنیادین می‌گویند.

۳) لایه‌های عمیق تأثیر همه‌جانبه دارند و کمتر در معرض تغییر قرار می‌گیرند. ـ هیچ جامعه‌ای بی‌نیاز از هنجارها و نمادها نیست.

۴) برخی لایه‌ها می‌توانند حذف شوند ولی با حذف آن‌ها جهان اجتماعی تداوم می‌یابد. ـ به بخش‌هایی که نقش حیاتی ندارند لایه‌های سطحی جهـان اجتماعی می‌گویند.

۱۴۳- کدام گزینه در مورد تفاوت و تنوع جهان‌های اجتماعی صحیح نیست؟

۱) هر جهان اجتماعی تغییرات و تفاوت‌های گوناگونی را درون خود می‌پذیرد.

۲) رجوع به تاریخِ گذشته خود، یکی از راه‌های پی‌بردن به تنوع جهان‌های اجتماعی است.

۳) جهان‌های اجتماعی، انسانِ آگاه و خلاق را پدید می‌آورند.

۴) تنوع آگاهی، معرفت، اراده و اختیار انسان‌ها، جهان‌های اجتماعی مختلفی پدید می‌آورد.

https://konkur.info

۱۴۴- هر دو عبارت مطرح شده در کدام گزینه صحیح می‌باشند؟

۱) جامعه‌ای که هستی را فراتر از زندگی دنیا می‌بیند، ارزش‌ها و نمادهای خود را متناسب با این عقیده سازمان می‌دهد. ـ هنجارها و نمادها برحسب علایق عموم افراد جامعه در زمینه‌های مختلف قابل تغییرند.

۲) تغییر در نمادها، در هیچ شرایطی منجر به تحول بنیادین در جامعه نمی‌شود. ـ در هر جهان اجتماعی، تمامی راه‌های متفاوت تأمین نیازهای افراد پذیرفته می‌شود.

۳) هنگامی که اجزا و لایه‌های جهان اجتماعی را جداگانه تجزیه و تحلیل می‌کنیم، با نهاد اجتماعی آشنا می‌شویم. ـ خانواده یکی از مهم‌ترین نهادهای اجتماعی است.

۴) مدرسه و کلاس، نمادی از نهاد تعلیم و تربیت می‌باشند. ـ هیچ جامعه‌ای بی‌نیاز از هنجارها و نمادها نیست.

۱۴۵- صحیح یا غلط بودن عبارات زیر را به‌ترتیب مشخص کنید.

ـ غریزه به این معناست که موجود زنده از بدو تولد معلومات و مهارت‌های غیراکتسابی دارد.

ـ گاهی نوعی جهان اجتماعی شکل می‌گیرد که مبتنی بر سرمایه‌داری یا همان آپارتاید است.

ـ انسان در هر موقعیتی قرار می‌گیرد، ابتدا آن را برای خود تعریف می‌کند و به آن معنا می‌دهد، سپس دست به عمل می‌زند.

۱) ص ـ ص ـ غ ۲) ص ـ غ ـ ص ۳) غ ـ ص ـ غ ۴) غ ـ غ ـ ص

۱۴۶- جهان‌های اجتماعی بر چه اساسی با هم تنوع دارند و تفاوت‌هایی که به حوزهٔ نمادها و هنجارها باز می‌گردد، از چه نوع است؟

۱) عقاید و ارزش‌های کلان خود ـ تفاوت‌هایی که درون یک جهان اجتماعی پذیرفته می‌شود.

۲) عقاید و ارزش‌های کلان خود ـ تفاوت‌هایی که تغییر در آن‌ها باعث دگرگونی جهان اجتماعی می‌شود.

۳) هنجارها و نمادها ـ تفاوت‌هایی که تغییر در آن‌ها باعث دگرگونی جهان اجتماعی می‌شود.

۴) هنجارها و نمادها ـ تفاوت‌هایی که درون یک جهان اجتماعی پذیرفته می‌شود.

۱۴۷- تمام عبارات کدام گزینه در مورد نگاه تک‌خطی به جهان‌های اجتماعی صحیح است؟

۱) همهٔ جهان‌های اجتماعی شبیه یکدیگر هستند و مسیر یکسانی را طی می‌کنند. ـ جهان‌های اجتماعی شبیه یک نوع موجود زنده‌اند. ـ هیچ یک از آنها با حفظ هویت خود نمی‌تواند مسیر دیگری را ادامه دهد.

۲) همهٔ جهان‌های اجتماعی شبیه یکدیگر هستند و مسیر یکسانی را طی می‌کنند. ـ بعضی‌ها در این مسیر پیشرفته‌ترند و بعضی دیگر عقب‌مانده‌اند. ـ جوامع عقب‌مانده باید جوامع پیشرفته را الگوی خود قرار دهند.

۳) آگوست کنت، دورکیم، مارکس و مردم‌شناسان به این دیدگاه اعتقاد دارند. ـ تفاوتشان همانند تفاوت موجود زنده در طی کردن مراحل مختلف رشد خود در زندگی است. ـ جوامع بشری را به جوامع مکانیکی و ارگانیکی تقسیم می‌نمایند.

۴) آگوست کنت، دورکیم، مارکس و مردم‌شناسان به این دیدگاه اعتقاد دارند. ـ با جهان‌های اجتماعی مختلف روابط متقابلی دارند. ـ هر جهان اجتماعی مطابق با نیاز خود، از دستاوردهای جهان‌های اجتماعی دیگر بهره می‌برد.

https://konkur.info

۱۴۸- در متن زیر، موارد مشخص شده به‌ترتیب، بیانگر کدام‌اند؟

- راننده‌ای در هنگام نیمه‌شب، در حال رانندگی است. هنگام رسیدن به چهارراه است که ناگهان چراغ راهنمایی و رانندگی قرمز می‌شود. راننـده بـا خود می‌گوید حال که کسی نیست عبور کنم، لحظهٔ حرکت یک ندای درونی به او می‌گوید قوانین راهنمایی و رانندگی را رعایت کن و راننده تا سبز شدن چراغ راهنما صبر می‌کند و خود را از تصادف احتمالی نجات می‌دهد.

۱) فرصت- محدودیت ۲) محدودیت- فرصت ۳) فرصت- فرصت ۴) محدودیت- محدودیت

۱۴۹- هریک از عبارات زیر مربوط به کدام موضوع است؟

ـ حقوق و تکالیف افراد

ـ سپردن داوری دربارهٔ امور فراتجربی به افراد و گروه‌های متفرق

ـ عدالت اجتماعی

۱) فرصت‌ها و محدودیت‌ها یا بایدها و نبایدهای جهان اجتماعی ـ غلبهٔ کنش‌های عقلانی که اهداف دنیوی را تعقیب می‌کنند ـ هنجار

۲) ارزیابی حقوق و تکالیف افراد براساس آرمان‌ها و ارزش‌ها ـ زوال عقلانیت ذاتی ـ ارزش

۳) فرصت‌ها و محدودیت‌ها یا بایدها و نبایدهای جهان اجتماعی ـ زوال عقلانیت ذاتی ـ آرمان

۴) ارزیابی حقوق و تکالیف افراد براساس آرمان‌ها و ارزش‌ها ـ گسترش عقلانیت ذاتی ـ ارزش

۱۵۰- به‌ترتیب هر عبارت، مربوط به کدام گزینه است؟

ـ موقعیت جدید برای کنش‌ها و انتخاب‌های بعدی

ـ پیدایش و گسترش آگاهی و اراده‌ای نوین

ـ تفاوت شیوهٔ زندگی انسان کوچ‌نشین، یک‌جانشین و شهرنشین

۱) فرصت‌ها و محدودیت‌ها ـ ساختن جهان اجتماعی ـ کنش انسان‌ها و فعالیت حیوانات دارای اشتراک است.

۲) پیامدها و الزام‌های جهان اجتماعی ـ پدیدآمدن جهان اجتماعی جدید ـ پیامدهای جهان اجتماعی صرفاً محدود کننده‌اند.

۳) فرصت‌ها و محدودیت‌ها ـ پابرجا ماندن جهان اجتماعی ـ سهم پیشینیان ما در ساختن جهان اجتماعی ناچیز است.

۴) پیامدها و الزام‌های جهان اجتماعی ـ ساختن جهان اجتماعی جدید ـ انسان صرفاً کنش‌گری منفعل و مجبور نیست.

https://konkur.info

منطق

پاسخ‌گویی به سؤال‌های این درس برای همهٔ دانش‌آموزان اختیاری است.
وقت پیشنهادی: ۱۰ دقیقه

تعریف
(اقسام و شرایط تعریف)
استدلال استقرایی
(اقسام استدلال استقرایی)
قضیهٔ حملی و قیاس اقترانی
(قضیهٔ حملی)
صفحه‌های ۲۷ تا ۶۱

۱۵۱- آنگاه که ویژگی‌های مفهوم مجهول را به امر عام و امر خاص دسته‌بندی می‌کنیم، تعریف از چه نوعی است؟ و کدام گزینه مثالی برای این نوع می‌باشد؟

۱) مفهومی ـ رئالیسم: از لفظ رئال به معنای واقعی
۲) لغوی ـ انسان: حیوان مستوی‌القامه
۳) مفهومی ـ مربع: چهارضلعی منتظم با اضلاع و زوایای برابر
۴) مصداقی ـ نبی از ریشهٔ نباء به معنای پیام‌آور

۱۵۲- در کدام گزینه نوع تعریف ذکرشده صحیح نیست؟

۱) سناد: سامانهٔ نام‌نویسی الکترونیکی دانش‌آموزان (تعریف لغوی)
۲) مفاهیم فلسفی: مفاهیمی نظیر علت، معلول، ضرورت و ... (تعریف از طریق ذکر مصادیق)
۳) مثلث: شکل سه‌زاویه‌دار (تعریف لغوی)
۴) انسان: حیوانی که قدرت نگارش دارد. (تعریف مفهومی)

۱۵۳- اگر تعریفی مانع نباشد در میان مصادیق مفهوم مجهول و مصادیقی که پوشش‌دهندهٔ تعریف هستند کدام‌یک از نسبت‌های چهارگانه نمی‌تواند برقرار باشد؟

۱) تباین
۲) عموم و خصوص من‌وجه
۳) عموم و خصوص مطلق
۴) تساوی

۱۵۴- کدام تعریف از نظر جایگاه مفاهیم دارای اشکال است؟

۱) انسان: متفکر دارای حواس پنجگانه
۲) انسان: موجود زنده متعجب
۳) حیوان: موجود زنده دارای حواس
۴) گیاه: موجود زنده رشدکننده بدون حواس پنجگانه

۱۵۵- اگر بگوئیم: «عدد یک و دو متعلق به مجموعه اعداد طبیعی هستند. عدد سه نیز متعلق به مجموعه اعداد طبیعی است. پس: همهٔ اعداد متعلق به مجموعه اعداد طبیعی هستند.» کدام گزینه در مورد این استدلال درست است؟

۱) این استدلال، نوعی قیاس اقترانی است که دارای موضوعِ متغیر و محمولِ یکسان است.
۲) نوعی استدلال تمثیلی است که در آن حکمِ عددِ یک، دو و سه به دلیلِ مشابهت به همهٔ اعداد سرایت کرده است.
۳) این استدلال، یک استقرای تعمیمی است که به دلیلِ درست بودنِ مقدماتِ آن، نتیجه هم درست است.
۴) این استدلال، یک استقرای تعمیمی است که علیرغم درست بودنِ مقدمات، نتیجه آن نادرست است.

https://konkur.info

۱۵۶- در عبارت زیر به‌ترتیب، چه نوع استدلالی به‌کار رفته است؟

«این فرد را می‌شناسم. سرآشپز خوبی‌ست، او بهترین کباب‌هایی که تا کنون خورده‌ام را می‌پزد. پس خورشت‌هایش هم باید خوب باشد.»

۱) استقرای تعمیمی ـ قیاس
۲) استقرای تمثیلی ـ قیاس
۳) استقرای تعمیمی ـ استقرای تمثیلی
۴) استقرای تمثیلی ـ استنتاج بهترین تبیین

۱۵۷- کدام گزاره در خصوص نتیجهٔ استقرا درست است؟

۱) براساس مقدمات غیرقطعی بنا شده است.
۲) نمی‌تواند مقدمهٔ یک استدلال تمثیلی باشد.
۳) قطعی و یقینی نیست.
۴) همواره یک قضیهٔ کلی است.

۱۵۸- کدام مورد یک قضیه نیست؟

۱) گاهی گدای گدایی و بخت با تو یار نیست
۲) در عالم عقل مدخل عشق خوش است
۳) ای آنکه نیافت ماه شبگرد تو را
۴) هرچه تبر زدی مرا، زخم نشد، جوانه شد

۱۵۹- در کدام گزینه، قضیهٔ محصوره نیامده است؟

۱) داوطلبان کنکور سراسری ۹۸ موفق به کسب درصد ۱۰۰ در فلسفه و منطق نشدند.

۲) کتاب‌های کتابخانهٔ موزهٔ استاد شهیدی ارزشمند هستند.

۳) صاحبان مزارع گندم شمال کشور ورشکسته شدند.

۴) بازیکنان ترکیب اصلی استقلال یازده نفر هستند.

۱۶۰- دربارهٔ قضایای شخصیه و محصوره کدام گزینه نادرست است؟

۱) قضیهٔ «امروز هوا دلنشین است» یک قضیهٔ محصوره است.

۲) قضیهٔ «جاوید به معنای ابدی است» یک قضیهٔ شخصیه است چرا که جاوید اسم خاص است.

۳) قضیهٔ «پایتخت ایران، تهران است» یک قضیهٔ شخصیه است چون سور ندارد.

۴) قضیهٔ «هر کی خربزه بخوره پای لرزش هم می‌شینه» یک قضیهٔ محصوره از نوع موجبهٔ کلیه است.

https://konkur.info

بنیاد علمی آموزشی قلم‌چی (وقف عام)

پاسخنامه

دوازدهم انسانی

۱۳ مرداد ماه ۱۴۰۲

بنیاد علمی آموزشی قلم‌چی (وقف عام)

دفتر مرکزی: خیابان انقلاب بین صبا و فلسطین پلاک ۹۲۳ – بنیاد علمی آموزشی قلم‌چی (وقف عام) ۶۴۶۳-۰۲۱

«تمام دارایی‌ها و درآمدهای بنیاد علمی آموزشی قلم‌چی وقف عام است بر گسترش دانش و آموزش»

https://konkur.info

پدیدآورندگان آزمون

طراحان به ترتیب حروف الفبا

نام درس	نام طراحان
ریاضی و آمار	محمد بحیرایی، ابوالفضل بهاری، گلناز بینقی، محمدابراهیم توزنده‌جانی، محمدعلی جلالی، آروین حسینی، محمد حمیدی، امیر زراندوز، کورش شاه‌منصوریان، علیرضا عبدی، سعید عزیزخانی، علی قهرمان‌زاده، فرشید کریمی، امیر محمودیان
علوم و فنون ادبی	عزیز الیاسی‌پور، سعید جعفری، محمدامین داداش‌فام، سید علیرضا علویان، سجاد غلام‌پور سیوکی، مجتبی فرهادی، فرهاد فروزان‌کیا، یاسین مهدیان، شیوا نظری، هومن نمازی
جامعه‌شناسی	زینب آذری، امیرمهدی افشار، ریحانه امینی، آزیتا بیدقی، کوثر شاه‌حسینی
روان‌شناسی	حمیدرضا توکلی، مهدی جاهدی، محمد حبیبی، محمد صمدی زاداسفنکره، مهسا عفتی
عربی زبان قرآن	محمود بادبرین، امیرحسین پورخنجر، محمد جهان‌بین، امیرحسین شکوری، اسماعیل علیپور، حمیدرضا قائدامینی، مرتضی کاظم‌شیرودی، احسان کلاته‌عربی، روح‌الله گلشن، سیدمحمدعلی مرتضوی، رضا معصومی، فاطمه منصورخاکی، پیروز وجان
فلسفه و منطق	حسین آخوندی راهنماچی، علیرضا تقی‌پور، سبا جعفرزاده صابری، محمد رضایی‌بقا، موسی سپاهی، فرهاد قاسمی‌نژاد، احمد منصوری، فیروز نژادنجف، علیرضا نصیری
اقتصاد	نسرین جعفری، آفرین ساجدی، سارا شریفی، مهدی ضیائی، مهدی کاردان

گزینشگران و ویراستاران

نام درس	گزینشگر	مسئول درس	ویراستار	مستندسازی
ریاضی و آمار	محمد بحیرایی	محمد بحیرایی	ایمان چینی‌فروشان، مهدی ملارمضانی، آروین حسینی	الهه شهبازی
علوم و فنون ادبی	سیدعلیرضا احمدی، فرهاد علی‌نژاد	سیدعلیرضا احمدی، فرهاد علی‌نژاد	یاسین مهدیان	فریبا رئوفی
جامعه‌شناسی	مائده مؤمنی	مائده مؤمنی	فاطمه صفری، کوثر شاه‌حسینی	زهره قموشی
عربی زبان قرآن	احسان کلاته‌عربی	سیّد محمدعلی مرتضوی	درویشعلی ابراهیمی	لیلا ایزدی
فلسفه و منطق	سبا جعفرزاده صابری	سبا جعفرزاده صابری	فرهاد علی‌نژاد	زهره قموشی
اقتصاد	مهدی ضیائی	سارا شریفی	فاطمه صفری	ستایش محمدی
روان‌شناسی	مهسا عفتی	مهسا عفتی	محمد صمدی زاداسفنکره	ستایش محمدی

گروه فنی و تولید

مدیر گروه	سیّد محمدعلی مرتضوی
مسئول دفترچه	فاطمه منصورخاکی
گروه مستندسازی	مدیر: محیا اصغری، مسئول دفترچه: زهره قموشی
حروف‌چین و صفحه‌آرا	مهشید ابوالحسنی
ناظر چاپ	حمید عباسی

https://konkur.info

ریاضی و آمار (۲)

۱- گزینهٔ «۱» *(محمد بحیرایی)*

دو عدد را x و y فرض می‌کنیم، بنابراین مکعب‌های دو عـدد x^3 و y^3 می‌شوند و مجموع مکعب‌ها به صورت x^3+y^3 نوشته می‌شود، همچنـین معکوس مجموع دو عدد به صورت $\frac{1}{x+y}$ نوشته می‌شـود. بنـابراین گزینـهٔ «۱» درست است.

(ریاضی و آمار (۲)، آشنایی با منطق و استدلال ریاضی، صفحه‌های ۱۲ و ۱۳)

۲- گزینهٔ «۳» *(محمد حمیری)*

می‌دانیم نتیجهٔ استدلال مغالطه همـواره درسـت نیسـت، فقـط گزینـهٔ «۳» مربوط به مغالطه است. بقیهٔ گزینه‌ها استدلال قیاس استثنایی هستند.

مغالطه:
$$\begin{array}{l} p\Rightarrow q \\ \underline{q} \\ \therefore\ p \end{array}$$

قیاس استثنایی:
$$\begin{array}{l} p\Rightarrow q \\ \underline{p} \\ \therefore\ q \end{array}$$

(ریاضی و آمار (۲)، آشنایی با منطق و استدلال ریاضی، صفحه‌های ۱۳ تا ۱۷)

۳- گزینهٔ «۱» *(امیر زراندوز)*

می‌دانیم در اثبات به کمک عکس نقیض گزاره شرطی می‌توان به جای اثبات گزارهٔ $p\Rightarrow q$ را اثبات کنیم یعنی عکس نقـیض گـزاره داده شده را پیدا می‌کنیم.

$$\sim q\Rightarrow\sim p$$

(ریاضی و آمار (۲)، آشنایی با منطق و استدلال ریاضی، صفحه‌های ۱۵ تا ۱۷)

۴- گزینهٔ «۱» *(کورش شاه‌منصوریان)*

$$\frac{Ax^3+Bx+C}{x^2+1}+\frac{x+D}{x^2+1}=x$$

$$\xrightarrow{\times(x^2+1)} Ax^3+(B+1)x+C+D=x^3+x$$

$$\Rightarrow A=1,\ B+1=1\Rightarrow B=0,\ C+D=0$$

$$\Rightarrow A+B+C+D=1$$

(ریاضی و آمار (۲)، تابع، صفحه‌های ۲۵ تا ۳۳)

۵- گزینهٔ «۲» *(علیرضا عبدی)*

f تابع ثابت است، پس برد آن عدد ثابتی، مانند C است.

$$f(4)+f(1)=5\Rightarrow C+C=5\Rightarrow C=2/5$$

از آن‌جایی که f تابع ثابت است، پس حاصل آن به‌ازای هر مقدار x برابـر $2/5$ است:

$$f(\sqrt{3})=C=2/5$$

(ریاضی و آمار (۲)، تابع، صفحه‌های ۲۵ تا ۳۳)

۶- گزینهٔ «۴» *(علیرضا عبدی)*

نمودار از دو نقطهٔ $(0,2)$ و $(-2,0)$ می‌گذرد.

$$m=\frac{2-0}{0-(-2)}=1$$

$$y-y_0=m(x-x_0)$$

$$y-0=1(x+2)\Rightarrow y=x+2$$

$$f(x)=\begin{cases}2 & ,\ x\ge 0 \Leftarrow \text{تابع ثابت است} \\ x+2 & ,\ x\le 0\end{cases}$$

$$f(-1)=-1+2=+1$$

$$f(3)=2$$

$$\Rightarrow f(-1)+f(3)=1+2=3$$

(ریاضی و آمار (۲)، تابع، صفحه‌های ۲۵ تا ۳۳)

۷- گزینهٔ «۲» *(آروین حسینی)*

$f(x)$ یک تابع ثابت است، پـس مقـدار آن بایـد برابـر یـک عـدد باشـد، بنابراین ضریب x باید صفر باشد:

$$f(x)=(2m+4)x+n-3\Rightarrow 2m+4=0$$

$$\Rightarrow m=-2\Rightarrow f(x)=\underbrace{n-3}_{\text{یک عدد}}$$

از طرفی چون $g(x)$ تابع همانی است، پس بایـد ضـابطهٔ آن $g(x)=x$ باشد، پس:

$$g(x)=(n-6)x+k+4\Rightarrow\begin{cases}n-6=1\Rightarrow n=7\\ k+4=0\Rightarrow k=-4\end{cases}$$

$$\Rightarrow g(x)=x$$

$$\Rightarrow f(x)=n-3\xrightarrow{n=7}f(x)=4$$

حال خواستهٔ سؤال را به‌دست می‌آوریم:

$$\frac{f(3)-g(-2)}{n+2m}=\frac{4-(-2)}{7+2(-2)}=\frac{6}{3}=2$$

(ریاضی و آمار (۲)، تابع، صفحه‌های ۲۵ تا ۳۳)

۸- گزینهٔ «۴» *(محمدعلی جلالی)*

تابع f همانی است، پـس ضـابطهٔ آن بایـد بـه صـورت $f(x)=x$ باشـد، بنابراین:

$$x^2\ \text{ضریب}=0\Rightarrow m+3=0\Rightarrow m=-3$$

$$x\ \text{ضریب}=1\Rightarrow n=1$$

$$\text{عدد ثابت}=0\Rightarrow k=6$$

https://konkur.info

پس تابع $g(x)$ برابر است با: $\{(-2,4),(t,4)\}$ چون $g(x)$ تک عضوی هست، پس:

$t=-2$

(ریاضی و آمار (۲)، تابع، صفحه‌های ۲۵ تا ۳۳)

۹- گزینهٔ «۴» *(ابوالفضل بهاری)*

برای اینکه f ضابطهٔ یک تابع باشد، باید مقدار تابع در هر دو ضابطهٔ اول و دوم به‌ازای $x=4$ یکسان باشد:

ضابطهٔ اول $\Rightarrow x=4 \Rightarrow f(4)=16m+2n$

ضابطهٔ دوم $\Rightarrow x=4 \Rightarrow f(4)=8m+n-3$

$16m+2n=8m+n-3 \Rightarrow 8m+n=-3$

همین شرایط در $x=-1$ باید برای ضابطه‌های دوم و سوم رخ دهد:

ضابطهٔ دوم $\Rightarrow x=-1 \Rightarrow f(-1)=-2m+n-3$

ضابطهٔ سوم $\Rightarrow x=-1 \Rightarrow f(-1)=-1+2n-m$

$-2m+n-3=-1+2n-m \Rightarrow -m-n=2$

دو معادله را در یک دستگاه حل می‌کنیم:

$$\begin{cases} 8m+n=-3 \\ -m-n=2 \end{cases}$$

$$7m=-1 \Rightarrow m=\frac{-1}{7} \quad , \quad n=\frac{-13}{7}$$

$$\Rightarrow 2m+2n=2(\frac{-1}{7})+2(\frac{-13}{7})=\frac{-2}{7}-\frac{26}{7}=\frac{-28}{7}=-4$$

(ریاضی و آمار (۲)، تابع، صفحه‌های ۲۲ تا ۳۳)

۱۰- گزینهٔ «۴» *(امیر زراندوز)*

برای آن‌که f تابع باشد، حاصل $f(4)$ از هر دو ضابطه باید با هم برابر باشند، لذا:

$$3k(4)+2=\frac{k}{4}(4)-1 \Rightarrow 12k+2=k-1$$

$$\Rightarrow 11k=-3 \Rightarrow k=\frac{-3}{11}$$

$$f(-1)=\frac{\frac{-3}{11}}{\frac{4}{1}}(-1)-1=\frac{3}{44}-1=\frac{3-44}{44}=\frac{-41}{44}$$

(ریاضی و آمار (۲)، تابع، صفحه‌های ۲۲ تا ۳۳)

علوم و فنون ادبی (۲)

۱۱- گزینهٔ «۲» *(سعید جعفری)*

موارد نادرست:

۱- نثر فنی کم‌کم در قرن هفتم ضعیف می‌شود. ۲- نثر فنی در قرن هشتم با سیطرهٔ تیموریان بر ایران از میان می‌رود. ۳- نثر ساده در کتاب‌های این دوره (قرن هشتم)، جای نثر فنی را می‌گیرد.

(علوم و فنون ادبی (۲)، سبک‌شناسی و تاریخ ادبیات، صفحهٔ ۳۸)

۱۲- گزینهٔ «۳» *(شیوا نظری)*

یکی از جریان‌های این دوره، ورود لغات قبایل مختلف ترک و مغول به زبان فارسی است که در دورهٔ تیمور سرعت رشد آن بیشتر شد، اما این جریان در زبان فارسی دیری نپایید. امیر علیشیر نوایی محاکمة‌اللغتین و ظهیرالدین بابر، بابرنامه را در حوزهٔ ادبی هرات به ترکی نوشتند.

(علوم و فنون ادبی (۲)، سبک‌شناسی، صفحهٔ ۳۹)

۱۳- گزینهٔ «۳» *(محمدامین داداش‌فام)*

کاربرد «همی» در مصراع اول، مربوط به ویژگی‌های زبانی سبک خراسانی است، اما در مصراع دوم، کاربرد کلمات عربی نشان از زبان سبک عراقی دارد. بیت از سعدی است که شاعر سبک عراقی است.

تشریح سایر گزینه‌ها:

گزینهٔ «۱»: شاعر از کلمات عربی (شاهد، عارف، نزاع) زیاد استفاده کرده است و ویژگی خاصی از سبک خراسانی در بیت دیده نمی‌شود.

گزینهٔ «۲»: فراوانی استفاده از لغات عربی (مظهر، لطف، ازل، امل، جامع، علم، عمل، شجاع) توسط شاعر، بیت را مربوط به سبک عراقی می‌کند و درهم‌آمیختگی مختصات زبانی در آن دیده نمی‌شود.

گزینهٔ «۴»: کاربرد دو حرف اضافه برای یک متمم (زیر پای‌اندر) از نشانه‌های سبک خراسانی است. ضمناً کلماتی مثل «لختی» و «فسرده» هم تقریباً کاربردهای کهنی هستند.

(علوم و فنون ادبی (۲)، سبک‌شناسی، صفحهٔ ۳۶)

۱۴- گزینهٔ «۲» *(هومن نمازی)*

واژهٔ «پولاد» مجاز از شمشیر است.

تشریح سایر گزینه‌ها:

گزینهٔ «۱»: «شهر ایران» یعنی «کشور ایران» و مجاز ندارد.

گزینهٔ «۳»: بیت فاقد مجاز است.

گزینهٔ «۴»: «خون» و «دل» معانی حقیقی خود را می‌دهند.

(علوم و فنون ادبی (۲)، بیان، صفحه‌های ۵۱ تا ۵۳)

۱۵- گزینهٔ «۴» *(شیوا نظری)*

«گل» مجاز به علاقهٔ شباهت (استعارهٔ مصرحه) از معشوق است. (شاعر در ابتدا گفته است: ای معشوق که مانند گل هستی! و سپس مشبه را حذف کرده است.)

تشریح سایر گزینه‌ها:

گزینهٔ «۱»: «طره» مجاز از کل مو به علاقهٔ غیرشباهت

گزینهٔ «۲»: «خاک» مجاز از قبر به علاقهٔ غیرشباهت

گزینهٔ «۳»: فاقد مجاز است. («شیرین‌لب» صفت جانشین اسم است.)

(علوم و فنون ادبی (۲)، بیان، صفحهٔ ۵۳)

https://konkur.info

۱۶- گزینهٔ «۲» *(یاسین مهریان)*

۱- «چمن» مجاز از باغ، بوستان و نظایر آن‌ها، ۲- «خاک» مجاز از قبـر، ۳- «دیروز» مجاز از گذشته، ۴- «فردا» مجاز از آینده

تشریح سایر گزینه‌ها:

گزینهٔ «۱»: ۱- «آب و رنـگ» مجـاز از زیبـایی، ۲- «چمـن» مجـاز از بـاغ، بوستان و نظایر آن‌ها، ۳- «فصل گل» مجاز از فصل بهار

گزینهٔ «۳»: ۱- «دل» مجاز از وجود، ۲- «دم» مجـاز از لحظـه، ۳- «صـد» مجاز از مقدار زیاد

گزینهٔ «۴»: ۱- «عالم» در مصراع اول، مجاز از مردم عالم، ۲- «شب و روز» مجاز از همهٔ اوقات

(علوم و فنون ادبی (۲)، بیان، صفحه‌های ۵۱ تا ۵۳)

۱۷- گزینهٔ «۱» *(سیدعلیرضا علویان)*

تشریح سایر گزینه‌ها:

گزینهٔ «۲»: «صد» مجازاً کثرت و زیادی، «دیده» مجازاً نگاه

گزینهٔ «۳»: «زبان»: مجازاً گوینده، «گوش»: مجازاً شنونده

گزینهٔ «۴»: «مجلس» مجازاً افراد حاضر در مجلس

(علوم و فنون ادبی (۲)، بیان، صفحه‌های ۵۱ تا ۵۳)

۱۸- گزینهٔ «۴» *(محمدامین داداش‌فام)*

سَـ	حَر	بُل	بُل	حِـ	کا	یَت	با	صَـ	با	کَرد
کِـ	عِشـ	قِ	رو	یِـ	گُلـ	با	ما	چِـ	ها	کَرد
U	-	-	-	U	-	-	-	U	-	-

تشریح سایر گزینه‌ها:

گزینهٔ «۱»: الگوی هجایی بیت به صورت زیر می‌باشد:

در بعضی هجاها، اختیار وجود دارد.

(−U−−U−−U−−U)

گزینهٔ «۲»: الگوی هجایی بیت به صورت مقابل می‌باشد:

(−−−U−−−U−−−U−−−U)

گزینهٔ «۳»: الگوی هجایی بیت به صورت مقابل می‌باشد:

(−−U−−U−−U−−U)

(علوم و فنون ادبی (۲)، موسیقی شعر، صفحه‌های ۴۲ تا ۴۵)

۱۹- گزینهٔ «۴» *(سجاد غلام‌پور سیوکی)*

وزن این مصراع «فاعلاتن فاعلاتن فاعلاتن فاعلاتن» است.

وزن سایر گزینه‌ها در مقابل آن به‌صورت صحیح آمده‌است.

(علوم و فنون ادبی (۲)، موسیقی شعر، صفحه‌های ۴۲ تا ۴۵)

۲۰- گزینهٔ «۲» *(عزیز الیاسی‌پور)*

ابیات گزینه‌های «۱»، «۳» و «۴» درمورد پیامبر اکرم (ص) هستند یا رو به او بیان شده‌اند، اما مخاطب بیت دوم خداوند است.

توجه: بیت گزینهٔ «۴» به معجزهٔ پیامبر (شق‌القمر) اشاره دارد.

(علوم و فنون ادبی (۲)، مفهوم، صفحهٔ ۴۷)

علوم و فنون ادبی (۱)

۲۱- گزینهٔ «۱» *(سیدعلیرضا علویان)*

آثار باقی‌مانده از فارسی باستان، فرمان‌ها و نامه‌های شاهان هخامنشی است که به خط میخی نوشته شده است.

فارسی دری یا نو با کنارگذاشتن برخی از صداهای زبان عربـی الفبـای آن را پذیرفت. فارسی میانه به دو گروه پهلوی و پارتی تقسیم می‌شود.

(علوم و فنون ادبی (۱)، تاریخ ادبیات، صفحه‌های ۳۸ تا ۴۰)

۲۲- گزینهٔ «۲» *(یاسین مهریان)*

توجّه داشته باشید که شاعران «بیشتر» به واقعیـت بیرونـی نظـر داشـتند و نمی‌توان گفت که همهٔ اشعار ایـن دوره بـا نظـر بـه واقعیـت بیرونـی خلـق شده‌اند.

(علوم و فنون ادبی (۱)، تاریخ ادبیات و سبک‌شناسی، صفحهٔ ۴۳)

۲۳- گزینهٔ «۲» *(سیدعلیرضا علویان)*

قرن چهارم و نیمهٔ اول قرن پنجم، مهم‌ترین دورهٔ تمدن اسلامی بـوده‌اسـت. شعر غنایی با دو شاعر مشهور، رودکی و شهید بلخی قوت و استحکام یافت.

(علوم و فنون ادبی (۱)، تاریخ ادبیات و سبک‌شناسی، صفحه‌های ۴۱ و ۴۳)

۲۴- گزینهٔ «۳» *(شیوا نظری)*

کلمات «زینت» و «نعمت» سجع دارند و «چون» ادات تشبیه است.

تشریح سایر گزینه‌ها:

گزینهٔ «۱»: سجع دارد و دارای یک تشبیه است: تشبیه معشوق به آفتـاب و برتری بر آن

گزینهٔ «۲»: در نیم‌مصراع اول و دوم، بـین کلمـات «توتیـا» و «بیـا» سـجع مطرف وجود دارد. تشبیهات: ۱- تو به توتیا ۲- رحمت به آب

گزینهٔ «۴»: در نیم‌مصراع اول و دوم، بین کلمات «مقصود» و «بـود» سـجع مطرف دیده می‌شود. تشبیهات: ۱- بودن به آهن ۲- لطف حق به آهن‌ربا

(علوم و فنون ادبی (۱) و (۲)، بیان و بدیع، ترکیبی)

۲۵- گزینهٔ «۳» *(سیدعلیرضا علویان)*

«نبخشاید» و «آید» در این گزینه سجع مطرّف دارند.

«کِشـت» و «هِشـت» در گزینـهٔ «۱»، «بیـوه» و «میـوه» در گزینـهٔ «۲» و «غالب» و «طالب» در گزینهٔ «۴»، سجع متوازی ساخته‌اند.

(علوم و فنون ادبی (۱)، بدیع لفظی، صفحه‌های ۵۲ و ۵۳)

۲۶- گزینهٔ «۳» *(سجاد غلام‌پور سیوکی)*

سجع مشترک در عبارت صورت سؤال و گزینهٔ «۳»، سجع متوازی است. در عبارت صورت سؤال: «سازنده» و «سوزنده»

و در عبارت گزینهٔ «۳»: «خواهی» و «آری» سجع متوازی می‌سازند.

https://konkur.info

تشریح گزینه های دیگر:

گزینهٔ «۱»: متوازن است: «عزیز» و «ذلیل»

گزینهٔ «۲»: مطرف است: «می‌گشتیم» و «می‌گذشتیم»

گزینهٔ «۴»: سجع متوازن: «بی‌شمار» و «بی‌حساب» / «متین» و «کریم»

(علوم و فنون ادبی (۱)، بدیع لفظی، صفحه‌های ۵۲ و ۵۳)

۲۷- گزینهٔ «۳» *(مجتبی فرهادی)*

هجاهای کشیده عبارت‌اند از: جور/ تنگ/ مهر (۳)

هجاهای بلند عبارت‌اند از: نَد/ بَن/ بَر/ حَم/ مُل/ نَد/ گَر/ وَد/ بَد / دُل/ نَد (۱۱)

(علوم و فنون ادبی (۱)، موسیقی شعر، صفحه‌های ۴۷ تا ۵۰)

۲۸- گزینهٔ «۴» *(مجتبی فرهادی)*

اگر تقطیع هجایی ابتدای مصراع گزینهٔ «۳» را درست انجام داده باشید، این گزینه حذف می‌شود؛ چرا که با هجای بلند آغاز می‌شود و همچنین نظم هجایی گزینهٔ «۲» نیز به شکل **(– – U – – – U – – – U)** است که به‌دلیل تفاوت با صورت سؤال، حذف می‌شود.

اما برای رسیدن به پاسخ نهایی، باید مصراع‌های گزینه‌های «۱» و «۴» را کاملاً بررسی کرد، زیرا تفاوتشان در انتهای آن‌هاست و گزینهٔ «۱»، یک هجای بلند کمتر دارد.

تُ	را	دُش	مَ	نی	با	مَ	نَز	بَه	رِ	چیست
U	–	–	U	–	–	U	–	–	U	–

دَ	ری	غَت	نَ	یا	یَد	بِ	هَر	کَس	نِ	ما	یی
U	–	–	U	–	–	U	–	–	U	–	–

(علوم و فنون ادبی (۱)، موسیقی شعر، صفحه‌های ۴۷ تا ۴۹)

۲۹- گزینهٔ «۳» *(مجتبی فرهادی)*

سجع به‌کار رفته در عبارت گزینهٔ «۳»، از نوع مطرف است: «نگیرد» و «آید» اما سجع‌های دیگر گزینه‌ها همگی متوازن هستند.

تشریح گزینه‌های دیگر:

گزینهٔ «۱»: حیف ـ طرح

گزینهٔ «۲»: شرط ـ شرع

گزینهٔ «۴»: عاقل ـ احمق

(علوم و فنون ادبی (۱)، بدیع لفظی، صفحه‌های ۵۲ و ۵۳)

۳۰- گزینهٔ «۳» *(محمدامین داداش‌فام)*

عبارت صورت سؤال، به موضوع «برتری باطن بر ظاهر» اشاره دارد که این موضوع در بیت گزینهٔ «۳» نیز با یک تمثیل بیان شده‌است.

تشریح سایر گزینه‌ها:

گزینهٔ «۱»: شاعر اختیاری از خود در پوشیدن خرقهٔ می‌آلود (شراب‌نوشی) ندارد.

گزینهٔ «۲»: یک‌روبودن و عدم ریاکاری.

گزینهٔ «۴»: ریاکاری (دقت کنید که در متن صورت سؤال، ظاهر فرد زشت و باطنش زیباست، اما در بیت گزینهٔ «۴»، ظاهر فرد، زیبا و باطن وی زشت است).

(علوم و فنون ادبی (۱)، مفهوم، صفحهٔ ۵۵)

جامعه‌شناسی (۲)

۳۱- گزینهٔ «۴» *(ریحانه امینی)*

عقل در فرهنگ اسلام، زیباترین و محبوب‌ترین مخلوق خداوند است.

(جامعه‌شناسی (۲)، فرهنگ جهانی، صفحهٔ ۲۷)

۳۲- گزینهٔ «۱» *(زینب آذری)*

تشریح عبارت‌های نادرست:

ـ رویکرد گزینشی غرب به ابعاد معنوی و دینی جهان (سکولاریسم پنهان) باعث پیدایش پروتستانتیسم شده است.

ـ اروپا در پنج قرن اخیر کانون شکل‌گیری فرهنگی به نام فرهنگ غرب بوده است.

(جامعه‌شناسی (۲)، فرهنگ معاصر غرب و نظام نوین جهانی، صفحه‌های ۳۷، ۳۸ و ۴۰)

۳۳- گزینهٔ «۴» *(کتاب آبی پیمانه‌ای)*

در فرهنگ دینی اسلام، انسان به‌عنوان برترین آیت و نشانهٔ خداوند سبحان است و در فرهنگ قرآن، کرامت و خلافت انسان هنگامی تحقق پیدا می‌کند که آدمی از محدودیت‌های دنیوی و این‌جهانی خود فراتر می‌رود.

(جامعه‌شناسی (۲)، فرهنگ معاصر غرب و نظام نوین جهانی، صفحه ۳۹)

۳۴- گزینهٔ «۲» *(زینب آذری)*

بررسی عبارات نادرست:

ـ استبداد قومی هویت اسلامی نداشت.

ـ نخبگان کشورهای اسلامی قبل از انقلاب اسلامی برای مقابله با استعمار از مکاتب غرب استفاده می‌کردند.

ـ دولت‌های استعماری غربی با تکیه بر قدرت نظامی و صنعتی خود، دولتمردان جوامع اسلامی را مغلوب ساختند.

(جامعه‌شناسی (۲)، فرهنگ جهانی، صفحه‌های ۳۱ و۳۲)

۳۵- گزینهٔ «۳» *(زینب آذری)*

ـ در جهان اسلام آبادی دنیا هدف مستقلی نیست، بلکه در خدمت اهداف معنوی است.

ـ تمرکز ادبیات مدرن بر روی حالات روانی انسان‌ها در زندگی روزمره است.

ـ مبنای حقوق بشر، تفکرات اومانیستی است.

(جامعه‌شناسی (۲)، فرهنگ معاصر غرب و نظام نوین جهانی، صفحه‌های ۳۸ و ۴۰)

۳۶- گزینهٔ «۳» *(ریحانه امینی)*

مراحل گسترش فرهنگ اسلامی:

خداوند سبحان، پیامبرِ خود را با آیات روشنگر برای تبلیغ توحید فرستاد. (عصر نبوی) ـ رسول خدا (ص) طی ده سال حکومت موانع سیاسی پیش روی اسلام در شبه‌جزیرهٔ‌عربستان را از بین برد (عصر نبوی) ـ غلبه قدرت‌هایی مانند سلجوقیان مانع از آشکار شدن ظرفیت‌های فرهنگ اسلامی می‌شد. (دوران خلافت)

(جامعه‌شناسی (۲)، فرهنگ جهانی، صفحه‌های ۲۸ و ۲۹)

https://konkur.info

۳۷- گزینهٔ «۳» *(کوثر شاه‌حسینی)*

دنیاگرایی رایج در سطح هنجارها، رفتارها و زندگی مـردم، زمینـهٔ گسـترش فلسفه‌های روشنگری را فراهم آورد.

در سطح اندیشه و نظر، مسیحیت آمیخته با رویکردهای اساطیری شـد و بـا قبول تثلیث از ابعاد عقلانی توحید دور ماند.

(جامعه‌شناسی (۲)، فرهنگ معاصر غرب و نظام نوین جهانی، صفحه‌های ۴۹ و ۵۰)

۳۸- گزینهٔ «۲» *(کوثر شاه‌حسینی)*

علم علاوه بر جنبهٔ مُلکی (تأمین دنیا و معاش) دارای جنبـه ملکـوتی اسـت؛ یعنی، انسان را به سمت خـدای جهـان و کمـال حقیقـی فـرا مـی‌خوانـد و وسیله‌ای است برای رساندن انسان بـه کمـال کـه دنیـا و آخـرت او را آبـاد می‌سازد و وظیفه‌اش محدود به آبادکردن این دنیا و مُلک نمی‌شود.

(جامعه‌شناسی (۲)، فرهنگ معاصر غرب و نظام نوین جهانی، صفحهٔ ۵۱)

۳۹- گزینهٔ «۳» *(کتاب آبی پیمانه‌ای)*

روشنگری در سده‌های نوزدهم و بیستم، بیشتر شکل حس‌گرایانه پیدا کـرد. وقتی روشنگری به شناخت حسی و تجربی محدود شود، نوعی علـم تجربـی سکولار پدید می‌آورد. این علم، تـوان داوری دربـارهٔ ارزش‌هـا و آرمـان‌هـای انسانی را ندارد (زیرا این پدیده‌ها حسی نیستند) و صرفاً بـه صـورت دانـش ابزاری، در خدمت اهداف دنیوی انسان قرار می‌گیرد.

روشنگری در سده‌های هفدهم و هجدهم میلادی، بیشتر شکلی عقل‌گرایانـه داشت. روشنگری با رویکرد دنیوی، اگر با شـناخت عقلـی همـراه باشـد، بـه دلیل اینکه وحی را نمی‌پذیرد به دئیسم منجر می‌شود.

از پایان قرن بیستم با افول حس‌گرایی، فرهنگ غرب گرفتار بحـران معرفـت شناختی شده است. در بحران معرفت‌شناختی امکـان تشـخیص درسـت یـا غلط بودن باورها و اندیشه‌ها و خوب یا بد بودن هنجارهـا و رفتارهـا از بشـر سلب می‌شود.

(جامعه‌شناسی (۲)، فرهنگ معاصر غرب و نظام نوین جهانی، صفحهٔ ۴۳)

۴۰- گزینهٔ «۳» *(آزیتا بیدقی)*

الف) آزادی انسان از همهٔ ارزش‌های متعالی (مانند حقیقـت و فضـیلت) ← لیبرالیسم

ب) تحول سکولاریسم عملی به سکولاریسم نظری ← فلسفه‌های روشنگری

ج) فئودالیسم ← در نظام ارباب رعیتی قرون وسطی کشاورزان وابسـته بـه زمین‌های اربابان بودند.

د) انقلاب فرانسـه ریشـه در رنسـانس و اندیشـه‌هـای فلسـفی روشـنگری و تغییرات اجتماعی مربوط به انقلاب صنعتی دارد.

(جامعه‌شناسی (۲)، فرهنگ معاصر غرب و نظام نوین جهانی، صفحه‌های ۵۲ و ۵۳)

روان‌شناسی

۴۱- گزینهٔ «۳» *(مهسا عفتی)*

اولین علامت رشد اجتماعی در ۳-۲ ماهگی لبخند اجتماعی است. تـرس از غریبه در ۸-۷ ماهگی است.

(روان‌شناسی، روان‌شناسی رشد، صفحه‌های ۵۰ و ۵۱)

۴۲- گزینهٔ «۴» *(محمد صمدی زاداسفنکره)*

ـ ابتدایی‌ترین و شاخص‌ترین جنبهٔ رشد، رشد جسمانی ـ حرکتی است.

ـ نوجوانان می‌خواهند چگونگی به حافظه سپردن اطلاعات را فرا بگیرند، بـه این نوع مهارت‌آموزی فراحافظه می‌گویند. این تلاش در دورهٔ کودکی وجـود ندارد.

(روان‌شناسی، روان‌شناسی رشد، صفحه‌های ۴۶ و ۵۵)

۴۳- گزینهٔ «۳» *(حمیدرضا توکلی)*

گزینهٔ «۳» موقعیتی است که احتمالات مختلف در آن در نظر گرفته شده‌اند و بیشتر به دورهٔ نوجوانی سوق دارد. در واقع به تفکـر فرضـی در ایـن مثـال اشاره شده است.

(روان‌شناسی، روان‌شناسی رشد، صفحه‌های ۵۵ و ۵۶)

۴۴- گزینهٔ «۲» *(مهدی جاهدی)*

بازی‌های موازی، مهارت‌های زبـانی و احسـاس تـرحم و (متوجـه هیجانـات دیگران شدن)، به‌ترتیب، مصداق ابعاد اجتماعی، شـناختی و هیجـانی رشـد فائزه‌اند.

(روان‌شناسی، روان‌شناسی رشد، صفحه‌های ۴۸ تا ۵۱)

۴۵- گزینهٔ «۱» *(مهدی جاهدی)*

مطابق حـدیث پیـامبر اکـرم (ص) در هفـت سـال نخسـت بایـد عواطـف و احساسات صحیح کودک رشد داده شود و با گفتار و رفتار پسندیده فرزند را پرورش داد.

(روان‌شناسی، روان‌شناسی رشد، صفحهٔ ۴۴)

۴۶- گزینهٔ «۴» *(حمیدرضا توکلی)*

هویت یعنی مرزگذاشتن میان خود و دیگران. همچنین ابعاد متفاوتی دارد و فقط رفتاری، اجتماعی نیست. هویت در ارتباط با دیگران شـکل مـی‌گیـرد. بنابراین گزینهٔ «۴» دقیق‌ترین پاسخ از بین گزینه‌ها است.

(روان‌شناسی، روان‌شناسی رشد، صفحهٔ ۵۹)

۴۷- گزینهٔ «۳» *(مهدی جاهدی)*

تغییرات فرد در مسیر رشد مـی‌توانـد کمـی و یـا کیفـی و اساسـی باشـند. تغییرات کمّی به آن دسته تغییرات گفته می‌شود که ماهیـت آن ویژگـی در فرد بدون تغییر مانده، اما از نظر کمّی رشد اتفاق می‌افتـد. بـرای مثـال قـد نوجوان به نسبت کودک تغییر ماهوی نداشـته و تنهـا از نظـر کمـی بیشـتر می‌شود. به عکس، عملکرد ساختار تولید مثل در خلال رشـد از کـودکی بـه نوجوانی تغییر ماهوی کرده و توانایی باروری به‌وجود می‌آید.

https://konkur.info

تغییرات کیفی و اساسی: سبک پردازش مفهومی ـ ویژگی‌های جنسی اولیه ـ تفکر فرضی ـ تغییر جهت تفکر به صورت لحظه‌ای ـ جست‌وجو به دنبال تقویت حافظه (فراحافظه) ـ تحول اخلاقی و ارزشی

تغییرات کمی: سرعت تفکر ـ گرایش به همسالان ـ توجه گزینشی ـ قضاوت در مورد مسائل اخلاقی ـ رشد قد و وزن ـ رشد اندام‌های داخلی ـ سازگاری بیشتر با ویژگی‌های تکلیف

(روان‌شناسی، روان‌شناسی رشد، صفحه‌های ۵۲ تا ۶۲)

۴۸- گزینهٔ «۴» *(محمد حبیبی)*

وزن نوزاد، ۶ ماه بعد از تولد ۲ برابر می‌شود. وزن این نوزاد ۶ ماهه ۵۴۰۰ گرم است. بنابراین در هنگام تولد به احتمال قوی وزن او نصف، یعنی ۲۷۰۰ گرم بوده است.

(روان‌شناسی، روان‌شناسی رشد، صفحهٔ ۴۶)

۴۹- گزینهٔ «۴» *(حمیدرضا توکلی)*

تشریح سایر گزینه‌ها:

گزینهٔ «۱»: با رشد اخلاقی، مرز میان خودخواهی و دگرخواهی محکم نمی‌شود، بلکه تشخیص‌ها و واکنش‌ها دقیق‌تر می‌شوند.

گزینهٔ «۲»: به رشد هویت توجه دارد که مربوط به جنبهٔ اجتماعی رشد است.

گزینهٔ «۳»: رشد قضاوت و استدلال (رشد شناختی) و استقلال پیدا کردن از والدین (رشد اجتماعی) زمینه‌ساز رشد اخلاقی هستند.

(روان‌شناسی، روان‌شناسی رشد، صفحه‌های ۶۱ و ۶۲)

۵۰- گزینهٔ «۲» *(مهسا عفتی)*

پیامد تغییرات شناختی	توصیه
حساسیت نسبت به انتقاد دیگران	بهتر است در حضور دیگران از نوجوانان عیب‌جویی نشود.
احساس منحصر به فرد بودن اغراق‌آمیز	باید ویژگی‌های منحصر به فرد نوجوانان را پذیرفت تا در زمان مناسب دیدگاه متعادل‌تری ایجاد شود.
آرمان‌گرایی و عیب‌جویی	باید به نوجوانان کمک کرد تا دریابند جوامع و افراد، آمیزه‌ای از محاسن و معایب هستند.
مشکل در تصمیم‌گیری روزمره	به جای نوجوانان تصمیم‌گیری نشود. تصمیم‌گیری کارآمد، الگوی تصمیم‌گیری نوجوانان باشد.

(روان‌شناسی، روان‌شناسی رشد، صفحهٔ ۵۶)

عربی زبان قرآن (۲)

۵۱- گزینهٔ «۲» *(محمد جهان‌بین - قائنات)*

«إذا»: اگر، هرگاه/ فعل شرط «نزل»: فرود بیاید، فرود آمد (رد گزینهٔ ۴)/ «طیرٌ»: پرنده‌ای/ «علی»: روی / «حیّة الصّحراء»: مار صحرا / «الّتی»: که/ «وضعَت»: قرار داده است (رد گزینه‌های ۳ و ۴)/ «ذنبَها»: دُم خود، دُمش (رد گزینهٔ ۱)/ «فی الرِّمال»: در شن‌ها (رد گزینهٔ ۱)/ «وقفت»: ایستاده است/ «کالعصا»: مانند عصا (رد گزینه‌های ۱ و ۳)/ «تصیدُه»: آن را شکار می‌کند (رد گزینهٔ ۱)

نکات مهم درسی:

ادات شرط «إذا» دو معنا دارد: اگر و هرگاه.

(ترجمه)

۵۲- گزینهٔ «۱» *(روح‌الله گلشن)*

«أ تعلمُ» آیا می‌دانی (رد گزینه‌های ۲ و ۴) / «هناک» در ابتدای جملهٔ اسمیه به صورتِ «است، هست، وجود دارد» ترجمه می‌شود (رد گزینهٔ ۳) / «هذه»: این (رد گزینه‌های ۳ و ۴) / «یقدر»: (مضارع) قادر است، می‌تواند (رد گزینهٔ ۲) / «مئة و خمسین»: صد و پنجاه (رد گزینهٔ ۴)

(ترجمه)

۵۳- گزینهٔ «۳» *(امیرحسین شکوری)*

«هذا الأمر»: این امر، این مسئله (رد گزینهٔ ۲) / «أن تتغیَّر»: که تغییر کند (رد گزینهٔ ۱) / «أصوات بعض الکلمات»: صداهای برخی کلمات (رد گزینهٔ ۴) / «عند الدّخول»: هنگام وارد شدن (رد گزینهٔ ۱) / «لُغة أُخری»: زبانی دیگر، زبان دیگری (رد گزینهٔ ۲)

(ترجمه)

۵۴- گزینهٔ «۱» *(پیروز وجان - گرگان)*

تشریح سایر گزینه‌ها:

گزینهٔ «۲»: توری ← تور (الشّبکة: معرفه به ال است.)

گزینهٔ «۳»: یک درخت ← درخت (الشجر: معرفه به ال است.)

گزینهٔ «۴»: اشتدّ ← شدت یافت (اشتدَّ: فعل ماضی غایب است.)

(ترجمه)

۵۵- گزینهٔ «۲» *(پیروز وجان - گرگان)*

تشریح سایر گزینه‌ها:

گزینهٔ «۱»: المعجَم: معرفه است (واژه‌نامه‌ای: مُعجماً)

گزینهٔ «۳»: ها ← ـه (مرجع ضمیر (معجم) مذکّر است.)

گزینهٔ «۴»: أشتری← إشتریت («أشتری» مضارع متکلّم وحده است.)

(ترجمه)

۵۶- گزینهٔ «۲» *(کتاب آبی پیمانه‌ای)*

«إناء» ظرفی است که فقط برای خوردن آب به کار می‌رود. (نادرست)

ترجمهٔ گزینه‌های دیگر:

گزینهٔ «۱»: ترازو وسیله‌ای است که برای اندازه‌گیری وزن شیء یا سنگینی آن به‌کار می‌رود. (صحیح)

گزینهٔ «۳»: ملمّع، ابیاتی فارسی آمیخته به عربی است. (صحیح)

گزینهٔ «۴»: نهنگ آبی بزرگ‌ترین حیوانات (جانوران) زنده در جهان به‌شمار می‌رود. (صحیح)

(واژگان)

https://konkur.info

۵۷- گزینهٔ «۴» *(کتاب آبی پیمانه‌ای)*

تشریح سایر گزینه‌ها:

گزینهٔ «۱»: «مبتدأ» نادرست است. («نوع» فاعل فعل «یقترب» است.)

گزینهٔ «۲»: «اسم مبالغة» نادرست است. (اسم مبالغه بر وزن «فَعّال» و «فَعّالَة» می‌آید.)

گزینهٔ «۳»: «لازم» نادرست است. («یتناول» متعدّی و «طعام» مفعول آن است.)

(تحلیل صرفی و اعراب)

۵۸- گزینهٔ «۴» *(امیرحسین پورفنجر)*

در این گزینه، سه اسم معرّف به ال وجود دارد:

۱- اللّغة ۲- العربیّة ۳- الاسلام

تشریح سایر گزینه‌ها:

گزینهٔ «۱»: دو اسم معرّف به ال داریم: ۱- الغوّاصون ۲- الأسماک (دقت کنید که ال در واژهٔ «التقاط» جزئی از اصل کلمه است و زائد نیست.)

گزینهٔ «۲»: واژهٔ «ألف»، «ال» دارد اما جزئی از اصل کلمه است.

گزینهٔ «۳»: دو اسم معرّف به ال داریم:۱ - البطّة (دقت کنید که وقتی لِـ + ال داریم، «الف» آن حذف می‌شود.) ۲- القُرب

نکات مهم درسی:

«ال» زمانی علامت معرفه است که زائد بر کلمه باشد.

(قواعد اسم)

۵۹- گزینهٔ «۲» *(امیرحسین شکوری)*

در این گزینه «هم یحترمونه» جملهٔ اسمیه و جواب شرط است (ترجمه: هر کس به مردم دانشی بیاموزد، آن‌ها به او قطعاً احترام می‌گذارند!)، امّا در سایر گزینه‌ها جواب شرط از نوع فعل است.

تشریح سایر گزینه‌ها:

گزینهٔ «۱»: «فَهِمَ» در این عبارت، فعلی است که جواب شرط واقع شده است (ترجمه: هر کس به زندگی دانشمندان نگاه کند، اهمیت تحصیل را می‌فهمد!)

گزینهٔ «۳»: «فُتحِتَ» در این جمله، جواب شرط است که یک فعل می‌باشد.

گزینهٔ «۴»: فعل «قد جعلنا» جواب شرط این عبارت است.

نکته: دقت کنید که جواب شرط اگر جملهٔ اسمیه، فعل امر، نهی یا به همراه «قد، سوف، سَـ و لن» باشد. همراه با حرف «فَـ» می‌آید.

(انواع جملات)

۶۰- گزینهٔ «۴» *(اسماعیل علیپور)*

در گزینه‌های «۱، ۲ و ۳» حروف «أن»، «حتّی» و «لکی» آمده که افعال مضارع بعد از خود را در ترجمه تبدیل به مضارع التزامی می‌کنند، اما در گزینهٔ «۴» حرف «لِ» قبل از فعل مضارع نیامده، بلکه بر سر یک مصدر (اسم) آمده است و معنای مضارع التزامی نداریم. («لِتجنُّب»: جار و مجرور به معنی «برای دوری کردن»)

(قواعد فعل)

عربی زبان قرآن (۱)

۶۱- گزینهٔ «۲» *(حمیدرضا قائدامینی - اصفهان)*

«أخرَجَ»: بیرون آورْد، خارج کرد (رد گزینه‌های ۱ و ۴)/ «أنزَلَ» : فرو فرستاد، فرود آورد (رد گزینه‌های ۳ و ۴).

نکات مهم درسی:

به تفاوت معنایی افعال ثلاثی مجرّد و ثلاثی مزید در باب‌های مختلف بسیار دقّت کنید: «نَزَلَ: نازل شد، فرود آمد»، «أنزَلَ: نازل کرد، فرود آورد، فرو فرستاد»

(ترجمه)

۶۲- گزینهٔ «۲» *(فاطمه منصورخاکی)*

«هَل»: آیا / «تصدّقنَ»: باور می‌کنید (رد سایر گزینه‌ها) / «أنّ الأعاصِیرَ القویّة»: که گردبادهای نیرومند (قوی) (رد گزینهٔ ۴) / «تَسحَبُ»: می‌کشند (رد گزینه‌های ۱ و ۳) / «الأشیاء الثقیلة»: چیزهای (اشیای) سنگین / «من الأرضِ إلَی السّماءِ»: از زمین به آسمان (رد گزینهٔ ۱)

(ترجمه)

۶۳- گزینهٔ «۳» *(احسان کلاته عربی)*

«تتساقَطُ» یک فعل مضارع و به معنای «پی‌درپی می‌ریزد» است. (رد گزینه‌های ۲ و ۴)

ضمیر «ها» در گزینهٔ «۱» ترجمه نشده است. (رد گزینهٔ ۱)

توضیح نکات درسی:

در صورتی که پس از یک اسم معرفه، اسم موصول (الَّذی، الَّتی، الَّذینَ و ...) بیاید، اسم معرفه را می‌توان به شکل نکره (همراه با «ی») ترجمه کرد.

مثال: المُعَلِّم الَّذی دَرَّسَنا ... (معلّمی که به ما درس داد ...)

(ترجمه)

۶۴- گزینهٔ «۴» *(کتاب آبی پیمانه‌ای)*

تشریح گزینه‌های دیگر:

گزینهٔ «۱»: عُملاء: مزدوران / الأعداء: دشمنان / یَدعون: فرامی‌خوانند

گزینهٔ «۲»: دَفْتَرُ الذِّکریاتِ: دفتر خاطرات

گزینهٔ «۳»: تَعلَّموا (یاد بگیرید) / عَلِّموا (یاد بدهید)

(ترجمه)

۶۵- گزینهٔ «۳» *(حمیدرضا قائدامینی - اصفهان)*

«یاد می‌دهد»: یُعَلِّمُ (رد گزینه‌های ۲ و ۴)/ «دشمنی»: العَداوَة (رد گزینه‌های ۱ و ۴)

نکات مهم درسی:

به تفاوت معنایی افعال ثلاثی مجرّد و ثلاثی مزید در باب‌های مختلف بسیار دقّت کنید: «عَلِمَ: دانست»، «عَلَّمَ: یاد داد»، «تَعَلَّمَ: یاد گرفت»

(ترجمه)

https://konkur.info

۶۶- گزینهٔ «۱» *(کتاب آبی پیمانه‌ای)*

ترجمهٔ عبارت صورت سؤال: مَثَل مؤمن مانند مَثَل عطار است، اگر با او همنشینی کنی به تو سود می‌رساند؛ با بیت گزینهٔ «۱» متناسب است.

ترجمهٔ عبارت گزینهٔ «۴»: همانا همراه با سختی آسانی است.

(مفهوم)

۶۷- گزینهٔ «۴» *(سیرمحمدعلی مرتضوی)*

تشریح سایر گزینه‌ها:

گزینهٔ «۱»: «التّعایُش» مصدر باب تفاعُل است و بر وزن «تَفاعُل» می‌آید.

گزینهٔ «۲»: «المُسابَقَة» مصدر باب مُفاعلة است و بر وزن «مُفاعَلَة» صحیح است.

گزینهٔ «۳»: «المؤمِنونَ» جمع مذکّر سالم است و جمع مذکّر سالم همیشه در پایان خود، علامت فتحه می‌گیرد.

(ضبط حرکات)

۶۸- گزینهٔ «۴» *(روح‌الله گلشن)*

«تُعلّمون» بر وزن «تُفَعِّلُ»، فعل مضارع از باب «تفعیل» است، نه تفعّل.

(قواعد فعل)

۶۹- گزینهٔ «۴» *(امیرحسین شکوری)*

صورت سؤال گزینه‌ای را می‌خواهد که در آن، فعل «اخرج» ثلاثی مزید نباشد، در گزینهٔ «۴»، «أخرج» مضارع از صیغهٔ متکلّم وحده و ثلاثی مجرد است. (ترجمه: به مادرم گفتم چه زمانی می‌توانم برای رفتن به ورزشگاه از خانه خارج شوم!)

تشریح سایر گزینه‌ها:

گزینهٔ «۱»: «اَخرَجَ» فعل ماضی از صیغهٔ مفرد مذکّر غائب از باب افعال است. (معلّم آن دانش‌آموز را از کلاس اخراج کرد، زیرا به همکلاسی‌اش احترام نگذاشت!)

گزینهٔ «۲»: «اخرج» در این گزینه فعل مضارع باب افعال از صیغهٔ متکلّم وحده است. (برادر کوچکم مشکلی دارد و می‌خواهم که او را از آن مشکل خارج کنم!)

گزینهٔ «۳»: «اخرج» فعل ماضی باب افعال از صیغهٔ مفرد مذکّر غائب است. (نور علم فرزندان انسان را از تاریکی نادانی خارج کرده است!)

(قواعد فعل)

۷۰- گزینهٔ «۱» *(فاطمه منصورخاکی)*

در گزینهٔ «۱»، «یَستَمِعنَ» فعل مضارع از ریشهٔ «سَمِعَ»، بر وزن «یَفتَعِلُ» و در باب «اِفتعال» است.

(قواعد فعل)

فلسفهٔ یازدهم

۷۱- گزینهٔ «۴» *(سبا جعفرزاده صابری)*

همهٔ افراد گاه فارغ از اشتغالات روزمره به تفکر دربارهٔ امور فلسفی می‌پردازند، اما صرفاً افرادی که اندیشیدن فیلسوفانه را پیگیری می‌کنند به ریشهٔ باورهای خود دست می‌یابند.

بررسی سایر گزینه‌ها:

گزینهٔ «۱»: هر یک از ما باورهایی داریم که گاه مختص خودمان و گاه مشترک با دیگران است و لزوماً منحصر به فرد نیست.

گزینهٔ «۲»: ریشه‌های فکری و باورهای هر انسان علتی برای رفتار و کردار اوست نه برعکس.

گزینهٔ «۳»: اندیشیدن فیلسوفانه تأمل دربارهٔ باورهای مربوط به زندگی است، علاوه بر آن ممکن است امور روزمره هم مهم باشند، اما فلسفی نیستند.

(فلسفهٔ یازدهم، فلسفه و زندگی، صفحهٔ ۲۱)

۷۲- گزینهٔ «۴» *(کتاب آبی پیمانه‌ای)*

تشریح سایر گزینه‌ها:

گزینهٔ «۱»: مسائل بنیادی زندگی را درمی‌یابند.

گزینهٔ «۲»: به طور کلی کشف حقیقت با منطق صورت نمی‌گیرد؛ بلکه منطق صورت و شکل اندیشه را بیان می‌کند.

گزینهٔ «۳»: با کمک منطق می‌توان به فهم درستی از حقایق عالم هستی و مسائل بنیادی زندگی رسید.

(فلسفهٔ یازدهم، فلسفه و زندگی، صفحه‌های ۲۲ و ۲۳)

۷۳- گزینهٔ «۴» *(فیروز نژادنجف - تبریز)*

فیلسوف واقعی هیچ سخنی را بدون دلیل نمی‌پذیرد و عقیده‌اش را بر پایهٔ خیالات، تبلیغات و تعصّب بنا نمی‌کند. او دربارهٔ استدلال‌ها می‌اندیشد و اگر به درستی‌شان پی‌ببرد، آن‌ها را می‌پذیرد. عموم مردم در مسائل بنیادین فلسفی می‌اندیشند و نظر می‌دهند؛ دربارهٔ خدا، آزادی، اختیار، خوشبختی و رنج. فرق فیلسوف با مردمان دیگر این است که اولاً فیلسوف دربارهٔ همین مسائل به نحو جدّی فکر می‌کند؛ ثانیاً با روش درست وارد این قبیل مسائل می‌شود و پاسخ می‌دهد. او تابع برهان و استدلال است؛ نه تابع افراد و اشخاص.

(فلسفهٔ یازدهم، فلسفه و زندگی، صفحهٔ ۲۳)

۷۴- گزینهٔ «۲» *(علیرضا نصیری)*

افلاطون در تمثیل غار بر آن است که بگوید شناخت حسی و ظاهری از دنیایِ خارج به مثابه شناخت آن کسی‌ست که به سایه‌ها خو کرده بود و از حقیقت جهان غافل بود. از نظر افلاطون تا زمانی که از بند اسارت این حواس ظاهری عبور نکنیم، ممکن نیست که به شناخت حقیقت نائل شویم. (رد گزینهٔ ۴)

https://konkur.info

شناخت حقیقی از نظر افلاطون شناخت ایده‌ها یا مُثُل است که با کوششی عقلانی میسر می‌شود؛ بنابراین افلاطون معتقد نیست که هیچ راه شناختی برای حقیقت وجود ندارد (رد گزینهٔ ۱) اما ممکن است که تا کنون همهٔ آنچه شناخته‌ایم همچون سایه‌ای از حقیقت بوده باشد و نه معرفت واقعی (رد گزینهٔ ۳ و تأیید گزینهٔ ۲).

(فلسفهٔ یازدهم، فلسفه و زندگی، صفحه‌های ۲۴ و ۲۵)

۷۵- گزینهٔ «۴» *(موسی سپاهی - سراوان)*

افراد متفکر و اندیشمند این جوامع، این قبیل افکار را مورد نقد و ارزیابی قرار می‌دهند و اگر با عقل و استدلال منطبق نبود، آن‌ها را نمی‌پذیرند.

در بسیاری از مواقع، افراد یک جامعه افکار و عقایدی را می‌پذیرند که پشتوانه عقلی و منطقی محکم ندارند (رد گزینهٔ ۲) بلکه بر اثر مرور زمان و یا انتقال از نسلی به نسل بعد، به صورت یک عادت درآمده است. (رد گزینهٔ ۳) و اکثر افراد جامعه بدون دلیل آن‌ها را پذیرفته‌اند. (رد گزینهٔ ۱)

(فلسفهٔ یازدهم، فلسفه و زندگی، صفحهٔ ۲۴)

۷۶- گزینهٔ «۲» *(حسین آفوندی راهنماچی)*

این که در جایی تمدنی به وجود می‌آید نشان‌دهندهٔ آن است که مردمانی دربارهٔ مسائل اساسی انسان تفکر کرده‌اند و سخن گفته‌اند.

بررسی سایر گزینه‌ها:

گزینهٔ «۱»: فلسفه نه آغاز زمانی دارد نه می‌توان گفت که برای اولین‌بار در کدام سرزمین پدید آمده است.

گزینهٔ «۳»: تمدن چین و هند و بین‌النهرین و مصر قبل از تمدن یونان شکل گرفته‌اند. مهد تفکر فلسفی صرفاً یونان بود و در سایر تمدن‌ها نیز کم و بیش حکمت و فلسفه رایج بود.

گزینهٔ «۴»: اوپانیشادها شامل متون متعدد هندو و گاتاها شامل سروده‌های زرتشت می‌باشد.

(فلسفهٔ یازدهم، آغاز تاریخی فلسفه، صفحهٔ ۲۹)

۷۷- گزینهٔ «۱» *(علیرضا نصیری)*

دلیل این که مورخین تاریخ فلسفه تالس را نخستین اندیشمند فلسفی یونان باستان می‌شناسند، این است که وی اولین شخصی است که اندیشه‌های فلسفی مشخص داشته‌است هر چند که هیچ اثر مکتوبی از او باقی نمانده و برای آشنایی با افکار و عقاید او باید به آثار و سخنان اندیشمندان بعدی همچون ارسطو رجوع کنیم. (تأیید گزینهٔ ۱ و رد گزینهٔ ۲) البته این موضوع بدین معنا نیست که تالس نخستین کسی است که به موضوعات فلسفی اعم از فلسفهٔ طبیعی یا الهی توجه نشان داده؛ قبل از تالس نیز کسانی بوده‌اند که به این موضوعات توجه داشته‌اند. شاعران یونان باستان همچون هومر و هزیود از این دسته افراد هستند که البته نگاه آن‌ها به جهان حماسی و اسطوره‌ایست و به همین خاطر نمی‌توان آن‌ها را فیلسوف دانست و تفاوت آنان با تالس که به نوعی نخستین فیلسوف یونان باستان محسوب می‌شود، در همین تقابل نگرش اسطوره‌ای آنان در مقابل نگرش عقلانی تالس است. (رد گزینه‌های ۳ و ۴)

(فلسفهٔ یازدهم، آغاز تاریخی فلسفه، صفحهٔ ۳۱)

۷۸- گزینهٔ «۴» *(فرهاد قاسمی‌نژاد)*

از نظر هراکلیتوس هیچ چیز ثابتی در این جهان وجود ندارد و هستی و وجود در حال حرکت و شدن است.

(فلسفهٔ یازدهم، آغاز تاریخی فلسفه، صفحه‌های ۳۱ و ۳۲)

۷۹- گزینهٔ «۳» *(احمد منصوری)*

وی معتقد است که جهان هستی ثابت است نه در حال شدن و حرکت از خداوند نیز نمی‌تواند جهان را حقیقتاً تغییر دهد یا عوض کند.

(فلسفهٔ یازدهم، آغاز تاریخی فلسفه، صفحه‌های ۳۲ و ۳۳)

۸۰- گزینهٔ «۴» *(سبا جعفرزاده صابری)*

آتن به مرکز نظریات گوناگون و اختلافات فکری تبدیل شد. آراء و نظریات گوناگون و غالباً متضادی که این اندیشمندان عرضه داشتند، سبب شد تا نوعی تشویش و نگرانی بر مردم آن روزگار غالب شود و بذر بی‌اعتمادی نسبت به دانش و اندیشه در ذهن ایشان پراکنده گردد. این آشفتگی فکری به ظهور دانشمندانی منجر گردید که منادی بی‌اعتباری علم و اندیشه شدند این گروه خود را «سوفیست»، یعنی دانشمند می‌خواندند.

(فلسفهٔ یازدهم، آغاز تاریخی فلسفه، صفحهٔ ۳۴)

https://konkur.info

اقتصاد

۸۱-

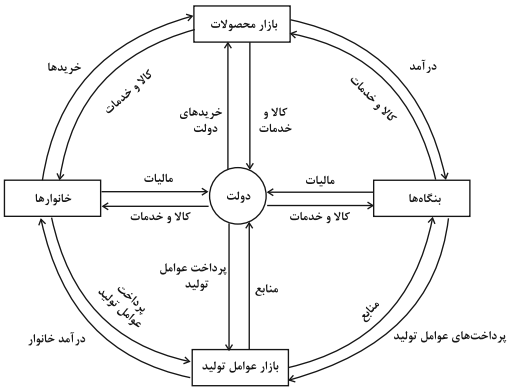

گزینهٔ «۳» *(کتاب آبی پیمانه‌ای)*

(اقتصاد، نقش دولت در اقتصاد چیست؟، صفحهٔ ۵۹)

۸۲- گزینهٔ «۴» *(آفرین ساجدی)*

الف) کالای پست کالایی است که با کاهش درآمد، تقاضا برای آن «زیاد» می‌شود و با افزایش درآمد میزان مصرف آن کالا «کاهش» می‌یابد.

ب) کالاهای مکمل کالاهایی هستند که به صورت تکمیلی و با هم مصرف می‌شوند. مثل: قند و چای، اتومبیل و بنزین، مسواک و خمیردندان و ... افزایش قیمت یکی از کالاهای مکمل باعث کاهش در میزان تقاضا برای کالاهای دیگر خواهد شد و برعکس.

در نتیجه زمانی که قیمت بنزین افزایش می‌یابد، تقاضا برای اتومبیل در بازار «کاهش» می‌یابد.

ج) کالاهای جانشین کالاهایی هستند که در استفاده یا مصرف جایگزین یکدیگر می‌شوند. در این زمانی که قیمت یک کالا افزایش می‌یابد، تقاضا برای آن کاهش و تقاضا برای کالای جانشین افزایش می‌یابد. برعکس زمانی که قیمت یک کالا کاهش می‌یابد، تقاضا برای آن افزایش و تقاضا برای کالای جانشین کاهش می‌یابد. کالاهای جانشین مانند: گوشت سفید و قرمز در نتیجه افزایش قیمت گوشت سفید باعث «افزایش» در میزان تقاضا برای گوشت قرمز خواهد شد.

د) کالاهایی که مُد می‌شوند، حتی بدون تغییر قیمت، مقدار تقاضای آن‌ها زیادتر می‌شود.

(اقتصاد، بازار چیست و چگونه عمل می‌کند؟، صفحهٔ ۴۹)

۸۳- گزینهٔ «۳» *(سارا شریفی)*

الف)

کیلو ۶ = مقدار تقاضای تعادلی

کیلو ۰ = میزان تقاضا در قیمت ۷۰۰ تومان

کیلو ۶ = ۰ − ۶ = میزان تقاضا در قیمت ۷۰۰ تومان − مقدار تقاضای تعادلی

ب) در سطح قیمت بالاتر از قیمت تعادلی در بازار مازاد عرضه (کمبود تقاضا) داریم، یعنی در سطح قیمت ۶۰۰ تومان، معادل ۴ کیلو مازاد عرضه (کیلو ۴ = ۴ − ۸) داریم.

در سطح قیمت پایین‌تر از قیمت تعادلی در بازار مازاد تقاضا (کمبود عرضه) داریم، یعنی در سطح قیمت ۳۰۰ تومان، معادل ۱۰ کیلو کمبود عرضه (کیلو ۱۰ = ۰ − ۱۰) داریم.

ج) در سطح قیمت ۵۰۰ تومان و مقدار ۶ کیلو (قیمت و مقدار تعادلی) تولیدکننده بیشترین دریافتی را دارد.

۵۰۰×۶ = ۳۰۰۰ تومان

د) در بازار هنگامی «کمبود عرضه (مازاد تقاضا)» اتفاق می‌افتد که قیمت از سطح قیمت تعادلی پایین‌تر باشد. در نتیجه، گروهی از مصرف‌کنندگان موفق به خرید کالای مورد نیاز خود نخواهند شد. این گروه برای خرید کالا حاضرند مبلغ بالاتری بپردازند و این امر سبب افزایش قیمت کالا می‌شود.

افزایش قیمت باعث می‌شود از یک سو، تولیدکنندگان به تولید رغبت بیشتری نشان دهند و از سوی دیگر، مصرف‌کنندگان از مصرف خود بکاهند. این افزایش قیمت تا سطحی ادامه می‌یابد که در آن، فاصلهٔ بین عرضه و تقاضا از بین برود و تعادل در بازار برقرار شود. بنابراین در سطح قیمت ۴۰۰ تومان، ۱۰۰ تومان افزایش قیمت موجب برقراری تعادل در بازار می‌شود.

(اقتصاد، بازار چیست و چگونه عمل می‌کند؟، صفحه‌های ۴۸ تا ۵۱)

۸۴- گزینهٔ «۲» *(مهدی کاردان)*

در سطح قیمت ۲۰۰ ریال که به ازای آن مقدار عرضه و تقاضا با هم برابرند، بازار به تعادل می‌رسد و در آن کمبود یا مازاد مشاهده نمی‌شود. بنابراین در ردیف ۴ برابری میان عرضه و تقاضا را داریم که به آن «قیمت و مقدار تعادلی» می‌گویند. در سطح قیمت‌های بالاتر از ۲۰۰ ریال (ردیف‌های ردیف‌های ۵، ۶ و ۷) در بازار با «مازاد عرضه» روبه‌رو می‌شویم.

در سطح قیمت‌های پایین‌تر از ۲۰۰ ریال (ردیف‌های ۱، ۲ و ۳) در بازار با «کمبود عرضه» روبه‌رو می‌شویم.

(اقتصاد، بازار چیست و چگونه عمل می‌کند؟، صفحه‌های ۴۸ تا ۵۱)

۸۵- گزینهٔ «۲» *(نسرین جعفری)*

بررسی عبارات صورت سؤال:

الف) نادرست است.

سازمان آتش‌نشانی، نیروگاه برق: ارائه کالا و خدمات عمومی

سازمان استاندارد: بهبود عملکرد بازار

https://konkur.info

ب) نادرست است؛ در این نوع مالیات، مالیات پرداخت شدهٔ تولیدکنندگان قبلی از مالیات بر فروش بعدی کسر می‌شود؛ به عبارت دیگر کالا و خدمات واسطه‌ای از پرداخت مالیات معاف می‌شوند.

پ) صحیح است.

ت) صحیح است.

مالیات بر ارزش‌افزوده $\times \frac{۱}{۵}$ = مالیات بر مصرف

مالیات بر ارزش‌افزوده $\times \frac{۱}{۵}$ = ۱۲ ⇒

میلیون تومان ۶۰ = ۵×۱۲ = مالیات بر ارزش‌افزوده ⇒

= مالیات غیر مستقیم

عوارض گمرکی و خدماتی + مالیات بر ارزش‌افزوده + مالیات بر مصرف

عوارض گمرکی و خدماتی + ۶۰ + ۱۲ = ۱۲۰ ⇒

میلیون تومان ۴۸ = ۷۲ − ۱۲۰ = عوارض گمرکی و خدماتی ⇒

(اقتصاد، نقش دولت در اقتصاد چیست؟، صفحه‌های ۵۷ تا ۶۳)

۸۶- گزینهٔ «۱» *(مهدی ضیائی)*

الف) در کشورهایی که سازوکار مالیات بر ارزش افزوده برقرار است، کسب وکارها، منبع مالیات را از فروش خودشان جمع آوری کرده و آن را از طریق خرید از دیگر کسب وکارها، پرداخت می‌کنند.

ب) حقوق و عوارض گمرکی، تابع سیاست‌های کلان بازرگانی و شرایط اقتصادی کشورها هستند و به جز اینکه یکی از راه‌های درآمدزایی دولت‌ها هستند، معمولاً برای حمایت از صنایع داخلی نیز به کار گرفته می‌شوند.

ج) مالیات بر درآمد اشخاص مهم‌ترین نوع مالیات است.

د) مالیات بر ارزش افزوده با ایجاد شفافیت، فرار مالیاتی را کاهش می‌دهد و از مالیات ستانی مضاعف جلوگیری می‌کند، چرا که مالیات پرداخت‌شدهٔ تولیدکنندگان قبلی از مالیات بر فروش بعدی کسر می‌شود؛ به عبارت دیگر کالا و خدمات واسطه‌ای از پرداخت مالیات معاف می‌شوند.

هـ) اساس و مبنای مالیات بر دارایی، ثروت مؤدی است.

(اقتصاد، نقش دولت در اقتصاد چیست؟، صفحه‌های ۶۱ تا ۶۳)

۸۷- گزینهٔ «۳» *(سارا شریفی)*

الف)

= قیمت کالا با احتساب مالیات بر ارزش‌افزوده در مرحلهٔ اول

(نرخ مالیات بر ارزش‌افزوده × قیمت کالا در مرحلهٔ اول) + قیمت کالا در مرحلهٔ اول

$= ۱۵۰۰ + (۱۵۰۰ \times \frac{۵}{۱۰۰}) = ۱۵۰۰ + ۷۵ = ۱۵۷۵$ تومان

ب) برای محاسبهٔ مالیات بر ارزش‌افزودهٔ خالص جمع‌آوری شده توسط فروشنده در هر مرحله، نخست باید میزان مالیات بر ارزش‌افزودهٔ جمع‌آوری شده توسط فروشنده در آن مرحله و مرحلهٔ قبل را محاسبه و سپس این دو مقدار را از هم کم کنیم، در نتیجه خواهیم داشت:

= مالیات بر ارزش‌افزودهٔ جمع‌آوری شده توسط فروشنده در مرحلهٔ اول

مالیات بر ارزش‌افزوده × قیمت کالا در مرحلهٔ اول

$= ۱۵۰۰ \times \frac{۵}{۱۰۰} = ۷۵$ تومان

مالیات بر ارزش‌افزودهٔ جمع‌آوری شده توسط فروشنده در مرحلهٔ دوم

مالیات بر ارزش‌افزوده × قیمت کالا در مرحلهٔ دوم =

$= ۲۲۰۰ \times \frac{۵}{۱۰۰} = ۱۱۰$ تومان

= مالیات بر ارزش‌افزودهٔ خالص جمع‌آوری شده توسط فروشنده در مرحلهٔ دوم

− مالیات بر ارزش‌افزودهٔ جمع‌آوری شده توسط فروشنده در مرحلهٔ دوم

مالیات بر ارزش‌افزودهٔ جمع‌آوری شده توسط فروشنده در مرحلهٔ اول

$= ۱۱۰ - ۷۵ = ۳۵$ تومان

ج)

= مجموع مالیات بر ارزش افزودهٔ جمع‌آوری شده در تمام مراحل تولید

مالیات بر ارزش افزودهٔ جمع‌آوری شده توسط فروشنده در مرحلهٔ آخر

$= ۳۵۰۰ \times \frac{۵}{۱۰۰} = ۱۷۵$ تومان

(اقتصاد، نقش دولت در اقتصاد چیست؟، صفحهٔ ۶۳)

۸۸- گزینهٔ «۴» *(سارا شریفی)*

هزینهٔ فرصت تولید آناناس در کشور **A** (۱۰ موز)، از هزینهٔ فرصت تولید آناناس در کشور **B** (۱۲ موز) کمتر است، از طرفی کشور **B** (براساس مقادیر یکسانی از منابع تولید) نمی‌تواند به زیادی کشور **A**، آناناس تولید کند. در نتیجه کشور **A** در تولید آناناس در مقایسه با کشور **B**، مزیت نسبی دارد.

از طرفی کشور **A** می‌تواند ۳ تن موز تولید کند و کشور **B**، ۵ تن. در نتیجه کشور **B** در تولید موز مزیت مطلق دارد.

(اقتصاد، تجارت بین‌الملل، صفحه‌های ۷۰ و ۷۱)

۸۹- گزینهٔ «۲» *(سارا شریفی)*

الف)

مالیات بر مصرف (مالیات بر شکر) $\times \frac{۱}{۸}$ = مالیات بر درآمد

$= \frac{۱}{۸} \times ۱۲۰ = ۱۵$ میلیون تومان

مالیات بر درآمد + مالیات بر دارایی = مالیات مستقیم

۷۰ + ۱۵ = ۸۵ میلیون تومان = مالیات مستقیم

https://konkur.info

عوارض گمرکی و خدماتی (عوارض خودرو) = مالیات غیرمستقیم

مالیات بر ارزش افزوده + مالیات بر مصرف (مالیات بر شکر) +

میلیون تومان ۱۷۶=۲۴+۱۲۰+۳۲ = مالیات غیرمستقیم

ب)

مهم‌ترین نوع مالیات: مالیات بر درآمد = ۱۵ میلیون تومان

میلیون تومان ۱۵=۱۲۰×$\frac{۱}{۸}$ = مالیات بر درآمد

ج)

میلیون تومان ۱۴=۷۰×$\frac{۱}{۵}$ = مالیات بر ارث

مهم‌ترین نوع مالیات بر دارایی = مالیات بر ارث = ۱۴ میلیون تومان

(اقتصاد، نقش دولت در اقتصاد چیست؟، صفحه‌های ۶۱ تا ۶۳)

۹۰- گزینهٔ «۴» *(سارا شریفی)*

بررسی عبارات صورت سؤال:

الف) نادرست است؛ انگلستان در سال ۱۷۰۱ میلادی، قانونی را در مجلس خود تصویب کرد که براساس آن واردات هر نوع پوشاک با ابریشم ایرانی یا هندی یا چینی به کشور را ممنوع اعلام می‌کرد. این قانون در حمایت از صنعت منسوجات داخلی انگلستان صورت گرفته بود.

ب) نادرست است؛ در دورهٔ بین دو جنگ جهانی، کارگران و تولیدکنندگان، کنگرهٔ آمریکا را متقاعد کردند که تعرفه‌های گمرکی را تا **۵۲**٪ افزایش دهد.

پ) صحیح است.

ت) نادرست است؛ کنفرانس پولی و مالی سازمان ملل (برتن وودز) در سال ۱۹۴۴ تشکیل شد و نتیجهٔ آن تشکیل «بانک جهانی توسعه» و «صندوق بین‌المللی پول» بود.

ث) صحیح است.

ج) صحیح است.

چ) نادرست است؛ نظام مارکسیسم نیز همانند نظام سوسیالیستی بر مالکیت اشتراکی تأکید دارد.

ح) نادرست است؛ طرفداران نظام مارکسیسم معتقدند کارگران تنها طبقه‌ای هستند که حق دارند سازوکارهای حاکم بر میدان بازی اقتصاد را به اختیار و آگاهی خودشان، تعیین کنند.

خ) صحیح است.

(اقتصاد، تجارت بین‌الملل، صفحه‌های ۷۳، ۷۹ و ۸۰)

ریاضی و آمار (۳)

۹۱- گزینهٔ «۱» *(محمد حمیری)*

طبق اصل متمم ابتدا تعداد عددهای ۴ رقمی که هیچ کدام از ارقامشان عدد اول نیست را پیدا می‌کنیم و از تعداد کل اعداد ۴ رقمی کم می‌کنیم:

تعداد کل اعداد ۴ رقمی : $\underset{\text{غیرصفر}}{\underline{۹}} \times \underbrace{\underline{۱۰}\times\underline{۱۰}\times\underline{۱۰}}_{\{۰\text{یا}۱\text{یا}...\text{یا}۹\}} = ۹۰۰۰$

تعداد ۴ رقمی‌های فاقد رقم اول : $\underset{\{۱\text{یا}۴\text{یا}۶\text{یا}۸\text{یا}۹\}}{\underline{۵}} \times \underbrace{\underline{۶}\times\underline{۶}\times\underline{۶}}_{\{۰\text{یا}۱\text{یا}۴\text{یا}۶\text{یا}۸\text{یا}۹\}} = ۱۰۸۰$

$\Rightarrow ۹۰۰۰-۱۰۸۰=۷۹۲۰$

(ریاضی و آمار (۳)، آمار و احتمال، صفحه‌های ۲ تا ۸)

۹۲- گزینهٔ «۴» *(محمدعلی جلالی)*

عبارت صورت سؤال را با فاکتورگیری ساده می‌کنیم.

$$\frac{۱۰}{۱۰!+۹!+۸!}=\frac{۱۰}{۸!(۹\times۱۰+۹+۱)}=\frac{۱۰}{۸!(۹\times۱۰+۱۰)}$$

$$=\frac{۱۰}{۸!\times۱۰\times(۹+۱)}=\frac{۱}{۸!\times۱۰}$$

حال گزینه‌ها را بررسی می‌کنیم:

گزینهٔ «۱»: $\frac{۱}{۱۰!}-\frac{۱}{۱۱!}=\frac{۱۱-۱}{۱۱!}=\frac{۱۰}{۱۱!}=\frac{۱}{۱۱\times۹!}\neq\frac{۱}{۸!\times۱۰}$

گزینهٔ «۲»: برابر با $\frac{-۱}{۱۱\times۹!}$ است. پس این گزینه هم پاسخ سؤال نیست.

گزینهٔ «۳»: $\frac{۱}{۱۰!}-\frac{۱}{۹!}=\frac{۱-۱۰}{۱۰!}=\frac{-۹}{۱۰!}$

$$=\frac{-۹}{۱۰\times۹\times۸!}=\frac{-۱}{۱۰\times۸!}\neq\frac{۱}{۱۰\times۸!}$$

گزینهٔ «۴»: $\frac{۱}{۹!}-\frac{۱}{۱۰!}=\frac{۱۰-۱}{۱۰!}=\frac{۹}{۱۰\times۹\times۸!}=\frac{۱}{۸!\times۱۰}$

(ریاضی و آمار (۳)، آمار و احتمال، صفحهٔ ۵)

۹۳- گزینهٔ «۲» *(امیر زراندوز)*

$$P(n-۱,n-۲)=\frac{(n-۱)!}{(n-۱-n+۲)!}=\frac{(n-۱)!}{۱!}=(n-۱)!$$

$$P(n,n)=\frac{n!}{(n-n)!}=\frac{n!}{۰!}=\frac{n!}{۱}=n!$$

$$\xrightarrow[\text{معادله}]{\text{جاگذاری در}} ۲۴(n-۱)!=۶n!\Rightarrow ۲۴(n-۱)!=۶n(n-۱)!$$

$$\Rightarrow ۶n=۲۴\Rightarrow n=۴$$

$$\Rightarrow (n+۱)!=۵!=۱۲۰$$

(ریاضی و آمار (۳)، آمار و احتمال، صفحه‌های ۵ تا ۸)

https://konkur.info

۹۴- گزینهٔ «۴» *(علیرضا عبدی)*

با توجه به اصل جمع داریم:

الف) رقم ۲ در یکان باشد: $\frac{۲}{\{۱,۳\}}\times\frac{۳}{}\times\frac{۱}{\{۲\}}=۶$

ب) رقم ۲ در یکان نباشد: $\frac{۳}{\{۱,۲,۳\}}\times\frac{۳}{}\times\frac{۲}{\{۰,۴\}}=۱۸$

طبق اصل جمع $=۱۸+۶=۲۴$

(ریاضی و آمار (۳)، آمار و احتمال، صفحه‌های ۲ تا ۶)

۹۵- گزینهٔ «۳» *(محمدابراهیم توزنده‌جانی)*

زمانی که **c** و **d**، حداقل یک‌بار به‌کار رفته باشند، حرف سوم می‌تواند **a** یا **b** یا **e** باشد، پس تعداد حالات، در هر کدام از این موارد را به‌دست می‌آوریم و با هم جمع می‌کنیم.

$$\begin{cases} c,d,a \to ۳!=۶ \\ c,d,b \to ۳!=۶ \\ c,d,e \to ۳!=۶ \end{cases}$$

طبق اصل جمع تعداد کل حالات برابر: $۶+۶+۶=۱۸$

(ریاضی و آمار (۳)، آمار و احتمال، صفحه‌های ۲ تا ۱۱)

۹۶- گزینهٔ «۲» *(محمد بحیرایی)*

$n(S)=۲\times۲\times۲\times۲=۱۶$

$n(A)=۲\times۱\times۱\times۱=۲$

$\Rightarrow P(A)=\frac{۲}{۱۶}=\frac{۱}{۸}$

(ریاضی و آمار (۳)، آمار و احتمال، صفحه‌های ۱۴ تا ۲۱)

۹۷- گزینهٔ «۳» *(ابوالفضل بهاری)*

فضای نمونه رفتن از **A** به **E**:

$$n(S)=\underbrace{(۳\times۲\times۳)}_{ABDE}+\underbrace{(۲\times۲)}_{ACE}$$

$\Rightarrow n(S)=۲۲$

پیشامد **A**: رفتن از **A** به **E** با عبوراز شهر **B**:

$$n(A)=\underbrace{(۳\times۲\times۳)}_{ABDE}=۱۸$$

$$P(A)=\frac{n(A)}{n(S)}=\frac{۱۸}{۲۲}=\frac{۹}{۱۱}$$

(ریاضی و آمار (۳)، آمار و احتمال، صفحه‌های ۱۴ تا ۲۱)

۹۸- گزینهٔ «۲» *(سعید عزیزخانی)*

با توجه به صورت مسئله تعداد اعضای فضای نمونه تعداد تمامی حالت‌های انتخاب ۳ مهره از بین ۱۲ مهرهٔ موجود است بنابراین:

$$n(S)=\binom{۱۲}{۳}=\frac{۱۲!}{۳!(۱۲-۳)!}=\frac{۱۲\times۱۱\times۱۰\times۹!}{۶\times۹!}=۲۲۰$$

برای شمردن تعداد اعضای پیشامد **A** (حالت مطلوب خواسته شده در صورت سؤال) سه حالت داریم:

(۲ مهرهٔ آبی و یک مهرهٔ غیرآبی) یا (۲ مهرهٔ قرمز و یک مهرهٔ غیرقرمز) یا (۲ مهرهٔ سبز و یک مهره غیرسبز)

$$n(A)=\binom{۳}{۲}\times\binom{۹}{۱}+\binom{۴}{۲}\times\binom{۸}{۱}+\binom{۵}{۲}\times\binom{۷}{۱}=$$

$$(۳\times۹)+(۶\times۸)+(۱۰\times۷)=۱۴۵$$

در نهایت داریم:

$$P(A)=\frac{n(A)}{n(S)}=\frac{۱۴۵}{۲۲۰}=\frac{۲۹}{۴۴}$$

(ریاضی و آمار (۳)، آمار و احتمال، صفحه‌های ۱۴ تا ۲۱)

۹۹- گزینهٔ «۳» *(علی قهرمان‌زاده)*

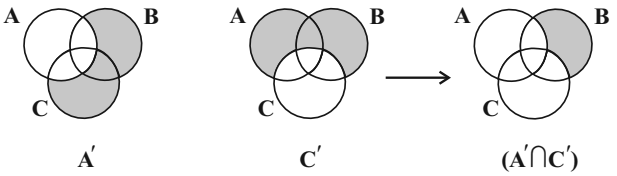

(ریاضی و آمار (۳)، آمار و احتمال، صفحه‌های ۱۲ تا ۱۶)

۱۰۰- گزینهٔ «۱» *(علی قهرمان‌زاده)*

در جعبه ۶ مهرهٔ سبز و **n** مهرهٔ زرد داریم. تعداد حالاتی که دو مهره خارج می‌شود $\binom{n+۶}{۲}$ است، پس:

$$\binom{n+۶}{۲}=۴۵\Rightarrow\frac{(n+۶)(n+۵)}{۲}=۴۵\Rightarrow(n+۶)(n+۵)=۹۰$$

$$(n+۶)(n+۵)=۱۰\times۹\Rightarrow\begin{cases} n+۶=۱۰\Rightarrow n=۴ \\ n+۵=۹\Rightarrow n=۴ \end{cases}\Big\}\, n=۴$$

۴ مهره زرد داریم.

$=\binom{۴}{۲}+\binom{۶}{۲}=$ هر دو سبز یا هر دو زرد $=$ هر دو هم‌رنگ باشند

$۶+۱۵=۲۱$

$n(A)=۲۱$

$n(S)=۴۵$

$P(A)=\frac{۲۱}{۴۵}=\frac{۷}{۱۵}$

(ریاضی و آمار (۳)، آمار و احتمال، صفحه‌های ۱۴ تا ۲۱)

https://konkur.info

علوم و فنون ادبی (۳)

۱۰۱- گزینهٔ «۴» *(سیدعلیرضا علویان)*

«شمس و طغرا» از رمان‌های اولیهٔ فارسی است که نوشتهٔ محمدباقر میرزاخسروی است. همچنین میرزا آقا تبریزی اولین کسی بود که در ایران به نوشتن نمایشنامه پرداخت.

(علوم و فنون ادبی (۳)، تاریخ ادبیات، صفحهٔ ۱۹)

۱۰۲- گزینهٔ «۳» *(مجتبی فرهادی)*

موارد «الف» و «ب» هر دو صحیح است.

بررسی سایر موارد:

«ج»: میرزا محمدصادق امیری فراهانی از جانب «مظفرالدین‌شاه» به ادیب‌الممالک ملقب شد.

«د»: جایگاه خانوادگی و تفکرات شخصی او (ایرج میرزا) مانع از آن می‌شود که در ردیف شاعران آزادی‌خواه مشروطه قرار گیرد.

(علوم و فنون ادبی (۳)، تاریخ ادبیات و سبک‌شناسی، صفحه‌های ۱۶ و ۱۷)

۱۰۳- گزینهٔ «۴» *(یاسین مهریان)*

مجلهٔ «بهار» نشریه‌ای «ادبی» بود که توسط میرزا یوسف‌خان منتشر می‌شد. مطالب سایر گزینه‌ها کاملاً درست است.

(علوم و فنون ادبی (۳)، تاریخ ادبیات، صفحه‌های ۱۸ و ۱۹)

۱۰۴- گزینهٔ «۱» *(هومن نمازی)*

تنها عبارت «ت» نادرست است. سروش اصفهانی از شاعران قصیده‌سرای دورهٔ بازگشت است.

(علوم و فنون ادبی (۳)، تاریخ ادبیات و سبک‌شناسی، صفحه‌های ۱۳ و ۱۴)

۱۰۵- گزینهٔ «۳» *(عزیز الیاسی‌پور)*

جنگ‌های بی‌فرجام ایران و روسیه در بیداری جامعه در این دوره تأثیر داشته است، نه جنگ‌های ایران و عثمانی.

(علوم و فنون ادبی (۳)، تاریخ ادبیات، صفحهٔ ۱۴)

۱۰۶- گزینهٔ «۳» *(فرهاد فروزان‌کیا)*

این بیت سرودهٔ صبای کاشانی است که پرچم‌دار بازگشت ادبی و شاخص‌ترین شاعر این دوره است.

بررسی سایر گزینه‌ها:

گزینهٔ «۱»: نشاط اصفهانی دارای قصاید بلندی است، اما از نظر غزل‌سرایی در بین هم‌روزگاران خود تا حدودی کم‌نظیر است.

گزینهٔ «۲»: این بیت سرآغاز یکی از سروده‌های نشاط اصفهانی است.

گزینهٔ «۴»: صبای کاشانی در سرودن قصیده، غزل و مثنوی دست داشت.

(علوم و فنون ادبی (۳)، تاریخ ادبیات و سبک‌شناسی، صفحه‌های ۱۳ و ۱۴)

۱۰۷- گزینهٔ «۳» *(یاسین مهریان)*

«منشآت» اثری است از قائم‌مقام فراهانی و «تاریخ مختصر احزاب سیاسی ایران» از ملک‌الشعرای بهار می‌باشد.

(علوم و فنون ادبی (۳)، تاریخ ادبیات، صفحه‌های ۱۳، ۱۶ و ۱۸ تا ۲۱)

۱۰۸- گزینهٔ «۴» *(یاسین مهریان)*

مفهوم مشترک ابیات مرتبط: با کنارگذاشتنِ خود و تسلیم در برابر رضای او، می‌توان به بالاترین درجات رسید.

مفهوم بیت گزینهٔ «۴»: تاج و تخت (کلاً اموال دنیوی) مردم را فریب می‌دهد و آن‌ها را به تسلیم خود درمی‌آورد.

(علوم و فنون ادبی (۳)، مفهوم، صفحهٔ ۱۴)

۱۰۹- گزینهٔ «۲» *(فرهاد فروزان‌کیا)*

مفهوم کلی بیت صورت سؤال: وصف‌ناپذیری حضرت حق و حیرت عارفانهٔ ناشی از آن است.

الف) شاعر براین باور است که اساساً حضرت جانان از شدت کمال وصف‌ناپذیر است. ضمناً توجه داشته باشید که در این بیت سؤال «چه کسی تو؟» نشانه‌ای از حیرت عارفانه است.

هـ) در این بیت هم دوگانهٔ مفهومی وصف‌ناپذیری حضرت حق و حیرت عارفانهٔ ناشی از آن دیده می‌شود.

تشریح سایر ابیات:

ب) در این بیت شاعر بر این باور است که با امکانِ وصف خدا زمان و توانی برای وصف بشر نمی‌ماند (مقایسهٔ آفتاب درخشان و سها که ستاره‌ای کم‌نور و کوچک است). این بیت ارتباط کمتری با بیت صورت سؤال دارد.

ج) مولوی در این بیت ناتوانی توبه را در مقابل عشق بیان می‌کند، توبه را مانند وصف خلق می‌داند و عشق را همچون وصف خدا باشکوه. یقیناً این بیت هم ارتباط کمتری با صورت سؤال دارد.

د) شاعر در این بیت خدا را وصف‌ناپذیر می‌داند، اما باز هم سخنی از حیرت در این بیت نیست.

توجه داشته باشید که در این بیت، پرسش انکاری داریم: «چه گویم وصف تو؟» یعنی ما قادر به وصف خدا نیستیم.

(علوم و فنون ادبی (۳)، مفهوم، صفحهٔ ۱۰)

۱۱۰- گزینهٔ «۲» *(محمدامین داداش‌فام)*

بیت گزینهٔ «۲» و بیت صورت سؤال هر دو به موضوع وطن‌پرستی اشاره دارند و هر دو بیت به این مسئله اذعان دارند که بدون وطن، زندگی بی‌معنا است.

تشریح گزینه‌های دیگر:

گزینهٔ «۱»: شاعر از دست کسانی که لاف وطن‌دوستی می‌زنند گلایه می‌کند.

گزینهٔ «۳»: این بیت عاشقانه است و ربطی به «وطن‌دوستی»، آن‌طور که در شعر دورهٔ بیداری مطرح می‌شد، ندارد.

گزینهٔ «۴»: این بیت در انتقاد به دخالت‌های فراوان بیگانگان در امور داخلی کشور سروده شده‌است.

(علوم و فنون ادبی (۳)، مفهوم، صفحهٔ ۱۸)

https://konkur.info

عربی، زبان قرآن (۳)

۱۱۱- گزینهٔ «۱» *(روح‌الله گلشن)*

«قد خُلقتم»: (فعل ماضی نقلی مجهول) آفریده شده‌اید / «جرم صغیر»: (ترکیب وصفی) جسمی کوچک (رد گزینه‌های ۲ و ۴)/ «قد اِنطَوَی»: به هم پیچیده شده است (رد گزینه‌های ۳ و ۴) / «شیء»: (مفرد) چیزی (رد گزینهٔ ۳) / «تتصوّرون»: تصوّر می‌کنید (رد گزینهٔ ۴)

(ترجمه)

۱۱۲- گزینهٔ «۲» *(رضا معصومی)*

«کأنّ»: گویی، مثل این که (رد گزینه‌های ۱ و ۴)/ «إرضاء جمیع النّاس»: راضی کردن تمام مردم/ «غایةٌ»: هدفی است (رد گزینهٔ ۳)/ «لا تُدرَک»: (فعل مجهول) به دست آورده نمی‌شود (رد گزینه‌های ۳ و ۴)

(ترجمه)

۱۱۳- گزینهٔ «۴» *(احسان کلاته عربی)*

«لیتَ»: کاش، ای کاش (رد گزینه‌های ۲ و ۳) / «عَلمنا» یک فعل ماضی است و نباید به صورت مضارع ترجمه گردد. (رد گزینه‌های ۲ و ۳) / «الناس مَوتی»: مردم مرده هستند (رد گزینهٔ ۱)/ کلمهٔ «همان» نیز در گزینهٔ «۱» اضافی است.

(ترجمه)

۱۱۴- گزینهٔ «۲» *(مرتضی کاظم شیرودی)*

«إنَّ» به معنای «قطعاً» از حروف مشبّهة بالفعل برای تأکید جمله است و ترجمهٔ آن باید در ابتدای جملهٔ فارسی باشد/ «أحقّق»: محقق می‌کنم، فعل مضارع است / «لیتنی أستَطیع»: کاش بتوانم. (لیت + مضارع ← معنای مضارع التزامی می‌دهد.)

تشریح سایر گزینه‌ها:

گزینهٔ «۱»: کأنّ: گویی (ترجمه نشده است.)

گزینهٔ «۳»: قَد لا نَشعُرُ: گاهی احساس نمی‌کنیم («قد + مضارع» به معنای «گاهی، شاید» ترجمه می‌شود.) / «الدّاء»: بیماری

گزینهٔ «۴»: «لا» در «لا تأثیر» نفی جنس است که هرگاه همراه حرف جر «لـ» به کار رود، به معنای «هیچ ..... ندارد» است. ترجمهٔ صحیح: سخن آنان هیچ تأثیری در روند بیماریش ندارد!

(ترجمه)

۱۱۵- گزینهٔ «۲» *(کتاب آبی پیمانه‌ای)*

«آیا گمان می‌کنی»: أ تظنُّ، هَل تزعمُ / «آفریده شده‌ای»: (فعل مجهول) قد خُلقتَ (رد گزینه‌های ۱ و ۳) / «از نقره یا طلا»: من الفضّة أو الذّهب (رد گزینه‌های ۱ و ۴)

(ترجمه)

۱۱۶- گزینهٔ «۳» *(کتاب آبی پیمانه‌ای)*

گزینهٔ «۳» می‌گوید: «ای کسی که از روی نادانی نسبت به اصل و نسب خود فخر می‌فروشی / مردم همه از یک مادر و پدر هستند» که با بیت سؤال مطابقت دارد.

ترجمهٔ سایر گزینه‌ها:

گزینهٔ «۱»: با دهان‌هایشان می‌گویند آنچه را که در دل‌هایشان نیست!

گزینهٔ «۲»: داروی تو در توست در حالی‌که نمی‌بینی/ و درد تو از توست در حالی‌که احساس نمی‌کنی!

گزینهٔ «۴»: ارزش هر انسانی به آن چیزی است که آن را نیکو انجام می‌دهد!

(مفهوم)

۱۱۷- گزینهٔ «۳» *(محمود بادبرین)*

در این سؤال، تعداد عباراتی خواسته شده که در آن‌ها، یک جمله تأکید شده است.

نکات مهم درسی:

حرف مشبّهة بالفعل «إنَّ» اول جمله می‌آید و کل جملهٔ بعد از خود را تأکید می‌کند، ضمناً باید دقت شود که حروف مشبّهه بالفعل بر سر اسم و ضمیر و مصدر می‌آیند، نه فعل.

مورد الف: بعد از حرف «ف» از «إن» استفاده شده و چون بعد از «إن» ضمیر آمده است، پس «إنَّ» می‌باشد.

مورد ب: بعد از «إن»، «تکاتب» (بر وزن: تفاعُل) مصدر است و چون اول جمله آمده، پس «إنَّ» می‌باشد.

مورد ج: بعد از حرف «ف» از «إن» استفاده شده و چون بعد از «إن» اسم آمده است، پس «إنَّ» می‌باشد.

مورد د: بعد از «إن» مصدر آمده است و چون اول جمله هم هست، پس «إنَّ» می‌باشد.

(انواع جملات)

۱۱۸- گزینهٔ «۳» *(اسماعیل علیپور)*

صورت سؤال، گزینه‌ای را می‌خواهد که به وقوعش امیدی نداریم.

ترجمهٔ گزینه‌ها:

گزینهٔ «۱»: شاید بشر، روزی از باکتری نورانی استفاده کند.

گزینهٔ «۲»: زمان گذشت و قلبم می‌گوید قطعاً تو می‌آیی.

گزینهٔ «۳»: کاش مردم با یکدیگر همزیستی مسالمت‌آمیز داشته باشند.

گزینهٔ «۴»: گویا پدرم سه روز دیگر از سفر برخواهد گشت.

(انواع جملات)

۱۱۹- گزینهٔ «۳» *(محمود بادبرین)*

در گزینهٔ «۳»، «لکنّ» حرف مشبهة بالفعل و معادل «امّا » نیست، دقت شود در این گزینه (لـ + کنَّ) به معنای «برای شما» آمده است.

تشریح سایر گزینه‌ها:

گزینهٔ «۱»: «کَأنَّ» و حرف جر «ک» هر دو به معنی «مانند» هستند.

گزینهٔ «۲»: حرف مشبّهة بالفعل «أنَّ» و حرف ناصبهٔ «أن» هر دو به معنای «که» هستند.

گزینهٔ «۴»: «لأنَّ» و «بسبب أنّ» هر دو به معنای «برای اینکه» می‌باشند.

(انواع جملات)

۱۲۰- گزینهٔ «۳» *(مرتضی کاظم شیرودی)*

«شیء»: اسم «لا» نفی جنس/ «أحسَنُ»: خبر «لا» نفی جنس. توجه داشته باشید که خبر «لا» در گزینهٔ «۳» به صورت یک اسم آمده است، و در سایر گزینه‌ها خبر «لا» جار و مجرور است، که به‌ترتیب عبارت‌اند از: در گزینهٔ «۱»، «لَنا»، در گزینهٔ «۲»، «فیه» و در گزینهٔ «۴»، «فیه».

(انواع جملات)

https://konkur.info

فلسفهٔ دوازدهم

۱۲۱- گزینهٔ «۱» *(کتاب آبی پیمانه‌ای)*

وجود وجه مشترک موجودات و ماهیت وجه اختصاصی آن‌هاست. هستی و چیستی در جهان خارج تفکیک‌ناپذیرند.

(فلسفهٔ دوازدهم، هستی و چیستی، صفحه‌های ۳ و ۴)

۱۲۲- گزینهٔ «۲» *(سبا جعفرزاده صابری)*

در قدم دوم اشاره می‌کنیم به اینکه وجود وجه مشترک و ماهیت وجه اختصاصی موجودات است همچنین وجود و ماهیت دو جنبه یا دو مفهوم مختلف از یک مصداق واحد هستند.

(فلسفهٔ دوازدهم، هستی و چیستی، صفحه‌های ۳ و ۴)

۱۲۳- گزینهٔ «۳» *(حسین آفوندی راهنماپی)*

بررسی گزینه‌ها:

گزینهٔ «۱»: دو پا داشتن ویژگی خاص انسان نیست و بر موجودات دیگر هم می‌تواند حمل شود و ضمناً ذاتی انسان هم نیست.

گزینه‌های «۲» و «۴»: حمل وجود بر مفاهیم نیازمند دلیل است.

حمل وجود بر خدا هر چند ضروری است اما نیازمند دلیل و اثبات است.

گزینهٔ «۳»: جسم حساس = حیوان هست و حمل از نوع اولی ذاتی و بدون نیاز به دلیل است.

(فلسفهٔ دوازدهم، هستی و چیستی، صفحهٔ ۵)

۱۲۴- گزینهٔ «۴» *(کتاب آبی پیمانه‌ای)*

توماس آکوئیناس با آشنایی با فلسفهٔ ابن‌سینا جریانی در غرب راه انداخت به نام فلسفهٔ توماسی ـ تومیسم؛ که از طریق گسترش آن، فلاسفهٔ اروپایی فرصتی یافتند که بار دیگر با فلسفهٔ ارسطویی آشنا شوند.

تشریح سایر گزینه‌ها:

گزینهٔ «۱»: توماس آکوئیناس به واسطهٔ ابن‌سینا با فلسفهٔ ارسطو آشنا بود.

گزینهٔ «۲»: ابن‌سینا این بحث را مبنای برهان‌های خداشناسی خود قرار داد.

گزینهٔ «۳»: این نظر ابن‌سینا در باب تمایز وجود و ماهیت مورد توجه فلاسفهٔ مسلمان نیز قرار گرفت.

(فلسفهٔ دوازدهم، هستی و چیستی، صفحه‌های ۶ و ۷)

۱۲۵- گزینهٔ «۳» *(علیرضا تقی‌پور)*

فراموش نکنید که برای تشخیص رابطهٔ موضوع و محمول، به هر دو طرف رابطه نیاز داریم، نه این‌که فقط به موضوع یا فقط به محمول توجه کنیم.

تشریح گزینه‌ها:

گزینهٔ «۱»: رابطهٔ امکانی است؛ زیرا اسب بالدار می‌تواند شاخ داشته باشد یا نداشته باشد.

گزینهٔ «۲»: رابطهٔ امکانی است؛ زیرا انسان می‌تواند مرد نباشد و زن باشد.

گزینهٔ «۳»: در این‌جا محمول، کلمهٔ «ناموجود» است. پس نوع رابطه ضروری است؛ زیرا «مربع سه‌ضلعی» قطعاً «ناموجود» است.

گزینهٔ «۴»: رابطهٔ امتناعی است؛ زیرا اسب نمی‌تواند پرنده باشد، بنابراین پاسخ گزینهٔ «۳» است.

(فلسفهٔ دوازدهم، جهان ممکنات، صفحه‌های ۹ و ۱۰)

۱۲۶- گزینهٔ «۱» *(فیروز نژادنجف - تبریز)*

تشریح گزینه‌ها:

گزینهٔ «۱»: آهن نوعی ماده است (وجوبی) جیوه فلز است (وجوبی)

گزینهٔ «۲»: یکی از انواع مایعات بنزین است (امکانی) آب مایع است (وجوبی)

گزینهٔ «۳»: خاک جسم است (وجوبی) ـ یکی از انواع مثلث متساوی الاضلاع است (امکانی)

گزینهٔ «۴»: این شکل مربع است (امکانی) اسب حیوان است (وجوبی)

(فلسفهٔ دوازدهم، جهان ممکنات، صفحه‌های ۹ و ۱۰)

۱۲۷- گزینهٔ «۲» *(موسی سپاهی ـ سراوان)*

در صورتی که محمول قضیه‌ای ذاتی موضوع خود باشد، بین موضوع و محمول رابطهٔ وجوبی برقرار است که پذیرفتن آن محمول توسط موضوع ضروری و واجب است و موضوع نمی‌تواند از پذیرش آن امتناع کند.

(فلسفهٔ دوازدهم، جهان ممکنات، صفحهٔ ۱۰)

۱۲۸- گزینهٔ «۴» *(علیرضا نصیری)*

اگر حالت یک قضیه (وجوبی، امکانی یا امتناعی) با تغییر فعل آن تغییر نکند، یعنی آن قضیه امکانی بوده‌است. قضایای امکانی، قضایایی هستند که موضوع آن‌ها نه از پذیرش و نه از سلب محمول ابایی ندارد؛ به عبارت دیگر نه حمل و نه سلب محمول از موضوع مستلزم تناقض نیست. (رد گزینه‌های ۲ و ۳) قضیه‌های «مجموع زوایای مثلث دو قائمه است» و «ماده جوهری با ابعاد سه‌گانه است» ضروری و وجوبی هستند. (رد گزینه‌های ۱ و ۳) قضایای «انسان حیوان راه‌روندهٔ روی دو پاست» و «زمین به دور خودش و به دور خورشید می‌چرخد» امکانی هستند.

(فلسفهٔ دوازدهم، جهان ممکنات، صفحه‌های ۸ تا ۱۰)

۱۲۹- گزینهٔ «۲» *(فرهاد قاسمی‌نژاد)*

ابن‌سینا از بحث مغایرت میان وجود و ماهیت استفاده کرد و نظریه رابطهٔ امکانی میان ماهیت اشیاء و وجود را تبیین کرد.

(فلسفهٔ دوازدهم، جهان ممکنات، صفحه‌های ۵ و ۶)

۱۳۰- گزینهٔ «۲» *(کتاب آبی پیمانه‌ای)*

حمل ممکن یعنی موضوع هم می‌تواند این محمول را بپذیرد و هم نپذیرد. محمول از ذاتیات شیء نبوده و حمل آن نیازمند دلیل است. حمل ضروری حملی است که در هر حالتی واجب است و نمی‌توان خلاف آن را تصور کرد.

علت رد گزینهٔ «۳»: در رابطه وجوبی، وجود می‌تواند محمول واقع شود و بخش دوم گزینه، نادرست است.

(فلسفهٔ دوازدهم، جهان ممکنات، صفحه‌های ۹ و ۱۰)

https://konkur.info

ریاضی و آمار (۱)

۱۳۱- گزینهٔ «۱» *(محمد بحیرایی)*

ابتدا مقدار k را به‌دست می‌آوریم:

$$\xrightarrow{x=2}\frac{2}{k-2}-\frac{k}{2}=\frac{2-k}{2}$$

$$\Rightarrow\frac{2}{k-2}=\frac{2-k}{2}+\frac{k}{2}\Rightarrow\frac{2}{k-2}=\frac{2}{2}$$

$$\Rightarrow k-2=2\Rightarrow k=4$$

در معادلهٔ داده شده، داریم:

$$\Rightarrow\frac{x^2}{4-x}-\frac{4}{x}=\frac{x-4}{x}$$

$$\Rightarrow\frac{x^2}{4-x}=\frac{x-4}{x}+\frac{4}{x}\Rightarrow\frac{x^2}{4-x}=1$$

$$\Rightarrow x^2=4-x\Rightarrow x^2+x-4=0$$

حاصل‌ضرب جواب‌ها $=\frac{-4}{1}=-4$

دقت کنید که $\Delta=1+16=17$ و جواب‌های معادلهٔ درجهٔ دوم هر دو قابل قبول‌اند.

(ریاضی و آمار (۱)، معادلهٔ درجهٔ دوم، صفحه‌های ۳۳ تا ۳۸)

۱۳۲- گزینهٔ «۳» *(محمد حمیدی)*

فرض کنیم $\frac{x^2+3}{6x+2}=t$ در این صورت می‌توانیم معادلهٔ داده شده را به فرم زیر بنویسیم:

$$t+2=-\frac{1}{t}\Rightarrow t+2+\frac{1}{t}=0$$

$$\Rightarrow\frac{t^2+2t+1}{t}=0\Rightarrow\frac{(t+1)^2}{t}=0$$

$$(t+1)^2=0\Rightarrow t=-1$$

$$\frac{x^2+3}{6x+2}=-1\Rightarrow x^2+3=-6x-2$$

$$x^2+6x+5=0\Rightarrow(x+5)(x+1)=0\Rightarrow x=-1,-5$$

معادله دو جواب منفی دارد و هر دو قابل قبول هستند.

(ریاضی و آمار (۱)، معادلهٔ درجهٔ دوم، صفحه‌های ۳۳ تا ۳۸)

۱۳۳- گزینهٔ «۲» *(سعید عزیزخانی)*

اگر علی کاری را به تنهایی در A ساعت و حسن همان کار را به تنهایی در B ساعت انجام دهد هر دو با هم همان کار را در C ساعت انجام می‌دهند که داریم:

$$\frac{1}{C}=\frac{1}{A}+\frac{1}{B}\Rightarrow C=\frac{A\times B}{A+B}\xrightarrow[B=12]{A=4}C=\frac{4\times12}{4+12}=3$$

علی و حسن پس از یک ساعت کار به‌طور همزمان، $\frac{1}{3}$ از کل دیوار را نقاشی کرده‌اند و $\frac{2}{3}$ از آن باقی مانده است. ادامه کار نقاشی را حسن به عهده گرفته است. حسن کل دیوار را در ۱۲ ساعت نقاشی می‌کرد. حال می‌خواهیم بدانیم $\frac{2}{3}$ دیوار را در چند ساعت نقاشی می‌کند بنابراین:

$$x=12\times\frac{2}{3}=8$$

(ریاضی و آمار (۱)، معادلهٔ درجهٔ دوم، صفحه‌های ۳۳ تا ۳۸)

۱۳۴- گزینهٔ «۴» *(ابوالفضل بهاری)*

$$(3,n+2m)=(3,3n+3m),(7,2m+2)=(7,m-3n)$$

$$\Rightarrow n+2m=3n+3m\Rightarrow 2n+m=0$$

$$2m+2=m-3n\Rightarrow m+3n=-2$$

$$\begin{cases}2n+m=0\\m+3n=-2\end{cases}\xrightarrow{\times(-1)}\begin{cases}-2n-m=0\\m+3n=-2\end{cases}$$

$$n=-2\Rightarrow m+3(-2)=-2\Rightarrow m=4$$

$$m-n=4-(-2)=6$$

(ریاضی و آمار (۱)، تابع، صفحه‌های ۴۰ تا ۴۹)

۱۳۵- گزینهٔ «۴» *(گلناز بینقی)*

نکته: زمانی مجموعه‌ای از زوج مرتب‌ها نمایشگر یک تابع است که هیچ دو زوج مرتب متمایزی مولفهٔ اول یکسان نداشته باشند.

$$x+2=-5\Rightarrow x=-7$$

$$m+1=5\Rightarrow m=4$$

$$x+m=-7+4=-3$$

(ریاضی و آمار (۱)، تابع، صفحه‌های ۴۰ تا ۴۹)

۱۳۶- گزینهٔ «۳» *(فرشید کریمی)*

مقادیر A، همان مقادیر دامنه تابع هستند. برای حل سؤال کافیست ورودی‌های تابع را در ضابطهٔ تابع جای‌گذاری کنیم تا مقادیر برد به‌دست آید.

$$f(5)=\sqrt{9+(5-1)^2}=\sqrt{9+16}=\sqrt{25}=5$$

$$x=2/25=\frac{9}{4}\Rightarrow f(\frac{9}{4})=\sqrt{9+(\frac{9}{4}-1)^2}$$

$$=\sqrt{9+(\frac{5}{4})^2}\Rightarrow\sqrt{9+\frac{25}{16}}=\sqrt{\frac{169}{16}}=\frac{13}{4}$$

$$f(1)=\sqrt{9+(1-1)^2}=\sqrt{9+(0)^2}=\sqrt{9}=3$$

$$f(\frac{13}{4})=\sqrt{9+(\frac{13}{4}-1)^2}=\sqrt{9+(\frac{9}{4})^2}=\sqrt{9+\frac{81}{16}}$$

$$=\sqrt{\frac{225}{16}}=\frac{15}{4}=3/75$$

(ریاضی و آمار (۱)، تابع، صفحه‌های ۵۰ تا ۵۵)

https://konkur.info

۱۳۷- گزینهٔ «۳» *(امیر زراندوز)*

اولاً دامنه f اعداد طبیعی $(\mathbb{N})$ است، پس گزینه‌های ۱ و ۲ سریع رد می‌شوند ثانیاً اگر متغیر مستقل را با x نمایش دهیم نصف مکعب جذرش برابر با $\frac{(\sqrt{x})^3}{2}$ خواهد بود.

(ریاضی و آمار (۱)، تابع، صفحه‌های ۵۰ تا ۵۵)

۱۳۸- گزینهٔ «۳» *(محمدابراهیم توزنده‌جانی)*

$m=-1$ را در هر یک از روابط داده شده جایگذاری می‌کنیم.

الف) $f=\{(1,2),(-1,-2),(-1,-2)\}$ ← تابع است.

ب) $f=\{(-1,5),(-1,1),(1,5)\}$ ← تابع نیست.

ج) $f=\{(1,3),(1,3),(-1,4),(-1,7)\}$ ← تابع نیست.

د) $f=\{(3,1),(2,1),(-2,-1),(3,1),(-1,4)\}$ ← تابع است.

(ریاضی و آمار (۱)، تابع، صفحه‌های ۴۰ تا ۴۹)

۱۳۹- گزینهٔ «۱» *(امیر محمودیان)*

الف) در مؤلفه‌های اول دو زوج مرتب، $\sqrt{5}$ وجود دارد، اما $\sqrt{45}=\sqrt{9\times5}=3\sqrt{5}$ است یعنی مؤلفه دومشان برابر است. سایر مؤلفه‌های اول نیز متفاوت‌اند، پس این رابطه تابع است.

ب) این رابطه هیچ دو مؤلفه اول یکسانی ندارد، پس تابع است.

دقت کنید که $\sqrt{2}+\sqrt{3}\neq\sqrt{5}$ است و $\sqrt{2}\times\sqrt{3}=\sqrt{6}$

ج) دو مؤلفه اول $(-1)^4$ و $(-1)^2$ برابرند. اما دقت کنید که $\sqrt{32}=\sqrt{16\times2}=4\sqrt{2}$ هم‌چنین $(-5)^2=25$. پس این رابطه تابع است.

د) دو مؤلفهٔ اول $\frac{1}{2}$ و $0/5$ برابر هستند. دقت شود که $\frac{\sqrt{5}}{\sqrt{6}}=\frac{\sqrt{5}}{\sqrt{6}}\times\frac{\sqrt{6}}{\sqrt{6}}=\frac{\sqrt{30}}{6}$ بنابراین مؤلفه دوم یکسان دارند و $3\sqrt{5}\neq\sqrt{15}$ است. پس این رابطه تابع است.

(ریاضی و آمار (۱)، تابع، صفحه‌های ۴۰ تا ۴۹)

۱۴۰- گزینهٔ «۴» *(علیرضا عبدی)*

$$f(-3)=\sqrt{|3(-3)-5|}=\sqrt{|-9-5|}=\sqrt{|-14|}$$
$$=\sqrt{14}$$
$$f(\tfrac{1}{3})=\sqrt{|3(\tfrac{1}{3})-5|}=\sqrt{|1-5|}=\sqrt{|-4|}$$
$$=\sqrt{4}=2$$
$$f(-3)+2f(\tfrac{1}{3})=\sqrt{14}+4$$

(ریاضی و آمار (۱)، تابع، صفحه‌های ۵۰ تا ۵۵)

جامعه‌شناسی (۱)

۱۴۱- گزینهٔ «۲» *(آزیتا بیدقی)*

د (خرد و نامحسوس) ← تصور من از دفتر کار وکالتم

ج (کلان و نامحسوس) ← آزادی بیان

الف (عینی و خرد) ← صرفه‌جویی و پس‌انداز برای شرکت در کلاس موسیقی

ب (عینی و کلان) ← مراسم نخل‌گردانی در استان یزد

(جامعه‌شناسی (۱)، زندگی اجتماعی، صفحه‌های ۲۷ و ۲۸)

۱۴۲- گزینهٔ «۱» *(کوثر شاه‌حسینی)*

ـ تغییر رنگ چراغ راهنمایی، مربوط به هنجارها و نمادهاست و به لایه‌های سطحی مرتبط است. لایه‌های سطحی به آسانی تغییر می‌کنند و تغییر در آنها منجر به تحول مهمی در جهان اجتماعی نمی‌شود.

ـ ممنوعیت حجاب، تغییر در عقاید و ارزش‌هاست که به لایه‌های عمیق مربوط می‌شود و منجر به فروپاشی جهان اجتماعی می‌شود.

(جامعه‌شناسی (۱)، زندگی اجتماعی، صفحه‌های ۲۹ و ۳۰)

۱۴۳- گزینهٔ «۳» *(ریحانه امینی)*

ـ جهان‌های اجتماعی را، انسانِ آگاه و خلاق پدید می‌آورد نه اینکه جهان اجتماعی انسان آگاه و خلاق را به‌وجود بیاورد.

(جامعه‌شناسی (۱)، زندگی اجتماعی، صفحه‌های ۳۵ و ۳۶)

۱۴۴- گزینهٔ «۴» *(کوثر شاه‌حسینی)*

بررسی گزینه‌ها:

گزینهٔ «۱»: صحیح ـ غلط (هنجارها و نمادها برحسب شرایط خاص قابل تغییرند نه در هر شرایطی)

گزینهٔ «۲»: غلط (تغییر در لایه‌های سطحی تا زمانی که به تغییر در لایه‌های عمیق منجر نشود، موجب تحول بنیادین جهان اجتماعی نمی‌شود.)

ـ غلط (هر جهان اجتماعی نوع خاصی از روش‌های تأمین نیازهای افراد را می‌پذیرد.)

گزینهٔ «۳»: غلط (در نهاد اجتماعی اجزای جهان اجتماعی را در رابطه با هم بررسی می‌نماییم) ـ صحیح

گزینهٔ «۴»: صحیح ـ صحیح

(جامعه‌شناسی (۱)، زندگی اجتماعی، صفحه‌های ۳۰ و ۳۱)

۱۴۵- گزینهٔ «۲» *(ریحانه امینی)*

تشریح مورد نادرست:

- آپارتاید جامعهٔ جدانژادی است که در آن نژاد های گوناگون را از یکدیگر تفکیک می‌کنند.

(جامعه‌شناسی (۱)، زندگی اجتماعی، صفحهٔ ۳۶)

https://konkur.info

۱۴۶- گزینهٔ «۱» *(امیرمهدی افشار)*

ـ جهان‌های اجتماعی براساس عقاید و ارزش‌های کلان خود، تنوع دارند.

ـ تفاوت‌هایی که به حوزهٔ نمادها و هنجارها باز می‌گردد، از نوع تفاوت میان جهان‌های اجتماعی مختلف نیست؛ بلکه از نوع تفاوت‌هایی است که درون یک جهان اجتماعی پذیرفته می‌شود.

(جامعه‌شناسی (۱)، زندگی اجتماعی، صفحهٔ ۳۷)

۱۴۷- گزینهٔ «۲» *(امیرمهدی افشار)*

عده‌ای از جامعه‌شناسان (آگوست کنت، اسپنسر، دورکیم و مارکس) معتقدند همهٔ جهان‌های اجتماعی شبیه یکدیگرند و بر همین اساس مسیر یکسانی را نیز طی می‌کنند؛ یعنی همهٔ آن‌ها شبیه یک نوع موجود زنده‌اند و تفاوتشان مانند تفاوتی است که آن موجود زنده در مراحل مختلف رشد خود از دوران کودکی تا دوران بزرگسالی پیدا می‌کند. این عده، نگاه تک‌خطی به تاریخ بشر دارند. در این دیدگاه همهٔ جوامع در یک خط قرار می‌گیرند؛ بعضی از آن‌ها در مسیر واحد، پیشرفته‌ترند و بعضی در مقایسه با جوامع پیشرفته، عقب مانده‌اند و جوامعی که به لحاظ تاریخی عقب مانده‌اند، باید جوامع پیشرفته را الگوی حرکت خود قرار دهند.

(جامعه‌شناسی (۱)، زندگی اجتماعی، صفحه‌های ۳۸ و ۳۹)

۱۴۸- گزینهٔ «۲» *(کتاب آبی پیمانه‌ای)*

قوانین راهنمایی و رانندگی ← محدودیت جهان اجتماعی

نجات از تصادف به‌دلیل رعایت این قوانین ← فرصت جهان اجتماعی

(جامعه‌شناسی (۱)، زندگی اجتماعی، صفحهٔ ۴۴)

۱۴۹- گزینهٔ «۳» *(زینب آزری)*

ـ فرصت‌ها و محدودیت‌ها یا بایدها و نبایدها به صورت حقوق و تکالیف افراد ظاهر می‌شوند.

ـ اهمیت دادن بیش از حد به علوم تجربی و نادیده گرفتن عقل و وحی باعث می‌شود که داوری دربارهٔ امور فراتجربی به افراد و گروه‌های متفرق سپرده شود. (از این روند به زوال معنا و «عقلانیت ذاتی» یاد می‌شود.)

ـ عدالت اجتماعی: آرمان = در طول تاریخ عدالت اجتماعی یکی از آرمان‌های اصیل انسانی است.

(جامعه‌شناسی (۱)، زندگی اجتماعی، صفحه‌های ۴۵، ۴۶ و ۴۹)

۱۵۰- گزینهٔ «۴» *(آزیتا بیدقی)*

ـ موقعیت جدید برای کنش‌ها و انتخاب‌های بعدی $\xleftarrow{\text{پیامد}}$ پیامدها و الزام‌های جهان اجتماعی

ـ پیدایش و گسترش آگاهی و اراده‌ای نوین $\xleftarrow{\text{علت}}$ ساختن جهان اجتماعی جدید

ـ تفاوت شیوهٔ زندگی انسان کوچ‌نشین، یک‌جانشین، شهرنشین $\xleftarrow{\text{پیامد}}$ انسان صرفاً کنش‌گری منفعل و مجبور نیست.

(جامعه‌شناسی (۱)، زندگی اجتماعی، صفحه‌های ۴۲ و ۴۳)

منطق

۱۵۱- گزینهٔ «۳» *(سبا جعفرزاده صابری)*

در تعریف مفهومی ویژگی‌های مجهول را به ویژگی‌های مشترک (امر عام) و ویژگی‌های اختصاصی (امر خاص) دسته‌بندی می‌کنیم. در مثال آورده شده نیز تعریف مفهومی است و اشاره به مفاهیم عام و خاص شده است.

(منطق، اقسام و شرایط تعریف، صفحهٔ ۳۱)

۱۵۲- گزینهٔ «۳» *(کتاب آبی پیمانه‌ای)*

مثلث: شکل سه‌زاویه‌دار، تعریف مفهومی است. در اینجا واژه معنا نشده است و صرفاً مفاهیم عام و خاص مثلث ذکر شده‌اند. سایر گزینه‌ها، نوع تعریف را به‌درستی تعیین کرده‌اند.

(منطق، اقسام و شرایط تعریف، صفحه‌های ۳۰ و ۳۱)

۱۵۳- گزینهٔ «۴» *(احمد منصوری)*

اگر تعریف مانع نباشد یعنی علاوه بر مصادیق مفهوم مجهول شامل مصادیق دیگری نیز می‌شود، پس رابطهٔ مجهول و تعریف قطعاً تساوی نیست اگر تساوی باشد تعریف هم جامع است هم مانع.

(منطق، اقسام و شرایط تعریف، صفحه‌های ۳۵ و ۳۶)

۱۵۴- گزینهٔ «۱» *(فیروز نژادنجف - تبریز)*

تعریف انسان به «متفکری که دارای حواس پنج‌گانه است» از خاص شروع کرده و به عام رسیده است. در حالی‌که از شرایط تعریف این است که از عام شروع کرده و به خاص می‌رسد.

(منطق، اقسام و شرایط تعریف، صفحهٔ ۳۱)

۱۵۵- گزینهٔ «۴» *(فرهاد قاسمی‌نژاد)*

این استدلال، یک استقرای تعمیمی است که از بررسی چند نمونه از اعداد، حکم کلی صادر شده است. نتیجه استدلال حتی با وجود مقدمات درست، احتمالی است. نتیجه این استدلال هم نادرست است چون همهٔ اعداد متعلق به مجموعه اعداد طبیعی نیستند.

(منطق، اقسام استدلال استقرایی، صفحه‌های ۴۵ و ۴۶)

https://konkur.info

۱۵۶- گزینهٔ «۳» *(علیرضا نصیری)*

این که ما از این که یک فرد در گذشته غذاهای خوبی پخته نتیجه بگیریم که یک فرد آشپز خوبی است یک استقرای تعمیمی است که در آن از مشاهدهٔ تعدادی موارد جزئی، حکمی کلی استنباط کرده‌ایم. بخش دوم این جمله نیز یک استقرای تمثیلی است. اینکه ما از این موضوع که یک نفر کباب را خوب طبخ می‌کند نتیجه بگیریم که حتماً در پختن خورشت نیز ماهر است، یک استقرای تمثیلی است که حکم یک وضعیت را به وضعیت دیگر سرایت داده‌ایم.

(منطق، اقسام استدلال استقرایی، صفحه‌های ۴۱ تا ۵۰)

۱۵۷- گزینهٔ «۳» *(محمد رضایی‌بقا)*

نتیجهٔ استقرا، قطعی و یقینی نیست، اما می‌تواند براساس مقدمات قطعی بنا شده باشد (نادرستی گزینهٔ ۱) نتیجهٔ استقرا می‌تواند هر یک از انواع محصورات چهارگانه باشد. (نادرستی گزینهٔ ۴)

(منطق، اقسام استدلال استقرایی، صفحه‌های ۴۵ تا ۴۷)

۱۵۸- گزینهٔ «۳» *(کتاب آبی پیمانه‌ای)*

قضیه عبارت است از الفاظ و کلمات مرکبی که روی هم رفته یک جملهٔ بامعنی را می‌سازند و دربارهٔ چیزی خبر می‌دهند و می‌توان راجع به درست یا غلط بودن آن‌ها سخن گفت.

این گزینه یک جملهٔ انشایی دربردارد و در نتیجه قضیه محسوب نمی‌شود.

(منطق، قضیه حملی، صفحه‌های ۵۵ و ۵۶)

۱۵۹- گزینهٔ «۴» *(کتاب آبی پیمانه‌ای)*

هنگامی‌که دربارهٔ یک مجموعهٔ مشخص سخن می‌گوییم، قضیهٔ شخصیه (و نه محصوره) خواهد بود. برای مثال، زمانی که گفته می‌شود بازیکنان ترکیب اصلی استقلال یازده نفر هستند، دقت کنید که بازیکنان تیم استقلال به صورت یک مجموعه در نظر گرفته شده است و تعداد یازده نفر به همهٔ آن‌ها به‌صورت یک‌جا حمل می‌شود. در چنین حالتی موضوع قضیه جزئی و نوع قضیه نیز شخصیه است.

تشریح سایر گزینه‌ها:

گزینهٔ «۱»: هنگامی‌که محمول، قابل‌حمل بر تک‌تک مصادیق موضوع باشد، قضیهٔ محصوره است. مانند: دانش‌آموزان این کلاس درس‌خوان هستند.

گزینه‌های «۲» و «۳»: می‌دانیم که اگر موضوع قضیه، مفهومی کلی باشد، قضیهٔ محصوره خواهد بود. در بررسی کلمات مرکب (مضاف و مضاف‌الیه و صفت و موصوف) همواره به کلمهٔ اول توجه می‌کنیم و بر اساس آن جزئی یا کلی بودن آن‌ها را تعیین می‌کنیم؛ مانند: «کتاب علی» (کلی)؛ «این کتاب علی» (جزئی).

(منطق، قضیه حملی، صفحه‌های ۵۸ تا ۶۰)

۱۶۰- گزینهٔ «۱» *(سبا جعفرزاده صابری)*

در این گزینه «امروز» صرفاً قید است و دلنشین بودن به هوا که مفهومی کلی است نسبت داده شده، پس قضیه محصوره است اما اگر امروز موضوع قضیه باشد؛ در این‌صورت قضیه شخصیه است چون (امروز) مفهوم جزئی است.

بررسی سایر گزینه‌ها:

گزینهٔ «۲»: در این قضیه منظور از جاوید خود لفظ و کلمه آن است که مفهومی جزئی می‌باشد نه در معنای اسم شخص یا اسم خاص جاوید.

گزینهٔ «۳»: «تهران، پایتخت ایران است»، یک قضیهٔ شخصیه است چون تهران مفهوم جزئی می‌باشد و نوع قضایا از نظر شخصیه یا محصوره ربطی به سور آن‌ها ندارد.

گزینهٔ «۴»: عبارت مطرح شده در این سؤال قضیه‌ای شرطی است نه حملی.

(منطق، قضیه حملی، صفحه‌های ۵۸ تا ۶۰)

.....

.....

.....

.....

https://konkur.info

بروزترین و برترین
سایت کنکوری کشور
WWW.KONKUR.INFO
Konkur
.info
https://konkur.info