بروزترین و برترین
سایت کنکوری کشور
WWW.KONKUR.INFO
Konkur
.info
https://konkur.info

صبح جمعه
۱۴۰۲/۴/۳۰

بنیاد علمی آموزشی قلم‌چی

دفترچهٔ شماره (۱) (دروس اجباری)

آزمون ۳۰ تیر ماه ۱۴۰۲

دوازدهم انسانی

توجه:

در آزمون‌های تابستان، ۲ دفترچه دریافت می‌کنید:

دفترچهٔ دروس اجباری (شمارهٔ ۱)، شامل کل دروس **یازدهم** و **۳ درس مهم دهم** (علوم و فنون ادبی، عربی و اقتصاد) است، پاسخگویی به سؤالات این دفترچه **اجباری** است و در رتبه و تراز کل شما تأثیرگذار است.

دفترچهٔ دروس اختیاری (شمارهٔ ۲)، شامل دروس **دوازدهم** و **سایر دروس دهم** (ریاضی، جامعه‌شناسی و منطق) است، پاسخگویی به سؤالات این دفترچه **اختیاری** است؛ اگر به سؤالات این دفترچه پاسخ دهید، نمرهٔ آن در کارنامه‌تان اعلام می‌شود.

تعداد سؤال: ۹۰ — مدت پاسخ‌گویی: ۱۰۵ دقیقه

عنوان مواد امتحانی گروه آزمایشی علوم انسانی، تعداد، شمارهٔ سؤال‌ها و مدت پاسخ‌گویی

ردیف	مواد امتحانی	وضعیت پاسخ‌گویی	تعداد سؤال	از شماره	تا شماره	مدت پاسخ‌گویی (به دقیقه)
۱	ریاضی و آمار (۲)	اجباری	۱۰	۱	۱۰	۱۵
۲	علوم و فنون ادبی (۲)	اجباری	۱۰	۱۱	۲۰	۱۵
۳	علوم و فنون ادبی (۱)	اجباری	۱۰	۲۱	۳۰	۱۵
۴	جامعه‌شناسی (۲)	اجباری	۱۰	۳۱	۴۰	۱۰
۵	روان‌شناسی	اجباری	۱۰	۴۱	۵۰	۱۰
۶	عربی، زبان قرآن (۲)	اجباری	۱۰	۵۱	۶۰	۱۰
۷	عربی، زبان قرآن (۱)	اجباری	۱۰	۶۱	۷۰	۱۰
۸	فلسفهٔ یازدهم	اجباری	۱۰	۷۱	۸۰	۱۰
۹	اقتصاد	اجباری	۱۰	۸۱	۹۰	۱۰

https://konkur.info

پدیدآورندگان آزمون

طراحان به ترتیب حروف الفبا

نام درس	نام طراحان
ریاضی و آمار	محمد بحیرایی، ابوالفضل بهاری، محمد حمیدی، احمدرضا ذاکرزاده، علی سرآبادانی، کورش شاه‌منصوریان، علیرضا عبدی، سعید عزیزخانی، علی قهرمان‌زاده، نسترن محمدی، اسماعیل میرزایی
علوم و فنون ادبی	عزیز الیاسی‌پور، سعید جعفری، محمدامین داداش‌فام، ابراهیم رضایی‌مقدم، سید علیرضا علویان، سجاد غلام‌پور سیوکی، مجتبی فرهادی، یاسین مهدیان، شیوا نظری، هومن نمازی، سید محمد هاشمی
جامعه‌شناسی	زینب آذری، امیرمهدی افشار، ریحانه امینی، آزیتا بیدقی، کوثر شاه‌حسینی، فاطمه صفری، امیرحسین کاروین، مائده مؤمنی
روان‌شناسی	حمیدرضا توکلی، مهدی جاهدی، مهسا عفتی
عربی زبان قرآن	نوید امساکی، محمود بادبرین، ابوالفضل تاجیک، محمد جهان‌بین، امیرحسین شکوری، اسماعیل علیپور، حمیدرضا قائدامینی، مرتضی کاظم‌شیرودی، روح‌الله گلشن، سیده محیا مؤمنی، سیدمحمدعلی مرتضوی، خالد مشیرپناهی، پیروز وجان
فلسفه و منطق	حسین آخوندی راهنماچی، محمد آقاصالح، علیرضا تقی‌پور، سبا جعفرزاده صابری، محمد رضایی‌بقا، موسی سپاهی، فرهاد قاسمی‌نژاد، فیروز نژادنجف، علیرضا نصیری
اقتصاد	نسرین جعفری، آفرین ساجدی، سارا شریفی، مهدی ضیائی، مهدی کاردان، زهرا محمدی

گزینشگران و ویراستاران

نام درس	گزینشگر	مسئول درس	ویراستار	مستندسازی
ریاضی و آمار	محمد بحیرایی	محمد بحیرایی	ایمان چینی‌فروشان، مهدی ملارمضانی، آروین حسینی	الهه شهبازی
علوم و فنون ادبی	سیدعلیرضا احمدی، فرهاد علی‌نژاد	سیدعلیرضا احمدی، فرهاد علی‌نژاد	یاسین مهدیان	فریبا رئوفی
جامعه‌شناسی	مائده مؤمنی	مائده مؤمنی	فاطمه صفری، کوثر شاه‌حسینی	زهره قموشی
عربی زبان قرآن	نوید امساکی	سیدمحمدعلی مرتضوی	درویشعلی ابراهیمی	لیلا ایزدی
فلسفه و منطق	سبا جعفرزاده صابری	سبا جعفرزاده صابری	فرهاد علی‌نژاد	زهره قموشی
اقتصاد	مهدی ضیائی	سارا شریفی	فاطمه صفری	ستایش محمدی
روان‌شناسی	مهسا عفتی	مهسا عفتی	محمد صمدی زاد اسفنکره	ستایش محمدی

گروه فنی و تولید

مدیر گروه	سیّد محمدعلی مرتضوی
مسئول دفترچه	فاطمه منصورخاکی
گروه مستندسازی	مدیر: محیا اصغری، مسئول دفترچه: زهره قموشی
حروف‌چین و صفحه‌آرا	مهشید ابوالحسنی
ناظر چاپ	حمید عباسی

https://konkur.info

ریاضی و آمار (۲)

پاسخ‌گویی به سؤال‌های این درس برای همهٔ دانش‌آموزان اجباری است.
وقت پیشنهادی: ۱۵ دقیقه

آشنایی با منطق و استدلال ریاضی
(گزاره‌ها و ترکیب گزاره‌ها)
صفحه‌های ۱ تا ۱۱

۱- در جاهای خالی به‌ترتیب چه عبارتی قرار دهیم تا ارزش $p \wedge q$ درست باشد؟

p : «عدد ۷ از عدد ۸... است»

q : «عدد ۸ از عدد ۷ ... است»

۱) کوچکتر ـ بزرگتر ۲) کوچکتر ـ کوچکتر ۳) بزرگتر ـ کوچکتر ۴) بزرگ‌تر ـ بزرگ‌تر

۲- ارزش گزاره‌های زیر به‌ترتیب از راست به چپ کدام است؟

الف) تهران پایتخت ایران است و ۱۹ عددی اول است.

ب) $۱۴^{\circ} \neq ۱$ است یا $\sqrt{۲} > ۰/۲$ می‌باشد.

پ) در داده‌های آماری چارک‌ها حتماً عضوی از داده‌ها می‌باشند یا همواره میانگین از میانه بزرگتر است.

۱) درست ـ درست ـ نادرست ۲) نادرست ـ درست ـ نادرست ۳) درست ـ نادرست ـ نادرست ۴) درست ـ نادرست ـ درست

۳- اگر ارزش $\sim q \vee (p \wedge \sim q)$ نادرست باشد و $\sim(\sim(\sim r))$ نادرست باشد، ارزش گزارهٔ $\sim p \Rightarrow (q \wedge r)$ همواره کدام است؟

۱) F ۲) T ۳) $\sim q$ ۴) P

۴- ارزش گزارهٔ $[(p \Rightarrow q) \wedge (p \Leftrightarrow r)] \Rightarrow [(p \Rightarrow q) \vee r]$ همواره برابر کدام گزینه است؟

۱) همواره نادرست است. ۲) $p \Rightarrow q$ ۳) $\sim (p \Rightarrow q)$ ۴) همواره درست است.

۵- اگر $q \Leftrightarrow p$ نادرست و p درست باشد، ارزش کدام گزاره نادرست است؟

۱) $p \vee q$ ۲) $(p \Rightarrow q) \Leftrightarrow p$ ۳) $q \Rightarrow p$ ۴) $\sim (q \wedge p)$

محل انجام محاسبات

https://konkur.info

۶- اگر گزارهٔ $p \wedge (\sim q \vee \sim r)$ درست باشد، ارزش گزارهٔ $(\sim p \vee q) \wedge r$ کدام است؟

۱) T
۲) F
۳) وابسته به r
۴) وابسته به q

۷- جدول ارزش‌گذاری گزارهٔ $(p \Rightarrow q) \vee (r \Leftrightarrow s)$ دارای چند ردیف (چند حالت) است؟

۱) ۸
۲) ۱۶
۳) ۱۲
۴) ۱۰

۸- کدام‌یک از جمله‌های زیر گزاره نیست؟

۱) عدد $\sqrt{2}$ عددی گویاست.
۲) بزرگترین عدد صحیح منفی عدد -1 است.
۳) عدد ۴۸۹۶۵۳۱۲ بر ۷ بخش‌پذیر است.
۴) سیب قرمز از سیب زرد خوشمزه‌تر است.

۹- کدام گزینه ارزش همواره درست دارد؟

۱) اگر ۵ عددی فرد است، آنگاه ۹۱ عددی اول است.

۲) اگر ۶ زوج باشد، آنگاه 6^{-2} عددی منفی است.

۳) اگر $3+\sqrt{2}$ عددی گویا باشد، آنگاه ۴۲ بر ۳ بخش‌پذیر نیست.

۴) اگر ۵۲ بر ۱۳ بخش‌پذیر باشد، آنگاه ۳۰۹۱ بر ۳ بخش‌پذیر است.

۱۰- نقیض گزارهٔ «لوزی نوعی مربع است و ذوزنقه دوضلع موازی دارد.» کدام است؟

۱) مربع نوعی لوزی است و ذوزنقه دو ضلع متقاطع دارد.
۲) مربع نوعی لوزی است یا ذوزنقه دو ضلع متقاطع دارد.
۳) لوزی نوعی مربع نیست یا ذوزنقه دو ضلع موازی ندارد.
۴) لوزی نوعی مربع نیست و ذوزنقه دو ضلع موازی ندارد.

محل انجام محاسبات

https://konkur.info

علوم و فنون ادبی (۲)

پاسخ‌گویی به سؤال‌های این درس برای همهٔ دانش‌آموزان اجباری است.
وقت پیشنهادی: ۱۵ دقیقه

فصل یکم (درس‌های ۱ تا ۳)
+ کارگاه تحلیل فصل اول
صفحه‌های ۱۰ تا ۳۴

۱۱- به‌ترتیب هر یک از پدیدآورندگان آثار زیر کدام اثر دیگر را نیز خلق کرده‌اند؟

«اخلاق‌الاشراف ـ مجالس سبعه ـ تحفةالاحرار ـ عشاق‌نامه»

۱) لمعات ـ دیوان شمس ـ تاریخ گزیده ـ مرصادالعباد
۲) صد پند ـ فیه‌مافیه ـ نفحات‌الانس ـ لمعات
۳) جمشید و خورشید ـ مرصادالعباد ـ تذکرةالاولیا ـ لمعات
۴) رسالهٔ دلگشا ـ مکاتیب ـ بهارستان ـ مرصادالعباد

۱۲- معروف‌ترین آثار نویسندگان و شاعران زیر به‌ترتیب چه موضوعی دارند؟

«شمس قیس رازی ـ حمدالله مستوفی ـ شاه نعمت‌الله ولی ـ نجم دایه»

۱) عرفان ـ تاریخ ـ زندگی‌نامه ـ عرفان
۲) علوم ادبی ـ زندگی‌نامه ـ عرفان ـ تاریخ
۳) علوم ادبی ـ تاریخ ـ عرفان ـ عرفان
۴) عرفان ـ زندگی‌نامه ـ اخلاق ـ اخلاق

۱۳- بیت زیر با کدام بیت هم وزن است؟

«گر از سلطان طمع کردم، خطا بود / ور از دلبر وفا جستم، جفا کرد»

۱) در نعل سمند او شکل مه نو پیدا / وز قد بلند او بالای صنوبر پست
۲) ز من ضایع شد اندر کوی جانان / چه دامن‌گیر یارب منزلی بود
۳) شب صحبت غنیمت دان که بعد از روزگار ما / بسی گردش کند گردون، بسی لیل و نهار آرد
۴) بیا تا در می صافیت راز دهر بنمایم / به شرط آن که ننمایی به کج‌طبعان دل کورش

۱۴- مرز پایه‌های آوایی کدام مصراع درست مشخص شده است؟

۱) که دانشمند از این صورت بر آرد سر به شیدایی:	کِ دا نِش مَن	دَ زین صو رَت	بَر آ رَد سَر	بِ شی دا یی
۲) من از این بند نخواهم به درآمد همه عمر:	مَ نَ زین بَن	د نَ خوا هَم	بِ دَ را مَد	هَ مِ عُمر
۳) چه تدبیر سازم، چه درمان کنم:	چِ تَد بی ر	سا زَم چِ دَر	مان کُ نَم	
۴) چشم بد را گفتم الحمدی بدم پیرامنش:	چَش مِ بَد را	گُف تَ مَل حَم	دی بِ دَم پی	را مُ نَش

۱۵- در کدام گزینه، واژه‌های قافیه، یک رکن کامل را تشکیل داده‌اند؟

۱) دل به خیالی دگر خانه جدا کرده بود / ورنه چنان منزلی از چه رها کرده بود؟
۲) بی‌تو دل و جان من زیر و زبر می‌شود / دم به دمم درد دل بیش و بتر می‌شود
۳) هر که او بیدق این عرصه شود شاه شود / وانکه دور افتد ازین دایره گمراه شود
۴) تماشا مرو نک تماشا تویی / جهان و نهان و هویدا تویی

https://konkur.info

۱۶- تقسیم‌بندی پایه‌های آوایی در کدام گزینه، به‌درستی انجام نگرفته است؟

۱) حکایت کنند از بزرگان دین / حقیقت‌شناسان عین‌الیقین = حِ کا یَت / کُ نَنـ دَز / بُ زُر گا / نِ دین
حَ قیـ قَت / شِ نا سا / نِ عِیـ نُلـ / یَ قین

۲) دلا دیدی که آن فرزانه‌فرزند / چه دید اندر خم این طاق رنگین = دِ لا دیـ دی / کِ آن فَر زا / نِ فَر زند
چِ دید اَنـ در / خَ مِ این طا / قِ رَنـ گین

۳) ماهرویا روی خوب از من متاب / بی خطا کشتن چه می‌بینی صواب = ما ه رو یا / رو یِ خو بَز / مَن مَ تاب
بی خَ طا کُشـ / تَن چِ می بی / نی صَ واب

۴) ای نفس خرّم باد صبا / از بر یار آمده‌ای مرحبا = ای نَ فَ سِ / خُر رَ مِ با / دِ صَ با
از بَ رِ یا / را مَ دِ ای / مَر حَ با

۱۷- تعداد «تشبیه» در همهٔ ابیات یکسان است؛ به‌جز:

۱) برگیـر مـی لعـل از آن پـیش کـه در بـاغ / بـر لعـل لـب غنچـه نهـد صـبح، شـکرخند

۲) سنبل زلف از رخش تا بر کنار افتـاده اسـت / گل چـو تقـویم کهـن از اعتبـار افتـاده اسـت

۳) چون زلـف، هرکـه را کـه فتـد کـار در گـره / با دست خشک، عقـده‌گشـا همچـو شـانه‌ایـم

۴) شرح شب‌های دراز هجر، از زلف است بـیش / پنبـه‌ای بـر لـب از آن صـبحِ بناگوشـم گـذار

۱۸- نوع تشبیه در کدام گزینه با دیگر گزینه‌ها تفاوت دارد؟

۱) تحیّر گلشن است اما که دارد سیر اسـرارش / خموشی بلبل است اما که می‌فهمد زبـانش را

۲) بهار عافیت عمری‌ست کـز مـا دور مـی‌تـازد / به گردش آورم رنگـی کـه گـردانم عنـانش را

۳) ز مهمان‌خانهٔ گردون چه جویی نعمت سـیری / که نقش کاسه‌ای جز تنگ‌چشمی نیسـت خـوانش را

۴) درشـتی آن‌قـدر در بـاغ امکـان آبـرو دارد / که جای مغز پرورده‌ست خرمـا اسـتخوانش را

۱۹- کدام بیت فاقد تشبیه است؟

۱) مـن از کنـار تـو دور اوفتـاده‌ام نـه عجـب / گـرم قـرار نباشـد کـه داغ هجـران اسـت

۲) دریـادلان ز فتنـهٔ ایـام فـارغانـد / دریـای بـی‌کـران غـم طوفـان نداشـته اسـت

۳) کوه پابرجا گمان می‌کـردمش دردا کـه بـود / از حبـابی سسـت‌بنیـان‌تـر اسـاس دوسـتی

۴) کوتـاه شـد ز دامـن مـا دسـت حادثـات / تـا دسـت خـود بـه گـردن مینـا گذاشـتیم

۲۰- کدام گزینه با بیت زیر قرابت مفهومی دارد؟

«الهـی ذره‌ای آگـاهی‌ام بخـش / رهـم بنمـا و بـر گمراهـی‌ام بخـش»

۱) الهی در سیاهی غرق گشتم، توبه امّا هسـت / گناه من ز تقدیر و قضـا سرچشـمه مـی‌گیـرد

۲) الهـی نـور شـادی بـر زمـین یـخ‌زده انـداز / که روید صدهزاران یاس و لاله یک‌به‌یک آنجا

۳) الهی گشته‌ام حیران و سرگردان به دریایـت / چو فانوسی بباش و پیشم آر آن راه سـاحل را

۴) الهـی راه حقـت لایـق هرگونـه آزاری‌سـت / من گمراه بـر جـانم خـرم خـار و خـس آن را

https://konkur.info

علوم و فنون ادبی (۱)

پاسخ‌گویی به سؤال‌های این درس برای همهٔ دانش‌آموزان اجباری است.
وقت پیشنهادی: ۱۵ دقیقه

فصل یکم (درس‌های ۱ تا ۳)
+ کارگاه تحلیل فصل اول
صفحه‌های ۱۰ تا ۳۵

۲۱- کدام گزینه در مورد متن زیر صحیح نمی‌باشد؟

«پارسازاده‌ای را نعمت بیکران به دست افتاد؛ فسق و فجور آغاز کرد.
باری، به نصیحتش گفتم: ای فرزند، دخل آب روان است و عیش آسیاب گردان؛
یعنی خرج فراوان‌کردن مسلّم کسی را باشد که دخل معین دارد.
چو دخلت نیست خرج آهسته‌تر کن که می‌گویند ملّاحان سرودی
اگر باران به کوهستان نبارد به سالی دجله گردد خشک‌رودی»

۱) خالق اثر از تشبیه و تمثیل برای بیان مقصود خود استفاده کرده است.
۲) تهمایهٔ عرفانی نوشته بعد از خواندن شعر آشکار می‌شود.
۳) با نگاهی مدرن به متن می‌توان دعوت به داشتن هوش مالی را از نوشته نتیجه‌گیری کرد.
۴) متن در حوزهٔ ادبیات تعلیمی قرار می‌گیرد.

۲۲- در میان گروه‌های مشخص‌شده، کدام گروه از لحاظ قلمرو زبانی قابل توجه است؟

۱) کوه صبرم نرم شد چون موم در دست غمت تا در آب و آتش عشقت گدازانم چو شمع
۲) ماهم این هفته برون رفت و به چشمم سالیست حال هجران تو چه دانی که چه مشکل حالیست
۳) در کارگاه عشق است تدبیر عقل بی‌کار طوفان نمی‌کند گوش تعلیم ناخدا را
۴) کمان را بمالید رستم به چنگ به شست اندر آورده، تیر خدنگ

۲۳- لحن و آهنگ کدام بیت با درون‌مایهٔ آن همخوانی ندارد؟

۱) میان دو تن جنگ چون آتش است سخن‌چین بدبخت هیزم‌کش است
۲) منزل حافظ کنون بارگه پادشاست دل بر دلدار رفت، جان بر جانانه شد
۳) چپ و راست و قلب و جناح سپاه بیاراست لشکر چو بایست شاه
۴) ماه عزا و ماتم شاهی‌ست کز غمش غم‌ها تمام در دل و دل جمله در غم است

۲۴- آهنگ و مضمون کدام بیت، در تقابل با یکدیگر هستند؟

۱) ای شب هجران که یکدم در تو چشم من نخفت این‌قدر با بخت خواب‌آلود من لالا چرا؟
۲) نوروز روز خرمی بی‌عدد بود روز طواف ساقی خورشیدخد بود (خد= چهره)
۳) شب تاریک عمرم پس چرا پایان نمی‌یابد؟ نمی‌یابد نمی‌یابد کمی سامان نمی‌یابد
۴) مست شدم تا به خرابات دوش نعره‌زنان رقص‌کنان دُرد نوش

۲۵- در کدام گزینه «واج‌آرایی» در مصوت کوتاه دیده می‌شود؟

۱) خیال خال تو با خود به خاک خواهم برد که تا ز خال تو خاکم شود عبیرآمیز
۲) شهرهٔ شهر مشو تا ننهم سر در کوه شور شیرین منما تا نکنی فرهادم
۳) خواب نوشین بامداد رحیل باز دارد پیاده را ز سبیل
۴) چنان لرزه افتاد بر کوه و دشت که گرد از گریبان گردون گذشت

https://konkur.info

۲۶- در کدام بیت، واژه‌آرایی به‌چشم نمی‌خورد؟

۱) دمادم درکش ای سعدی شراب صرف و دم درکش / که با مستان مجلس درنگیرد زهد و پرهیزت

۲) دامن دولت چو به دست اوفتاد / گر بهلی بازنیاید به دست

۳) نشاید گفتن آن کس را دلی هست / که ندهد بر چنین صورت دل از دست

۴) تشبیه روی تو نکنم من به آفتاب / کاین مدح آفتاب نه تعظیم شأن توست

۲۷- در همهٔ گزینه‌ها به‌جز گزینهٔ ... ، هر دو آرایهٔ «واج‌آرایی» و «تکرار» وجود دارد.

۱) زلفش کشید باد صبا چرخ سفله بین / کان‌جا مجال باد وزانم نمی‌دهد

۲) دلکی هست مرا وین همه دلبر در پیش / نتوان دادن یک دل به هزاران دلبر

۳) بالای خود در آینهٔ چشم من ببین / تا باخبر ز عالم بالا کنم تو را

۴) ناز و مستی دلبران بر عاشقان زیبا بود / ناز را با مستی اندر دلبری دمساز کن

۲۸- در کدام گزینه، واج‌آرایی محسوس‌تر است؟

۱) من آن نی‌ام که حلال از حرام نشناسم / شراب با تو حلال است و آب بی تو حرام

۲) اثر وصف غم عشق خطت / ندهد خط کسی جز به ضلال

۳) خیال خال تو با خود به خاک خواهم برد / که تا ز خال تو خاکم شود عبیرآمیز

۴) خواب نوشین بامداد رحیل / باز دارد پیاده را ز سبیل

۲۹- رباعی زیر با کدام بیت، قرابت معنایی دارد؟

«نیکی و بدی که در نهاد بشر است / شادی و غمی که در قضا و قدر است

با چرخ مکن حواله کاندر ره عقل / چرخ از تو هزار بار بیچاره‌تر است»

۱) صبر بر جور فلک کن تا برآیی روسفید / دانه چون در آسیا افتد تحمّل بایدش

۲) دیو پیش توست پیدا زو حذر بایدت کرد / چند نالی تو چو دیوانه ز دیو ناپدید

۳) سر ارادت ما و آستان حضرت دوست / که هرچه بر سر ما می‌رود ارادت اوست

۴) مرا در منزل جانان چه امن عیش چون هر دم / جرس فریاد می‌دارد که بربندید محمل‌ها

۳۰- کدام گزینه با مفهوم متن زیر تناسب معنایی دارد؟

«تعبیر از آن بیرون نشد، امّا از عبارت تا عبارت بسیار فرق است.»

۱) صد گونه سخن گفتند شیرین‌سخنان امّا / با خویش نمی‌گویند من هم سخنی دارم

۲) وقت سخن مترس و بگو آنچه گفتنی است / شمشیر روز معرکه زشت است در نیام

۳) چو وقت کار شود باش چابک اندر کار / چو نوبت سخن آید، ستوده گوی کلام

۴) پروین به کج‌روان سخن از راستی چه سود / کو آنچنان کسی که نرنجد ز حرف راست؟

https://konkur.info

جامعه‌شناسی (۲)

پاسخ‌گویی به سؤال‌های این درس برای همهٔ دانش‌آموزان اجباری است.
وقت پیشنهادی: ۱۰ دقیقه

فرهنگ جهانی
(جهان فرهنگی، فرهنگ جهانی، نمونه‌های فرهنگ جهانی ۱)
صفحه‌های ۱ تا ۲۶

۳۱- چند مورد از عبارات زیر نادرست است؟

ـ هنر، عضوی از یک فرهنگ است که گاهی از اجتماع جدا می‌شود.
ـ دیدگاه سوم دربارهٔ تعامل جهان‌های مختلف، باور دارد که جهان تکوینی دارای ادراک و آگاهی است.
ـ اغلال و سلاسل باورهایی هستند که انسان را در دنیا و آخرت به بند می‌کشند.
ـ از منظر قرآن، جهان تکوینی با جوامع مشرک تعاملی سازنده نخواهد داشت.

۱) ۲ ۲) ۴ ۳) ۱ ۴) ۳

۳۲- کدام گزینه با عبارت «وقتی فردی کتابی می‌نویسد یا مجسمه‌ای می‌سازد، از جهان فردی به جهان فرهنگی وارد می‌شود.» مرتبط است؟

۱) فردی که در اتاقی مشغول مطالعه است و علی‌رغم ورود فردی دیگر به مطالعهٔ خود ادامه می‌دهد.
۲) راننده‌ای که نیمهٔ شب علی‌رغم نبودن پلیس، پشت چراغ قرمز می‌ایستد.
۳) فردی که در فراق از دست دادن دوست خود احساساتش را در فضای مجازی به اشتراک می‌گذارد.
۴) کودکی که در پارک به تنهایی مشغول تاب‌بازی است.

۳۳- چند مورد از عبارات زیر صحیح نیست؟

الف) جهان انسانی به دو بخش فردی و اجتماعی تقسیم می‌شود.
ب) بخش فردی جهان انسانی را جهان فرهنگی نیز می‌نامند.
ج) تمامی پدیده‌های هستی محصول زندگی انسان هستند.
د) متفکران مسلمان تنها از وجود سه جهان سخن می‌گویند.

۱) ۴ ۲) ۳ ۳) ۲ ۴) ۱

۳۴- به‌ترتیب، کدام گزینه در ارتباط با آزادی و معنویت از ویژگی‌های فرهنگ جهانی مطلوب، نادرست و درست است؟

۱) فرهنگ‌هایی که به آزادی قائل نباشند، نمی‌توانند معیار و میزانی برای سنجش عقاید و ارزش‌های مختلف داشته باشند. ـ در صورت عدم وجود معنویت در فرهنگ، قدرت مقاومت از آدمیان گرفته می‌شود و آن‌ها را به موجوداتی منفعل تبدیل می‌کنند و زمینهٔ نفوذ سلطه‌گران را فراهم می‌آورند.
۲) فرهنگ جهانی باید آزادی انسان از قید و بندهایی را تأمین کند که مانع رسیدن انسان به کمال و حقوق انسانی‌اش می‌شوند. ـ فرهنگ جهانی باید از معنویت که ارزشی جهان‌شمول است برخوردار شود، آدمی دربارهٔ مرگ و زندگی خود پرسش‌های بنیادینی دارد که باید به آن‌ها پاسخ داده شود، او علاوه بر نیازهای دنیوی، نیازهای مادی نیز دارد که نباید از آن‌ها چشم‌پوشی کند.
۳) به پرسش‌هایی که همواره ویژگی آزادی به همراه دارد، باید با توجه به ارزش‌های جهان‌شمول دیگر مانند معنویت، مسئولیت و عقلانیت پاسخ داده شود تا معنای آن مشخص گردد. ـ فرهنگ جهانی باید از معنویت برخوردار باشد تا توانایی پاسخ مناسب به پرسش‌ها و نیازهای متغیر بشر را داشته باشد، در صورت عدم وجود معنویت، بشر به بحران‌های روحی و روانی دچار خواهد شد.
۴) آزادی همواره دو پرسش به همراه دارد آزادی از که؟ آزادی برای که؟ زیرا آزادی همواره رهایی از یک امر برای رسیدن به امری دیگر است. ـ آدمی دربارهٔ مرگ و زندگی خود پرسش‌های بنیادینی دارد که باید به آن‌ها پاسخ داده شود و علاوه بر نیازهای مادی، نیازهای معنوی هم دارد که اگر صرفاً به نیازهای مادی پاسخ داده شود و از نیازهای معنوی چشم‌پوشی گردد، بشر را به بحران‌های روحی و روانی گرفتار می‌سازد.

۳۵- به‌ترتیب پاسخ پرسش‌های زیر کدام است؟

ـ کدام عبارت دربارهٔ مدینهٔ فاسقه فارابی نادرست است؟
ـ آرمان‌ها و ارزش‌های صهیونیسم چگونه است؟
ـ در کدام گزینه به‌ترتیب، مثالی برای فرهنگی با گسترهٔ جغرافیایی وسیع (جهانی) و برای فرهنگی غیرجهانی و قومی ذکر شده است؟

۱) ارزش‌ها و آرمان‌های آن‌ها مطابق نیازهای فطری است اما رفتارهایشان همسو با حق نیست. ـ کانون ثروت و قدرت را مورد توجه قرار می‌دهد. ـ مسیحیت / ژاپن
۲) جامعه‌ای است که عقاید و ارزش‌ها و هنجارهای آن مطابق حق نیست. ـ در خدمت نژاد خاصی است و دیگران را در خدمت به آن نژاد به کار می‌گیرد. ـ اسلام / مغول
۳) فرهنگی است که ارزش‌ها و عقاید و هنجارهای آن مطابق نیازهای فطری هستند. ـ کشورها را در خدمت ثروت و قدرت به کار می‌گیرد. ـ یهودیت / مغول
۴) در مدینهٔ فاسقه ارزش‌های جهان‌شمول وجود ندارد و رفتار اعضای آن با عقاید و ارزش‌هایشان هماهنگ نیست. ـ با رویکرد دنیوی خود دیگران را در خدمت به نژاد خاصی به کار می‌گیرد. ـ مسیحیت / سرخپوستان

https://konkur.info

۳۶- به‌ترتیب، کدام گزینه با جدول مقابل مرتبط است؟

د	ب	ج	فرهنگ‌های جبرگرا
تولید محصولات تراریخته	پیشگیری از تفرقه میان جوامع و تباه شدن منابع و امکانات بشر	پیدایش عرفان‌های دروغین	الف

ـ عقلانیت سطح دو

ـ در طالع‌بینی، خصوصیات خلقی و رفتاری افراد تحت تأثیر موقعیت اجرام آسمانی و زمان تولد آن‌ها تصور می‌شود.

ـ عقلانیت سطح یک

ـ عدالت

۱) د ـ الف ـ ج ـ ب ۲) ج ـ الف ـ د ـ ب ۳) د ـ ب ـ الف ـ ج ۴) ب ـ ج ـ د ـ الف

۳۷- اگر یک فرهنگ بر فرهنگی دیگر سلطهٔ نظامی پیدا کند، چه اتفاقی رخ خواهد داد؟

۱) همواره گسترش فرهنگی را نیز به دنبال می‌آورد.

۲) ممکن نیست سلطهٔ فرهنگی را به دنبال داشته باشد.

۳) می‌تواند به سلطهٔ فرهنگی منجر شود.

۴) در صورتی که قوم مهاجم از قدرت نظامی بالایی برخوردار باشد، به سلطه فرهنگی منجر می‌شود.

۳۸- در میان موارد زیر گزینه نادرست را انتخاب کنید.

۱) اگرچه بناها و سنگ‌نوشته‌هایی از سلوکیان در ایران به‌جا مانده، اما حضور نظامی آنان منجر به بسط فرهنگی آنان نشد.

۲) تأثیرپذیری مغول از فرهنگ اسلام به‌گونه‌ای بود که غازان خان، اسلام را دین رسمی اعلام کرد.

۳) مردم جامعهٔ تغلب ناچارند که از چیرگی بر یکدیگر خودداری کنند زیرا به یکدیگر نیاز دارند.

۴) فرهنگ غرب در پنج قرن اخیر اشکال مختلفی از فرهنگ را پدید آورده است.

۳۹- از سلطهٔ غرب با چه عنوان‌هایی یاد شده است و چه عاملی باعث شد تا مردم دیگر کشورها هویت خود را در حاشیهٔ جهان غرب بازخوانی و بازسازی کنند؟

۱) ناسیونالیسم و تهاجم فرهنگی ـ پذیرفتن برتری فرهنگی جهان غرب

۲) ناسیونالیسم و تهاجم فرهنگی ـ حرکت در مسیر ترسیم شده توسط غرب

۳) امپریالیسم و استعمار ـ پذیرفتن برتری فرهنگی جهان غرب

۴) امپریالیسم و استعمار ـ حرکت در مسیر ترسیم شده توسط غرب

۴۰- هر یک از عبارات زیر، با کدام مفاهیم ارتباط دارند؟

ـ علت نسل‌کشی اروپاییان در قارهٔ آمریکا

ـ شکل‌گیری جنبش‌های استقلال‌طلبانه در کشورهای مستعمره

ـ آشکار بودن استعمارگران و مجریان

ـ شبیخون فرهنگی و تهاجم فرهنگی

۱) پیشرفت در زمینه‌های دریانوردی ـ استعمار نو ـ استعمار فرانو ـ استعمار نو

۲) تأمین سلطهٔ خود ـ استعمار نو ـ استعمار نو ـ استعمار فرانو

۳) تأمین سلطهٔ خود ـ از بین رفتن تدریجی استعمار کهن و ظهور اشکال جدید ـ استعمار کهن ـ استعمار فرانو

۴) پیشرفت در زمینه‌های دریانوردی ـ از بین رفتن تدریجی استعمار کهن و ظهور اشکال جدید ـ استعمار کهن ـ استعمار فرانو

https://konkur.info

روان‌شناسی

پاسخ‌گویی به سؤال‌های این درس برای همهٔ دانش‌آموزان اجباری است.
وقت پیشنهادی: ۱۰ دقیقه

روان‌شناسی: تعریف و روش مورد مطالعه
صفحه‌های ۸ تا ۳۳

۴۱- کدام عبارت نشان‌دهندهٔ تعریف عملیاتی افسردگی است؟

۱) اختلالی است که فرد مبتلا به آن دارای علائمی از قبیل خلق پایین است.

۲) یکی از شایع‌ترین اختلالات روانی است که با احساس غم و اندوه همراه است.

۳) متغیری است که به‌وسیلهٔ آزمون بک سنجیده می‌شود.

۴) مجموعه‌ای از حالات مختلف روحی و روانی است که با دوری از فعالیت‌های روزمره همراه است.

۴۲- کدام‌یک از بیان‌های زیر، یک فرضیهٔ تحقیقی است؟

۱) محبت به پدر و مادر قطعاً باعث کاهش اضطراب و استرس دانش‌آموزان سنین ۶ تا ۱۸ ساله می‌شود.

۲) چطور می‌توان اثر منفی صداهای پیرامونی مکان مطالعه را بر روی عملکرد یادگیری و یادآوری کاهش داد؟

۳) مشاهدهٔ برنامه‌های ماهواره‌ای خارجی موجب افزایش دروغ‌گویی فرزندان پسر و دختر خانواده‌های شهر تهران می‌شود.

۴) طبق نظر جامعه‌شناسان میان تحصیلات پدر و مادر در خانواده‌های اجاره‌نشین با پیشرفت تحصیلی دانش‌آموزان مقطع ابتدایی آنان رابطه‌ای وجود دارد.

۴۳- بلافاصله پس از کدام مرحلهٔ شناخت، از اطلاعات موجود در حافظه‌مان استفاده می‌کنیم؟

۱) تعبیر و تغییر محرک انتخاب‌شده
۲) انتخاب یک یا چند محرک احساس‌شده
۳) دریافت و فهم بیشتر اطلاعات
۴) محفظهٔ نگهداری از تفسیرها

۴۴- کدام گزارهٔ علمی زیر، مبین مفهوم تبیین است؟

۱) زمانی که موتور بیش از حد داغ کند، احتمال آسیب‌دیدن آن بیشتر می‌شود.

۲) استفاده از ترمز اضطراری در بسیاری از مواقع موجب کاهش حوادث می‌شود.

۳) خواب‌آلودگی باعث بسیاری از تصادفات جاده‌ای است.

۴) از آلیاژ فولادی در صنعت خودروسازی استفاده می‌شود که بسیار پرکاربرد است.

۴۵- در جلسهٔ شورای آموزش و پرورش که به منظور بررسی نتایج آزمون‌های نهایی تشکیل شده بود هر یک از افراد حاضر راهکارهای متفاوتی را برای بهبود عملکرد دانش‌آموزان ارائه دادند. راهکارهای مطرح شده، آن‌چنان متنوع و متعدد بودند که انتخاب راهکار درست از میان آن‌ها به چالش بزرگی برای حاضرین تبدیل شد. با توجه به اهداف علم روانشناسی، کدام‌یک از گزینه‌های زیر می‌تواند متضمن انتخاب درست برای بهبود عملکرد دانش‌آموزان باشد؟

۱) شناخت درست شرایط دانش‌آموزان و دلایل کسب نمرات آن‌ها

۲) بررسی دقیق موانع تحقق هر یک از راهکارها

۳) برآورد هزینه‌های مورد نیاز برای اجرایی شدن آن‌ها

۴) مرور دلایل شکست راهکارهای استفاده شده تا به امروز

https://konkur.info

۴۶- کدام گزینه اشارهٔ بهتری به روش علمی دارد؟

۱) با موادی سروکار داریم که عمدتاً تغییر نمی‌کنند.

۲) رسیدن به نتیجهٔ صحیح مهم‌تر از فرایند کار است.

۳) حتی الامکان از مفاهیم عددی در توصیف آن‌ها استفاده می‌شود.

۴) سهولت اندازه‌گیری در اولویت‌ها قرار ندارد.

۴۷- درست (د) یا نادرست (ن) بودن هر یک از گزاره‌های زیر به‌ترتیب، در کدام گزینه آمده است؟

ـ بیش از هر روشی، افراد عادی جامعه با پرسش‌نامه‌های روان‌شناختی مواجه شده‌اند.

ـ مشاهده می‌تواند از طریق فیلم‌برداری و توصیف تصاویر ویدئویی باشد.

ـ مصاحبهٔ روان‌شناختی باید تا جای ممکن از تعصب و پیش‌داوری به دور باشد.

ـ ساخت آزمون‌ها بسیار دشوار بوده و پس از ساخت باید به دست افراد متخصص اجرا شوند.

۱) د ـ ن ـ ن ـ ن ۲) ن ـ د ـ د ـ د ۳) د ـ ن ـ د ـ ن ۴) ن ـ د ـ ن ـ د

۴۸- کدام گزینه به روش متفاوتی در جمع‌آوری اطلاعات اشاره دارد؟

۱) صلاح است که در این روش، افراد از تجربهٔ کافی برخوردار باشند.

۲) این روش یکی از روش‌های از پیش تعیین‌نشده محسوب می‌شود.

۳) این روش باید دارای شرط تکرارپذیری نتایج باشد.

۴) باید به صورت دقیق اندازه‌گیری را انجام دهد.

۴۹- در رابطه با اهداف علم روان‌شناسی کدام گزاره نادرست است؟

۱) پیش‌بینی و کنترل موفق، علت توصیف و تبیین دقیق است.

۲) اهداف علم روان‌شناسی مشابه سایر علوم تجربی است.

۳) روان‌شناسان غالباً تحت تأثیر پیش فرض‌ها، نظریات پذیرفته شده در هر علم، ارزش‌ها و همچنین جهت‌گیری‌های موجود در ذهن خویش هستند.

۴) این احتمال وجود دارد که در رابطه با یک موضوع، تبیین‌های متفاوت و در عین حال صحیحی وجود داشته باشد.

۵۰- دونالد وینیکات از طریق مقایسهٔ رفتارها و حرکات نوزادان به این نتیجه رسید که میزان و کیفیت در آغوش گرفته شدن نوزاد در دو ماههٔ نخست زندگی تأثیر فراوانی بر برداشت او از امنیت دنیای بیرونی داشته و بر ابعاد مختلف رشد او تاثیر به‌سزایی دارد. در نظر او کودکانی که به اندازهٔ کافی از آغوش باکیفیت برخوردار بوده‌اند، در مسیر رشد خود، در کنار شباهت‌های فراوان، تفاوت‌هایی را نیز در مقایسه با کودکان محروم از این آغوش تجربه می‌کنند. او از کدام‌یک از منابع کسب آگاهی و معرفت بهره جسته است؟

۱) روش شهودی ۲) روش علمی ۳) عقل ۴) استناد به صاحب‌نظران

https://konkur.info

عربی، زبان قرآن (۲)

پاسخ‌گویی به سؤال‌های این درس برای همهٔ دانش‌آموزان اجباری است.
وقت پیشنهادی: ۱۰ دقیقه

مَواعِظُ قَيِّمَةٌ
صِناعَةُ التَّلميعِ فِي الْأَدَبِ الْفارِسِيِّ
درس‌های ۱ و ۲
صفحه‌های ۱ تا ۳۰

■■ عيِّن الأنسب للجواب عن التّرجمة من أو إلى العربيّة (۵۱ - ۵۵)

۵۱- ﴿ مَن بَعثَنا مِن مَرقدنا هذا ما وَعدَ الرَّحمنُ و صَدَقَ المُرسَلون ﴾:

۱) چه کسی ما را از خوابگاه‌هایمان برانگیخت، این همان است که خدای رحمان وعده داد و رسولان راست گفته‌اند!

۲) کسی که ما را از آرامگاهمان برانگیخت، این همان است که خداوند رحمان وعده داد و فرستادگان راست گفته‌اند!

۳) چه کسی ما را از آرامگاهمان برانگیخت، این همان است که خدای رحمان وعده داده و فرستادگان او راست گفتند!

۴) چه کسی ما را از خوابگاهمان برانگیخت، این همان است که خداوند رحمان وعده داده و پیامبران راست گفتند!

۵۲- « في أحد الأيّام أرادَ أحد أصدقائي أن يُجَرّبَ الّذي جَرَّبَه في السّنوات الماضية مرَّة أُخرى ولكنَّه حَلَّت به النَّدامة!»: در یکی از روزها .....

۱) یکی از دوستانم خواست یک بار دیگر بیازماید کسی را که در سال‌های گذشته آزموده، ولی پشیمانی او را فراگرفت!

۲) یکی از دوستانم خواست کسی را که در سال‌های گذشته آزموده، یک بار دیگر بیازماید و پشیمانیِ او را پذیرفت!

۳) از یکی از دوستانم خواست کسی را که در سال‌های گذشته آزموده یک بار دیگر بیازماید، ولی او پشیمان شد!

۴) یکی از دوستان من می‌خواست یک بار دیگر بیازماید کسی را که در سال‌های گذشته آزموده، ولی پشیمانی او را فراگرفت!

۵۳- « الرَّجلُ الّذي هامَ في الفَلاة كان يُفتِّشُ عن المَصانع و رَجا أن يَجدَها!»:

۱) مردی که در بیابان‌ها سرگردان و تشنه شد در جست‌وجوی آب‌انبارهاست و امیدوار است که آن‌ها را بیابد!

۲) آن مرد در بیابان تشنه و درمانده شد و به دنبال آب‌انبار می‌گشت و امید داشت که آن را پیدا کند!

۳) مردی که در بیابان تشنه و درمانده شد به دنبال آب‌انبارها می‌گشت و امید داشت که آن‌ها را پیدا کند!

۴) مردی در بیابان سرگردان و تشنه شده بود و در جست‌وجوی آب‌انبارها بود و امیدوار بود که آن را پیدا کند!

۵۴- عيّن الصّحيح:

۱) اقصِد في ثلاثةٍ؛ إنفاق المال، قَول كلّ ما تَعرف، و تَصديق كلّ ما يُقال!: در سه چیز میانه‌روی کن؛ بخشیدن مال، گفتنِ هرچه می‌دانی، و باورکردن هرچه گفته می‌شود!

۲) نَرجو أيّها الملك أن تَبني لنا سدّاً يَمنع العداةَ من الوصول إلى هُنا!: ای پادشاه؛ از تو می‌خواهیم برایمان سدّی بسازی که مانع رسیدن دشمن به اینجا شود!

۳) قرأ الأستاذُ أمام طلّابه نَماذج من الآيات التّربويّة ليَهتدي كلٌّ مِنهم!: استاد مقابل دانشجویانش نمونه‌هایی از آیات تربیتی را خواند تا هر یک از آنان را راهنمایی کند!

۴) مصنعٌ يَعمل فيه أخي الأكبر مُنتِج هذه النّظّارات الشّمسيّة!: کارخانه‌ای که برادر بزرگترم در آن کار می‌کند، این عینک‌های آفتابی را تولید می‌کند!

https://konkur.info

۵۵- عيّن الصّحيح: «ساعتی اندیشیدن بهتر از عبادت هفتاد سال است!»

۱) ساعة للتفكُّر خير من عبادة سبعة سنة!

۲) تفكُّر ساعة خير من عبادة سبعين سنة!

۳) ساعة من التفكُّر أفضل من عبادة سبع سنوات!

۴) التفكُّر لساعة واحدة أفضل من العبادة أكثر من سبعين سنة!

۵۶- عيّن الخطأ حسب المعنى و المفهوم:

۱) يَجب أن لا نَرفَعَ أصواتنا فَوقَ صَوتِ مَن نتكلّمُ مَعَه! ۲) عَلَينا أن نُحافِظَ على أداءِ الصّلاة في وَقتِها!

۳) الإعجابُ بالنّفس عملٌ مقبولٌ عندَ النّاس! ۴) لا تَعمُرُ الحكمةُ في قَلبِ جميعِ النّاس!

۵۷- عيّن الخطأ في ضبط حركات الحروف أكثَر من الباقي:

۱) اللّهُمَّ كَما حَسَّنتَ خَلقي فَحَسِّن خُلُقي!

۲) إيّاكَ وَ مُصادِقَةَ الكَذّابِ فَإنَّهُ كَالسَّرابِ يُقَرِّبُ عَلَيكَ البَعيدَ!

۳) الشُّعَراءُ الإيرانيّونَ أَنشِدَوا أبياتاً مَمزوجَةً بِالعَرَبيَّةِ سَمَّوها بِالمُلَمّعِ!

۴) يُحِبُّ الآباءُ وَ الأُمَّهاتُ أولادَهم وَ لِذلِكَ يُرشِدونَهُم إلَى الفُنونِ النّافِعَةِ وَ الإبتَعادِ عَنِ الأراذِلِ!

۵۸- عيّن العبارة الّتي ما جاء فيها من المفردات المتضادّة:

۱) قد جاء في الأحاديث أنّ شرّ النّاس من لا يعتقد الأمانة و لا يجتنب الخيانة!

۲) عليكم بالمحاولة و الإبتعاد عن الأراذل و التّقرّب إلى الأفاضل في الحياة!

۳) الصّديق الصّدوق مَن يَنصَحُك في عيوبك و يُعَرِّفك بالأعمال الصّالحة!

۴) إيّاك و مصادقةَ الّذي يُقرّبُ عليك البعيدَ و يُبعّد عليك القريبَ!

۵۹- عيّن ما فيه اسم يدلّ على الرّجحان:

۱) لا عُوقِب الأحمَقُ بمثلِ السّكوتِ عنه! ۲) ما أرضَى المؤمنُ ربَّه بمثل الحلم!

۳) شاهدنا أربع مُمرّضات لهنّ لباس أبيض! ۴) سوقُ مشهد مِن أعاظم الأسواق في بلادنا!

۶۰- عيّن ما فيه إسم الفاعل و اسم المفعول معاً:

۱) أستَعينُ بِذلك الباحث المُؤمن في كتابَة مَقالاتي! ۲) يُطالِعُ طالِبُ الصّفّ الذَّكيّ دروسَ المَدرسَةِ بدقّة!

۳) اِستَشارَ الرّجل المَحزون أحَد الأصدقاء حَولَ مَشاكله! ۴) قُمتُ بِجَمع مَحصولِ مَزرَعتي بِمُساعدَة جيراني!

https://konkur.info

عربی، زبان قرآن (۱)

پاسخ‌گویی به سؤال‌های این درس برای همهٔ دانش‌آموزان اجباری است.
وقت پیشنهادی: ۱۰ دقیقه

ذاکَ هوَ اللّهُ
إنَّکُم مَسؤولونَ
درس‌های ۱ و ۲
صفحه‌های ۱ تا ۲۲

■■ عيِّن الأنسب للجواب عن التّرجمة أو المفهوم من أو إلى العربيّة (۶۱ - ۶۶)

۶۱- ﴿ وَاعمَلوا صالِحاً إنّي بِما تَعملون عليمٌ ﴾:

۱) کارهای نیک انجام دهید قطعاً من به آنچه انجام می‌دهید دانا هستم!

۲) کار نیکو انجام دهید همانا من به آنچه انجام می‌دهند دانا هستم!

۳) کار نیک انجام دهید قطعاً من به آنچه انجام می‌دهید آگاه هستم!

۴) کار نیک انجام دادند همانا من به کارهایی که انجام می‌دهید آگاهم!

۶۲- « كلّ يَومٍ يركبُ المعلّم السيّارةَ في السّاعة السّابعة و النّصف حتّى يصلَ إلى مَدرسته في الثّامنة إلّا رُبعاً!»:

۱) معلّم همه‌روزه ساعت هفت و نیم سوار ماشینش می‌شود تا در ساعت یک ربع به هشت به مدرسه‌اش برسد!

۲) معلّم هر روز ساعت هفت و نیم سوار ماشین می‌شود تا در ساعت هشت و ربع به مدرسه‌اش برسد!

۳) هر روز ساعت هفت و نیم معلّم سوار ماشین می‌شود تا یک ربع مانده به هشت به مدرسه‌اش برسد!

۴) ساعت هفت و نیم هر روز معلّم سوار ماشین می‌شد تا در ساعت هشت و ربع به مدرسه‌اش رسیده باشد!

۶۳- « اِغبرَّت الأرضُ فأنزَل مَن أوجَد السّماواتِ و الأرضَ مِن الغيوم السّوداء أمطاراً، فَصيَّر الأرضَ مُخضرّةً!»:

۱) زمین را تیره گردانید پس از ایجاد آسمان‌ها و زمین از ابرهای سیاه‌رنگ باران‌ها بارید، پس زمین سرسبز شد!

۲) زمین غبارآلود شد پس کسی که آسمان‌ها و زمین را پدید آورد، از ابرهای سیاه باران‌هایی فروفرستاد و زمین سرسبز گردید!

۳) کسی که آسمان را آفرید و زمین را تیره گردانید و از ابرهای سیاه باران‌هایی فروفرستاد، زمین را سرسبز گرداند!

۴) زمین غبارآلود شد پس آن که آسمان‌ها و زمین را پدید آورد، از ابرهای سیاه باران‌هایی فروفرستاد و زمین را سرسبز گردانید!

۶۴- عيّن الخطأ:

۱) اِقتراحُ اسم جديد لِهذا الشّارع صَعبٌ،: پیشنهاد اسم جدیدی برای این خیابان سخت است،

۲) نحنُ لا نقبلُ كثيراً مِن الأسامي،: نام‌های فراوانی هست که ما نمی‌پذیریم،

۳) فَهي مسؤوليّة مُشتركة للمُواطنين،: پس آن مسئولیتی مشترک برای شهروندان است،

۴) أ ليسَ من المُناسبِ كتابةُ إعلان؟!: آیا نوشتن یک اعلامیّه مناسب نیست؟!

۶۵- عيّن الصّحيح: «اعتراض‌های مسافران موجب شد که مدیر جوان هتل، هشتاد درصد از اتاق‌های هتل را به کولر مجهّز کند!»

۱) اِعتراضاتُ المُسافرة سَبَّبَت أن يُجَهّز مُدير الفُندُق الشّابّ ثَمانية في المائة مِن غُرَف الفُندُق بِمُكَيّف الهَواء!

۲) سَبَّبَت اِعتراضاتُ المُسافرات أن يُجَهّز مُدير الفُندُق الشّابّ ثَمانينَ حُجرةً مِن مئة حُجرات الفُندُق بِمُكَيّف الهَواء!

۳) اِعتراضاتُ المُسافرينَ سَبَّبَت أن يُجَهّز مُدير الفُندُق الشّابّ ثَمانينَ في المئة مِن حُجرات الفُندُق بِمُكَيّف الهَواء!

۴) سَبَّبَت اِعتراضاتُ المُسافرَينِ أن يُجَهّز مُدير الفُندُق الشّابّ ثَماني غُرَف الفُندُق الكَبير بِمُكَيّف الهَواء!

https://konkur.info

۶۶- عيّن الخطأ في المفاهيم:

۱) ﴿ يَتَفَكَّرونَ في خَلق السَّموات و الأرض، رَبّنا ما خَلَقتَ هذا باطلاً ﴾:

آن‌ها که به آسمان همی فکر کنند گویند که نیست از سر هیچ و هوس

۲) «أُطلبوا العلمَ و لَو بِالصّين فإنَّ طلبَ العلم فريضةٌ!»: در پی علم دین بباید رفت اگرت تا به چین بباید رفت

۳) «إنّكم مسؤولون حتّى عن البِقاع و البَهائم!»: امانت است طبیعت به دست انسان‌ها!

۴) «العبادةُ عشرةُ أجزاء تسعة منها في طلب الحلال!»: عبادت به اخلاص نیت نکوست وگرنه چه آید ز بی مغز پوست

۶۷- عيّن الخطأ عن توضيح المُفردات:

۱) الدّواء: شيءٌ يَستفيدُ منه المَرضى عند المَرض!

۲) المَواطِن: هي الأماكن الّتي يَعيشُ كُلُّ شَخصٍ فيها!

۳) الغابة: أرضٌ واسعةٌ مملوءةٌ بِالأشجار الكَثيرة المُختلفة!

۴) النّضرة: صفةٌ يُستَعملُ لأيِّ شيءٍ لَيسَ طازجاً!

۶۸- عيّن الصّحيح في استخدام الضّمير المناسب لِفعل «أخبر»:

۱) لا تُخبِرْنا بما حَدَثَ في الشّارع! (نحن) ۲) لا تُخبِرونا بما حَدَثَ في الشّارع! (هم)

۳) ما أخبَرَنا بما حَدَثَ في الشّارع! (هو) ۴) ما أخبَرْنا بما حَدَثَ في الشّارع! (أنت)

۶۹- عيّن الصّحيح للفراغات (حسبَ قواعد العدد و المعدود):

عندي أربعة . . . . . و أُختان . . . . . اشتروا لي . . . . . في حفلة يوم ميلادي.

۱) اَخوينِ / اثنتان / واحداً سواراً ۲) اِخوة / اثنتان / سواراً واحداً

۳) اِخوة / اثنان/ سواراً واحداً ۴) اِخوان / اثنان / واحداً سواراً

۷۰- عيّن الصّحيح في استخدام أسماء الإشارة:

۱) أُنظُر إلى ذلك الشّمس الّتي حرارتها مُنتشرة في الجوّ!

۲) هؤلاء الطّالبات يكتبن تمارينهنّ الدّراسيّة في الصّفّ!

۳) هذان اخوان يذهبون إلى الملعب و يُشجّعون فريقَهم الفائز!

۴) هذه البنات يذهبن إلى تلك المكتبة ليُطالعن دروسهنّ!

https://konkur.info

فلسفهٔ یازدهم

پاسخ‌گویی به سؤال‌های این درس برای همهٔ دانش‌آموزان اجباری است.
وقت پیشنهادی: ۱۰ دقیقه

فلسفه و ابعاد آن
(چیستی فلسفه، ریشه و شاخه‌های فلسفه)
صفحه‌های ۱ تا ۱۸

۷۱- کدام گزینه یک پرسش فلسفی است؟

۱) معرفت‌شناسی چگونه دانشی است؟
۲) فلسفه احکام الهی چیست؟
۳) جهان به کدامین سو می‌رود؟
۴) تعریف و استدلال چگونه تعریف می‌شود؟

۷۲- کدام مورد الزاماً از مراحل تفکر فلسفی محسوب نمی‌شود؟

۱) مواجهه با مجهولات و مسئله‌های مهم
۲) طرح پرسش‌های فلسفی
۳) رجوع به معلومات و تفکر در اندوخته‌ها
۴) رسیدن به دریافت فلسفی

۷۳- کدام گزینه در مورد سومین معنای کلمهٔ فلسفه درست است؟

۱) معادل معنای عامِ دانش است و طیف زیادی از علوم را شامل می‌شود.
۲) در تقسیم‌بندی ارسطویی به دو قسمت علمی و نظری تقسیم می‌شود.
۳) از حیث موضوع منحصر به فرد است ولی روشش با برخی علوم مشابه است.
۴) دانشی خاص است که به سه قسمت اولی، وسطی و سفلی تقسیم می‌شود.

۷۴- علت اینکه مباحث فلسفی پایه و اساس مباحث سایر علوم به‌شمار می‌آیند چیست؟

۱) فلسفه به بررسی اصل وجود و حقیقت جهان، طبیعت و انسان می‌پردازد.
۲) فلسفه دربارهٔ یک موجود خاص بحث می‌کند.
۳) فیلسوف دربارهٔ ویژگی‌های موجودات صحبت می‌کند.
۴) فیلسوف به مسائل بنیادی موجودات و فضایل آن‌ها می‌پردازد.

۷۵- چرا در حل مسائل فلسفی نمی‌توان از حواس یا آزمایش بهره برد؟

۱) فقط توانایی عقل و استدلال عقلی در این زمینه کارساز است.
۲) استفاده از حواس به‌دلیل خطاپذیری راهگشا نیست.
۳) مسائل فلسفی به اصل و اساس جهان و انسان مربوط هستند.
۴) روش تجربی اختصاص به علوم تجربی همچون فیزیک و شیمی دارد.

https://konkur.info

۷۶- کدام گزینه در مورد آن بخشی از فلسفه که در مورد احکامی همچون علیت بحث می‌کند صحیح است؟

۱) یکی از دو بخش اصلی فلسفه را تشکیل می‌دهد.

۲) از حیث موضوع عام‌تر از تمامی علوم دیگر است.

۳) بخشی که به معرفت انسان می‌پردازد فرع بر آن است.

۴) یکی از فلسفه‌های مضاف است و ریشه در بخش اصلی فلسفه دارد.

۷۷- وجه تمایز فلسفه‌های مضاف از یکدیگر چیست؟

۱) موضوع ۲) هدف ۳) فایده ۴) مسئله

۷۸- موضوع کدام گزینه بنیادی‌تر از سایر گزینه‌هاست؟

۱) انسان ذاتاً به زندگی اجتماعی نیاز دارد.

۲) هستی یک وجود بی‌انتهاست و حد و مرزی ندارد.

۳) تاریخ انسان از قانونمندی خاصی پیروی می‌کند.

۴) برخی از فضائل اخلاقی ذاتاً ارزشمند هستند.

۷۹- کدام گزاره، توصیف صحیحی از شاخه‌های فلسفه است؟

۱) فلسفه‌های مضاف، مسائل بنیادین فلسفی را وارد حیطه‌های گوناگون علوم می‌کنند.

۲) هر شاخه از فلسفه، قسمتی از فلسفه است که بنیان آن را یکی از شاخه‌های علوم می‌سازد.

۳) هستی‌شناسی، پل ارتباطی میان فلسفه‌های مضاف و دانش‌های بشری است.

۴) هستی‌شناسی، بخش اصلی فلسفه است که ریشه و شاخه‌های فلسفه را دربرمی‌گیرد.

۸۰- کوشش اصلی فلسفه در حوزهٔ اخلاق، کدام گزینه می‌تواند باشد؟

۱) تعریف و تبیین مفاهیم اخلاقی

۲) بررسی درستی یا نادرستی گزاره‌های اخلاقی

۳) تعیین بایدها و نبایدهای اخلاقی

۴) یافتن مبانی عقلانی علم اخلاق

https://konkur.info

اقتصاد

پاسخ‌گویی به سؤال‌های این درس برای همهٔ دانش‌آموزان اجباری است.
وقت پیشنهادی: ۱۰ دقیقه

اصول انتخاب در کسب و کار
(درس اول تا چهارم)
صفحه‌های ۱ تا ۴۲

۸۱- پاسخ صحیح سؤال‌های زیر در کدام گزینه به‌درستی ذکر شده است؟

الف) به‌ترتیب، هر یک از موارد «خود را با شرایط بازار وفق می دهند.»، «توانایی حل مسئله را دارند.» و «منابع را به شکل کارایی مدیریت و هماهنگ می‌کنند.» به کدام ویژگی کارآفرینان موفق اشاره دارد؟

ب) کدام گزینه در مورد «کارآفرینی و کسب‌وکار» درست است؟

۱) الف) سازمان‌دهنده ـ یادگیرنده ـ نوآور ب) کارآفرین کسی است که با نوآوری و خطرپذیری، محصولات جدیدی تولید و عرضه می‌کند یا راه‌های جدیدی برای تولید کشف می‌کند.

۲) الف) سازمان‌دهنده ـ یادگیرنده ـ نوآور ب) کارآفرین برای راه‌اندازی کسب و کارش به سرمایهٔ مالی زیادی نیاز دارد و باید بداند که همواره در کارش با موفقیت روبه‌رو می‌شود.

۳) الف) یادگیرنده ـ پرانگیزه ـ سازمان‌دهنده ب) بسیاری از کسب و کارهای نوپا عمر کوتاهی دارند؛ به طوری که تنها نیمی از آنها می‌توانند از شش سالگی عبور کنند و به کارشان ادامه بدهند.

۴) الف) یادگیرنده ـ پرانگیزه ـ سازمان‌دهنده ب) کارآفرین باید اتخاذ تصمیمات مناسب دربارهٔ مسائلی مانند موقعیت شرکت، پیشنهاد محصول، قیمت‌گذاری و تبلیغات را به متخصصان آن واگذار کند و در این خصوص مداخله‌ای نکند.

۸۲- با توجه به اطلاعات زیر که مربوط به یک کارگاه تولیدی است، نتیجه عملکرد این کارگاه در طی یک سال گذشته چگونه بوده است؟

الف) اجارهٔ کارگاه، ۶۰ میلیون ریال در سال

ب) خرید ماشین‌آلات، ۸ برابر اجارهٔ سالانهٔ کارگاه

ج) خرید مواد اولیهٔ موردنیاز سالانه، سه برابر اجارهٔ سالانهٔ کارگاه

د) درآمد سالانهٔ حاصل از فروش محصولات، ۱۵ برابر خرید مواد اولیهٔ مورد نیاز سالانه

هـ) پرداخت حقوق، ۴۵۰ میلیون ریال در سال

۱) **۱,۶۳۰** میلیون ریال سود ۲) **۱,۵۳۰** میلیون ریال سود ۳) **۱,۶۳۰** میلیون ریال ضرر ۴) **۱,۵۳۰** میلیون ریال ضرر

محل انجام محاسبات

https://konkur.info

۸۳- مؤسسان یک شرکت سهامی کشت و صنعت، با توجه به اینکه برداشت از سفره‌های آب زیرزمینی باعث فرونشست زمین می‌شود، تصمیم گرفتند از آب‌های جاری روی زمین با پمپاژ آب و تکنولوژی‌های نوین استفاده کنند، که نیاز به سرمایه‌گذاری و تأمین منابع مالی دارند. از این‌رو با بانک کشاورزی با دادن ۵۱ هزار سهم از کل سهام شرکت مشارکت می‌کنند. با توجه به اطلاعات جدول زیر:

الف) ارزش کل سرمایهٔ شرکت سهامی کشت و صنعت چقدر است؟

ب) سهم بانک کشاورزی از سود شرکت، چند میلیون تومان است؟

تعداد کل سهام منتشر شده توسط شرکت	۱۰۰ هزار سهم
ارزش هر سهم	۱۰,۰۰۰ تومان
سود به‌دست آمده در پایان سال مالی	۲۰ میلیارد تومان

۱) الف) ۱۰ میلیارد تومان ب) ۱۰,۲۰۰

۲) الف) ۱ میلیارد تومان ب) ۱۲,۰۰۰

۳) الف) ۱۰ میلیارد تومان ب) ۱۲,۰۰۰

۴) الف) ۱ میلیارد تومان ب) ۱۰,۲۰۰

۸۴- هر یک از عبارات زیر، به ویژگی یا مزایا یا معایب کدام نوع از کسب و کار اشاره دارد؟

الف) نهادهایی قانونی، با اهدافی غیرتجاری که کارگران، فرهنگیان و شغل‌های مختلف ایجاد کرده‌اند تا مشکلات مربوط به کار مانند: سطح دستمزد، سختی کار، قانون کار و ... را برطرف کنند.

ب) عده‌ای از برنجکاران منطقه‌ای در شمال کشور برای کوتاه‌کردن دست واسطه‌ها، تصمیم گرفته‌اند شرکتی براساس «یک حق رأی برای هر عضو» راه‌اندازی کنند تا محصول خود را ارزان‌تر به‌دست مصرف‌کنندگان رسانده و خود نیز سود بیشتری ببرند.

پ) فقط یک‌بار در طول سال مالی، مالیات بر درآمد می‌دهند.

ت) بابت گرفتن وکیل و نوشتن اساسنامه، هزینه‌های راه‌اندازی آن بالاست.

۱) الف) تعاونی‌ها ب) مؤسسات غیرانتفاعی و خیریه پ) شرکت‌های سهامی ت) کسب و کار شخصی

۲) الف) مؤسسات غیرانتفاعی و خیریه ب) تعاونی‌ها پ) کسب و کار شخصی ت) شرکت‌های سهامی

۳) الف) مؤسسات غیرانتفاعی و خیریه ب) شرکت‌های سهامی پ) شرکت‌های سهامی ت) کسب و کار شخصی

۴) الف) تعاونی‌ها ب) تعاونی‌ها پ) کسب و کار شخصی ت) شرکت‌های سهامی

محل انجام محاسبات

https://konkur.info

۸۵-

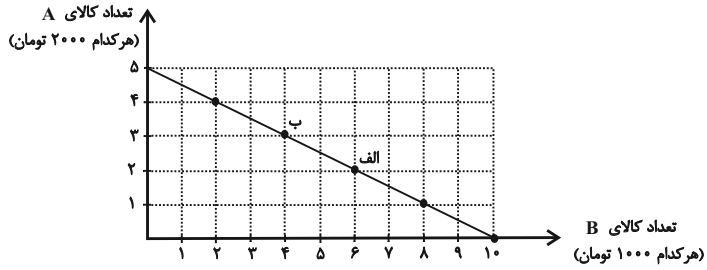

در نمودار زیر نحوهٔ انتخاب بین دو کالای A و B برای فرد نمایش داده شده است. در این صورت:

الف) بودجهٔ این فرد چند تومان است؟

ب) با توجه به این نمودار کدام گزینه نادرست است؟

۱) الف) ۲۰ هزار تومان، ب) اگر فرد تمامی بودجهٔ خود را به خرید کالای **A** اختصاص دهد، می‌تواند ۵ واحد از این کالا را خریداری کند.

۲) الف) ۱۰ هزار تومان، ب) اگر فرد تمامی بودجهٔ خود را به خرید کالای **B** اختصاص دهد، می‌تواند ۱۰ واحد از این کالا را خریداری کند.

۳) الف) ۲۰ هزار تومان، ب) در نقطهٔ (الف) می‌توانیم ۲ واحد بیشتر از کالای **B** در مقایسه با نقطهٔ (ب) خریداری کنیم.

۴) الف) ۱۰ هزار تومان، ب) برای حرکت از نقطهٔ (الف) به (ب) باید از خرید یک واحد کالای **B** صرف نظر کنیم تا بتوانیم سه واحد بیشتر از کالای **A** خریداری کنیم.

۸۶- برای شخصی با دارایی ۱۰۰۰ میلیون ریال، دو فرصت سرمایه‌گذاری وجود دارد که مورد اول، پس از یک سال، بازدهی ۱۰ درصدی خواهد داشت و در مورد دوم پس از یک سال بازدهی برابر با ۱۲ درصد خواهد بود. این فرد کدام مورد سرمایه‌گذاری را انتخاب خواهد کرد و هزینهٔ فرصت این انتخاب چقدر خواهد بود؟

۱) مورد دوم ـ ۱۲۰ میلیون ریال
۲) مورد دوم ـ ۱۰۰ میلیون ریال
۳) مورد اول ـ ۱۲۰ میلیون ریال
۴) مورد اول ـ ۱۰۰ میلیون ریال

۸۷- شخصی که به محض دیدن یک آگهی تبلیغاتی مبنی بر اعمال تخفیف بر روی یک خودروی سواری، مشتاق خرید خودرو شده و مبلغ زیادی را از دیگران قرض می‌کند تا بتواند هزینهٔ خودرو را تقبل نماید، در حالی‌که در چند ماه اخیر مشغول پس‌انداز برای راه‌اندازی یک کسب و کار کوچک بوده است، دچار کدام خطا در تصمیم‌گیری شده است؟

۱) اثرگذاری حقه‌های فروش بر تصمیم‌گیری‌ها، توجه به هزینه‌های هدررفته و خودرأی بودن

۲) اثرگذاری حقه‌های فروش بر تصمیم‌گیری‌ها و بی‌صبری زیاد

۳) بی‌صبری زیاد، خودرأی بودن و چسبیدن به وضعیت فعلی

۴) توجه به هزینه‌های هدررفته و چسبیدن به وضعیت فعلی

محل انجام محاسبات

https://konkur.info

۸۸- فردی می‌خواهد از بین چهار خودروی جدول زیر، یکی را برای خرید انتخاب کند. ستون دوم به منافع داشتن آن خودرو که به صورت عددی درآمده و ستون سوم به قیمت آن خودرو در بازار اشاره دارد. کدام‌یک از خودروها ارزش خرید بالاتری دارد؟

خودرو	منافع خودرو (به میلیون تومان)	قیمت خودرو (به میلیون تومان)
A	۱۴۰	۱۹۰
B	۷۰	۵۰
C	۶۰	۴۵
D	۵۰	۴۰

۱) A ۲) B ۳) C ۴) D

۸۹-

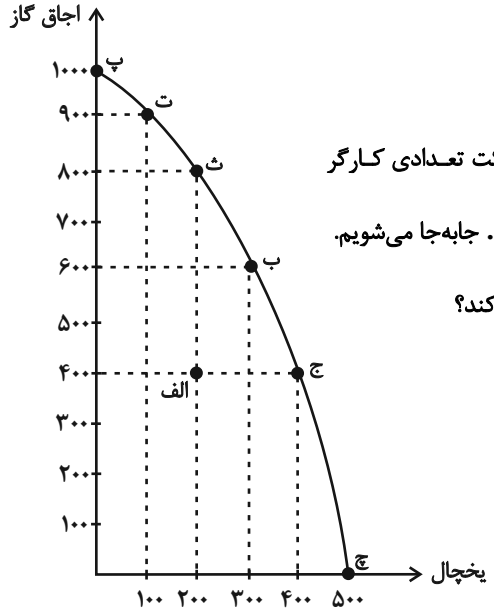

با توجه به منحنی مرز امکانات روبه‌رو که مربوط به یک شرکت تولید لوازم خانگی است که تنها دو کالای اجاق گاز و یخچال را تولید می‌کند، اگر نقطهٔ تولید شرکت، نقطهٔ «ب» باشد، آنگاه:

ـ هزینهٔ فرصت شرکت، برای اختصاص همهٔ منابع به تولید اجاق‌گاز چیست؟

ـ نقطهٔ «الف» زیر منحنی مرز امکانات تولید است و تولید در این نقطه ... است. حال اگر شرکت تعدادی کارگر غیرفعال را تنها برای تولید یخچال بیشتر به‌کار گیرد، در این صورت از نقطهٔ «الف»، به نقطهٔ ... جابه‌جا می‌شویم.

ـ در چه صورت شرکت می‌تواند همزمان ۲۰۰ دستگاه یخچال و ۹۰۰ دستگاه اجاق گاز تولید کند؟

۱) ۱۰۰۰ دستگاه اجاق گاز ـ غیرقابل دستیابی ـ ث ـ رسیدن به کارایی

۲) ۳۰۰ دستگاه یخچال ـ غیرقابل دستیابی ـ ث ـ افزایش منابع

۳) ۳۰۰ دستگاه یخچال ـ ناکارا ـ ج ـ افزایش منابع

۴) ۱۰۰۰ دستگاه اجاق گاز ـ ناکارا ـ ج ـ رسیدن به کارایی

۹۰-

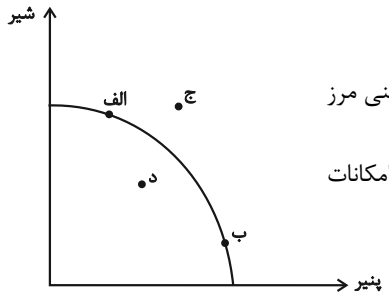

به‌ترتیب، هر یک از شرایط زیر باعث کدام تغییر در منحنی مرز امکانات تولید می‌شود؟

ـ دولت برای خرید شیر، یارانه در نظر می‌گیرد و مقدار شیر درخواستی مصرف‌کنندگان افزایش می‌یابد.

ـ تکنولوژی شیردوش برقی، باعث تولید بیشتر شیر و پنیر می‌شود.

ـ تعدادی از گاوهای شیرده را از دست می‌دهیم.

۱) حرکت در طول منحنی و تولید در نقطهٔ ب ـ حرکت در طول منحنی و تولید در نقطهٔ الف ـ انتقال منحنی مرز امکانات تولید به خارج

۲) حرکت در طول منحنی و تولید در نقطهٔ الف ـ انتقال منحنی مرز امکانات به خارج ـ انتقال منحنی مرز امکانات تولید به داخل

۳) حرکت در طول منحنی و تولید در نقطهٔ ب ـ انتقال منحنی مرز امکانات به خارج ـ نمودار تغییری نمی‌کند.

۴) حرکت در طول منحنی و تولید در نقطهٔ الف ـ نمودار تغییری نمی‌کند. ـ انتقال منحنی مرز امکانات تولید به داخل

محل انجام محاسبات

https://konkur.info

صبح جمعه
۱۴۰۲/۴/۳۰

دفترچهٔ شماره (۲) (دروس اختیاری)

بنیاد علمی آموزشی قلم‌چی

آزمون ۳۰ تیر ماه ۱۴۰۲

دوازدهم انسانی

نام درس	معمولاً دانش‌آموزان در هر رده‌ی ترازی به چند سؤال از هر ۱۰ سؤال پاسخ می‌دهند.					این قسمت را قبل از شروع آزمون پر کنید
	۷۰۰۰	۶۲۵۰	۵۵۰۰	۴۷۵۰	۴۰۰۰	شما به چند سؤال از هر ۱۰ سؤال پاسخ خواهید داد؟
ریاضی و آمار	۶	۴	۳	۲	۱	
علوم و فنون ادبی	۷	۵	۴	۲	۱	
عربی، زبان قرآن	۷	۵	۳	۲	۱	
فلسفهٔ دوازدهم	۷	۶	۴	۲	۱	
جامعه‌شناسی	۷	۶	۵	۳	۲	
منطق	۷	۶	۴	۲	۱	

تعداد سؤال: ۷۰ مدت پاسخ‌گویی: ۸۰ دقیقه

عنوان مواد امتحانی گروه آزمایشی علوم انسانی، تعداد، شمارهٔ سؤال‌ها و مدت پاسخ‌گویی

ردیف	مواد امتحانی	وضعیت پاسخ‌گویی	تعداد سؤال	از شماره	تا شماره	مدت پاسخ‌گویی (به دقیقه)
۱	ریاضی و آمار (۳)	اختیاری	۱۰	۹۱	۱۰۰	۱۵
۲	علوم و فنون ادبی (۳)	اختیاری	۱۰	۱۰۱	۱۱۰	۱۵
۳	عربی، زبان قرآن (۳)	اختیاری	۱۰	۱۱۱	۱۲۰	۱۰
۴	فلسفهٔ دوازدهم	اختیاری	۱۰	۱۲۱	۱۳۰	۱۰
۵	ریاضی و آمار (۱)	اختیاری	۱۰	۱۳۱	۱۴۰	۱۰
۶	جامعه‌شناسی (۱)	اختیاری	۱۰	۱۴۱	۱۵۰	۱۰
۷	منطق	اختیاری	۱۰	۱۵۱	۱۶۰	۱۰

https://konkur.info

ریاضی و آمار (۳)

پاسخ‌گویی به سؤال‌های این درس برای همهٔ دانش‌آموزان اختیاری است.
وقت پیشنهادی: ۱۵ دقیقه

آمار و احتمال
(درس ۱: شمارش)
صفحه‌های ۱ تا ۱۱

۹۱- تعداد حالت‌های پاسخ‌گویی به یک آزمون ۳ سؤالی که هر سؤال ۲ گزینه دارد چند برابر تعداد حالت‌های پاسخ‌گویی به یک آزمون ۳ سؤالی که هر سؤال ۴ گزینه دارد، است؟ (جواب دادن به همهٔ سؤالات الزامی است.)

۱) $\frac{۱}{۴}$ ۲) ۴ ۳) $\frac{۱}{۸}$ ۴) ۸

۹۲-

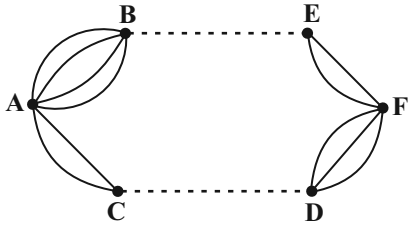

اگر تعداد راه‌ها از شهر C به D را با x و B به E را با y نشان دهیم و شخصی به ۴۶ حالت مختلف بتواند از A به F سفر کند، به‌طوری که از هر شهر دقیقاً یک‌بار عبور کند، حاصل $۳x+۴y$ کدام است؟

۱) ۴۶ ۲) ۳۲
۳) ۲۳ ۴) ۲۶

۹۳- با رقم‌های ۵,۴,۳,۲,۱,۰ چند عدد سه رقمی بزرگتر از ۳۰۰ می‌توان نوشت؟ (بدون تکرار ارقام)

۱) ۱۲۰ ۲) ۸۰ ۳) ۶۰ ۴) ۴۰

۹۴- اگر $\frac{P(n+۱,۵)}{C(n,۴)}=۱۲۰$ باشد، مقدار $C(۸,n-۱)$ کدام است؟

۱) ۱۱۲ ۲) ۵۶ ۳) ۲۴ ۴) ۱۶۸

۹۵- ۸ سکه را پرتاب می‌کنیم. در چند حالت دقیقاً ۳ سکه پشت ظاهر می‌شوند؟

۱) $۸^۳$ ۲) $۳^۸$ ۳) ۲۴ ۴) ۵۶

محل انجام محاسبات

https://konkur.info

۹۶- از بین ۴ سیب سالم و ۳ سیب ناسالم به چند طریق می‌توانیم ۳ سیب را انتخاب کنیم به طوری که تعداد سیب‌های سالم از ناسالم بیشتر باشد؟

۱) ۲۲
۲) ۱۲
۳) ۳۵
۴) ۱۶

۹۷- به چند طریق می‌توان از بین ۵ پسر و ۴ دختر، ۶ نفر را انتخاب کرد به‌طوی که حداکثر ۳ دختر انتخاب شوند؟

۱) ۲۰
۲) ۳۰
۳) ۵۰
۴) ۷۴

۹۸- اگر $(n^{۳})! = ۲۸\times۱۵\times۱۲\times۸$ باشد، حاصل $(\frac{۲}{n})!$ کدام است؟

۱) ۱
۲) ۲
۳) ۶
۴) ۲۴

۹۹- مجموعهٔ $A = \{a,b,c,d,e,f\}$ چند زیر مجموعهٔ سه عضوی دارد که حتماً شامل حرف a و حتماً فاقد حرف f باشد؟

۱) ۴
۲) ۶
۳) ۸
۴) ۱۲

۱۰۰-

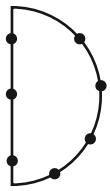

با توجه به شکل، چند مثلث می‌توان تشکیل داد به‌طوری که نقاط داده شده رئوس آن باشد؟

۱) ۳۰
۲) ۳۲
۳) ۳۴
۴) ۳۶

محل انجام محاسبات

https://konkur.info

علوم و فنون ادبی (۳)

پاسخ‌گویی به سؤال‌های این درس برای همهٔ دانش‌آموزان اختیاری است.
وقت پیشنهادی: ۱۵ دقیقه

تاریخ‌ادبیات قرن‌های دوازدهم و سیزدهم
(دورهٔ بازگشت و بیداری)
تا پایان «شعر عصر بیداری»
صفحه‌های ۱۰ تا ۱۸

۱۰۱- کدام گزینه دربارهٔ سرایندهٔ بیت زیر نادرست است؟

«بـــه نـــام خداونـــد بیـــنش‌نگـــار خردآفـــرین، آفـــرینش‌نگـــار»

۱) در مثنوی، قصیده و غزل دست داشته است.

۲) یکی از منظومه‌هایش حماسه‌ای مذهبی در بیان معجزات پیامبر (ص) و دلاوری‌های علی (ع) است.

۳) وی پرچمدار بازگشت ادبی و شاخص‌ترین شاعر این دوره است.

۴) وی از نظر غزل‌سرایی در بین هم‌روزگاران خود تا حدی کم‌نظیر است.

۱۰۲- با توجه به تاریخ ادبیات قرن‌های دوازدهم و سیزدهم، کدام گزینه معلول تاراج کتابخانهٔ اصفهان نیست؟

۱) ارتباط گرفتن علاقه‌مندان به ادبیات با دسترسی به کتب کهن ادبی

۲) ایجاد نهضت بازگشت ادبی

۳) رونق بازار مدیحه‌سرایی

۴) استفاده از کلمات و ترکیبات کهن در اشعار

۱۰۳- کدام موارد دربارهٔ اوضاع ادبی و انجمن‌های دورهٔ بازگشت نادرست است؟

الف) نشاط اصفهانی در زمان نادرشاه و کریم‌خان زند با همراهی چند تن دیگر، انجمن ادبی اصفهان را اداره می‌کرد.

ب) هدف انجمن خاقان رهایی‌بخشیدن شعر فارسی از تباهی و انحطاط اواخر دورهٔ صفوی و دوره‌های بعد از آن بود.

ج) در حکومت‌های افشاریه، زندیه و اوایل قاجاریه رشد قابل توجهی در ادب فارسی دیده نمی‌شود.

د) در این دوره شاعران توجّه زیادی به سبک هندی داشتند که هنوز تأثیراتی از آن سبک در آثارشان دیده می‌شد.

۱) الف و ج ۲) الف و د ۳) ب و ج ۴) ب و د

۱۰۴- عبارت کدام گزینه نادرست است؟

۱) رواج ترجمه، صنعت چاپ و حرکت ضداستبدادی از عوامل مؤثر بر بیداری مردم بودند.

۲) مجموعه آثار منظوم و منثور میرزاعبدالوهاب نشاط تحت عنوان «گنجینهٔ نشاط» باقی مانده است.

۳) سبک بازگشت را می‌توان حدّ واسط سبک هندی و بیداری دانست.

۴) در دورهٔ بیداری برای ارتباط برقرار کردن با توده زبان محاوره در شعر رایج شد.

۱۰۵- چند مورد از عبارت‌های زیر نادرست است؟

الف) از انقراض دولت صفوی تا آغاز سلطنت آغا محمدخان قاجار رشد و شکوفایی قابل‌توجهی در ادبیات ایران دیده نمی‌شود.

ب) شاعران دورهٔ بازگشت به سبب فقر فرهنگی جامعه و سستی و رخوت حاکم بر ادبیات به پیروی از اسلوب کهن پرداختند.

ج) اگر نهضت بازگشت ادبی برپا نشده بود، چه‌بسا زبان فاخر شعر فارسی دچار سستی و ضعف بیشتری می‌شد.

د) از اواسط دورهٔ قاجار کم‌کم مباحثی انتقادی مطرح شد، اما شعر دورهٔ بازگشت در این دوره با اقبال متفکران روبه‌رو شد.

هـ) نشاط اصفهانی در نظم و نثر فارسی مهارت داشت و مجموعهٔ آثار منظوم و منثور او با عنوان گنجینهٔ نشاط باقی است.

۱) یک ۲) دو ۳) سه ۴) چهار

https://konkur.info

۱۰۶- چند مورد از عبارات زیر در مورد ادیب‌الممالک فراهانی، از شاعران عصر بیداری است؟

الف) با اشعار ساده و عامیانه‌اش در بین مردم جایگاه مناسبی یافت.

ب) در قصیده بیشتر از قالب‌های دیگر طبع‌آزمایی کرده است.

ج) مضامین شعر او وطنی، سیاسی و اجتماعی است.

د) دیوان شعرش شامل قالب‌های قصیده، ترجیع‌بند، مسمط و قطعه است.

هـ) سردبیر روزنامهٔ مجلس بود و فعالیت اصلی‌اش نیز روزنامه‌نگاری است.

۱) یک ۲) دو ۳) سه ۴) چهار

۱۰۷- از منظر تاریخ ادبیات چند غلط در عبارات زیر یافت می‌شود؟

میرزادهٔ عشقی شاعر، روزنامه‌نگار و نمایش‌نامه‌نویس دورهٔ بازگشت ادبی بود که تحت‌تأثیر مسعود سعد و سعدی بود؛ از آثار او می‌توان به سه تابلوی مریم اشاره کرد و به دلیل بی‌پروایی در بیان اندیشه‌های سیاسی، اجتماعی و وطن‌پرستانه توسط رضاخان ترور شد؛ بیت زیر از سروده‌های اوست:

«آن زمان که بنهادم سر به پای آزادی — دست خود ز جان شستم از برای آزادی»

۱) ۳ ۲) ۴ ۳) ۲ ۴) ۱

۱۰۸- سرایندگان ابیات زیر به‌ترتیب چه کسانی هستند؟

الف) از خون جوانان وطن لاله دمیده — از ماتم سرو قدشان سرو خمیده

ب) گر اینچنین به خاک وطن شب سحر کنم — خاک وطن چو رفت چه خاکی به سر کنم

۱) ادیب‌الممالک فراهانی ـ سید اشرف‌الدین گیلانی
۲) عارف قزوینی ـ فرخی یزدی
۳) عارف قزوینی ـ میرزادهٔ عشقی
۴) میرزادهٔ عشقی ـ سید اشرف‌الدین گیلانی

۱۰۹- کدام ابیات در بردارندهٔ مفهوم کلی بیت زیر است؟

«کردی تو آنچه شرط خداوندی تو بود — ما درخور تو هیچ نکردیم ربّنا»

الف) به خودش کس شناخت نتوانست — ذات او هم بدو توان دانست

ب) جز جرم گرچه هیچ نکردیم خدمتی — گر ما مقصّریم تو دریای رحمتی

ج) به سزای تو نکردیم دمی بندگی‌ات — آنچه که هست سزاوار تو آقایی توست

د) جای چه وهم و فهم است کاندر حوالی تو — نه روح لایق افتد نه عقل درخور آید

۱) الف ـ د ۲) ج ـ د ۳) ب ـ ج ۴) الف ـ ج

۱۱۰- مفهوم ارائه‌شده در کدام بیت با بیت زیر قرابت معنایی ندارد؟

«در کمترین صنع تو مدهوش مانده‌ایم — ما خود کجا و وصف خداوند آن کجا»

۱) عطار وصف عشقت چون در عبارت آرد — زیرا که وصف عشقت اندر بیان نگنجد

۲) وصف جودش نتوان کرد که ممکن نبود — وصف هر چیز که از حیّز امکان گذرد

۳) خانه‌ام ویران شد از سودای خوبان عاقبت — گشت دل مدهوش و دل شیدای خوبان عاقبت

۴) اندر طریق وصف تو ای تو برون ز وصف — رفتم چنانک نیست مرا بر اثر کسی

https://konkur.info

عربی، زبان قرآن (۳)

پاسخ‌گویی به سؤال‌های این درس برای همهٔ دانش‌آموزان اختیاری است.
وقت پیشنهادی: ۱۰ دقیقه

مِن الأشعارِ المَنسوبةِ إلی الإمامِ علیٍّ(ع)
متن درس، الحروف المشبّهة بالفعل
صفحه‌های ۱ تا ۶

■■ عيِّن الأصحّ و الأدقّ في الجواب للتّرجمة أو المفهوم من أو إلى العربيّة (۱۱۱ - ۱۱۶)

۱۱۱- ﴿ إنّ الله يُحبُّ الّذينَ يُقاتلون في سَبيله صَفّاً كأنّهم بُنيانٌ مرصوصٌ ﴾:

۱) همانا خداوند کسانی را که در راهش صف‌درصف می‌جنگند دوست دارد؛ گویی آن‌ها ساختمانی استوار هستند!

۲) بی‌گمان خداوند دوست‌دار کسانی است که در راه او صف‌درصف می‌جنگند؛ زیرا آن‌ها بنایی استوار هستند!

۳) خدا کسانی را که در راه او صف‌درصف کشته می‌شوند قطعاً دوست دارد؛ گویی آنان مانند یک ساختمان، استوار هستند!

۴) خداوند تنها کسانی را که در راه او صف‌درصف بجنگند دوست دارد؛ چرا که ایشان بنایی استوار هستند!

۱۱۲- « لعلّني أجتهد أكثَر للوصول إلى الغايات!»:

۱) امید است من برای رسیدن به اهداف بیشتر تلاش کنم! ۲) کاش تلاش من بیشتر باشد تا به هدف‌هایم برسم!

۳) گویا من برای رسیدن به اهداف بیشتر تلاش می‌کنم! ۴) شاید اگر من بیشتر تلاش کنم به هدف‌ها برسم!

۱۱۳- « إنَّ العالم الأكبر الّذي قَد انطَوى في جِرم الإنسان الصّغير يُثبت قُدرة خالِقٍ لَهُ مُلكُ السَّماوات و الأرض!»:

۱) بدون شک در پیکر کوچک انسان جهان بزرگتر را به هم پیچیده‌اند و با آن قدرتِ خالقی ثابت می‌شود که حاکم آسمان‌ها و زمین است!

۲) همانا جهان بزرگتری که در پیکرِ کوچک انسان به هم پیچیده شده است، توانایی آفریدگاری را ثابت می‌کند که فرمانروایی آسمان‌ها و زمین، از آنِ او است!

۳) بی‌گمان جهان بزرگتر در پیکرِ کوچک انسان به هم پیچیده شده است و آن قدرتِ آفریدگاری را ثابت می‌کند که حکومتِ آسمان‌ها و زمین، مالِ او است!

۴) در پیکرِ کوچک انسان، قطعاً جهانی بزرگتر به هم پیچیده شده است که توانایی آفریده‌ای را ثابت می‌کند که فرمانروای آسمان‌ها و زمین است!

۱۱۴- عيّن الصحيح:

۱) إنّ النّاس أكفاء و لا فضلَ لفريق على فريقٍ آخر!: قطعاً مردمان همتایند و گروهی بر گروهی دیگر اصلاً برتری ندارند!

۲) لِم لا تفوز بالعلم و أنت تطلُب به أبدالاً!: چرا با دانش رستگار نمی‌شوی حال آنکه برایش جایگزین‌ها را طلب می‌کنی؟!

۳) أ لا تعلم بأنّه قد انطوى في جرم الإنسان عالم أكبرُ!: آیا نمی‌دانستی که در جسم انسان جهانی بزرگ به هم پیچیده شده است!

۴) إنّ النّاس موتى و أهل العلم أحياء و إن رقدوا في المقابر!: مردم قطعاً مرده‌اند و دانشمندان زنده هستند، اگر چه در آرامگاه آرمیده باشند!

۱۱۵- «کاش معلّمان پیشرفت دانش‌آموزان را در درس‌هایشان ببینند!»؛ عيّن الصّحيح:

۱) ليت المعلّمات يشاهدن تقدّم الطّلبة في دروسهم!

۲) ليت المعلّمينَ يشاهدون يتقدّم الطّلبة في دروسهم!

۳) ليت المعلّمات شاهدن تقدّم الطّالبات في دروسكم!

۴) ليت المعلّمينَ يشاهدن تقدّم الطّالبات في دروسهنّ!

https://konkur.info

۱۱۶- **عيّن الصّحيح عن مفهوم «قَدر كُلّ إمرئ ما كانَ يُحسنه!»:**

۱) گـر شـود انسـان حيـوان ايـن بـدان / او به يـک بيراهـه رفتـه گشـته پسـت

۲) ارزش انســان بــه كرامــات اوســت / نــه بــه زر و زور زبــان رنــگ پوســت

۳) طيران مرغ ديدی تو زپايبند شـهوت / بــه درآی تــا ببينــی طيــران آدميــت

۴) زسايهٔ علم شـير پيکـرش نـه عجـب / كه لرزه بر تن شيران فتد چو شير علم

۱۱۷- **عيّن <u>الخطأ</u> في ضبط حركات الحروف:**

۱) وَ يَومئذٍ يَقُولُ الكافَرُ يا لَيتِني كُنتُ تُراباً!

۲) إنَّ التَّفاخُرَ بِالنَّسَبِ عَلامَةُ الجَهلِ لِلإنسانِ!

۳) إنطَوَى في الإنسانِ العالَمُ الأكبَرُ و لا تَعلَمُ!

۴) لَعلَّ النّاسَ لا يَطلُبونَ بِالعِلمِ بَدَلاً حتّى يَفوزوا بِه!

۱۱۸- **« قد أتَى فصل الصّيف . . . . الجوّ ليس حارّاً!»؛ عيّن ما يُناسب الفراغ:**

۱) إنَّ ۲) لكنَّ ۳) كأنَّ ۴) أنَّ

۱۱۹- **عيّن العبارة الّتي <u>لا تَدلّ</u> علَى حَسرَة المُتكلّم:**

۱) قُلنا ليت الفرصة كانت باقية!

۲) لَيتَ هؤلاء الشّباب اِغتَنموا الفُرَص الذّهبيَّة!

۳) لَيتَني لَم أنتَخِب الرّجل الكَذّاب لِلمُصادقَة!

۴) لَيتَ المُدرّسَة تُغَيّر طَريقةَ تَدريسها غَداً!

۱۲۰- **عندما يكون المتكلّم مُصاباً بالإبهام أو الشّكّ، يَقول:**

۱) كأنّ جميع الطّلاب حاضرون في صالة الامتحان!

۲) ليتَ صديقي ينجح في هذا الامتحان الصّعب اليوم!

۳) إنّ هذين المُعلّمَينِ يُدرّسان اللّغة العربيّة في مدرستنا!

۴) شاهدتُ صَديقي العزيز في المَلعب الرّياضيّ لكنّه لَم يلتفت!

https://konkur.info

فلسفهٔ دوازدهم

پاسخ‌گویی به سؤال‌های این درس برای همهٔ دانش‌آموزان اختیاری است.
وقت پیشنهادی: ۱۰ دقیقه

هستی و چیستی
درس ۱
صفحه‌های ۱ تا ۷

۱۲۱- در صورت بطلان قدم نخست در بحث هستی و چیستی کدام‌یک از پیامدهای زیر الزاماً رخ می‌دهد؟

۱) سلب امکان هر گونه بهره‌جویی از اشیاء دیگر
۲) پذیرش عینیت وجود و ماهیت در خارج و ذهن
۳) از بین رفتن مرز میان واقعیت و توهمات انسان
۴) از میان برداشته شدن هرگونه کثرت در میان مفاهیم

۱۲۲- دربارهٔ هستی و چیستی کدام مورد صحیح است؟

۱) وجود و ماهیت با اینکه در مفهوم وحدت دارند دو جزء از یک موجود نیستند.
۲) اولین گام برای شناخت بیشتر مفاهیم وجود و ماهیت، تصدیق اصل واقعیت مستقل از ذهن است.
۳) انسان در هر مفهوم دو جنبه وجود و ماهیت را درمی‌یابد.
۴) شی خارجی مرکب از دو جزء وجود و ماهیت است.

۱۲۳- دلیل عدم تفکیک وجود از ماهیت در یک شی خارجی چیست؟

۱) مغایرت وجود و ماهیت در خارج است نه در ذهن
۲) شی خارجی ترکیبی از وجود و ماهیت است.
۳) تفاوت وجود و ماهیت در مصداق است نه مفهوم
۴) ثابت نگه داشته شود.

۱۲۴- مغایرت وجود و ماهیت در ... است اما ذهن این مغایرت را از ... انتزاع می‌کند.

۱) عالم خارج ـ شی‌ای واقعی
۲) عالم ذهن ـ نمود خیالی
۳) عالم خارج ـ تصور ذهنی
۴) عالم ذهن ـ مصداق خارجی

۱۲۵- تفاوت دو عبارت «انسان ناطق است» و «انسان حیوان است» در کدام گزینه دقیق‌تر تحلیل شده است؟

۱) حمل ناطق بر انسان ضروری است ولی حمل حیوان بر انسان ضروری نیست.
۲) ناطق جزء مساوی مفهوم انسان است اما حیوان جزء مشترک مفهوم انسان است.
۳) حمل ناطق بر انسان نیازمند دلیل نیست اما حمل حیوان بر انسان نیازمند دلیل است.
۴) مفهوم ناطق نسبت به مفهوم حیوان گستردگی بیشتری دارد.

https://konkur.info

۱۲۶- کدام‌یک از حمل‌های زیر حمل بی‌نیاز از دلیل می‌باشد؟

۱) شیر پا دارد. ۲) انسان سفید است. ۳) حیوان حساس است. ۴) انسان وجود دارد.

۱۲۷- کدام‌یک بیانگر دیدگاه ابن‌سینا دربارهٔ اصل «مغایرت وجود و ماهیت» است؟

۱) آب، مفهوم واحدی است که انسان دو موجود، ماهیت و وجود را از آن به‌دست می‌آورد.

۲) هستی و چیستی دو مفهوم از یک چیزند نه دو جزء از یک موجود.

۳) در عالم ذهن و خارج دو امر جداگانه به نام آب و وجود نداریم.

۴) حمل هر ماهیت، بر هر موضوعی نیازمند دلیل است فلذا مغایر وجود است.

۱۲۸- تفاوت «انسان» و «وجود» در قضیهٔ «انسان موجود است»، در ... است.

۱) ذهن ۲) واقعیت ۳) مصادیق خارجی ۴) ذهن و واقعیت

۱۲۹- اگر مفهوم وجود عین یا جزء مفهوم ماهیت باشد کدام‌یک از موارد زیر رخ نمی‌دهد؟

۱) قضیه (انسان انسان است) با قضیه (انسان موجود است) تفاوتی نخواهد داشت؟

۲) اثبات ماهیت به اثبات وجود و برعکس منجر خواهد شد.

۳) مصداق واحد در عالم خارج نشانگر دو مفهوم در ذهن خواهد بود.

۴) وجود برای تمامی امور دارای ماهیت ضروری خواهد شد.

۱۳۰- از قرن ۱۳میلادی چه امری سبب آشنایی مجدد فیلسوفان غربی با فلسفهٔ ارسطویی گردید؟

۱) تجربه‌گرایی رشد یافت و فلسفه‌های حس‌گرا و تجربه‌گرا گسترده‌تر شدند.

۲) ابن‌رشد و توماس آکوئیناس دیدگاه‌های تجربه‌گرایانه را در اروپا گسترش دادند.

۳) توماس آکوئیناس فلسفهٔ ابن‌سینا و تا حدودی ابن‌رشد را در اروپا ترویج داد.

۴) توماس آکوئیناس فلسفه‌ای مبتنی بر دیدگاه‌های ابن‌سینا و تا حدودی ابن‌رشد را پایه‌گذاری کرد.

https://konkur.info

بنیاد علمی آموزشی قلم‌چی (وقف عام)

سؤالات پایهٔ دهم (بخش اختیاری)

۳۰ تیر ماه ۱۴۰۲

در تابستان، از میان دروس دهم، پاسخگویی به سؤالات علوم و فنون ادبی (۱)، عربی زبان قرآن (۱) و اقتصاد اجباری است. پاسخگویی به سایر دروس دهم، اختیاری است. اگر مطالعه کرده‌اید، به سؤالات این دروس هم پاسخ دهید تا نمرهٔ آن در کارنامه‌تان اعلام شود.

بنیاد علمی آموزشی قلم‌چی (وقف عام)

دفتر مرکزی: خیابان انقلاب بین صبا و فلسطین پلاک ۹۲۳ – بنیاد علمی آموزشی قلم‌چی (وقف عام) ۶۴۶۳-۰۲۱

«تمام دارایی‌ها و درآمدهای بنیاد علمی آموزشی قلم‌چی وقف عام است بر گسترش دانش و آموزش»

https://konkur.info

ریاضی و آمار (۱)

پاسخ‌گویی به سؤال‌های این درس برای همهٔ دانش‌آموزان اختیاری است.
وقت پیشنهادی: ۱۰ دقیقه

معادلهٔ درجهٔ دوم
(معادله و مسائل توصیفی، حل معادلهٔ درجهٔ ۲ و کاربردها)
صفحه‌های ۹ تا ۳۲

۱۳۱- حقوق هر معلم $\frac{۷}{۴}$ حقوق هر دفتردار و $\frac{۵}{۸}$ حقوق هر معاون مدرسه است. اگر حقوق پرداختی به سه معلم، دو دفتردار و یک معاون در مجموع $\frac{۲۰۱}{۷}$ میلیون تومان باشد، حقوق معلم چند میلیون تومان است؟

۱) ۴ ۲) ۵ ۳) ۶ ۴) ۷

۱۳۲- مجموع پنج عدد فرد متوالی برابر ۱۷۵ است. مجموع ارقام عدد وسط کدام است؟

۱) ۶ ۲) ۷ ۳) ۸ ۴) ۹

۱۳۳- مجموع ریشه‌های معادلهٔ $x^۲-(۲a-۶)x-۳-a^۲=۰$ برابر حاصل‌ضرب ریشه‌هایش است. حاصل $a^۲+۲a$ کدام است؟

۱) ۱۳ ۲) -۱۳ ۳) ۳ ۴) -۱۱

۱۳۴- اگر $x^۲+۲ax+b=۰$ دارای ریشهٔ مضاعف ۱ باشد، $a+b$ کدام است؟

۱) صفر ۲) ۱ ۳) -۱ ۴) ۲

۱۳۵- اگر یکی از جواب‌های معادلهٔ درجهٔ دوم $۲x^۲-ax+۵۱=۰$ برابر ۳ باشد، جواب دیگر این معادله کدام است؟

۱) ۲۳ ۲) $\frac{۱۷}{۲}$ ۳) $\frac{۳۳}{۲}$ ۴) ۱۷

۱۳۶- در معادلهٔ درجهٔ دوم $k^۲x^۲+۳x+۲k-۱=۰$ که برحسب x است، اگر ریشه‌ها معکوس یکدیگر باشند، k کدام است؟

۱) ۱ ۲) -۱ ۳) $\sqrt{۳}$ ۴) $\sqrt{۲}$

۱۳۷- اگر معادلهٔ درجهٔ دوم $x^۲-۶x+n=۰$ دارای دو ریشهٔ حقیقی متمایز α و β باشد، کدام گزینهٔ زیر درست است؟

۱) $\alpha\beta<-۹$ ۲) $\alpha\beta\le ۹$ ۳) $\alpha\beta<۹$ ۴) $\alpha\beta\ge -۹$

۱۳۸- اگر $۲b\neq a$ باشد، جواب معادلهٔ $۲b+a(x-۱)-۲bx=۰$ همواره کدام است؟

۱) $x=-۱$ ۲) $x=a$ ۳) $x=b$ ۴) $x=۱$

۱۳۹- ریشهٔ کوچکتر کدام معادله، بزرگتر است؟

۱) $x^۲+۳x-۱۰=۰$ ۲) $x^۲+۸x+۷=۰$ ۳) $x^۲+x-۶=۰$ ۴) $x^۲-۵x+۴=۰$

۱۴۰- مجموع اندازهٔ محیط و اندازهٔ مساحت مربعی با قطر $۲\sqrt{۳}$ کدام است؟

۱) $۳(۲\sqrt{۶}+۳)$ ۲) $۲(۲\sqrt{۶}+۳)$ ۳) $۲(۳\sqrt{۶}+۲)$ ۴) $۳(۳\sqrt{۶}+۲)$

محل انجام محاسبات

https://konkur.info

جامعه‌شناسی (۱)

پاسخ‌گویی به سؤال‌های این درس برای همهٔ دانش‌آموزان اختیاری است.
وقت پیشنهادی: ۱۰ دقیقه

زندگی اجتماعی
(کُنش‌های ما، پدیده‌های اجتماعی، جهان اجتماعی)
صفحه‌های ۱ تا ۲۴

۱۴۱- هر عبارت به کدام مفهوم یا موضوع اشاره دارد؟

ـ مراجعه به دفترچهٔ راهنمای یک کالای پیچیده

ـ قرار گرفتن بر سر دوراهی استراحت کردن یا انجام تکالیف مدرسه.

ـ بازماندن از پاسخ به سؤالات امتحان با وجود شرایط مناسب فردی، اجتماعی و محیطی

ـ افراد در همهٔ موارد به وجود آن در کنش‌هایشان توجه ندارند.

۱) آگاهانه‌بودن کنش ـ ارادی‌بودن کنش ـ ارادی‌بودن کنش ـ آگاهانه‌بودن کنش

۲) آگاهانه‌بودن کنش ـ ارادی‌بودن کنش ـ آگاهانه‌بودن کنش ـ آگاهانه‌بودن کنش

۳) آگاهانه‌بودن کنش ـ آگاهانه‌بودن کنش ـ ارادی‌بودن کنش ـ ارادی‌بودن کنش

۴) ارادی‌بودن کنش ـ آگاهانه‌بودن کنش ـ آگاهانه‌بودن کنش ـ ارادی‌بودن کنش

۱۴۲- صحیح یا غلط بودن عبارات زیر را به‌ترتیب مشخص کنید.

ـ کنشی که ارادی، هدف‌دار و آگاهانه باشد، معنادار است.

ـ پرسش «چرا چنین کاری کردی؟» را نمی‌توان از همهٔ کنشگران پرسید.

ـ لازمهٔ واکنش به یک کنش، درک معنای آن است.

ـ ممکن است فردی به کاری آگاه باشد اما تصمیم به انجام آن نگیرد؛ بنابراین علاوه برآگاهی، وجود ارادهٔ انسان ضروری است.

۱) ص ـ غ ـ غ ـ غ ۲) ص ـ غ ـ ص ـ غ ۳) غ ـ ص ـ غ ـ ص ۴) ص ـ غ ـ ص ـ ص

۱۴۳- به‌ترتیب، هر یک از موارد زیر به کدام مفهوم اشاره دارد؟

ـ معتاد شدن به دخانیات

ـ رعایت قوانین راهنمایی و رانندگی

ـ نمره دادن معلم به دانش آموزان

۱) پیامد طبیعی کنش ـ پیامد ارادی کنش وابسته به ارادهٔ کنشگر ـ پیامد ارادی کنش وابسته به ارادهٔ دیگری

۲) پیامد ارادی کنش وابسته به ارادهٔ کنشگر ـ کنش اجتماعی ـ پیامد احتمالی کنش

۳) پیامد غیرارادی کنش ـ پیامد ارادی کنش وابسته به ارادهٔ کنشگر ـ پیامد طبیعی کنش

۴) پیامد ارادی کنش وابسته به ارادهٔ کنشگر ـ کنش درونی ـ پیامد قطعی کنش

https://konkur.info

۱۴۴- صحیح و غلط بودن عبارات زیر را مشخص کنید. (به‌ترتیب)

ـ کنش اجتماعی نوعی کنش است که با توجه به دیگران انجام می‌شود.

ـ کنش اجتماعی تنها در حضور فیزیکی دیگران صورت می‌گیرد.

ـ در کنش اجتماعی آگاهی و ارادهٔ کنشگر ناظر به دیگران، ویژگی‌ها و اعمال آن‌ها است.

۱) ص ـ ص ـ ص ۲) ص ـ غ ـ ص ۳) غ ـ ص ـ ص ۴) ص ـ غ ـ غ

۱۴۵- کدام گزینه نادرست است؟

۱) فعالیت‌هایی مانند ضربان قلب و بسته شدن ناخودآگاه چشم در مواجهه با خطر کنش محسوب نمی‌شود.

۲) هنجار اجتماعی شیوهٔ انجام کنش فردی است که مورد قبول افراد جامعه قرار گرفته است.

۳) کنش ناظر به هر نوع کنشگر، آداب و قواعد خاص خود را دارد.

۴) پوشش و زبان پدیده‌های اجتماعی هستند که محدودیت‌ها و فرصت‌هایی را برایمان ایجاد کرده‌اند.

۱۴۶- هر یک از عبارات زیر به کدام موضوع اشاره دارد؟

ـ همانندپنداشتن پدیده‌های اجتماعی و آثار و پیامدهای آن

ـ خردترین پدیدهٔ اجتماعی

ـ لزوم مطالعه با صدای آرام در حضور دیگران

۱) نادیده گرفتن تفاوت علوم طبیعی با علوم انسانی و اجتماعی ـ کنش اجتماعی ـ تحقق یک هنجار

۲) شکل‌گیری فرصت‌ها و محدودیت‌های زندگی اجتماعی ـ ارزش اجتماعی ـ تحقق یک هنجار

۳) نادیده گرفتن تفاوت علوم طبیعی با علوم انسانی و اجتماعی ـ کنش اجتماعی ـ تحقق یک ارزش

۴) شکل‌گیری فرصت‌ها و محدودیت‌های زندگی اجتماعی ـ کنش اجتماعی- تحقق یک ارزش

۱۴۷- به‌ترتیب ارزش‌ها و هنجارهای اجتماعی چگونه و از چه طریقی تحقق می‌یابند؟

۱) کنش اجتماعی ـ تحقق هنجار و ارزش‌های اجتماعی ـ منتقل شدن با تعلیم و تربیت ـ ضروری شدن جامعه‌پذیری و کنترل اجتماعی ـ تداوم یافتن براساس عمل انسان‌ها

۲) تحقق هنجار و ارزش اجتماعی ـ شکل‌گیری کنش اجتماعی ـ منتقل شدن با تعلیم و تربیت ـ ضروری شدن جامعه‌پذیری و کنترل اجتماعی ـ تداوم یافتن براساس عمل انسان‌ها

۳) تحقق هنجار و ارزش اجتماعی ـ کنش اجتماعی ـ ضروری شدن جامعه‌پذیری و کنترل اجتماعی ـ منتقل شدن با تعلیم و تربیت ـ تداوم یافتن براساس عمل انسان‌ها

۴) کنش اجتماعی ـ تحقق هنجار و ارزش‌های اجتماعی ـ ضروری شدن جامعه‌پذیری و کنترل اجتماعی ـ منتقل شدن با تعلیم و تربیت ـ تداوم یافتن براساس عمل انسان‌ها

https://konkur.info

۱۴۸- در رابطه با نظم در جهان اجتماعی و جهان طبیعی، چند مورد از عبارات زیر صحیح نیست؟

ـ جهان اجتماعی و نظم آن، اعتباری است.

ـ در جهان طبیعی عضویت و نظم میان اعضا با ارادهٔ آنها تغییر نمی‌کند.

ـ در بدن موجودات زنده، اعضا برای تأمین هدف مشترک از چینش و نظم مناسبی برخوردارند.

ـ عضویت اعضا در بدن موجودات زنده و نظم آنها تکوینی نیست.

۱) چهار ۲) سه ۳) دو ۴) یک

۱۴۹- به‌ترتیب، هر یک از موارد زیر به رابطه کدام جهان‌ها با یکدیگر اشاره دارد؟

ـ بناکردن انبارها و سیلوها برای مقابله با خشکسالی

ـ دگرگونی کنش‌های اجتماعی انسان با شناخت خداوند و فرشتگان

ـ یکسان عمل نکردن سنت‌ها و قوانین الهی با انسان‌های شاکر و ناسپاس

۱) جهان طبیعی ← جهان اجتماعی- جهان اجتماعی← جهان ماوراء طبیعی ـ جهان ماوراء طبیعی← جهان اجتماعی

۲) جهان اجتماعی ← جهان طبیعی- جهان ماوراء طبیعی← جهان اجتماعی ـ جهان اجتماعی← جهان ماوراء طبیعی

۳) جهان اجتماعی ← جهان طبیعی- جهان اجتماعی← جهان ماوراء طبیعی ـ جهان ماوراء طبیعی← جهان اجتماعی

۴) جهان طبیعی ← جهان اجتماعی- جهان ماوراء طبیعی← جهان اجتماعی ـ جهان اجتماعی← جهان ماوراء طبیعی

۱۵۰- به‌ترتیب، در رابطه با جدول زیر کدام گزینه صحیح است؟

ترافیک	ج	عامل دگرگونی جهان اجتماعی	د
الف	نوع آگاهی که جهان اجتماعی بر اساس آن شکل می‌گیرد.	ب	بخش‌هایی از فرهنگ که مربوط به یک قوم، قشر، صنف یا گروه است.

۱) پدیدهٔ اعتباری ـ ناتوانی یک نسل در حفظ فرهنگ ـ مشترک و عمومی ـ خرده فرهنگ

۲) پدیدهٔ تکوینی ـ کاهش گسترهٔ جهان اجتماعی ـ فردی و خصوصی ـ فرهنگ عمومی

۳) پدیدهٔ تکوینی ـ ناتوانی یک نسل در حفظ فرهنگ ـ فردی و خصوصی ـ ضد فرهنگ

۴) پدیدهٔ اعتباری ـ عدم انتقال فرهنگ به نسل‌های آینده ـ مشترک و عمومی ـ فرهنگ عمومی

https://konkur.info

منطق

پاسخ‌گویی به سؤال‌های این درس برای همهٔ دانش‌آموزان اختیاری است.
وقت پیشنهادی: ۱۰ دقیقه

منطق و مباحث آن
(منطق، ترازوی اندیشه)
روابط میان ذهن، زبان و خارج
(لفظ و معنا، مفهوم و مصداق)
صفحه‌های ۱ تا ۲۶

۱۵۱- منطق‌دانان از چه طریقی راه‌های جلوگیری از مغالطات را نشان می‌دهند؟

۱) تبیین راه‌های درست اندیشیدن
۲) توضیح و تبویب انواع خطاهای ذهنی
۳) بیان قوانین حاکم بر ذهن
۴) کشف قواعد منطقی تعریف و استدلال

۱۵۲- اینکه با وجود مطالعه و یادگیری قواعد منطقی ذهن همچنان امکان مغالطه در تفکر وجود دارد با کدام تشبیه از علم منطق بیشترین ارتباط را دارد؟

۱) تشبیه منطق به دوچرخه‌سواری
۲) تشبیه منطق به شاقول بنایی
۳) تشبیه منطق به سیستم کنترلی
۴) تشبیه منطق به علم پزشکی

۱۵۳- در کدام گزینه یک تصدیق آمده است؟

۱) شکلی که سه‌ضلعی است.
۲) سه‌ضلعی بودن مثلث.
۳) شکلی است سه‌ضلعی.
۴) سه‌ضلعی مثلث است.

۱۵۴- کدام گزینه مصداق یکی از شایع‌ترین خطاهای ذهن است؟

۱) از نمایندگی خودکار تهیه کنید.
۲) جرج اسمیت مورخ فلسفه مسیحی است.
۳) او سه سال است که با همسرش اختلاف دارد.
۴) معلم سعید را تشویق کرد و او فرد بخشنده‌ای است.

۱۵۵- در کدام عبارت زمینه شکل‌گیری مغالطه وجود دارد؟

۱) حسن و حسین پسران خوبی هستند. من یکی از ایشان را دوست دارم.
۲) مرد ساعت‌ساز از خواب بلند شد و به شاگرد خود گفت: ساعت چند است؟
۳) آن‌ها گفتند: ما به خدا ایمان نمی‌آوریم. همانا این اعتقاد نادرست است.
۴) حمید به مادرش کمک می‌کند چرا که او ارزش خدمت به والدین را می‌داند.

https://konkur.info

۱۵۶- در کدام گزینه نوع مغالطهٔ احتمالی، نادرست ذکر شده است؟

۱) علی با حسن به سربازی رفت. (توسل به معنای ظاهری)

۲) تا علی از اتاق بیرون رفت خواهرش کتابش را برداشت. (ابهام در مرجع ضمیر)

۳) مادر بودنت را شُکر. (شیوهٔ نگارشی کلمات)

۴) دارم شطرنج بازی می‌کنم، چون مربی گفت برای کاهش وزن باید ورزش کنی. (توسل به معنای ظاهری)

۱۵۷- کدام مورد بر همهٔ مفاهیم کلی صدق می‌کند؟

۱) می‌توان مصادیق متعددی برایش فرض کرد.

۲) وجود یک مصداق خارجی برای آن محال نیست.

۳) مصادیق متعدد (هم خارجی و هم ذهنی) دارد.

۴) یا بیش از یک مصداق خارجی دارد یا اصلاً فرد خارجی ندارد.

۱۵۸- اگر رابطهٔ بین مفهوم الف و ب عموم و خصوص مطلق باشد، کدام گزینه می‌تواند نشانگر مفهوم الف و ب باشد؟

۱) شاعر و سعدی

۲) خودکار و جوهر

۳) فلسفهٔ اولی و معرفت‌شناسی

۴) کتاب و نویسنده

۱۵۹- تعداد مفاهیم کلی کدام گزینه بیشتر هستند؟

۱) دانش‌آموز ـ این دانش‌آموز ـ دانش‌آموز زرنگ این کلاس ـ دانش‌آموز من

۲) دیو ـ سیمرغ ـ فرشته نجات ـ رخش

۳) نماز ـ نماز ظهر ـ نماز فرض ـ نماز جمعه

۴) میدان آزادی ـ خیابان جمهوری ـ بلوار خلیج‌فارس ـ دریای مکران

۱۶۰- نسبت مصادیق میان «غیرحیوان و غیرانسان» و «غیرزوج و غیرفرد» به‌ترتیب کدام‌یک از نسبت‌های چهارگانه می‌باشد؟

۱) عموم و خصوص مطلق ـ تباین

۲) عموم و خصوص مطلق ـ عموم و خصوص من‌وجه

۳) عموم و خصوص من وجه ـ تباین

۴) عموم و خصوص من وجه ـ عموم و خصوص من وجه

https://konkur.info

بنیاد علمی آموزشی قلم‌چی (وقف عام)

پاسخنامه

دوازدهم انسانی

۳۰ تیر ماه ۱۴۰۲

بنیاد علمی آموزشی قلم‌چی (وقف عام)

دفتر مرکزی: خیابان انقلاب بین صبا و فلسطین پلاک ۹۲۳ – بنیاد علمی آموزشی قلم‌چی (وقف عام) ۶۴۶۳-۰۲۱

«تمام دارایی‌ها و درآمدهای بنیاد علمی آموزشی قلم‌چی وقف عام است بر گسترش دانش و آموزش»

https://konkur.info

پدیدآورندگان آزمون

طراحان به ترتیب حروف الفبا

نام درس	نام طراحان
ریاضی و آمار	محمد بحیرایی، ابوالفضل بهاری، محمد حمیدی، احمدرضا ذاکرزاده، علی سرآبادانی، کورش شاه‌منصوریان، علیرضا عبدی، سعید عزیزخانی، علی قهرمان‌زاده، نسترن محمدی، اسماعیل میرزایی
علوم و فنون ادبی	عزیز الیاسی‌پور، سعید جعفری، محمدامین داداش‌فام، ابراهیم رضایی‌مقدم، سید علیرضا علویان، سجاد غلام‌پور سیوکی، مجتبی فرهادی، یاسین مهدیان، شیوا نظری، هومن نمازی، سید محمد هاشمی
جامعه‌شناسی	زینب آذری، امیرمهدی افشار، ریحانه امینی، آزیتا بیدقی، کوثر شاه‌حسینی، فاطمه صفری، امیرحسین کاروین، مائده مؤمنی
روان‌شناسی	حمیدرضا توکلی، مهدی جاهدی، مهسا عفتی
عربی زبان قرآن	نوید امساکی، محمود بادبرین، ابوالفضل تاجیک، محمد جهان‌بین، امیرحسین شکوری، اسماعیل علیپور، حمیدرضا قائدامینی، مرتضی کاظم‌شیرودی، روح‌الله گلشن، سیده محیا مؤمنی، سیدمحمدعلی مرتضوی، خالد مشیرپناهی، پیروز وجان
فلسفه و منطق	حسین آخوندی راهنماچی، محمد آقاصالح، علیرضا تقی‌پور، سبا جعفرزاده صابری، محمد رضایی‌بقا، موسی سپاهی، فرهاد قاسمی‌نژاد، فیروز نژادنجف، علیرضا نصیری
اقتصاد	نسرین جعفری، آفرین ساجدی، سارا شریفی، مهدی ضیائی، مهدی کاردان، زهرا محمدی

گزینشگران و ویراستاران

نام درس	گزینشگر	مسئول درس	ویراستار	مستندسازی
ریاضی و آمار	محمد بحیرایی	محمد بحیرایی	ایمان چینی‌فروشان، مهدی ملارمضانی، آروین حسینی	الهه شهبازی
علوم و فنون ادبی	سیدعلیرضا احمدی، فرهاد علی‌نژاد	سیدعلیرضا احمدی، فرهاد علی‌نژاد	یاسین مهدیان	فریبا رئوفی
جامعه‌شناسی	مائده مؤمنی	مائده مؤمنی	فاطمه صفری، کوثر شاه‌حسینی	زهره قموشی
عربی زبان قرآن	نوید امساکی	سیدمحمدعلی مرتضوی	درویشعلی ابراهیمی	لیلا ایزدی
فلسفه و منطق	سبا جعفرزاده صابری	سبا جعفرزاده صابری	فرهاد علی‌نژاد	زهره قموشی
اقتصاد	مهدی ضیائی	سارا شریفی	فاطمه صفری	ستایش محمدی
روان‌شناسی	مهسا عفتی	مهسا عفتی	محمد صمدی زاد اسفنکره	ستایش محمدی

گروه فنی و تولید

مدیر گروه	سیّد محمدعلی مرتضوی
مسئول دفترچه	فاطمه منصورخاکی
گروه مستندسازی	مدیر: محیا اصغری، مسئول دفترچه: زهره قموشی
حروف‌چین و صفحه‌آرا	مهشید ابوالحسنی
ناظر چاپ	حمید عباسی

https://konkur.info

ریاضی و آمار (۲)

۱- گزینهٔ «۱» *(محمد حمیری)*

برای آنکه $q \wedge p$ درست باشد، باید p و q هر دو درست باشند. بنابراین در جاهای خالی باید به‌ترتیب از راست به چپ عبارت‌های کوچک‌تر و بزرگ‌تر قرار داده شود.

(ریاضی و آمار (۲)، آشنایی با منطق و استدلال ریاضی، صفحه‌های ۲ تا ۱۱)

۲- گزینهٔ «۱» *(محمد حمیری)*

الف) ترکیب عطفی دو گزاره است که هر دو گزارهٔ تشکیل‌دهندهٔ آن دارای ارزش درست هستند، پس ترکیب عطفی دارای ارزش درست است.

ب) ترکیب فصلی دو گزاره است که گزارهٔ اول دارای ارزش نادرست و گزارهٔ دوم دارای ارزش درست است، زیرا $\sqrt{2} \simeq 1/4 > 0/2$ پس این ترکیب فصلی دارای ارزش درست است.

پ) ترکیب فصلی دو گزاره است که ارزش هر دو گزارهٔ تشکیل‌دهندهٔ آن نادرست است، زیرا اگر داده‌ها مثلاً ۲۴ دادهٔ متمایز باشد در این صورت هیچ یک از چارک‌ها عضوی از داده‌ها نیست و این گزاره در حالت کلی صحیح نیست. همچنین میانگین الزاماً از میانه بزرگ‌تر نیست. پس ترکیب فصلی دو گزارهٔ نادرست دارای ارزش نادرست است.

(ریاضی و آمار (۲)، آشنایی با منطق و استدلال ریاضی، صفحه‌های ۴ تا ۱۱)

۳- گزینهٔ «۲» *(علیرضا عبدی)*

برای اینکه گزارهٔ $\sim q \vee (p \wedge \sim q)$ نادرست باشد، باید هر دو نادرست باشند و چون $\sim q$ نادرست است لذا q درست است. بنابراین p یا درست و یا نادرست است.

از طرفی چون $\sim(\sim(\sim r))$ نادرست است، پس r درست است.

حال: $\sim p \Rightarrow (q \wedge r)$

$\sim P \Rightarrow (T \wedge T) \equiv T$

(ریاضی و آمار (۲)، آشنایی با منطق و استدلال ریاضی، صفحه‌های ۴ تا ۱۱)

۴- گزینهٔ «۴» *(سعید عزیزخانی)*

گزارهٔ اصلی یک گزارهٔ شرطی است که گزارهٔ $(p \Rightarrow q)$ در مقدم و تالی آن دیده می‌شود، پس این گزاره را یک بار درست و یک بار نادرست فرض می‌کنیم.

حالت اول: $(p \Rightarrow q) \equiv T$

در نتیجه تالی شرط یعنی: $\left[\overbrace{(p \Rightarrow q)}^{T} \vee r\right]$ چون ترکیب فصلی دارد همواره درست است. بنابراین کل شرط همواره درست است.

حالت دوم: $(p \Rightarrow q) \equiv F$

در نتیجه مقدم شرط یعنی: $\left[\overbrace{(p \Rightarrow q)}^{F} \wedge (p \Leftrightarrow r)\right]$ چون ترکیب عطفی دارد همواره نادرست است. بنابراین کل شرط همواره درست است.

هر دو حالت فرض‌ها باعث درست بودن کل گزاره می‌گردد.

(ریاضی و آمار (۲)، آشنایی با منطق و استدلال ریاضی، صفحه‌های ۴ تا ۱۱)

۵- گزینهٔ «۲» *(علیرضا عبدی)*

اگر $q \Leftrightarrow p$ نادرست باشد، پس q و p ارزش متفاوت دارند و چون p درست است، پس q نادرست است.

بررسی گزینه‌ها:

۱) $p \vee q \equiv T \vee F \equiv T$

۲) $(p \Rightarrow q) \Leftrightarrow p \equiv (T \Rightarrow F) \Leftrightarrow T \equiv F$

۳) $(q \Rightarrow p) \equiv (F \Rightarrow T) \equiv T$

۴) $\sim(p \wedge q) \equiv \sim(T \wedge F) \equiv \sim F \equiv T$

(ریاضی و آمار (۲)، آشنایی با منطق و استدلال ریاضی، صفحه‌های ۴ تا ۱۱)

۶- گزینهٔ «۲» *(احمدرضا ذاکرزاده)*

$p \wedge (\sim q \vee \sim r) \equiv T$

$$\Rightarrow \begin{cases} P \equiv T \\ (\sim q \vee \sim r) \equiv T \Rightarrow \sim(q \wedge r) \equiv T \Rightarrow q \wedge r \equiv F \end{cases}$$

حال گزارهٔ مرکب بعدی را بررسی می‌کنیم:

$(\sim p \vee q) \wedge r = (F \wedge r) \vee (q \wedge r) = F \vee F = F$

(ریاضی و آمار (۲)، آشنایی با منطق و استدلال ریاضی، صفحه‌های ۴ تا ۱۱)

۷- گزینهٔ «۲» *(محمد بحیرایی)*

اگر گزارهٔ مرکب از n گزارهٔ ساده تشکیل شده باشد، تعداد حالات ارزش‌گذاری آن برابر 2^n است. بنابراین:

$2^4 = 16$: تعداد حالت‌ها

(ریاضی و آمار (۲)، آشنایی با منطق و استدلال ریاضی، صفحهٔ ۳)

۸- گزینهٔ «۴» *(محمد بحیرایی)*

جمله‌ای خبری را که ارزش آن درست یا نادرست باشد گزاره می‌گویند.

در گزینهٔ «۴» ارزش این جمله سلیقه‌ای است، بنابراین گزاره نیست.

(ریاضی و آمار (۲)، آشنایی با منطق و استدلال ریاضی، صفحه‌های ۲ و ۳)

۹- گزینهٔ «۳» *(محمد بحیرایی)*

در گزارهٔ شرطی $p \Rightarrow q$ در حالتی که مقدم آن (p) ارزش درست دارد و تالی آن (q) ارزش نادرست دارد ارزش گزارهٔ شرطی نادرست است و در بقیهٔ حالات ارزش گزارهٔ شرطی درست است.

گزارهٔ گزینهٔ «۳» به صورت $F \Rightarrow F$ است و ارزش درست دارد.

(ریاضی و آمار (۲)، آشنایی با منطق و استدلال ریاضی، صفحه‌های ۴ تا ۱۱)

۱۰- گزینهٔ «۳» *(محمد بحیرایی)*

نقیض گزارهٔ $p \wedge q$ به صورت $\sim p \vee \sim q$ است. بنابراین نقیض گزارهٔ عطفی داده شده برابر است با:

لوزی نوعی مربع نیست یا ذوزنقه دو ضلع موازی ندارد.

(ریاضی و آمار (۲)، آشنایی با منطق و استدلال ریاضی، صفحه‌های ۳ تا ۱۱)

https://konkur.info

علوم و فنون ادبی (۲)

۱۱- گزینهٔ «۲» *(سیدعلیرضا علویان)*

پدیدآورندگان آثار این گزینه و آثار صورت سؤال به‌ترتیب «عبید زاکانی، مولانا، جامی و فخرالدین عراقی» می‌باشند.

تشریح سایر گزینه‌ها:

گزینهٔ «۱»: فخرالدین عراقی ـ مولانا ـ حمدالله مستوفی ـ نجم دایه

گزینهٔ «۳»: سلمان ساوجی ـ نجم دایه ـ عطار نیشابوری ـ فخرالدین عراقی

گزینهٔ «۴»: عبید زاکانی ـ مولانا ـ جامی ـ نجم دایه

(علوم و فنون ادبی (۲)، تاریخ ادبیات، صفحه‌های ۱۴، ۱۵، ۱۷ و ۱۸)

۱۲- گزینهٔ «۳» *(عزیز الیاسی‌پور)*

موضوعات ذکرشده به‌ترتیب مربوط به آثار المعجم فی معاییر اشعارالعجم، تاریخ گزیده، دیوان شعر شاه نعمت‌الله ولی و مرصادالعباد من المبدأ الی المعاد می‌باشند.

(علوم و فنون ادبی (۲)، سبک‌شناسی و تاریخ ادبیات، صفحه‌های ۱۵، ۱۶، ۱۷ و ۱۹)

۱۳- گزینهٔ «۲» *(سجاد غلام‌پور سیوکی)*

وزن مشترک بیت صورت سؤال و بیت این گزینه، «مفاعیلن مفاعیلن فعولن» هست.

بررسی وزن سایر گزینه‌ها:

گزینهٔ «۱»: «مفعول مفاعیلن مفعول مفاعیلن»

گزینهٔ «۳»: «مفاعیلن مفاعیلن مفاعیلن مفاعیلن»

گزینهٔ «۴»: «مفاعیلن مفاعیلن مفاعیلن مفاعیلن»

(علوم و فنون ادبی (۲)، موسیقی شعر، ترکیبی)

۱۴- گزینهٔ «۴» *(سعید جعفری)*

تشریح سایر گزینه‌ها:

گزینهٔ «۱»:

کِ دا نِش مَن	دَ زین صو رَت	بَ را رَد سَر	بِ شی دا یی

گزینهٔ «۲»:

مَ نَ زین بَن	د نَ خا هَم	بِ دَ را مَد	هَ مِ عُمر

گزینهٔ «۳»:

چِ تَد بی	ر سا زَم	چ دَر مان	کُ نَم

(علوم و فنون ادبی (۲)، موسیقی شعر، صفحه‌های ۲۰ تا ۲۲)

۱۵- گزینهٔ «۴» *(شیوا نظری)*

رکن‌بندی بیت گزینهٔ «۴» به صورت زیر است:

ت ما شا	م رو نک	ت ما شا	تُ یی
ج ها نُ	ن ها نُ	ه وی دا	تُ یی
فعولن	فعولن	فعولن	فعل

همان‌طور که می‌بینید، واژه‌های قافیه، «تماشا» و «هویدا» هستند و رکن سوم را تشکیل داده‌اند.

تشریح سایر گزینه‌ها:

گزینهٔ «۱»: واژه‌های قافیه، «جدا» و «رها» هستند و یک رکن کامل و جدا را نساخته‌اند.

گزینهٔ «۲»: «زبر» و «بتر» واژه‌های قافیه‌اند و به همراه واژه‌های قبل خود، یک رکن را تشکیل داده‌اند.

گزینهٔ «۳»: واژه‌های «شاه» و «گمراه» قافیه هستند و یک رکن از وزن را به صورت جدا تشکیل نداده‌اند.

(علوم و فنون ادبی (۲)، موسیقی شعر، صفحه‌های ۲۰ تا ۲۵)

۱۶- گزینهٔ «۲» *(محمدامین داداش‌فام)*

شکل صحیح تقطیع این گزینه، به صورت زیر می‌باشد:

چِ دیـ دَن در / خَ مِ این طا / قِ رَنـ گین

تقطیع سایر گزینه‌ها صحیح است.

(علوم و فنون ادبی (۲)، موسیقی شعر، صفحه‌های ۲۰ تا ۲۵)

۱۷- گزینهٔ «۳» *(یاسین مهریان)*

در این بیت، دو تشبیه به‌کار رفته‌است؛ درحالی‌که سایر ابیات، دارای سه تشبیه هستند.

تشبیهات بیت گزینهٔ «۳»: ۱- تشبیه «کار» به «زلف»، با وجه شبه گره‌داشتن، ۲- تشبیه «ما» به «شانه»

تشریح سایر گزینه‌ها:

گزینهٔ «۱»: ۱- «می لعل»: اضافهٔ تشبیهی، ۲- «لعل لب»: اضافهٔ تشبیهی، ۳- «شکرخند»: تشبیه درون‌واژه‌ای

گزینهٔ «۲»: ۱- «سنبل زلف»: اضافهٔ تشبیهی، ۲- تشبیه «گل» به «تقویم کهن»، ۳- تشبیه مضمر و تفضیلی «موی یار» به «گل»

گزینهٔ «۴»: ۱- تشبیه «شب‌های هجر» به «زلف»، با وجه شبه طولانی‌بودن، ۲- «صبح بناگوش»: اضافهٔ تشبیهی، ۳- تشبیه «بناگوش» به «پنبه»

(علوم و فنون ادبی (۲)، بیان، صفحه‌های ۲۶ تا ۳۰)

https://konkur.info

۱۸- گزینهٔ «۱» *(سیدعلیرضا علویان)*

عبارت «تحیّر گلشن است» نوعی تشبیه فشردهٔ غیراضافی (اسـنادی) اسـت؛ در حالی که در دیگر گزینه‌ها، تشبیه فشردهٔ اضافی یافت می‌شود.

تشریح سایر گزینه‌ها:

گزینهٔ «۲»: «بهار عافیت»: اضافهٔ تشبیهی

گزینهٔ «۳»: «مهمان‌خانهٔ گردون»: اضافهٔ تشبیهی

گزینهٔ «۴»: «باغ امکان»: اضافهٔ تشبیهی

(علوم و فنون ادبی (۲)، بیان، صفحه‌های ۲۸ تا ۳۰)

۱۹- گزینهٔ «۴» *(هومن نمازی)*

تشریح سایر گزینه‌ها:

گزینهٔ «۱»: شاعر، هجران و دوری را به یک داغ تشبیه کرده است. «داغ» به معنـی علامـت و نشـان اسـت و قُـدما بـا گـرم کـردن آن، از آن، جهـت علامت‌گذاشتن روی غلامان و حیواناتی مانند اسب استفاده می‌کردنـد. مـثلاً فرخی سیستانی شعری دارد در وصف داغگاه امیر چغانی.

گزینهٔ «۲»: «دریادلان» تشبیهی است که در یک واژهٔ مرکـب اتفـاق افتـاده است.

گزینهٔ «۳»: شاعر، «اساس دوستی» را با وجه شبه «سست‌بنیان بـودن» بـه «حباب» تشبیه کرده است و حتی آن را از حباب برتر دانسته است.

(علوم و فنون ادبی (۲)، بیان، صفحه‌های ۲۶ تا ۳۰)

۲۰- گزینهٔ «۳» *(یاسین مهریان)*

مفهوم مشترک بیت صورت سؤال و گزینهٔ «۳»: درخواست شاعر از خداونـد، جهت راهنمایی به‌سمت مسیر حق

توجّه داشته باشید کـه شـاعر در گزینـهٔ «۳»، «دریـا» را اسـتعاره از دنیـا و «ساحل» را استعاره از مسیر حق می‌داند.

تشریح سایر گزینه‌ها:

گزینهٔ «۱»: شاعر، خود را در انجام گناهان مقصر نمی‌داند و آن را به گـردن قضا و قدر می‌اندازد.

گزینهٔ «۲»: شاعر، از خداوند درخواست می‌کند که به سرزمین‌های افسـرده، شادی و طراوت دوباره ببخشد.

گزینهٔ «۴»: شاعر، راه حق را سرشار از سختی و آزار می‌داند و می‌گویـد کـه من این سختی‌ها را به جان می‌خرم.

(علوم و فنون ادبی (۲)، مفهوم، صفحهٔ ۱۰)

علوم و فنون ادبی (۱)

۲۱- گزینهٔ «۲» *(محمدامین داداش‌فام)*

صرف وجود کلماتی مثل «پارسازاده» یا «نصیحت» نمـی‌توانـد نوشـته را در زمرهٔ آثار عرفانی قرار دهد، این متن مقصود خود را کاملاً واضح بیان نموده و در سطح دنیای مادی سـخن گفتـه اسـت، پـس قـراردادن آن ذیـل عرفـان چندان صحیح نیست.

تشریح سایر گزینه‌ها:

گزینهٔ «۱»: بیت دوم شعر تمثیلی برای سـخن بیـت اول اسـت و همچنـین «دخل» به آب روان و «عیش» به آسیاب گردان تشبیه شده است.

گزینهٔ «۳»: مبحث کنترل دخل و خرج یکی از مباحث هوش مالی است که نویسنده نیز به این موضوع (کنترل دخل و خرج) اشاره کرده است.

گزینهٔ «۴»: به علت اینکه نویسنده مخاطب را به‌نوعی نصحیت کرده و مورد اندرز قرار می‌دهد، می‌توان نوشته را در زمرهٔ ادبیات تعلیمی گنجاند.

(علوم و فنون ادبی (۱)، سبک‌شناسی، صفحه‌های ۱۳ تا ۱۸ و ۳۲)

۲۲- گزینهٔ «۴» *(کتاب آبی پیمانه‌ای)*

از نظر دستور تاریخی در ترکیب «به شست اندر» دو حرف اضافه برای یـک متمم آمده است؛ این نکته از نظر قلمرو زبانی قابل توجه است.

تشریح سایر گزینه‌ها:

گزینهٔ «۱»: نسبت دادن «دست» به «غم»، اسـتعاره دارد و در قلمـرو ادبـی بررسی می‌شود (دست غمت: اضافهٔ استعاری).

گزینهٔ «۲»: «ماهم» به معنای «ماه من» می‌باشد، ولی «ماه» به معنای مـاه سال با «سال» و «هفته» ایهام تناسب دارد. ایهـام از مـواردی اسـت کـه در قلمرو بدیع معنوی (ادبی) بررسی می‌شود. ضمناً «ماه» اسـتعاره از معشـوق است که این مورد هم مربوط به قلمرو ادبی است.

گزینهٔ «۳»: «کارگاه عشق» تشبیه دارد و در قلمرو ادبی بررسی می‌شود.

(علوم و فنون ادبی (۱)، سبک‌شناسی، صفحه‌های ۱۳ تا ۱۵)

۲۳- گزینهٔ «۱» *(سیدعلیرضا علویان)*

این بیت، لحنی حماسی و کوبنده دارد؛ اما دارای مضمونی پندآمیز و تعلیمی می‌باشد؛ لذا لحن و درونمایهٔ آن با یکـدیگر همخـوانی نـدارد. (شـاعر بیـان می‌کند که در قهر و کینهٔ دو نفر، نباید سخن‌چینی نمود.)

تشریح سایر گزینه‌ها:

گزینهٔ «۲»: لحنی شاد همراه با مضمون وصال و شادی‌گرایی

گزینهٔ «۳»: لحن حماسی و کوبنده با مضمون توصیف سپاه و جنگ

گزینهٔ «۴»: لحنی آرام و کشیده با مضمونی غم‌انگیز و توصیف ماه محرّم

(علوم و فنون ادبی (۱)، موسیقی شعر، صفحه‌های ۲۱ تا ۲۳)

https://konkur.info

۲۴- گزینهٔ «۲» *(یاسین مهریان)*

آهنگ این بیت، آرام، کشیده و سنگین است که مناسب مضامین غم‌انگیز می‌باشد؛ امّا مضمون بیت، فرح‌بخش است و منوچهری، از آمدن نوروز خوشحال است.

تشریح سایر گزینه‌ها:

گزینهٔ «۱»: آهنگ آرام و کشیده، متناسب با مضمون غم‌انگیز

گزینهٔ «۳»: آهنگ آرام و کشیده، متناسب با مضمون غم‌انگیز

گزینهٔ «۴»: آهنگ ضربی و تند، متناسب با مضمون شادی‌بخش

(علوم و فنون ادبی (۱)، موسیقی شعر، صفحه‌های ۲۱ تا ۲۳)

۲۵- گزینهٔ «۳» *(سهار غلام‌پور سیوکی)*

در این گزینه، واج‌آرایی مصوت کوتاه «ـِ» صورت گرفته است.

تشریح سایر گزینه‌ها:

گزینهٔ «۱»: واج‌آرایی مصوت بلند «ا» و صامت «خ» صورت گرفته است.

گزینهٔ «۲»: واج‌آرایی صامت «ش» صورت گرفته است.

گزینهٔ «۴»: واج‌آرایی صامت «گ» صورت گرفته است.

(علوم و فنون ادبی (۱)، بدیع لفظی، صفحه‌های ۲۶ و ۲۷)

۲۶- گزینهٔ «۱» *(سیدعلیرضا علویان)*

در این گزینه، جناس تام به‌کار رفته است و واژه‌آرایی یافت نمی‌شود؛ «درکش» اولی یعنی نوشیدن (شراب درکش) و «دم درکش» یعنی سکوت کن یا سخن مگو.

«دست» در گزینهٔ «۲»، «دل» در گزینهٔ «۳» و «آفتاب» در گزینهٔ «۴»، دو بار تکرار شده‌اند و آرایهٔ واژه‌آرایی را پدید آورده‌اند.

(علوم و فنون ادبی (۱)، بدیع لفظی، صفحه‌های ۲۶ تا ۲۸)

۲۷- گزینهٔ «۳» *(مجتبی فرهادی)*

واج‌آرایی: تکرار صامت «ب» و مصوت بلند «ا» / تکرار: بیت، فاقد تکرار است. («بالا» در مصراع اول، به معنی «قد و قامت» و در مصراع دوم، به معنی «سمت بالا، متضاد پایین» است و آرایهٔ جناس همسان (تام) دارد.)

تشریح سایر گزینه‌ها:

گزینهٔ «۱»: واج‌آرایی: تکرار صامت‌های «ن»، «د» و مصوت بلند «ا» / تکرار: باد

گزینهٔ «۲»: واج‌آرایی: تکرار صامت «د» / تکرار: دلبر

گزینهٔ «۴»: واج‌آرایی: تکرار مصوت بلند «ا» / تکرار: «ناز» و «مستی»

(علوم و فنون ادبی (۱)، بدیع لفظی، صفحه‌های ۲۶ تا ۲۹)

۲۸- گزینهٔ «۳» *(محمدامین داداش‌فام)*

طبق گفتهٔ کتاب درسی، واج‌آرایی صامت‌ها از مصوت‌ها محسوس‌تر است؛ پس در ابتدای کار، گزینه‌های «۲» و «۴» که در آن‌ها، واج‌آرایی مصوت به‌کار رفته است، حذف می‌شوند.

گزینهٔ «۲»: اثرِ وصفِ غمِ عشقِ خطت (واج‌آرایی کسره)

گزینهٔ «۴»: خوابِ نوشینِ بامدادِ رحیل (واج‌آرایی در اثر تکرار کسره)

(علوم و فنون ادبی (۱)، بدیع لفظی، صفحه‌های ۲۶ و ۲۷)

۲۹- گزینهٔ «۲» *(سیدمحمد هاشمی)*

در این گزینه، مشکل اصلی آدمی، سرشت و ذات خود او دانسته شده است و شاعر عقیده دارد نباید در اتّفاقات جهان به دنبال مقصری دیگر گشت. رباعیِ صورت سؤال نیز می‌گوید: اصل بدی و خوبی در نهاد بشر وجود دارد و حواله‌کردن آن به گردن روزگار، درست نیست.

(علوم و فنون ادبی (۱)، مفهوم، صفحهٔ ۱۹)

۳۰- گزینهٔ «۳» *(سیدمحمد هاشمی)*

در این گزینه شاعر می‌گوید: در هر کاری به‌ویژه سخن‌گفتن باید سنجیده و درست عمل کرد. در متن صورت سؤال نیز گفته شده است که: نتیجهٔ سخن هر دو گوینده یکسان بود، امّا در شیوهٔ سخن‌گفتن تفاوت بسیار است.

تشریح سایر گزینه‌ها:

گزینهٔ «۱»: شیرین‌سخنان حرف‌های خود را گفتند، اما نگذاشتند من هم حرف‌هایم را بگویم.

گزینهٔ «۲»: اگر لازم است سخنی را بگویی بگو.

گزینهٔ «۴»: کج‌روان و گمراهان سخن راست را نمی‌پذیرند و همه از شنیدن حقیقت می‌رنجند.

(علوم و فنون ادبی (۱)، مفهوم، صفحهٔ ۲۰)

https://konkur.info

جامعه‌شناسی (۲)

۳۱- گزینهٔ «۳» *(زینب آذری)*

تشریح عبارت نادرست:

هنر، عضوی از فرهنگ است که از اجتماع جدا نمی‌شود.

(جامعه‌شناسی (۲)، فرهنگ جهانی، صفحه‌های ۷ و ۸)

۳۲- گزینهٔ «۳» *(کوثر شاه‌حسینی)*

به اشتراک گذاشتن احساسات خود با دیگران، مصداق ورود از جهان فردی به جهان فرهنگی بود.

نکته: ایستادن پشت چراغ قرمز یک کنش اجتماعی است و ارتباطی با جهان‌های فردی و فرهنگی ندارد.

(جامعه‌شناسی (۲)، فرهنگ جهانی، صفحهٔ ۵)

۳۳- گزینهٔ «۲» *(کوثر شاه‌حسینی)*

تشریح عبارات نادرست:

ب) بخش فردی جهان انسانی را جهان ذهنی و بخش اجتماعی آن را جهان فرهنگی می‌نامند.

ج) تمامی پدیده‌های هستی محصول زندگی انسان نیستند.

د) متفکران مسلمان، جهان تکوینی را به جهان طبیعت محدود نمی‌دانند. از نظر آنان، جهان طبیعت بخشی از جهان تکوینی است و جهان تکوینی را هم به دو جهان طبیعت و فوق طبیعت تقسیم می‌کنند.

(جامعه‌شناسی (۲)، فرهنگ جهانی، صفحه‌های ۴ و ۶)

۳۴- گزینهٔ «۴» *(آزیتا بیدقی)*

تشریح عبارت نادرست:

آزادی همواره دو پرسش به همراه دارد، آزادی از چه؟ و آزادی برای چه؟ زیرا آزادی همواره رهایی از یک امر برای رسیدن به امری دیگر است.

(جامعه‌شناسی (۲)، فرهنگ جهانی، صفحه‌های ۱۴ تا ۱۶)

۳۵- گزینهٔ «۲» *(زینب آذری)*

مدینهٔ فاسقه، جامعه‌ای است که ارزش‌ها و عقاید آن مطابق حق است، اما رفتارها و هنجارهایشان مطابق حق نیست.

آرمان‌های صهیونیسم تنها نژاد خاصی را در اولویت قرار می‌دهد و دیگران را در خدمت آن نژاد خاص به کار می‌گیرد.

اسلام فرهنگی جهانی و مغول فرهنگی قوم و قبیله‌ای است.

(جامعه‌شناسی (۲)، فرهنگ جهانی، صفحه‌های ۱۱ تا ۱۴)

۳۶- گزینهٔ «۱» *(آزیتا بیدقی)*

تولید محصولات تراریخته (پاسخ به نیازهای متغیر بشر) ← عقلانیت سطح دو

در طالع‌بینی، خصوصیات خلقی و رفتاری افراد تحت تأثیر موقعیت اجرام آسمانی است ← فرهنگ‌های جبرگرا

عقلانیت سطح یک ← پیدایش عرفان‌های دروغین

پیشگیری از تفرقه میان جوامع و تباه شدن منابع و امکانات بشر ← عدالت

(جامعه‌شناسی (۲)، فرهنگ جهانی، صفحه‌های ۱۵ و ۱۶)

۳۷- گزینهٔ «۳» *(ریحانه امینی)*

در تاریخ اقوامی بوده‌اند که با قدرت نظامی بر دیگر اقوام تسلط پیدا کرده‌اند. غلبه نظامی گرچه به حضور مستقیم مهاجمان در مناطق جغرافیایی مورد تهاجم منجر می‌شود، همواره گسترش فرهنگی آنان را به‌دنبال نمی‌آورد. قومی که در اثر تهاجم نظامی شکست می‌خورد، اگر هویت فرهنگی‌اش را حفظ کند، با ضعیف شدن تدریجی قدرت نظامی مهاجم، می‌تواند استقلال سیاسی خود را به‌دست آورد و اگر فرهنگی غنی و قوی داشته باشد، می‌تواند گروه مهاجم را در فرهنگ خود هضم کند و به خدمت گیرد.

(جامعه‌شناسی (۲)، فرهنگ جهانی، صفحه‌های ۲۰ و ۲۱)

۳۸- گزینهٔ «۴» *(ریحانه امینی)*

فرهنگ غرب در پنج قرن اخیر اشکال مختلفی از سلطه را پدید آورده است.

(جامعه‌شناسی (۲)، فرهنگ جهانی، صفحه‌های ۱۹، ۲۱ و ۲۲)

۳۹- گزینهٔ «۳» *(امیرمهدی افشار)*

از سلطهٔ غرب با نام‌هایی مانند امپریالیسم و استعمار یاد کرده‌اند. مردمی که برتری فرهنگی جهان غرب را پذیرفته باشند، هویت خود را در حاشیهٔ جهان غرب جست‌وجو می‌کنند و به مسیری می‌روند که جهان غرب برای آنان ترسیم می‌کند.

(جامعه‌شناسی (۲)، فرهنگ جهانی، صفحه‌های ۲۲ و ۲۵)

۴۰- گزینهٔ «۳» *(امیرمهدی افشار)*

اروپاییان در هجوم به قارهٔ آمریکا، برای تأمین سلطهٔ خود، به نسل‌کشی دست زدند.

سلطهٔ جهان غرب به کشورهای دیگر به سلطهٔ نظامی محدود نشد بلکه به مرور، اشکال جدیدی از آن پدیدار شد، یکی از آن اشکال استعمار نو بود که پس از شکل‌گیری جنبش‌های استقلال‌طلبانهٔ کشورهای مستعمره طی قرن بیستم به‌وجود آمد.

در استعمار کهن، مجریان و استعمارگران هر دو آشکار هستند.

مفاهیمی چون تهاجم فرهنگی، شبیخون فرهنگی و ناتوی فرهنگی به استعمار فرانو مرتبط می‌شوند.

(جامعه‌شناسی (۲)، فرهنگ جهانی، صفحه‌های ۲۳ تا ۲۵)

https://konkur.info

روان‌شناسی

۴۱- گزینهٔ «۳» *(مهسا عفتی)*

در روش علمی و برای انجام یک آزمایش صحیح و همچنین سهولت در اندازه‌گیری‌ها باید متغیرهای موردنظر، به شکل دقیق، شفاف و قابل اندازه‌گیری تعریف شوند. به تعریفی از متغیر که این ویژگی‌ها را داشته باشد، «تعریف عملیاتی» می‌گویند.

(روان‌شناسی، روان‌شناسی: تعریف و روش مورد مطالعه، صفحهٔ ۱۹)

۴۲- گزینهٔ «۳» *(مهسا عفتی)*

فرضیهٔ، پاسخ اولیهٔ پژوهشگران به مسائل علمی است که به صورت خبری بیان می‌شود.

تشریح سایر گزینه‌ها:

گزینهٔ «۱»: واقعیات علمی فرضیه نمی‌باشند، بنابراین فرضیه نباید دارای قیدهایی همچون قطعاً، حتماً و ... باشد.

گزینهٔ «۲»: جملات پرسشی فرضیه نمی‌باشند. (مسئله است.)

گزینهٔ «۴»: واقعیات تأییدشده و نظریات جامعه‌شناسان مبین یک پاسخ اولیه نمی‌باشند.

(روان‌شناسی، روان‌شناسی: تعریف و روش مورد مطالعه، صفحه‌های ۱۲ و ۱۳)

۴۳- گزینهٔ «۴» *(مهسا عفتی)*

فرآیند استفاده از اطلاعات موجود در حافظه، تفکر نام دارد. مرحلهٔ قبل از تفکر، حافظه است. محفظه‌ای را که در آن تفسیرهای خود را نگه می‌داریم، حافظه می‌نامند.

(روان‌شناسی، روان‌شناسی: تعریف و روش مورد مطالعه، صفحه‌های ۲۱ و ۲۲)

۴۴- گزینهٔ «۳» *(حمیدرضا توکلی)*

گزینه‌های «۱» و «۲» در حال بیان موقعیت‌هایی هستند که در آنها اتفاقی باعث اتفاق دیگری در آینده می‌شود (هدف پیش‌بینی) اما گزینهٔ «۳» بیشتر حالت علی و معلولی دارد. پس گزینهٔ «۳» مبین یک تبیین است و همچنین گزینهٔ «۴» در حال توصیف یک مفهوم است.

(روان‌شناسی، روان‌شناسی: تعریف و روش مورد مطالعه، صفحه‌های ۱۴ و ۱۵)

۴۵- گزینهٔ «۱» *(مهری جاهدی)*

پس از برگزیدن یک توصیف و تبیین خاص از یک پدیده، تا حد زیادی می‌توان به پیش‌بینی و کنترل آن پدیده دست یافت. به همین جهت توصیف و تبیین می‌تواند متضمن فهم درست از پیش‌بینی و کنترل پدیدهٔ مورد نظر باشد. در مثال صورت سؤال، ارتقای عملکرد دانش‌آموزان در امتحان نهایی به عنوان هدف کنترل، برای محقق شدن نیازمند شناخت درست شرایط دانش‌آموزان (توصیف) و فهم دلایل کسب نمرات آن‌ها (تبیین) است.

(روان‌شناسی، روان‌شناسی: تعریف و روش مورد مطالعه، صفحه‌های ۱۴ و ۱۵)

۴۶- گزینهٔ «۳» *(حمیدرضا توکلی)*

در روش علمی از اعداد و روش‌های کمّی استفاده می‌شود. سهولت اندازه‌گیری مهم است و در آن روش و فرایند مهم است، زیرا باید علمی و تکرارپذیر باشد نه شخصی و منحصر به فرد.

(روان‌شناسی، روان‌شناسی: تعریف و روش مورد مطالعه، صفحه‌های ۱۶ و ۱۷)

۴۷- گزینهٔ «۴» *(مهری جاهدی)*

ـ بیش از هر روشی، افراد عادی جامعه با آزمون‌های روان‌شناختی مواجه شده‌اند.

ـ مشاهدهٔ روان‌شناختی باید تا جای ممکن از تعصب و پیش‌داوری به دور باشد.

(روان‌شناسی، روان‌شناسی: تعریف و روش مورد مطالعه، صفحه‌های ۲۷ و ۲۸)

۴۸- گزینهٔ «۲» *(حمیدرضا توکلی)*

گزینهٔ «۲» اشاره دارد به مصاحبه، در حالی که سایر گزینه‌ها به روش آزمون‌ها اشاره دارند.

(روان‌شناسی، روان‌شناسی: تعریف و روش مورد مطالعه، صفحه‌های ۲۷ و ۲۸)

۴۹- گزینهٔ «۱» *(مهسا عفتی)*

پیش‌بینی و کنترل موفق، معلول توصیف و تبیین دقیق است.

(روان‌شناسی، روان‌شناسی: تعریف و روش مورد مطالعه، صفحه‌های ۱۴ و ۱۵)

۵۰- گزینهٔ «۲» *(مهری جاهدی)*

از آنجا که او تلاش کرده با روش‌های تجربی و مثال‌های مختلف به این سؤال پاسخ دهد، روش او علمی است.

(روان‌شناسی، روان‌شناسی: تعریف و روش مورد مطالعه، صفحه‌های ۱۱ و ۱۲)

https://konkur.info

عربی، زبان قرآن (۲)

۵۱- گزینهٔ «۴» *(محمود بادبرین)*

«مَن»: چه کسی (رد گزینهٔ ۲) / «بَعثَنا»: ما را برانگیخت / «مَرقدنا»: آرامگاهمان، خوابگاهمان (رد گزینهٔ ۱) / «هذا ما وَعَدَ الرَّحمنُ»: این همان است که خداوند رحمان وعده داد (داده) / «صَدَقَ المُرسلون»: پیامبران (رسولان، فرستادگان) راست گفتند (گفته‌اند) (رد گزینهٔ ۳)

دقت کنید در سؤالات ترجمه، می‌توانیم فعل ماضی ساده را به صورت ماضی نقلی هم ترجمه کنیم.

(ترجمه)

۵۲- گزینهٔ «۱» *(ابوالفضل تاجیک)*

«أراد»: خواست (رد گزینهٔ ۴) / «أحد أصدقائی»: یکی از دوستانم (فاعل است و باید به درستی ترجمه شود؛ رد گزینهٔ ۳) / «أن یُجرّب»: که بیازماید / «الّذی جرَّبه»: کسی را که آزموده / «حلّت به النّدامة»: پشیمانی او را فراگرفت (رد گزینه‌های ۲ و ۳)

(ترجمه)

۵۳- گزینهٔ «۳» *(اسماعیل علیپور)*

«الرَّجلُ الّذی»: مردی که (رد گزینه‌های ۲ و ۴) / «هامَ»: تشنه و سرگردان شد، درمانده شد (رد گزینهٔ ۴) / «الفَلاة»: بیابان (رد گزینهٔ ۱) / «کان یُفتِّشُ»: جست‌وجو می‌کرد، به‌دنبال ... می‌گشت (رد گزینه‌های ۱ و ۴) / «المصانع»: آب‌انبارها (رد گزینهٔ ۲) / «رجا»: امید داشت، امیدوار بود (رد گزینهٔ ۱)

(ترجمه)

۵۴- گزینهٔ «۱» *(فائد مشیرپناهی - رهگلان)*

تشریح سایر گزینه‌ها:

گزینهٔ «۲»: اوّلاً «نرجو» یعنی «امیدواریم» که به اشتباه به صورت «از تو می‌خواهیم» ترجمه شده، ثانیاً «العداة» جمع مکسّر «العادی» و به معنی «دشمنان» است که به اشتباه به صورت مفرد ترجمه شده است.

گزینهٔ «۳»: «لِیَهتدی کلٌّ مِنهم» یعنی «تا هریک از آنان (هر کدام از آنان) راهنمایی شود» که فعل لازم «یَهتدی» به اشتباه به صورت متعدّی و «کلٌّ» (فاعل جمله) به صورت مفعول ترجمه شده است.

گزینهٔ «۴»: «مُنتِج» اسم فاعل و به معنی «تولیدکننده» است که به اشتباه به صورت «فعل (تولید می‌کند)» ترجمه شده است.

ترجمهٔ صحیح عبارت: « ... تولیدکنندهٔ این عینک‌های آفتابی است.»

(ترجمه)

۵۵- گزینهٔ «۲» *(نوید امساکی)*

«ساعتی اندیشیدن»: تفکُّر ساعة / «بهتر از»: خیر من/ «عبادت هفتاد سال»: عبادة سبعین سنة (رد سایر گزینه‌ها)

در گزینهٔ «۴»، «أکثَر مِن» اضافی است و معادلی در عبارت فارسی ندارد.

(ترجمه)

۵۶- گزینهٔ «۳» *(کتاب آبی پیمانه‌ای)*

«خودپسندی نزد مردم عمل پسندیده‌ای است!» عبارتی نادرست است.

ترجمهٔ گزینه‌های دیگر:

گزینهٔ «۱»: باید صداهایمان را بالای صدای کسی که با او سخن می‌گوییم، نبریم!

گزینهٔ «۲»: ما باید بر ادای نماز در وقتش محافظت کنیم!

گزینهٔ «۴»: حکمت در قلب همهٔ مردم ماندگار نمی‌شود!

(مفهوم)

۵۷- گزینهٔ «۳» *(محمود بادبرین)*

در این سؤال، از شما خواسته شده گزینه‌ای را مشخص کنید که بیشترین خطای حرکت‌گذاری را دارد.

تشریح گزینه‌ها:

گزینهٔ «۱»: خطای حرکت‌گذاری وجود ندارد.

گزینهٔ «۲»: «مُصادِقَة» مصدر باب مفاعلة است و باید به صورت «مُصادَقَة» باشد.

گزینهٔ «۳»: «أنشِدوا» فعل ماضی باب افعال و «المُلَمِّع» اسم مفعول هستند و باید به صورت «أنشَدوا» و «المُلَمَّع» حرکت‌گذاری شوند.

گزینهٔ «۴»: «الاِبتَعادِ» مصدر باب افتعال هست و باید به صورت «الاِبتِعادِ» بیاید.

(ضبط حرکات)

۵۸- گزینهٔ «۳» *(روح‌الله گلشن)*

تشریح سایر گزینه‌ها:

گزینهٔ «۱»: الأمانة (امانتداری) ≠ الخیانة (خیانت)

گزینهٔ «۲»: الإبتعاد (دور شدن) ≠ التّقرّب (نزدیک شدن) – الأراذل (فرومایگان) ≠ الأفاضل (شایستگان)

گزینهٔ «۴»: یُقرّبُ (نزدیک می‌کند) ≠ یُبعدُ (دور می‌کند) – البعیدَ (دور) ≠ القریبَ (نزدیک)

(واژگان)

https://konkur.info

۵۹- گزینهٔ «۴» *(محمد جهان‌بین - قائنات)*

أعاظِم: جمع مکسّر «أعظَم» و اسم تفضیل است.

تشریح سایر گزینه‌ها:

گزینه «۱»: الأحمق: صفت بر وزن أفعَل (دلالت‌کننده بر عیب)

گزینه «۲»: أرضی: فعل ماضی از باب إفعال

گزینه «۳»: أربع: عدد چهار، أبیض: سفید

نکتهٔ مهم درسی:

دقت کنید وزن «أفعَل» هم می‌تواند فعل ماضی یا أمر باب إفعال باشد، هم مضارع متکلّم وحده، و هم اینکه بر رنگ و عیب یا عدد دلالت کند که در این موارد اسم تفضیل نیست.

(قواعد اسم)

۶۰- گزینهٔ «۳» *(حمیدرضا قائدامینی - اصفهان)*

در این گزینه، «مشاکِل» اسم فاعل و «المَحزون» اسم مفعول است.

نکتهٔ مهم درسی:

جمع مکسّر اسم فاعل، اسم فاعل محسوب می‌شود. به عنوان مثال، «مَشاکِل» اسم فاعل است، زیرا مفرد آن «مُشکل» اسم فاعل است.

تشریح سایر گزینه‌ها:

گزینهٔ «۱»: «الباحِث» و «المؤمِن» اسم فاعل هستند.

گزینهٔ «۲»: «طالِب» اسم فاعل است.

گزینهٔ «۴»: «مَحصول» اسم مفعول است. (دقت کنید «مُساعدَة» (کمک، کمک کردن) مصدر ثلاثی مزید از باب «مُفاعلَة» است.)

(قواعد اسم)

عربی، زبان قرآن (۱)

۶۱- گزینهٔ «۳» *(پیروز وجان - گرگان)*

«اعملوا صالحاً»: کار نیک (نیکو) انجام دهید (رد گزینه‌های ۱ و ۴) / «انّی بما تعملون»: قطعاً (همانا) من به آنچه انجام می‌دهید (رد گزینه‌های ۲ و ۴) / «علیمٌ»: آگاه، دانا

(ترجمه)

۶۲- گزینهٔ «۳» *(سیره مهیا مؤمنی)*

«کلّ یومٍ»: هر روز / «یرکبُ»: سوار می‌شود (مضارع است) (رد گزینهٔ ۴) / ضمیر «ـَش» در ترجمهٔ «السیّارة» اضافی است. (رد گزینهٔ ۱) / «الثّامنة إلّا رُبعاً»: یک ربع به هشت (رد گزینه‌های ۲ و ۴)

(ترجمه)

۶۳- گزینهٔ «۴» *(محمد جهان‌بین - قائنات)*

«اِغبرَّت الأرضُ»: زمین غبارآلود شد، زمین تیره‌رنگ شد (لازم است؛ رد گزینه‌های ۱ و ۳) / «فأنزَل»: پس نازل کرد (رد گزینهٔ ۱) / «مَن أوجد»: آن‌که (کسی که) پدید آورد (رد گزینهٔ ۱) / «السّماوات و الأرض»: آسمان‌ها و زمین (رد گزینهٔ ۳) / «مِن الغیوم السّوداء»: از ابرهای سیاه/ «أمطاراً»: باران‌هایی (نکره است؛ رد گزینهٔ ۱) / «فصَیَّر الأرضَ مُخضرّة»: و (پس) زمین را سرسبز گردانید (متعدّی است؛ رد گزینه‌های ۱ و ۲)

(ترجمه)

۶۴- گزینهٔ «۲» *(کتاب آبی پیمانه‌ای)*

ترجمهٔ صحیح عبارت: «ما بسیاری از اسم‌ها را نمی‌پذیریم!»

(ترجمه)

۶۵- گزینهٔ «۳» *(حمیدرضا قائدامینی - اصفهان)*

«مسافران»: المُسافرات، المُسافرینَ، المُسافرَینِ (رد گزینهٔ ۱)/ «مدیر جوان هتل»: مدیر الفُندُق الشّابّ/ «هشتاد درصد»: ثَمانینَ فی المئَة (رد سایر گزینه‌ها)/ «کولر»: مُکیِّف الهَواء/ «مجهّز کند»: أن یُجهِّز

در گزینهٔ «۴» «الکبیر» نیز اضافی است و معادلی در عبارت فارسی ندارد.

نکات مهم درسی:

اعداد مضرب ده (دهگان)، در زبان عربی به صورت جمع مذکّر سالم و با «ونَ» و «ینَ» می‌آیند.

(ترجمه)

۶۶- گزینهٔ «۴» *(سیره مهیا مؤمنی)*

مفهوم عبارت عربی در این گزینه، اهمیت کسب روزی حلال است، و با مفهوم بیت مقابل آن که بر اهمیت اخلاص نیت دلالت دارد، متناسب نیست.

تشریح سایر گزینه‌ها:

گزینهٔ «۱»: ترجمهٔ آیه: در آفرینش آسمان‌ها و زمین می‌اندیشند، پروردگارا این را بیهوده نیافریدی! ← هدف‌دار بودنِ آفرینش

گزینهٔ «۲»: ترجمهٔ عبارت: علم را طلب کنید اگرچه در چین باشد، چرا که طلب علم، واجب است! ← طلب و جست‌وجوی علم

گزینهٔ «۳»: ترجمهٔ عبارت: شما مسئولید حتّی در برابر زمین‌ها و چارپایان! ← مسؤولیت انسان در برابر جهان هستی و موجودات

(مفهوم)

۶۷- گزینهٔ «۴» *(پیروز وجان - گرگان)*

«النّضرة: تر و تازه» (صفتی است که برای هر چیزی که تازه نیست، استفاده می‌شود!: نادرست است.)

https://konkur.info

تشریح سایر گزینه‌ها:

گزینهٔ «۱»: دارو: چیزی است که بیماران هنگام بیماری از آن استفاده می‌کنند. (با «داء: درد» اشتباه نشود.)

گزینهٔ «۲»: وطن‌ها: همان مکان‌هایی است که هر شخصی در آن زندگی می‌کند. (با «مُواطِن: هم‌وطن» اشتباه نشود.)

گزینهٔ «۳»: جنگل: زمینی وسیع و پُر از درختان زیاد و مختلف است.

(واژگان)

۶۸- گزینهٔ «۳» *(محمود بادبرین)*

«أخبَرَنا» فعل ماضی مفرد مذکر غایب است و ضمیر متناسب با آن «هو» می‌باشد.

تشریح سایر گزینه‌ها:

گزینهٔ «۱»: «لا تُخبِرْنا» فعل نهی مخاطب و ضمیر متناسب با آن «أنتَ» است.

گزینهٔ «۲»: «لا تُخبِرونا» فعل نهی مخاطب و ضمیر متناسب با آن «أنتم» است.

گزینهٔ «۴»: «أخبَرْنا» فعل متکلّم مع‌الغیر ماضی و ضمیر متناسب با آن «نحن» است.

(قواعد فعل)

۶۹- گزینهٔ «۲» *(امیرحسین شکوری)*

در جای خالی اول، با توجه به «أربعة» باید معدود جمع بیاید، و «أخوینِ» به دلیل اینکه مثنی است، پس نادرست است (رد گزینهٔ ۱) (دقت کنید «اِخوان» و «اِخوة» به معنای «برادران» هر دو جمع مکسّر برای «أخ» هستند.)

در جای خالی دوم، با توجه به «أختان» باید عدد مؤنّث بیاید، پس «اثنان» نادرست است (رد گزینه‌های ۳ و ۴) (عدد یک و دو اصلی، بعد از معدود خود می‌آیند و در جنس با معدود مطابقت می‌کنند.)

برای جای خالی سوم هم، چون عدد یک و دو بعد از معدود می‌آیند، پس «سواراً واحداً» صحیح است. (رد گزینه‌های ۱ و ۴)

(عدد)

۷۰- گزینهٔ «۲» *(روح‌الله گلشن)*

تشریح سایر گزینه‌ها:

گزینهٔ «۱»: «الشّمس» مؤنّث است و اسم اشارهٔ آن به‌صورت مؤنّث (تلک) می‌آید. (مؤنّث بودنِ «الشمس» را از ضمیر مؤنّث «ها» و «الّتی» نیز می‌توان فهمید.)

گزینهٔ «۳»: «اخوان» با توجه به افعال جمع و ضمیر «هم»، در اصل «إخوان = جمع مکسّر (أخ: برادر)» بوده و اسم اشارهٔ مناسبش «هؤلاء» می‌باشد.

گزینهٔ «۴»: «البنات» (دختران) جمع انسان است و برای جمع‌های انسان (چه مذکر و چه مؤنّث)، «هؤلاء» و «اولئک» استفاده می‌شود که در اینجا «هؤلاء» صحیح می‌باشد.

(قواعد اسم)

فلسفهٔ یازدهم

۷۱- گزینهٔ «۳» *(فیروز نژادنجف - تبریز)*

پرسشی فلسفی محسوب می‌شود که از مسائل بنیادین انسان و جهان سؤال کند.

تشریح سایر گزینه‌ها:

گزینهٔ «۱»: دربارهٔ علم معرفت‌شناسی است. دقت کنید که سؤال معرفت‌شناسی نیست، بلکه دربارهٔ معرفت‌شناسی است.

گزینهٔ «۲»: دربارهٔ احکام سؤال کرده است.

گزینهٔ «۴»: دربارهٔ منطق است.

(فلسفهٔ یازدهم، چیستی فلسفه، صفحه‌های ۳ و ۴)

۷۲- گزینهٔ «۱» *(فرهاد قاسمی‌نژاد)*

سایر گزینه‌ها از مراحل الزامی تفکر فلسفی است هر مجهول و یا مسئلهٔ مهمی الزاماً فلسفی نیست.

(فلسفهٔ یازدهم، چیستی فلسفه، صفحهٔ ۵)

۷۳- گزینهٔ «۳» *(علیرضا نصیری)*

سقراط به جهت تواضعی که نسبت به دانش داشت، یا از این جهت که با سوفسطاییان در یک ردیف قرار نگیرد خود را «فیلسوف» می‌خواند. واژهٔ «فلسفه» که معرب کلمهٔ یونانیِ «فیلوسوفیا»ست در ابتدا به معنی «دوستداری دانایی» بود؛ سپس معنی عام دانش را به خود گرفت و در سومین مرحله از تحولات معنایی خود، محدود به دانشی خاصی به نام متافیزیک یا مابعدالطبیعه شد.

متافیزیک یا فلسفهٔ اولی (معادلِ ارسطوییِ این علم) دانشی است که به احکام عام و کلی در مورد وجود بماهو وجود، به روش عقلی می‌پردازد. بنابراین موضوع این علم با هیچ علم دیگری قابل مقایسه نیست اما روش آن با روش علوم دیگری همچون ریاضی و هندسه شباهت دارد (تأیید گزینهٔ ۳).

تشریح گزینه‌های دیگر:

گزینهٔ «۱»: معنی دومِ فلسفه دانشِ عام است، نه معنی سوم آن.

گزینهٔ «۲»: از نظر ارسطو دانش به سه دستهٔ فلسفه نظری، فلسفهٔ عملی و فلسفهٔ شعری تقسیم‌بندی می‌شود. بنابراین این تقسیم‌بندی در مورد معنی دوم فلسفه است نه معنی سوم.

گزینهٔ «۴»: فلسفهٔ نظری از نظر ارسطو به سه دستهٔ فلسفهٔ اولی (متافیزیک)، فلسفهٔ وسطی (ریاضیات) و فلسفهٔ سفلی (طبیعیات) تقسیم می‌شود. در نتیجه این تقسیم‌بندی نیز نمی‌تواند در مورد معنی سوم فلسفه، یعنی متافیزیک و مابعدالطبیعه باشد.

(فلسفهٔ یازدهم، چیستی فلسفه، صفحه‌های ۷ تا ۱۱)

https://konkur.info

۷۴- گزینهٔ «۱» *(موسی سپاهی - سراوان)*

فلسفه دربارهٔ یک موجود خاص بحث نمی‌کند (رد گزینهٔ ۲) بلکه به بررسی اصل وجود و حقیقت جهان، طبیعت و انسان می‌پردازد. (تأیید گزینهٔ ۱)

فیلسوف دربارهٔ آن دسته از ویژگی‌های موجودات صحبت می‌کند که مربوط به هستی و موجودیت آنهاست (رد گزینهٔ ۳ و ۴).

فیلسوف دربارهٔ آن دسته از ویژگی‌های موجودات صحبت می‌کند که مربوط به هستی و موجودیت آن‌هاست. به همین خاطر، مباحث فلسفی پایه و اساس مباحث سایر علوم به‌شمار می‌آیند.

(فلسفهٔ یازدهم، چیستی فلسفه، صفحهٔ ۹)

۷۵- گزینهٔ «۳» *(سبا جعفرزاده صابری)*

از آنجا که مسائل فلسفی به اصل و اساس جهان و انسان مربوط هستند در حل این نوع مسائل نمی‌توان از حواس یا آزمایش بهره برد. به عبارتی موضوع هر علمی روش آن را مشخص می‌کند موضوعات اساسی و بنیادین دارای روش‌های عقلی و استدلالی هستند.

در گزینهٔ «۱» این گزاره، گزارهٔ درستی است، اما پاسخ سؤال نیست، در صورت سؤال از دلیل ناکارآمدی حواس و آزمایش پرسیده شده است.

(فلسفهٔ یازدهم، چیستی فلسفه، صفحهٔ ۱۰)

۷۶- گزینهٔ «۲» *(علیرضا نصیری)*

آن بخشی از فلسفه که به احکامی همچون علیت و مانند آن می‌پردازد هستی‌شناسی نام دارد. هستی‌شناسی از آن‌جایی که در مورد کل وجود و هستی بحث می‌کند، موضوعی بسیار عام‌تر از تمام علوم دیگر و حتی سایر بخش‌های فلسفه دارد. (تأیید گزینهٔ ۲)

بررسی سایر گزینه‌ها:

گزینهٔ «۱»: اساساً فلسفه فقط یک بخش اصلی دارد و خودِ همان یک بخش اصلی به دو قسمت تقسیم می‌شود. بنابراین نمی‌توان گفت فلسفه دو بخش اصلی دارد و هستی‌شناسی یکی از آن‌هاست.

گزینهٔ «۳»: آن بخشی از فلسفه که به احکام معرفت انسان می‌پردازد، معرفت‌شناسی نام دارد. امکان تحصیل معرفت توسط انسان یکی از مسائل بسیار مهم معرفت‌شناسی است. از آنجایی که امکان تحصیل معرفت باید از قبل از تحصیل آن مشخص شده باشد، پس می‌توان گفت که شناخت وجود یا هستی‌شناسی فرعِ بر معرفت‌شناسی است؛ اما در این گزینه برعکس ذکر شده‌است.

گزینهٔ «۴»: هستی‌شناسی فلسفهٔ مضاف نیست؛ بلکه بخش اصلی فلسفه را تشکیل می‌دهد.

(فلسفهٔ یازدهم، ریشه و شاخه‌های فلسفه، صفحه‌های ۱۳ تا ۱۸)

۷۷- گزینهٔ «۱» *(فرهاد قاسمی‌نژاد)*

وجه‌تمایز فلسفه‌های مضاف به موضوع آنها برمی‌گردد.

مسئله فرع بر موضوع است. (رد گزینه۴)

گاه ممکن است بین علوم و فلسفه مضاف آنها مسئله مشترکی وجود داشته باشد اما موضوع هر علمی قطعاً جدا از سایر علوم است.

مسئله فرع بر موضوع است، یعنی ابتدا باید موضوع تعیین شود تا به دنبال آن مسئله نیز مشخص شود. بر فرض مثال موضوع علم زیست‌شناسی، موجودات زنده است و به فراخور آن مسئله‌هایی به‌وجود می‌آید.

همچنین ممکن است مسائل مشترک بین علوم وجود داشته باشد، مانند: علیت برای مثال فلسفه خود علیت را بررسی می‌کند و علوم تجربی مصادیقی از علیت را.

(فلسفهٔ یازدهم، ریشه و شاخه‌های فلسفه، صفحه‌های ۱۴ و ۱۵)

۷۸- گزینهٔ «۲» *(حسین آفونری راهنماپی)*

توجه داشته باشیم از بین سؤالات بنیادی آنان که دربارهٔ معرفت‌شناسی و هستی‌شناسی باشد از سؤالات فلسفه مضاف بنیادی‌تر است.

گزینهٔ «۲» مربوط به هستی‌شناسی است و سایر گزینه‌ها مربوط به فلسفه‌های مضاف هستند.

(فلسفهٔ یازدهم، ریشه و شاخه‌های فلسفه، صفحه‌های ۱۲ تا ۱۴)

۷۹- گزینهٔ «۱» *(محمد رضایی‌بقا)*

فلسفه‌های مضاف همان شاخه‌های فلسفه هستند که قوانین بنیادین هستی‌شناسی را وارد حیطه‌های خاصی از دانش‌های گوناگون می‌کنند.

بررسی سایر گزینه‌ها:

گزینهٔ «۲»: فلسفهٔ مضاف بنیان علوم را می‌سازد نه برعکس.

گزینهٔ «۳»: فلسفهٔ مضاف پل بین فلسفهٔ اولی و سایر علوم است پس هستی‌شناسی ریشه است نه پل ارتباطی.

گزینهٔ «۴»: هستی‌شناسی ریشه‌های فلسفه را دربرنمی‌گیرد.

(فلسفهٔ یازدهم، ریشه و شاخه‌های فلسفه، صفحه‌های ۱۳ تا ۱۵)

۸۰- گزینهٔ «۴» *(علیرضا تقی‌پور)*

سؤال فلسفی دو ویژگی اساسی دارد، اولاً باید در مورد مسئله‌ای بنیادین (چرایی و چیستی امور) در هر حوزه‌ای باشد و ثانیاً پاسخ آن باید با روش عقلی و استدلالی باشد. فلسفهٔ مضاف هر علمی مبانی عقلانی آن علم را مشخص می‌کند.

(فلسفهٔ یازدهم، ریشه و شاخه‌های فلسفه، صفحه‌های ۱۴ و ۱۵)

https://konkur.info

اقتصاد

۸۱- گزینهٔ «۳» *(مهدی ضیائی)*

الف) ویژگی‌های مشترک کارآفرینان موفق:

تیزبین	فرصت‌های کسب و کار را زمانی که دیگران شاید متوجه نشوند، می‌بینند.
نوآور	ایده‌ها را به محصولات جدید، فرایندها و یا کسب و کارهای جدید تبدیل می‌کنند.
ریسک‌پذیر	پس‌انداز و خوش‌نامی‌شان را با شجاعت و تدبیر، به میدان می‌آورند تا فعالیت اقتصادی جدیدی را راه‌اندازی کنند.
خوش‌بین	کارآفرینان واقع‌بین هستند اما مطمئن و دلگرم به موفقیت اقتصادی هستند.
پرانگیزه	نظم، انضباط، پایداری، اشتیاق و توانایی حل مسئله را دارند.
یادگیرنده	از کارشناسان، همکاران و مشتریان می‌آموزند و خود را با شرایط بازار وفق می‌دهند.
سازمان‌دهنده	منابع را به شکل کارایی مدیریت و هماهنگ می‌کنند.

ب) بررسی گزینه‌ها:

گزینهٔ «۱»: درست است.

گزینهٔ «۲»: نادرست است؛ زیرا کـارآفرین بایـد توانـایی مـالی لازم را بـرای راه‌اندازی کسب و کارش داشته باشد (نه لزوماً سرمایهٔ مالی زیاد!) و بداند که در آغاز کارش ممکن است با موفقیت کمتر یا عدم موفقیت روبه‌رو شود.

گزینهٔ «۳»: درست است.

گزینهٔ «۴»: نادرست است؛ کارآفرین لازم است آگاهی و دانش زیـادی بـرای اتخـاذ تصـمیمات مناسـب دربـارهٔ موقعیـت شـرکت، پیشـنهاد محصـول، قیمت‌گذاری، تبلیغات و استخدام نیروی کار داشته باشد.

(اقتصاد، کسب و کار و کارآفرینی، صفحه‌های ۴ تا ۶)

۸۲- گزینهٔ «۲» *(مهدی کاردان)*

میلیون ریال ۶۰ = اجاره سالانهٔ کارگاه

میلیون ریال ۴۸۰ = ۶۰×۸ = هزینهٔ خرید ماشین‌آلات

میلیون ریال ۱۸۰ = ۳×۶۰ = هزینهٔ خرید مواد اولیه

میلیون ریال ۴۵۰ = هزینهٔ پرداخت حقوق سالانه

میلیون ریال ۲,۷۰۰ = ۱۵×۱۸۰ = درآمد سالانهٔ حاصل از فروش محصولات

میلیون ریال ۱,۱۷۰ = ۴۵۰ + ۱۸۰ + ۴۸۰ + ۶۰ = مجموع هزینه‌های سالانهٔ کارگاه

چون میزان درآمد از هزینه‌ها بیشتر است، بنـابراین تولیدکننـده از فعالیـت خود سود برده یا منفعت کسب کرده است.

هزینه‌های تولید − درآمد = سود یا منفعت

میلیون ریال ۱,۵۳۰ = ۱,۱۷۰ − ۲,۷۰۰ =

(اقتصاد، کسب و کار و کارآفرینی، صفحه‌های ۸ و ۹)

۸۳- گزینهٔ «۴» *(نسرین جعفری)*

الف)

ارزش هر سهم × تعداد کل سهام منتشر شده توسط شرکت = کل سرمایهٔ شرکت

میلیارد تومان ۱ = تومان ۱,۰۰۰,۰۰۰,۰۰۰ = ۱۰,۰۰۰ × ۱۰۰,۰۰۰ =

ب)

$\frac{\text{تعداد سهام خریداری شده توسط بانک}}{\text{کل سهام شرکت}} \times ۱۰۰ =$ سهم بانک در مالکیت شرکت (به درصد)

$\frac{۵۱,۰۰۰}{۱۰۰,۰۰۰} \times ۱۰۰ = ۵۱$ درصد

مبلغ سود × سهم بانک در مالکیت شرکت = سهم بانک از سود شرکت

میلیون تومان ۱۰,۲۰۰ = میلیارد تومان ۱۰/۲ = $۲۰ \times \frac{۵۱}{۱۰۰}$ =

(اقتصاد، انتخاب نوع کسب و کار، صفحهٔ ۱۶)

۸۴- گزینهٔ «۲» *(نسرین جعفری)*

الف) یک مؤسسهٔ غیرانتفاعی، نهادی قانونی است که برای انجـام مـأموریتی غیر سودآور، یعنی با هدفی غیر تجاری شکل گرفته است. این مـأموریـت‌هـا اغلب زمینه‌هایی انسانی و اجتماعی دارند؛ مانند امور خیریه، آموزش، توسعهٔ علمی و دینی، بهداشت و سلامت و ... . محدودهٔ عمل آن‌ها گـاهی محلـی، گاهی ملی و حتی جهانی است.

ب) تعاونی کسب و کاری است کـه بـا هـدف تـأمین نیازمنـدی‌هـای اعضـا تشکیل می‌شود و به بهبود وضعیت اقتصادی آن‌ها کمک می‌کند. در تعاونی تولید، تعدادی تولیدکننده جهت بهره‌مندی از مزایای فعالیت‌های اقتصـادی با مقیاس بزرگ، گرد هم می‌آیند و با اقدامات جمعی منفعت خود را بیشینه می‌کنند.

نحوهٔ ادارهٔ تعاونی‌ها براساس هر نفر، یک رأی است. (یعنی هر کدام از اعضـا صرف نظر از اینکه چقدر از سرمایهٔ تعاونی را تـأمین کـرده باشـد، یـک رأی خواهد داشت.)

پ) یکی از مزایای کسب و کار شخصی منافع مالیاتی است، یعنـی صـاحبان این نوع از کسب و کار فقط یک بار مالیات بر درآمد می‌دهند.

ت) یکی از معایب ایجاد شرکت‌های سهامی هزینه‌های راه‌اندازی بالاست.

(اقتصاد، انتخاب نوع کسب و کار، صفحه‌های ۱۴ تا ۱۹)

۸۵- گزینهٔ «۴» *(کتاب آبی پیمانه‌ای)*

الف) هر نقطه بر روی نمودار خط بودجه، نشان‌دهنـدهٔ مقـدار کـالای **A** و کالای **B** است که فرد می‌تواند بخرد.

در نقطهٔ «ب» می‌توان ۳ عدد کالای **A** و ۴ عـدد کـالای **B** خریـد، در نتیجه خواهیم داشت:

بودجهٔ فرد = (۳×۲,۰۰۰) + (۴×۱,۰۰۰) = ۶,۰۰۰ + ۴,۰۰۰

https://konkur.info

هزار تومان ۱۰ = تومان ۱۰,۰۰۰ =

ب) در نقطهٔ (الف) می‌توانیم ۲ واحد از کالای **A** و ۶ واحد از کالای **B** را خریداری کنیم.

در نقطهٔ (ب) می‌توانیم ۳ واحد از کالای **A** و ۴ واحد از کالای **B** را خریداری کنیم.

بنابراین گزینهٔ «۴» نادرست است. برای حرکت از نقطهٔ (الف) به (ب) باید از خرید ۲ واحد کالای **B** صرف نظر کنیم تا بتوانیم ۱ واحد بیشتر از کالای **A** خریداری کنیم.

(اقتصاد، اصول انتخاب درست، صفحهٔ ۲۸)

۸۶- گزینهٔ «۲» *(زهرا محمدی)*

فرد مورد دوم سرمایه‌گذاری با بازدهی بیشتر را انتخاب خواهد کرد و هزینهٔ فرصت این انتخاب، میزان سودآوری مورد اول است که از آن صرف‌نظر شده است.

میلیون ریال $۱۰۰ = \frac{۱۰}{۱۰۰} \times ۱۰۰۰ =$ میزان سودآوری مورد اول سرمایه‌گذاری

(اقتصاد، اصول انتخاب درست، صفحه‌های ۲۵ و ۲۶)

۸۷- گزینهٔ «۲» *(زهرا محمدی)*

فرد علی‌رغم نیاز به پس‌انداز، تحت تأثیر تبلیغات و تخفیف در قیمت اقدام به خرید کرده (اثرگذاری حقه‌های فروش بر تصمیم‌گیری‌ها) و برای تأمین هزینه‌های مصرف فعلی، اقدام به استقراض می‌کند. (بی‌صبری زیاد)

(اقتصاد، اصول انتخاب درست، صفحه‌های ۳۰ و ۳۱)

۸۸- گزینهٔ «۲» *(سارا شریفی)*

خودرو	منافع خودرو (به میلیون تومان)	هزینه خودرو (به میلیون تومان)	منفعت خالص (= هزینه ـ منافع) (به میلیون تومان)
A	۱۴۰	۱۹۰	−۵۰
B	۷۰	۵۰	+۲۰
C	۶۰	۴۵	+۱۵
D	۵۰	۴۰	+۱۰

با محاسبهٔ منفعت خالص، مشاهده می‌شود که منفعت خالص خودروی **B** بیشتر از سایر خودروها است و لذا این خودرو ارزش خرید بالاتری دارد.

(اقتصاد، اصول انتخاب درست، صفحهٔ ۲۹)

۸۹- گزینهٔ «۳» *(آفرین ساجدی)*

ـ شرکت در نقطهٔ «ب»، ۳۰۰ دستگاه یخچال و ۶۰۰ دستگاه اجاق گاز تولید می‌کند. شرکت با اختصاص همهٔ منابع خود به تولید اجاق گاز، می‌تواند ۱۰۰۰ دستگاه اجاق گاز تولید کند و در مقابل هیچ مقدار یخچال تولید نمی‌کند. بنابراین هزینهٔ فرصت تولید ۱۰۰۰ دستگاه اجاق گاز، ۳۰۰ دستگاه یخچالی است که از تولید آن صرف نظر شده است.

ـ نقطهٔ «الف» زیر منحنی مرز امکانات تولید است و تولید در این نقطه «ناکارا» است. حال اگر شرکت تعدادی کارگر غیرفعال را تنها برای تولید یخچال بیشتر به‌کار گیرد، در این صورت از نقطهٔ «الف»، به نقطهٔ «ج» جابه‌جا می‌شویم.

ـ اگر شرکت در حالت کارایی و روی مرز امکانات تولید باشد، می‌تواند ۹۰۰ دستگاه اجاق گاز و ۱۰۰ دستگاه یخچال تولید کند. برای تولید ۲۰۰ دستگاه یخچال باید نقطه‌ای در خارج از مرز امکانات تولید را انتخاب کند. نقاط خارج از مرز نقاطی هستند که شرکت منابع کافی برای تولید در آن سطح را ندارد و با افزایش منابع می‌تواند به این نقطه برسد.

(اقتصاد، مرز امکانات تولید، صفحه‌های ۳۶ تا ۴۰)

۹۰- گزینهٔ «۲» *(آفرین ساجدی)*

نکته: الف) عوامل مؤثر بر حرکت در طول منحنی مرز امکانات تولید:

هر عاملی که تقاضا برای یک کالا را افزایش دهد، منجر به جابه‌جایی در طول مرز امکانات تولید می‌شود. این انتقال منحنی مرز امکانات تولید دو حالت دارد:

حالت اول: اگر تقاضا برای کالای روی محور عمودی، افزایش یابد در طول مرز امکانات تولید به سمت چپ و بالا جابه جا می‌شویم.

حالت دوم: اگر تقاضا برای کالای روی محور افقی، افزایش یابد در طول مرز امکانات تولید به سمت راست و پایین جابه جا می‌شویم.

ب) عوامل مؤثر بر انتقال منحنی مرز امکانات تولید به خارج یا داخل:

- هر عاملی که میزان مواد اولیه و منابع تولید یک کارخانه را افزایش دهد مانند افزایش مواد اولیه، افزایش نیروی کار استخدامی، افزایش سرمایه‌های فیزیکی (ماشین‌آلات و ...) و سرمایه‌های مالی و یا پیدایش یک تکنولوژی و پیشرفت که امکان تولید بیشتر کالاها و خدمات را فراهم می‌آورد، منجر به انتقال منحنی مرز امکانات تولید به خارج می‌شود.

- هر عاملی که میزان مواد اولیه و منابع تولید یک کارخانه را کاهش دهد و باعث کاهش تولید کالاها و خدمات شود، منجر به انتقال منحنی مرز امکانات تولید به داخل می‌شود.

بررسی عبارات صورت سؤال:

ـ افزایش مقدار شیر درخواستی: جابه‌جایی در طول منحنی مرز امکانات تولید (تولید در نقطهٔ الف)

ـ تکنولوژی جدید برای تولید هر دو محصول: انتقال مرز امکانات به خارج

ـ از دست دادن منابع تولید: انتقال مرز امکانات به داخل

(اقتصاد، مرز امکانات تولید، صفحهٔ ۴۱)

https://konkur.info

ریاضی و آمار (۳)

۹۱- گزینهٔ «۳» *(اسماعیل میرزایی)*

با توجه به اصل ضرب، در یک آزمون n گزینه‌ای که پاسخ‌گویی به همه m سؤال الزامی باشد به صورت n^m است. بنابراین:

$$\frac{۲^۳}{۴^۳}=(\frac{۲}{۴})^۳=(\frac{۱}{۲})^۳=\frac{۱}{۸}$$

(ریاضی و آمار (۳)، آمار و احتمال، صفحه‌های ۱ تا ۵)

۹۲- گزینهٔ «۳» *(ابوالفضل بهاری)*

$$A\Rightarrow B\Rightarrow E\Rightarrow F\Rightarrow ۴\times y\times ۲=۸y$$

$$A\Rightarrow C\Rightarrow D\Rightarrow F\Rightarrow ۲\times x\times ۳=۶x$$

$$۶x+۸y=۴۶\xrightarrow{\text{همه معادله را به ۲ ساده می‌کنیم}}۳x+۴y=۲۳$$

(ریاضی و آمار (۳)، آمار و احتمال، صفحه‌های ۱ تا ۵)

۹۳- گزینهٔ «۳» *(علیرضا عبدی)*

$$\underset{\downarrow}{۳}\quad \underbrace{۵\quad ۴}_{\downarrow}=۳\times ۵\times ۴=۶۰$$

چون عدد حاصل باید بزرگتر از ۳۰۰ شود. — چون تکرار مجاز نیست

(ریاضی و آمار (۳)، آمار و احتمال، صفحه‌های ۱ تا ۸)

۹۴- گزینهٔ «۲» *(علی سرآبادانی)*

$$\frac{P(n+۱,۵)}{C(n,۴)}=۱۲۰\Rightarrow\frac{\frac{(n+۱)!}{(n-۴)!}}{\frac{n!}{۴!(n-۴)!}}=۱۲۰\Rightarrow\frac{(n+۱)!\times ۴!}{n!}=۱۲۰$$

$$\Rightarrow\frac{(n+۱)(n!)\times ۲۴}{n!}=۵\times ۲۴\Rightarrow n+۱=۵\Rightarrow n=۴$$

$$C(۸,n-۱)=\frac{۸!}{۵!\times ۳!}=۵۶$$

(ریاضی و آمار (۳)، آمار و احتمال، صفحه‌های ۱ تا ۱۱)

۹۵- گزینهٔ «۴» *(علیرضا عبدی)*

تعداد حالاتی که در پرتاب ۸ سکه، ۳ سکه پشت ظاهر شود عبارت است از $\binom{۸}{۳}$ یعنی

$$\binom{۸}{۳}=\frac{۸!}{۵!۳!}=\frac{۸\times ۷\times \cancel{۶}\times \cancel{۵!}}{\cancel{۵!}\times \cancel{۳\times ۲}}=۵۶$$

(ریاضی و آمار (۳)، آمار و احتمال، صفحه‌های ۸ تا ۱۱)

۹۶- گزینهٔ «۱» *(نسترن محمدی)*

$$\underbrace{\binom{۴}{۳}\times\binom{۳}{۰}}_{\text{هر سه سالم}}+\underbrace{\binom{۴}{۲}\times\binom{۳}{۱}}_{\text{دو تا سالم و یکی ناسالم}}=۴+۱۸=۲۲$$

(ریاضی و آمار (۳)، آمار و احتمال، صفحه‌های ۸ تا ۱۱)

۹۷- گزینهٔ «۴» *(محمد حمیدی)*

هیچ حالتی وجود نخواهد داشت که هیچ دختری انتخاب نشود، بنابراین:

$$\binom{۴}{۱}\times\binom{۵}{۵}+\binom{۴}{۲}\times\binom{۵}{۴}+\binom{۴}{۳}\times\binom{۵}{۳}$$

$$=۴\times ۱+۶\times ۵+۴\times ۱۰=۴+۳۰+۴۰=۷۴$$

(ریاضی و آمار (۳)، آمار و احتمال، صفحه‌های ۸ تا ۱۱)

۹۸- گزینهٔ «۱» *(علی قهرمان‌زاده)*

$$(n^۳)!=۷\times ۴\times ۵\times ۳\times ۶\times ۲\times ۸\times ۱$$

$$(n^۳)!=۸!\Rightarrow n^۳=۸\Rightarrow n=۲$$

$$(\frac{۲}{۲})!=۱!=۱$$

(ریاضی و آمار (۳)، آمار و احتمال، صفحهٔ ۵)

۹۹- گزینهٔ «۲» *(محمد بحیرایی)*

چون حتماً شامل حرف a است، پس دو عضو دیگر زیر مجموعه را باید انتخاب کنیم. از طرفی فاقد حرف f است، پس از بین $\{b,c,d,e\}$ باید دو حرف انتخاب کنیم.

$$\binom{۴}{۲}=\frac{۴!}{۲!\times ۲!}=\frac{۴\times ۳}{۲}=۶$$

(ریاضی و آمار (۳)، آمار و احتمال، صفحه‌های ۸ تا ۱۱)

۱۰۰- گزینهٔ «۳» *(علی قهرمان زاده)*

الف) ۳ نقطه از منحنی $\binom{۴}{۳}=۴$

ب) ۲ نقطه از منحنی و ۱ نقطه از خط $\binom{۴}{۲}\binom{۳}{۱}=۶\times ۳=۱۸$

ج) ۱ نقطه از منحنی و ۲ نقطه از خط $\binom{۴}{۱}\binom{۳}{۲}=۴\times ۳=۱۲$

با استفاده از اصل جمع: $۴+۱۸+۱۲=۳۴$

(ریاضی و آمار (۳)، آمار و احتمال، صفحه‌های ۸ تا ۱۱)

https://konkur.info

علوم و فنون ادبی (۳)

۱۰۱- گزینهٔ «۴» *(سعید جعفری)*

بیت صورت سؤال از صبای کاشانی، پرچمدار بازگشت ادبی، است، اما عبارت گزینهٔ «۴» مربوط به نشاط اصفهانی است.

(علوم و فنون ادبی (۳)، تاریخ ادبیات و سبک‌شناسی، صفحه‌های ۱۳ و ۱۴)

۱۰۲- گزینهٔ «۳» *(محمدامین داداش‌فام)*

رونق بازار مدیحه‌سرایی به علت توجه دربار قاجاریه به ادبیات بود و ربطی به تاراج کتابخانهٔ اصفهان نداشت.

تشریح گزینه‌های دیگر:

گزینهٔ «۱»: با تاراج کتابخانهٔ اصفهان کتاب‌های سلطنتی به دست مردم افتاد و ارتباط اهل ذوق با ادب کهن برقرار شد.

گزینهٔ «۲»: یکی از علل ایجاد نهضت بازگشت ادبی، تاراج کتابخانهٔ اصفهان بود.

گزینهٔ «۴»: چون با تاراج این کتابخانه، ارتباط اهل ذوق با ادب کهن برقرار شد، می‌توان گفت شاعران این دوره از ادبیات کهن تأثیر پذیرفتند و در اشعارشان تقلید از ادب کهن به صورت واضح دیده می‌شود.

(علوم و فنون ادبی (۳)، تاریخ ادبیات، صفحهٔ ۱۳)

۱۰۳- گزینهٔ «۲» *(ابراهیم رضایی‌مقدم)*

صورت درست توضیحات نادرست:

الف) مشتاق اصفهانی در زمان نادرشاه و کریم‌خان زند، با همراهی ... .

د) در این دوره شاعران از سبک هندی روی برگردانده‌اند، امّا هنوز تأثیراتی از آن سبک و نیز مکتب وقوع در آثارشان مشاهده می‌شود.

(علوم و فنون ادبی (۳)، تاریخ ادبیات و سبک‌شناسی، صفحهٔ ۱۲)

۱۰۴- گزینهٔ «۱» *(سیدعلیرضا علویان)*

حرکت ضداستعماری و ضداستبدادی در دورهٔ مشروطه نتیجهٔ عواملی مثل رواج صنعت چاپ و ترجمه و نشر کتاب‌های غربی بود، نه این‌که خود از عوامل بیداری مردم باشد.

(علوم و فنون ادبی (۳)، تاریخ ادبیات، صفحهٔ ۱۴)

۱۰۵- گزینهٔ «۲» *(مجتبی فرهادی)*

دو مورد نادرست است.

«الف»: از انقراض دولت صفوی تا آغاز سلطنت فتحعلی‌شاه قاجار (یعنی در دورهٔ افشاریه، زندیه و ابتدای قاجاریه) رشد و شکوفایی قابل‌توجهی در ادبیات ایران دیده نمی‌شود.

«د»: از اواسط دورهٔ قاجار کم‌کم مباحثی انتقادی دربارهٔ علل شکست و عقب‌افتادگی ایران مطرح شد و همراه آن شعر دورهٔ بازگشت در این دوره با انتقاد روبه‌رو شد.

(علوم و فنون ادبی (۳)، تاریخ ادبیات و سبک‌شناسی، صفحه‌های ۱۲ تا ۱۴)

۱۰۶- گزینهٔ «۳» *(هومن نمازی)*

مورد «الف» در مورد سید اشرف‌الدین گیلانی و موارد «ب»، «ج» و «هـ» در مورد ادیب‌الممالک هستند.

مورد «د» نیز اشتباه است، دیوان شعر ادیب‌الممالک شامل قالب‌های قصیده، مسمط و ترجیع‌بند است و به قطعه‌سرایی او در کتاب درسی اشاره‌ای نشده است.

(علوم و فنون ادبی (۳)، تاریخ ادبیات، صفحهٔ ۱۶)

۱۰۷- گزینهٔ «۱» *(هومن نمازی)*

عشقی از شاعران دورهٔ مشروطه است نه بازگشت ادبی؛ فرخی یزدی تحت‌تأثیر مسعود سعد و سعدی بود و در نهایت بیت از فرخی یزدی است.

(علوم و فنون ادبی (۳)، تاریخ ادبیات، صفحه‌های ۱۷ و ۱۸)

۱۰۸- گزینهٔ «۳» *(عزیز الیاسی‌پور)*

بیت اول از تصنیف معروف عارف قزوینی و بیت دوم از میرزادهٔ عشقی است که هر دو از شاعران دورهٔ بیداری هستند.

(علوم و فنون ادبی (۳)، تاریخ ادبیات، صفحه‌های ۱۷ و ۱۸)

۱۰۹- گزینهٔ «۳» *(مجتبی فرهادی)*

شاعر در بیت صورت سؤال به بیان لطف و رحمت خداوند و کوتاهی و تقصیر بندگان در عبادت اشاره دارد که به این مفهوم در ابیات «ب» و «ج» هم اشاره شده است.

تشریح گزینه های دیگر:

الف) شناخت خدا منوط به لطف و عنایت پروردگار نسبت به بنده است.

د) کافی‌نبودن روح و عقل برای شناخت و وصال به ذات خداوند

(علوم و فنون ادبی (۳)، مفهوم، صفحهٔ ۱۰)

۱۱۰- گزینهٔ «۳» *(سعید جعفری)*

بیت صورت سؤال و ابیات گزینه‌های «۱، ۲ و ۴» به ناتوانی در توصیف خدا و مدهوش‌ماندن در خلقت و صنع پروردگار اشاره دارند، اما شاعر در بیت گزینهٔ «۳» مدهوش‌شدن خود در سودای «خوبان» را بیان کرده است.

(علوم و فنون ادبی (۳)، مفهوم، صفحهٔ ۱۰)

https://konkur.info

عربی، زبان قرآن (۳)

۱۱۱- گزینهٔ «۱» *(روح‌الله گلشن)*

«إنّ اللّهَ ...»: بی‌گمان (همانا) خداوند ... (رد گزینه‌های ۳ و ۴)؛ دقت کنید «إنّ» در ابتدای عبارت و با قیود تأکیدی ترجمه می‌شود، نه وسط یا آخر عبارت. همچنین آن را با «إنّما: فقط، تنها» اشتباه نگیرید. / «یُحبُّ»: دوست دارد؛ (فعل است، نه اسم؛ رد گزینهٔ ۲) / «یُقاتلون»: می‌جنگند (مضارع اخباری است؛ رد گزینه‌های ۳ و ۴) به شباهت این دو فعل دقت کنید: [«یَقتُلُ»: می‌کُشد ـ «یُقاتِلُ: می‌جنگد»] / «کأنّهم»: گویی آن‌ها (رد گزینه‌های ۲ و ۴) / «بُنیانٌ مرصوصٌ»: ساختمانی (بنایی) استوار (رد گزینهٔ ۳) دقت کنید «بُنیانٌ مرصوصٌ» به‌صورت یک ترکیب (وصفی) ترجمه می‌شود، نه یک جملهٔ کامل.

(ترجمه)

۱۱۲- گزینهٔ «۱» *(نوید امساکی)*

«لعلّنی»: امید است من (رد گزینه‌های ۲ و ۳)/ «أجتهد»: تلاش کنم (رد گزینهٔ ۲)/ «للوصول إلی الغایات»: برای رسیدن به اهداف (رد گزینه‌های ۲ و ۴)

(ترجمه)

۱۱۳- گزینهٔ «۲» *(حمیدرضا قائدامینی - اصفهان)*

«العالم الأکبر الّذی»: جهانِ بزرگتری که (رد گزینه‌های ۱ و ۳) / «قَد انطَوی»: به هم پیچیده شده است (رد گزینهٔ ۱)/ «خالِق»: آفریدگار، خالق (رد گزینهٔ ۴)/ «مُلکُ السَّماوات و الأرض»: فرمانروایی آسمان‌ها و زمین (رد گزینه‌های ۱ و ۴)

نکات مهم درسی:

هرگاه پس از اسم «ال»دار، «الّذی» بیاید، اسم «ال»دار به صورت نکره و «الّذی» به معنای «که» ترجمه می‌شود.

(ترجمه)

۱۱۴- گزینهٔ «۱» *(محمد جهان‌بین - قائنات)*

تشریح سایر گزینه‌ها:

گزینهٔ «۲»: «لا تفوز بالعلم»: دانش به‌دست نمی‌آوری (فازـ به دست آورد = حصل علی = اکتسب)؛ «به»: برایش؛ «أبدالاً»: (اسم جمع و نکره) جایگزین‌هایی، جانشین‌هایی

گزینهٔ «۳»: «لا تعلم»: (مضارع ساده) نمی‌دانی؛ «أکبر»: (اسم تفضیل) بزرگ‌تر

گزینهٔ «۴»: معادل فارسی «إنّ» باید در ابتدای جمله باشد: «قطعاً مردم ...»؛ «المقابر» نیز جمع مکسّر به معنای «آرامگاه‌ها» است.

(ترجمه)

۱۱۵- گزینهٔ «۱» *(محمود بادبرین)*

«کاش معلّمان ببینند»: لیت المُعلّمات یشاهدن (رد گزینه‌های ۳ و ۴)، دقت شود اگر بعد لیت، فعل مضارع بیاید، باید به صورت مضارع التزامی ترجمه شود، هم‌چنین فعل باید با انجام‌دهندهٔ کار از نظر جنس و تعداد مطابقت کند./ «پیشرفت دانش‌آموزان»: تقدّم الطّلبة، تقدّم الطّالبات (رد گزینهٔ ۲) / «درس‌هایشان»: دروسهم (رد گزینهٔ ۳؛ به دلیل عدم مطابقت با کلمهٔ «الطّالبات»)

(ترجمه)

۱۱۶- گزینهٔ «۲» *(پیروز وجان - گرگان)*

عبارت صورت سؤال می‌گوید: ارزش هرکس به آن چیزی است که آن را به خوبی انجام می‌دهد؛ در گزینهٔ «۲» نیز همین مفهوم آمده است. ارزش واقعی انسان به خوبی‌های اوست، نه به قدرت و ثروت و ظواهر دنیوی.

(مفهوم)

۱۱۷- گزینهٔ «۱» *(مرتضی کاظم شیرودی)*

«الکافرُ» اسم فاعل و بر وزن «فاعِل» است (صحیح: «الکافِرُ») / «لَیتَ» از حروف مشبّهة بالفعل است و حرکت «تَـ» با فتحه صحیح است، نه کسره. (صحیح: یا لَیْتَنی).

نکته: به حرکات حروف مشبّهة بالفعل «إنَّ، أنَّ، کَأنَّ، لکِنَّ، لَیتَ، لَعَلَّ» دقت لازم را داشته باشید.

(ضبط حرکات)

۱۱۸- گزینهٔ «۲» *(سید محمدعلی مرتضوی)*

ترجمهٔ عبارت: «فصل تابستان آمده است ولی هوا گرم نیست!»

معمولاً «لکنَّ» (ولی، اما) میان دو جمله با مفهوم متضاد با هم می‌آید.

(انواع جملات)

۱۱۹- گزینهٔ «۴» *(حمیدرضا قائدامینی - اصفهان)*

در این گزینه، «لَیتَ» برای بیان حسرت به کار نرفته است و بیانگر آرزو است: «کاش معلّم، فردا روش درس دادنش را تغییر دهد».

تشریح سایر گزینه‌ها:

گزینهٔ «۱»: «لَیتَ» برای حسرت به کار رفته است: «گفتیم کاش فرصت باقی بود».

گزینهٔ «۲»: «لَیتَ» برای حسرت به کار رفته است: «کاش این جوانان، فرصت‌های طلایی را غنیمت می‌شمردند».

گزینهٔ «۳»: «لَیتَ» برای حسرت به کار رفته است: «کاش من، مرد بسیار دروغگو را برای دوستی انتخاب نکرده بودم».

(انواع جملات)

۱۲۰- گزینهٔ «۱» *(روح‌الله گلشن)*

ترجمهٔ عبارت صورت سؤال: وقتی گوینده دچار ابهام یا شک باشد، می‌گوید: «کأنّ: گویی، گویا، مثل، مانند» از حروف مشبّهة بالفعل و برای بیان «حدس، گمان و تشبیه» می‌باشد. ترجمهٔ عبارت گزینهٔ «۱»: گویا همهٔ دانش‌آموزان در سالن امتحان حاضر هستند!

تشریح سایر گزینه‌ها:

گزینهٔ «۲»: «لیتَ» برای «بیان آرزو» آمده است.

گزینهٔ «۳»: «إنَّ» برای «بیان تأکید» آمده است.

گزینهٔ «۴»: «لکنّ» برای «رفع ابهام و تکمیل جملهٔ قبلش» آمده است.

(انواع جملات)

https://konkur.info

فلسفهٔ دوازدهم

۱۲۱- گزینهٔ «۱» *(علیرضا نصیری)*

اولین قدم در مسیر شناخت نسبت میان هستی و چیستی ـ آن‌طور که در کتاب درسی مطرح شده ـ اصل وجود اشیاء خارجی است بدین معنا که بپذیر اشیائی حقیقتاً هستند و چیزهایی در دنیای خارج وجود دارند و ما قرار است نسبت به آنان معرفت فلسفی پیدا کنیم. بنابراین انکار قدم نخست بدین معناست که ما وجود خارجی و مستقل از ذهن اندیشنده را انکار کنیم. در کتاب گفته شده که استفاده از اشیاء مختلف نشان‌دهندهٔ پذیرش وجود خارجی است و در نتیجه اگر ما وجود خارجی را رد کنیم طبیعتاً نخواهیم توانست از اشیاء استفاده‌ای بکنیم (تأیید گزینهٔ ۱) البته با رد وجود خارجی اساساً مبحث مغایرت وجود و ماهیت نیز مطرح نخواهد شد (رد گزینهٔ ۲) مرز میان واقعیت و توهم نیز برداشته نمی‌شود چون اصلاً واقعیتی موجود نیست (رد گزینهٔ ۳) کثرت نیز از آنجایی که برخاسته از ماهیات گوناگون است با رد وجود خارجی نیز از میان نمی‌رود (رد گزینهٔ ۴).

(فلسفهٔ دوازدهم، هستی و چیستی، صفحه‌های ۲ تا ۵)

۱۲۲- گزینهٔ «۲» *(فیروز نژادنجف - تبریز)*

همهٔ ما با توجه به نیازمان از اشیای پیرامون بهره می‌بریم و همین امر نشانگر این است که پذیرفته‌ایم اشیایی واقعی و جدا از ذهنمان وجود دارند که خیالی نیستند.

بررسی سایر گزینه‌ها:

گزینهٔ «۱»: وجود و ماهیت در مصداق وحدت دارند نه مفهوم.

گزینهٔ «۳»: انسان در هر چیزی که مشاهده می‌کند دو جنبه می‌یابد نه در هر مفهوم.

گزینهٔ «۴»: اشیاء حاصل ترکیب وجود و ماهیت نیستند.

(فلسفهٔ دوازدهم، هستی و چیستی، صفحه‌های ۲ تا ۵)

۱۲۳- گزینهٔ «۴» *(فرهاد قاسمی‌نژاد)*

اگر وجود و ماهیت اجزای تشکیل‌دهندهٔ یک چیز بودند در این صورت می‌توانستند از هم جدا شوند، حال که دو جنبه یا مفهوم مختلف از شی واحد هستند.

بررسی سایرگزینه‌ها:

گزینهٔ «۱»: مغایرت وجود و ماهیت در ذهن است نه در خارج.

گزینهٔ «۲»: وجود و ماهیت باهم ترکیب نشده‌اند که اشیاء را بسازند.

گزینهٔ «۳»: تفاوت وجود و ماهیت در مفهوم است نه در مصداق.

(فلسفهٔ دوازدهم، هستی و چیستی، صفحه‌های ۴ تا ۷)

۱۲۴- گزینهٔ «۴» *(موسی سپاهی ـ سراوان)*

ذهن انسان که مُدرک اشیاء است از هر پدیده عینی دو مفهوم انتزاع می‌کند (مفهوم وجود و مفهوم ماهیت) این دو مفهوم در ذهن از هم جدا و مغایر هستند.

پس به یاد داشته باشید مغایرت وجود و ماهیت در ذهن است اما این مغایرت از شی خارجی توسط ذهن انتزاع شده است.

(فلسفهٔ دوازدهم، هستی و چیستی، صفحهٔ ۴)

۱۲۵- گزینهٔ «۲» *(کتاب آبی پیمانه‌ای)*

ناطق با انسان رابطهٔ تساوی دارد، ولی حیوان مفهومی عام‌تر است به عبارتی وجه اشتراک انسان با دیگر حیوانات است.

(فلسفهٔ دوازدهم، هستی و چیستی، صفحهٔ ۵)

۱۲۶- گزینهٔ «۳» *(حسین آفوندی راهنماپی)*

وقتی ویژگی ذاتی چیزی را بر آن چیز حمل کنیم نیاز به دلیل ندارد و حمل اولی ذاتی محسوب می‌شود.

در سایر گزینه‌ها محمول ویژگی ذاتی موضوع نیست و نیاز به دلیل دارد.

(فلسفهٔ دوازدهم، هستی و چیستی، صفحه‌های ۴ و ۵)

۱۲۷- گزینهٔ «۲» *(محمد آقاصالح)*

براساس اصل مغایرت وجود و ماهیت، هستی (وجود) و چیستی در عالم ذهن و مفاهیم، دو مفهوم متفاوت هستند اما در عالم واقعیت (خارجی) دو جزء از یک موجود نیستند.

بررسی سایر گزینه‌ها:

گزینهٔ «۱»: آب موجود واحد است نه مفهوم واحد. ضمناً «ماهیت» و «وجود» دو مفهوم‌اند که از آب استنباط می‌شوند نه دو موجود.

گزینهٔ «۳»: در عالم خارج (نه ذهن) دو امر جداگانه به نام آب و وجود نداریم.

گزینهٔ «۴»: حمل وجود نیازمند دلیل است.

(فلسفهٔ دوازدهم، هستی و چیستی، صفحهٔ ۴)

۱۲۸- گزینهٔ «۱» *(علیرضا تقی‌پور)*

در قضیهٔ «انسان موجود است» دو مفهوم «انسان» و «وجود» دو مفهومی هستند که فقط در ذهن از هم جدا شده‌اند و گرنه در واقعیت ما با یک واقعیت بیش‌تر سروکار نداریم.

(فلسفهٔ دوازدهم، هستی و چیستی، صفحهٔ ۴)

۱۲۹- گزینهٔ «۳» *(سبا جعفرزاده صابری)*

در صورت مغایرت وجود و ماهیت چنین است و مصداق واحد نشانگر دو مفهوم مغایر وجود و ماهیت در ذهن است پس در حالت عینیت یا جزئیت چنین نخواهد بود و این ویژگی مختص مغایرت وجود و ماهیت است. سایر گزینه‌ها مطابق با اینکه وجود جزئی از ماهیت باشد یا کل آن صحیح می‌باشد.

(فلسفهٔ دوازدهم، هستی و چیستی، صفحه‌های ۵ و ۶)

۱۳۰- گزینهٔ «۴» *(کتاب آبی پیمانه‌ای)*

توماس آکوئیناس در قرن ۱۳ میلادی فلسفه‌ای را ترویج کرد که بیشتر متکی بر دیدگاه‌های ابن‌سینا و تا حدودی ابن‌رشد بود. همین امر فرصتی را فراهم کرد تا فلاسفهٔ غرب مجدداً با فلسفهٔ ارسطویی آشنا شوند.

(فلسفهٔ دوازدهم، هستی و چیستی، صفحهٔ ۷)

https://konkur.info

ریاضی و آمار (۱)

۱۳۱- گزینهٔ «۲» *(کورش شاه‌منصوریان)*

حقوق معلم $= x$

حقوق دفتردار $= y$

حقوق معاون $= z$

$$x=\frac{7}{4}y \to y=\frac{4}{7}x$$

$$x=\frac{5}{8}z \to z=\frac{8}{5}x$$

$$\Rightarrow 3x+2y+z=\frac{201}{7}$$

$$\Rightarrow 3x+2\times\frac{4}{7}x+\frac{8}{5}x=\frac{201}{7}\Rightarrow\frac{105x+40x+56x}{35}=\frac{201}{7}$$

$$\Rightarrow 105x+40x+56x=\frac{201\times35}{7}=201\times5$$

$\Rightarrow 201x=5\times201\Rightarrow x=5$ میلیون تومان

(ریاضی و آمار (۱)، معادلهٔ درجهٔ دوم، صفحه‌های ۱۰ تا ۱۶)

۱۳۲- گزینهٔ «۳» *(ابوالفضل بهاری)*

عدد فرد وسط را x در نظر می‌گیریم، پس:

اعداد فرد متوالی $\Rightarrow (x-4)+(x-2)+x+(x+2)+(x+4)=175$

$$\Rightarrow 5x=175\Rightarrow x=35$$

مجموع ارقام عدد وسط $=3+5=8$

(ریاضی و آمار (۱)، معادلهٔ درجهٔ دوم، صفحه‌های ۱۰ تا ۱۴)

۱۳۳- گزینهٔ «۳» *(کورش شاه‌منصوریان)*

چون مجموع ریشه‌ها برابر حاصل‌ضرب ریشه‌هاست، بنابراین:

$$\frac{2a-6}{1}=\frac{-3-a^2}{1}$$

$$\Rightarrow 2a-6=-3-a^2$$

$$\Rightarrow a^2+2a=3$$

(ریاضی و آمار (۱)، معادلهٔ درجهٔ دوم، صفحه‌های ۲۷ تا ۳۲)

۱۳۴- گزینهٔ «۱» *(نسترن محمدی)*

$$x^2+2ax+b=0\Rightarrow\frac{-2a}{2}=1\Rightarrow a=-1$$

$$\Delta=0\Rightarrow\Delta=(2a)^2-4(b)=0\xrightarrow{a=-1}4-4b=0\Rightarrow b=1$$

$$\Rightarrow a+b=0$$

(ریاضی و آمار (۱)، معادلهٔ درجهٔ دوم، صفحه‌های ۲۷ تا ۳۲)

۱۳۵- گزینهٔ «۲» *(نسترن محمدی)*

جواب معادله در خود معادله صدق می‌کند:

$$2x^2-ax+51=0\xrightarrow{x=3}2(3)^2-a(3)+51=0$$

$$3a=18+51\Rightarrow 3a=69$$

$$\Rightarrow a=\frac{69}{3}=23$$

مجموع جواب‌ها: $S=\frac{a}{2}=\frac{23}{2}\Rightarrow 3+\alpha=\frac{23}{2}$

$$\Rightarrow\alpha=\frac{23}{2}-3=\frac{23-6}{2}=\frac{17}{2}$$

(ریاضی و آمار (۱)، معادلهٔ درجهٔ دوم، صفحه‌های ۲۷ تا ۳۲)

۱۳۶- گزینهٔ «۱» *(نسترن محمدی)*

در معادلهٔ درجهٔ دوم $ax^2+bx+c=0$ به شرط $\Delta>0$ حاصل‌ضرب ریشه‌ها برابر $P=\frac{c}{a}$ است. بنابراین:

ریشه‌ها معکوس یکدیگرند $\Rightarrow P=\frac{c}{a}=1$

$$\Rightarrow\frac{2k-1}{k^2}=1\Rightarrow 2k-1=k^2$$

$$\Rightarrow k^2-2k+1=0\Rightarrow(k-1)^2=0\Rightarrow k=1$$

(ریاضی و آمار (۱)، معادلهٔ درجهٔ دوم، صفحه‌های ۲۷ تا ۳۲)

۱۳۷- گزینهٔ «۳» *(محمد حمیدی)*

معادله دارای دو ریشهٔ حقیقی متمایز است، پس دلتای آن باید مثبت باشد، بنابراین:

$$x^2-6x+n=0\Rightarrow\Delta=(-6)^2-4(1)(n)>0$$

$$\Rightarrow 36-4n>0\Rightarrow 4n<36\Rightarrow n<9$$

از طرفی داریم:

$$\alpha\beta=\frac{c}{a}=\frac{n}{1}=n$$

$$\Rightarrow\alpha\beta<9$$

(ریاضی و آمار (۱)، معادلهٔ درجهٔ دوم، صفحه‌های ۲۷ تا ۳۲)

۱۳۸- گزینهٔ «۴» *(علیرضا عبدی)*

$$2b+a(x-1)-2bx=0$$

$$\Rightarrow ax-a+2b-2bx=0$$

$$\Rightarrow(ax-2bx)-(a-2b)=0$$

$$x(a-2b)-(a-2b)=0$$

https://konkur.info

$$\xrightarrow{\text{فاکتور}} (\underbrace{a-2b}_{\neq 0})(x-1)=0$$

$$\Rightarrow x-1=0 \Rightarrow x=1$$

(ریاضی و آمار (۱)، معادلهٔ درجهٔ دوم، صفحه‌های ۱۰ تا ۲۲)

۱۳۹- گزینهٔ «۴» *(ابوالفضل بهاری)*

گزینهٔ «۱»:

$$x^2+3x-10=0 \Rightarrow (x+5)(x-2)=0$$

$$\Rightarrow \begin{cases} x+5=0 \Rightarrow x=-5 & \text{ریشهٔ کوچکتر} \\ x-2=0 \Rightarrow x=2 \end{cases}$$

گزینهٔ «۲»:

$$x^2+8x+7=0 \Rightarrow (x+7)(x+1)=0$$

$$\Rightarrow \begin{cases} x+7=0 \Rightarrow x=-7 & \text{ریشهٔ کوچکتر} \\ x+1=0 \Rightarrow x=-1 \end{cases}$$

گزینهٔ «۳»:

$$x^2+x-6=0 \Rightarrow (x+3)(x-2)=0$$

$$\Rightarrow \begin{cases} x+3=0 \Rightarrow x=-3 & \text{ریشهٔ کوچکتر} \\ x-2=0 \Rightarrow x=2 \end{cases}$$

گزینهٔ «۴»:

$$x^2-5x+4=0 \Rightarrow (x-4)(x-1)=0$$

$$\Rightarrow \begin{cases} x-4=0 \Rightarrow x=4 \\ x-1=0 \Rightarrow x=1 & \text{ریشهٔ کوچکتر} \end{cases}$$

ریشهٔ کوچکتر در گزینهٔ «۴»، یک است که از ریشه‌های کوچکتر سایر گزینه‌ها بزرگتر است.

(ریاضی و آمار (۱)، معادلهٔ درجهٔ دوم، صفحه‌های ۱۹ تا ۲۲)

۱۴۰- گزینهٔ «۲» *(علی قهرمان‌زاده)*

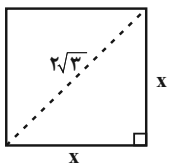

به کمک رابطه فیثاغورث داریم:

$$x^2+x^2=(2\sqrt{3})^2$$

$$2x^2=12$$

$$x^2=6 \xrightarrow{x>0} x=\sqrt{6}$$

$$\text{مساحت مربع}=(\text{ضلع})^2=(\sqrt{6})^2=6$$

$$\text{محیط مربع}=4(\text{ضلع})=4\sqrt{6}$$

$$\Rightarrow 6+4\sqrt{6} \xrightarrow{\text{فاکتور}} =2(3+2\sqrt{6})$$

(ریاضی و آمار (۱)، معادلهٔ درجهٔ دوم، صفحه‌های ۱۰ تا ۱۲)

جامعه‌شناسی (۱)

۱۴۱- گزینهٔ «۲» *(آزیتا بیدقی)*

مراجعه به دفترچهٔ راهنمای یک کالای پیچیده ← آگاهانه‌بودن کنش

قرار گرفتن بر سر دوراهی ← ارادی‌بودن کنش

بازماندن از پاسخ به سؤالات امتحانی ← آگاهانه‌بودن کنش

افراد در همهٔ موارد به آگاهی موجود در کنش‌هایشان توجه ندارند.

(جامعه‌شناسی (۱)، زندگی اجتماعی، صفحه‌های ۴ و ۵)

۱۴۲- گزینهٔ «۴» *(ریحانه امینی)*

تشریح مورد نادرست:

ـ پرسش «چرا چنین کاری کردی؟» را می‌توان از هر کنشگری پرسید؛ زیرا فعالیت انسان با قصد و هدف خاصی انجام می‌شود؛ اگرچه ممکن است همیشه به آن نرسد.

(جامعه‌شناسی (۱)، زندگی اجتماعی، صفحه‌های ۴ و ۵)

۱۴۳- گزینهٔ «۲» *(فاطمه صفری)*

ـ معتاد شدن به دخانیات: پیامد ارادی کنش وابسته به ارادهٔ کنشگر

ـ رعایت قوانین راهنمایی و رانندگی: کنش اجتماعی

ـ نمره دادن معلم به دانش‌آموزان: پیامد ارادی کنش وابسته به ارادهٔ دیگری (پیامد احتمالی کنش)

(جامعه‌شناسی (۱)، زندگی اجتماعی، صفحه‌های ۷، ۸ و ۱۱)

۱۴۴- گزینهٔ «۲» *(مائده مؤمنی)*

بررسی عبارت نادرست:

کنش اجتماعی تنها در حضور فیزیکی دیگران صورت نمی‌گیرد.

(جامعه‌شناسی (۱)، زندگی اجتماعی، صفحهٔ ۱۱)

۱۴۵- گزینهٔ «۲» *(زینب آذری)*

هنجار اجتماعی شیوهٔ انجام کنش اجتماعی است که مورد قبول افراد جامعه قرار گرفته است.

(جامعه‌شناسی (۱)، زندگی اجتماعی، صفحه‌های ۱۲ و ۱۳)

۱۴۶- گزینهٔ «۱» *(فاطمه صفری)*

همانند پنداشتن پدیده‌های اجتماعی و آثار و پیامدهای آن موجب نادیده گرفتن تفاوت علوم طبیعی با علوم انسانی و اجتماعی می‌شود.

کنش اجتماعی، خردترین پدیدهٔ اجتماعی است.

فردی به تنهایی و با صدای دلخواه در مکانی مطالعه می‌کند. حال اگر فرد دیگری وارد شود، مطالعهٔ او به یک کنش اجتماعی تبدیل می‌شود و پای

https://konkur.info

ارزش‌ها و هنجارهای اجتماعی را به میان مـی‌آورد. او بـرای رعایـت حقـوق دیگری (تحقق یک ارزش) باید در حضور دیگران، آرام مطالعه کند (پیدایش یک هنجار).

(جامعه‌شناسی (۱)، زندگی اجتماعی، صفحه‌های ۱۳ و ۱۴)

۱۴۷- گزینهٔ «۴» *(امیرمهدی افشار)*

ارزش‌ها و هنجارهای اجتماعی از طریق کنش‌های اجتماعی تحقق می‌یابنـد و پدیده‌های جامعه‌پذیری و کنترل اجتماعی را ضروری می‌سازند تا از طریق تعلیم و تربیت، تشویق و تنبیه؛ ارزش‌ها و هنجارها را به افراد منتقل کننـد. افراد با عمل کردن براساس ارزش‌ها و هنجارها، موجب تداوم و استمرار آنها می‌شوند.

(جامعه‌شناسی (۱)، زندگی اجتماعی، صفحهٔ ۱۴)

۱۴۸- گزینهٔ «۴» *(فاطمه صفری)*

عضویت اعضا در بدن موجودات زنده و نظم آنها تکوینی است یعنی براساس آگاهی و ارادهٔ اعضا به وجود نمی‌آید و به همین دلیـل بـا ارادهٔ اعضـا تغییـر نمی‌کند.

(جامعه‌شناسی (۱)، زندگی اجتماعی، صفحه‌های ۱۷ تا ۱۹)

۱۴۹- گزینهٔ «۴» *(فاطمه صفری)*

بناکردن انبارها و سیلوها برای مقابله با خشکسالی: جهان طبیعی ← جهان اجتماعی

دگرگونی کنش‌های اجتماعی انسان با شناخت خداونـد و فرشـتگان: جهـان ماوراءطبیعی← جهان اجتماعی

یکسان عمل نکردن سنت‌ها و قوانین الهی با انسـان‌هـای شـاکر و ناسـپاس: جهان اجتماعی← جهان ماوراءطبیعی

(جامعه‌شناسی (۱)، زندگی اجتماعی، صفحه‌های ۲۲ و ۲۳)

۱۵۰- گزینهٔ «۱» *(فاطمه صفری)*

ـ ترافیک یک پدیدهٔ اعتباری است.

ـ هرگاه یک نسل نتواند فرهنگ خود را حفظ کند یا نتوانـد آن را بـه نسـل بعد منتقل سازد، جهان اجتماعیِ آن فرو مـی‌ریـزد یـا دگرگـون شـده و بـه جهان اجتماعی دیگری تبدیل می‌شود.

ـ آگاهی و شناختی که جهان اجتماعی براساس آن شکل می‌گیـرد، آگـاهی فردی و خصوصی نیست؛ بلکه نوعی آگاهی مشترک و عمومی است.

ـ بخش‌هایی از فرهنگ که مربوط به یک قوم، قشر، صـنف یـا گـروه اسـت، خرده فرهنگ نامیده می‌شوند.

(جامعه‌شناسی (۱)، زندگی اجتماعی، صفحه‌های ۱۹، ۲۰ و ۲۳)

منطق

۱۵۱- گزینهٔ «۲» *(سبا جعفرزاده صابری)*

منطق‌دانان کوشیده‌اند با بررسی انواع خطاهای ذهنی و دسـته‌بنـدی آن‌هـا، راه‌های جلوگیری از آن‌ها را نشان دهند.

(منطق، منطق ترازوی اندیشه، صفحهٔ ۳)

۱۵۲- گزینهٔ «۱» *(علیرضا نصیری)*

اینکه صرفِ مطالعه و خواندن کُتُب منطقی برای انسان فایده‌بخـش نیسـت به این دلیل است که منطق یک علمِ عَمَلی است و برای ثمربخشی نیاز بـه تمرین و ممارست دارد و باید به کار بسته شـود تـا آثـار و ثمـرات خـود را آشکار کند. از همین جهت منطق را می‌توان به دوچرخه‌سواری تشبیه کرد که برای توانمند شدن در آن در کنار آموزش به تمرین نیاز داریم و بـدون تمرین هرگز نخواهیم توانست که به آن مسلط شویم.

بررسی سایر گزینه‌ها:

گزینهٔ «۲»: تشبیه منطق به شاقول بنایی به خاطر ابزاری و صـوری بـودن آن است و ربطی به مسئله مطرح‌شده ندارد.

گزینهٔ «۳»: تشبیه منطق به سیستم کنترلی به جهت ابزاری بـودن دانـش منطق است و باز هم ربطی به آنچه در صورت سؤال گفته‌شده ندارد.

گزینهٔ «۴»: تشبیه منطق به علم پزشکی از این جهت که مغالطات همچون بیماری هستند و منطق‌دانان با دسته‌بندی آنـان ـ همـانطور کـه پزشـکان انجام می‌دهند ـ درصدد جلوگیری از رخ دادن این بیماری‌ها هستند. ایـن گزینه نیز ارتباطی با صورت سؤال ندارد.

(منطق، منطق ترازوی اندیشه، صفحه‌های ۳ تا ۵)

۱۵۳- گزینهٔ «۴» *(فرهاد قاسمی‌نژاد)*

تصدیق یک جمله خبری تام معنادار است. اگر هر یـک از ایـن ویژگـی‌هـا موجود نباشد آن عبارت دیگر تصدیق نیست.

فقط در گزینهٔ «۴» تمام اجزای تصـدیق وجـود دارد و حکـم صـادر شـده است.

در گزینه‌های «۱» و «۳» موضوع وجـود نـدارد. در گزینـهٔ «۲» موضـوع و محمول به یکدیگر نسبت داده نشده است.

(منطق، منطق ترازوی اندیشه، صفحهٔ ۷)

https://konkur.info

۱۵۴- گزینهٔ «۱» *(فیروز نژادنجف - تبریز)*

مغالطهٔ اشتراک لفظ یکی از شایع‌ترین خطاهای ذهن است.

خودکار در این جمله می‌تواند دو معنا داشته باشد: ۱- نمایندگی آقا یا خانم خودکار (کسی که نام‌خانوادگی‌اش خودکار است.) ۲- نمایندگی خودکار به معنای نمایندگی‌ای که به صورت خودکار فعالیت می‌کند.

بررسی سایر گزینه‌ها:

گزینهٔ «۲»: دارای مغالطهٔ نگارشی کلمات است.

گزینهٔ «۳»: مغالطه‌ای ندارد چرا که اختلاف صرفاً به معنای مشاجره یا کدورت است.

گزینهٔ «۴»: دارای مغالطه ابهام در مرجع ضمیر است.

(منطق، لفظ و معنا، صفحه‌های ۱۲ تا ۱۷)

۱۵۵- گزینهٔ «۳» *(محمد آقاصالح)*

این عبارت می‌تواند ما را دچار «مغالطهٔ نگارشی کلمات» کند.

آن‌ها گفتند: «ما به خدا ایمان نمی‌آوریم.» همانا این اعتقاد نادرست است.

آن‌ها گفتند: «ما به خدا ایمان نمی‌آوریم. همانا این اعتقاد نادرست است.»

تفاوت در جایگاه گیومه می‌تواند منجر به برداشت معانی متفاوتی از عبارت بشود.

(منطق، لفظ و معنا، صفحهٔ ۱۶)

۱۵۶- گزینهٔ «۱» *(کتاب آبی پیمانه‌ای)*

مغالطهٔ موجود در این عبارت، اشتراک لفظ ناشی از حرف «با» است.

با دو معنی دارد: «همراه حسن به سربازی رفت» یا «همزمان با حسن به سربازی رفت»

در سایر گزینه‌ها مغالطات به درستی مطرح شده است.

(منطق، لفظ و معنا، صفحه‌های ۱۳ تا ۱۷)

۱۵۷- گزینهٔ «۱» *(کنکور خارج از کشور ـ ۹۶)*

مفهوم کلی می‌تواند افراد و مصداق‌های متعدد داشته باشد، البته این به این معنا نیست که حتماً افراد متعددی در خارج دارد، بلکه ممکن است مفهومی کلی داشته باشیم که هیچ مصداقی در خارج نداشته باشد یا فقط یک مصداق خارجی داشته باشد.

(منطق، مفهوم و مصداق، صفحه‌های ۲۰ و ۲۱)

۱۵۸- گزینهٔ «۳» *(سبا جعفرزاده صابری)*

اگر بین مصادیق دو مفهوم رابطه عموم و خصوص مطلق برقرار باشد همهٔ مصادیق یکی در دیگری موجود است. رابطهٔ بین فلسفهٔ اولی و معرفت‌شناسی عموم خصوص مطلق است چرا که هر معرفت‌شناسی نوعی فلسفهٔ اولی است و فلسفهٔ اولی دارای دو بخش هستی‌شناسی و معرفت‌شناسی است.

بررسی سایر گزینه‌ها:

گزینهٔ «۱»: سعدی مفهومی جزئی است روابط چهارگانه صرفاً بین مفاهیم کلی برقرار است.

گزینهٔ «۲»: هر خودکاری دارای جوهر است نه اینکه خودکار به تنهایی جوهر باشد و هیچ خودکاری جوهر نیست و هیچ جوهری خودکار نیست.

گزینهٔ «۴»: هیچ نویسنده‌ای کتاب نیست. (تباین هیچ کتابی نویسنده نیست.)

(منطق، مفهوم و مصداق، صفحه‌های ۲۲ و ۲۳)

۱۵۹- گزینهٔ «۳» *(موسی سپاهی - سراوان)*

مفاهیم کلی، مفاهیمی هستند که قابلیت انطباق بر بیش از یک مورد را دارند.

تمامی مفاهیم مطرح شده در گزینهٔ «۳» کلی هستند.

بررسی سایر گزینه‌ها:

گزینهٔ «۱»: صرفاً (این دانش‌آموز) جزئی است و بقیه کلی هستند.

گزینهٔ «۲»: فقط رخش جزئی است و بقیه مفاهیم کلی هستند.

گزینهٔ «۴»: در این گزینه، همهٔ موارد اسامی مکان و جزئی هستند.

(منطق، مفهوم و مصداق، صفحهٔ ۲۰)

۱۶۰- گزینهٔ «۱» *(فیروز نژادنجف - تبریز)*

هر غیر حیوانی غیرانسان است. برخی غیرانسان‌ها غیر حیوان‌اند برخی غیرانسان‌ها غیرحیوان نیستند. عموم و خصوص مطلق

هیچ غیرزوجی غیرفرد نیست و هیچ غیرفردی غیرزوج نیست.

(منطق، مفهوم و مصداق، صفحه‌های ۲۲ و ۲۳)

https://konkur.info

بروزترین و برترین
سایت کنکوری کشور
WWW.KONKUR.INFO
Konkur
.info
https://konkur.info